100年公務人員特種考試一般警察人員考試、
100年公務人員特種考試警察人員考試及
100年特種考試交通事業鐵路人員考試試題

代號：30110-30610
50110-51410
70110-71410

全一張（正面）

等　　別：三等一般警察人員考試、三等警察人員考試、高員三級鐵路人員考試
類　　科：各類組別、各類科
科　　目：國文（作文、公文與測驗）
考試時間：2小時　　座號：_____

※注意：禁止使用電子計算器。

甲、作文與公文部分：

㈠請以藍、黑色鋼筆或原子筆在申論試卷上由左至右橫式作答，於本試題上作答者，不予計分。
㈡**不得於試卷上書寫姓名或入場證號。**

一、作文：（60分）

《貞觀政要》中說：「國家大事，惟賞與罰。賞當其勞，無功者自退。罰當其罪，為惡者咸懼。則知賞罰不可輕行也。」在管理理論上，西方也有所謂紅蘿蔔與棍子的說法。試以「**談管理**」為題，作文一篇。

二、公文：（20分）

試擬行政院致所屬各部會函：為因應即將開放大陸地區人民來臺觀光自由行，請轉知所屬機關，從速研擬相關措施，俾妥善處理各種狀況。

乙、測驗部分：（20分）

代號：1301

㈠本測驗試題為單一選擇題，請選出一個正確或最適當的答案，複選作答者，該題不予計分。
㈡共10題，每題2分，須用2B鉛筆在試卡上依題號清楚劃記，於本試題或申論試卷上作答者，不予計分。

1. 下列句子，那一個犯了用詞的錯誤？
(A)愛護花木，就是愛護環境
(B)勉勵他人，其實也在勉勵自己
(C)我要你自我反省，你卻來反省我
(D)民意代表經常檢討官員，也應經常檢討自己

2. 下列是一段古文，請依文意選出排列順序最恰當的選項：
約行二三里，渡兩小溪，　甲、林木蓊翳，　乙、皆履而涉，　丙、老藤纏結其上，　丁、大小不可辨名，　戊、復入深林中，　若虬龍環繞。（郁永河《裨海紀遊》）
(A)甲乙戊丙丁　(B)乙戊甲丁丙　(C)丙丁乙戊甲　(D)戊乙甲丁丙

3. 下列文句，先敘「結果」，再敘「原因」的選項是：
(A)晉侯、秦伯圍鄭，以其無禮於晉，且貳於楚也
(B)昔先聖王之治天下也，必先公，公則天下平矣
(C)今歲春雪甚盛，梅花為寒所勒，與杏桃相次開發
(D)先世避秦時亂，率妻子邑人來此絕境，不復出焉

4. 晏幾道〈臨江仙〉：「記得小蘋初見，兩重心字羅衣。琵琶絃上說相思。當時明月在，曾照彩雲歸。」下列選項，何者情境最相近似？
(A)寂寞空庭春欲晚　(B)紅顏未老恩先斷
(C)此情可待成追憶　(D)猶為離人照落花

（請接背面）

等　　別：三等一般警察人員考試、三等警察人員考試、高員三級鐵路人員考試
類　　科：各類組別、各類科
科　　目：國文（作文、公文與測驗）

5. 園中本有點大理菊，被草萊淹得只剩一口游氣，有時在那有毒刺的豬草叢裡，開出兩三朵神氣黯然的小花。自我搬來以後，莠草去，嘉卉出，深紅淺紫，爛然滿眼。（蘇雪林〈灌園生活的回憶〉）
與上文內容意境相近的，是那一個選項？
(A)其山多檉，多櫧，多篔簹之竹，多橐吾。（柳宗元〈柳州山水近治可游者記〉）
(B)無土壤，而生嘉樹美箭，益奇而堅，其疏數偃仰，類智者所施設也。（柳宗元〈小石城山記〉）
(C)其旁多巖洞，其下多白礫，其樹多楓、石楠、楩、櫧、樟、柚，草則蘭芷。（柳宗元〈袁家渴記〉）
(D)即更取器用，剷刈穢草，伐去惡木，烈火而焚之。嘉木立，美竹露，奇石顯。（柳宗元〈鈷鉧潭西小丘記〉）

6. 《孟子．告子》：「一簞食，一豆羹，得之則生，弗得則死，嘑爾而與之，行道之人弗受；蹴爾而與之，乞人不屑也。」行道之人與乞人不接受食物，基於那一個原因？
(A)食不知味　(B)食不厭精　(C)不食嗟來之食　(D)不信耳食之言

7. 民謠《青春舞曲》「太陽下山明早依舊爬上來，花兒謝了明年還是一樣的開；美麗小鳥飛去無影蹤，我的青春小鳥一樣不回來，我的青春小鳥一樣不回來。」以上歌詞，與以下宋詞意思最接近的選項是：
(A)可堪孤館閉春寒，杜鵑聲裡斜陽暮（秦觀〈踏莎行〉）
(B)乍聽得、鴉啼鶯哢，惹起新愁無限（呂濱老〈薄倖〉）
(C)願春暫留，春歸如過翼，一去無迹（周邦彥〈六醜〉）
(D)去年春恨卻來時，落花人獨立，微雨燕雙飛（晏幾道〈臨江仙〉）

8. 非營利組織的「行銷導向」，有時不是單純地尊重服務對象的意願，而需要從服務對象長期的利益觀點，去教育與說服他們。最顯著的例子即是戒菸。...這時禁菸組織即應發揮教育的作用，而不是配合服務對象的表層偏好而行銷導向了。（司徒達賢《非營利組織的經營管理》）
與上文主旨最接近的選項是：
(A)非營利組織不必講究行銷導向
(B)禁菸組織亦應充分尊重吸菸者的嗜好
(C)非營利組織可完全忽略服務對象的表層偏好
(D)「顧客永遠是對的」這句話，在非營利組織而言，未必適用

9. 「昇平滿目頌新朔，日月無窮又履端。」這副對聯，最適宜用於那種場合？
(A)慶祝媽祖生日　(B)慶祝開業週年　(C)慶祝農曆元旦　(D)慶祝醫院開業

10. 閱讀下文，推斷令尹子文因人們的何種作為而感慨「人不如麝」？
東南之美，有荊山之麝臍焉。荊人有逐麝者，麝急則抉其臍，投諸莽，逐者趨焉，麝因得以逸。令尹子文聞之曰：「是獸也，而人有弗如之者，以賄亡其身，以及其家，何其知之不如麝耶！」（《郁離子・賄亡》）
(A)投機取巧　(B)捨命逐利　(C)貴耳賤目　(D)露才揚己

101年公務人員特種考試警察人員考試、101年公務人員特種考試一般警察人員考試及101年特種考試交通事業鐵路人員考試試題

代號：30110-30710、50110-51510、70110-71310

全一張（正面）

等　　別：三等一般警察人員考試、三等警察人員考試、高員三級鐵路人員考試

類　　科：各類別、各類科

科　　目：國文（作文、公文與測驗）

考試時間：2小時　　座號：＿＿＿＿＿＿＿＿

※注意：禁止使用電子計算器。

甲、作文與公文部分：

㈠請以藍、黑色鋼筆或原子筆在申論試卷上由左至右橫式作答，於本試題上作答者，不予計分。

㈡**不得於試卷上書寫姓名或入場證號。**

一、作文：（60分）

一位名家的文章裏這麼寫道：「為什麼十年前路上的大石頭到現在還是大石頭？原因無他，每個路過的人不認為這是他的事，也不相信自己能移動它。」這真是一針見血地指出了我們大部分人的自私與怯懦。現在請以「**我願、我能、我做**」為題，作文一篇，申述現代公民應有的心態與作為。

二、公文：（20分）

試擬行政院致行政院勞工委員會函：針對暑假期間學生打工之勞動條件、環境，應予以全面調查並加以督導改善，以維護青少年打工權益。

（勞動條件：勞動者與資方對工時、工資、休假、休息、醫療、安全衛生、撫卹等的約定。亦作「工作條件」。）

乙、測驗部分：（20分）　　代號：1301

㈠本測驗試題為單一選擇題，請選出一個正確或最適當的答案，複選作答者，該題不予計分。

㈡共10題，每題2分，須用2B鉛筆在試卡上依題號清楚劃記，於本試題或申論試卷上作答者，不予計分。

1. 我們作為現代人，要有公民意識、社會參與，每一個人也都必須試著扮演知識份子的角色，即使只是在生活中的某一短暫的片段時刻。但是，正如西方一位女哲學家阿倫德（Hannah Arendt）所說，我們這個時代，由於太重視行動，卻成了一個不思不想的時代。「不思不想」正是缺乏判斷力的最大根源。沒有判斷力，一切「公民意識」、「社會參與」都變成了隨波逐流，依人的腳跟而轉；只有形式，而無內容。（摘錄自：余英時〈商業社會中士人精神的再造〉）
上文作者想表達的旨意是：
(A)公民意識和社會參與，是成為知識份子的首要條件
(B)公民意識和社會參與能讓知識份子的思想更有內涵
(C)培養判斷力可有助於知識份子獨立思考能力的建立
(D)要有思想判斷力，就須減少花費在實際行動的時間

2. 「竹」虛心、有節、色青的品性，在文學中常用來象徵人的品格襟抱。以下詩句中的竹，不屬於此種用法的選項是：
(A)多節本懷端直性，露青猶有歲寒心（劉禹錫〈酬元九侍御贈璧竹鞭長句〉）
(B)離前吉夢成蘭兆，別後啼痕上竹生（駱賓王〈豔情代郭氏答盧照麟〉）
(C)不用裁為鳴鳳管，不須裁作釣魚竿。千花百草凋零後，留向雪裏紛紛看（白居易〈題李次雲窗竹〉）
(D)咬定青山不放鬆，立根原在破岩中。千磨萬擊還堅勁，任爾東西南北風（鄭燮〈竹石〉）

3. 《孟子．梁惠王》：「梁惠王曰：『寡人願安承教。』孟子對曰：『殺人以梃與刃有以異乎？』曰：『無以異也。』『以刃與政有以異乎？』曰：『無以異也。』」下列社會案件的起因，與孟子的中心思想吻合的選項是：
(A)某賣場的地下停車場發生搶劫傷人案件，廠商因管理過失被起訴
(B)一群青少年鬥毆，不論持棍打人，或持刀殺人，都被檢察官起訴
(C)非洲某國政府採取種族隔離政策，導致族群仇殺，人民流離失所，引起舉世關注
(D)某兇嫌因強盜殺人案件，被判處死刑定讞，因我國尚未廢除死刑，故已於今年伏法

（請接背面）

等　　別：三等一般警察人員考試、三等警察人員考試、高員三級鐵路人員考試
類　　科：各類別、各類科
科　　目：國文（作文、公文與測驗）

4.昔范文正公患諸路監司非人，視選簿有不可者，輒筆勾之。或謂：「一筆退一人，則是一家哭矣。」公曰：「一家哭，其如一路哭何？」
根據上文，下列對范文正公的評論最適切的選項是：
(A)心存百姓，視民如傷　(B)果敢堅毅，當斷則斷
(C)公正無私，賞罰分明　(D)擇善去惡，趨吉避凶

5.閱讀下段文字，選出最符合本文意旨的選項。
一仕宦將之官，其厚友送之，囑曰：「公居官無他難，只要耐煩。」仕者唯唯。已而再囑三囑，猶唯唯。及于四五，其人忿然怒曰：「君以我為呆子乎？只此二字，奈何言之數四？」厚友曰：「我才多說兩次，爾遂發惱，輒為能耐煩，可乎？」
(A)厚友不能「躬自厚而薄責於人」
(B)仕者不耐煩，正因「知易行難」
(C)仕者乃「可與共學，未可與適道」者
(D)子曰：「不可與言，而與之言，失言。」厚友有失言之病

6.齊桓公謂管仲曰：「吾國甚小，而財用甚少，而羣臣衣服輿馬甚汰，吾欲禁之，可乎？」管仲曰：「臣聞之，君嘗之，臣食之；君好之，臣服之。今君之食也，必桂之漿；衣練紫之衣，狐白之裘，此羣臣之所奢大也。《詩》云：『不躬不親，庶民不信。』君欲禁之，胡不自親乎？」桓公曰：「善。」於是更制練帛之衣，大白之冠。一年而齊國儉也。
下列文句與本文意旨最不相關的選項是：
(A)子帥以正，孰敢不正　(B)文質彬彬，然後君子
(C)上有所好，下必甚焉　(D)風行草偃，從化無違

7.《論語．憲問》：「古之學者為己，今之學者為人。」《荀子．勸學》：「古之學者為己，今之學者為人。君子之學也，以美其身；小人之學也，以為禽犢。」根據上述引文，孔子以古今區分「學者」的特性，荀子更進而說明二者之異；則下列選項，何者敘述為是？
(A)孔子以為當時的人皆為服務大眾而努力向學
(B)荀子以為小人應學習如何獲取牲畜力求溫飽
(C)孔子與荀子都認為古代學者具有自私的特性
(D)孔子與荀子都認為讀書志在增進自己的學養

8.凡在官守，汩於詞訟，窘於財賦，困於朱墨，往往於閨門之內，類不暇察，至有子弟受人賂而不知者。蓋子弟不能皆賢，或為吏輩誘以小利，至累及終身。昔王元規為河清縣軍民歌詠，以民吏不識知縣兒為第一奇。蓋子弟當絕見客，勿出中門；仍嚴戒吏輩，不得與之交通，又時時密察之，庶幾亡弊。不然，則禍起蕭牆矣。
根據上文對官守的論述，下列最適切的選項是：
(A)須重視子弟的品德教育
(B)應嚴戒子弟與民吏不得結識交遊，謹防賄賂
(C)宜注意子弟間手足之情，勿內鬥而禍起蕭牆
(D)「汩於詞訟，窘於財賦，困於朱墨」，謂其工作能力不佳

9.昔者，有「狐疑」之國，王忌其弟謀反而苦無稽焉。某日，一士自西方來，自謂能窺人之夢，以伺心機。王遣之偵察其弟，果得叛變之夢，因以為據而殺之。復疑其弟魂魄為亂，懼而不能自解，終癲狂而死。（顏崑陽〈窺夢人〉）
下列敘述最接近上文寓意的選項是：
(A)疑鬼疑神，自取其咎　(B)兄弟鬩牆，外禦其侮
(C)日有所思，夜有所夢　(D)戒慎恐懼，癲狂而亡

10.「口者關也，舌者機也。出言不當，四馬不能追也。口者關也，舌者兵也。出言不當，反自傷也。言出於己，不可止於人；行發於邇，不可止於遠。夫言行者君子之樞機，樞機之發，榮辱之本也，可不慎乎？」（《說苑．談叢》）
以上這段文字的主旨在說明：
(A)言必信，行必果　(B)謹言慎行的重要
(C)一言既出，駟馬難追　(D)民主政治貴在自由論辯

102年公務人員特種考試警察人員考試、
102年公務人員特種考試一般警察人員考試及
102年特種考試交通事業鐵路人員考試試題

代號：30110-30710
50110-51510
70110-70910

全一張
（正面）

等　　別：三等一般警察人員考試、三等警察人員考試、高員三級鐵路人員考試
類　　科：各類別、各類科
科　　目：國文（作文、公文與測驗）
考試時間：2小時　　座號：＿＿＿＿＿＿＿＿

※注意：禁止使用電子計算器。

甲、作文與公文部分：

㈠請以藍、黑色鋼筆或原子筆在申論試卷上由左至右橫式作答，於本試題上作答者，不予計分。
㈡**不得於試卷上書寫姓名或入場證號。**

一、作文：（60分）

有個種玉米的農夫長年榮獲藍色勳章。然而每一年他都將這最棒的玉米種子與每一個鄰居共享。「你把得獎品種的玉米種子分給別人，」有人問他：「這樣怎麼可能繼續得獎呢？」

「你不瞭解啊，」這農夫說：「風會把花粉四處散播。如果我要培育最優良的玉米，就必須確保我所有的鄰居也有最棒的玉米種子。如果他們的玉米種子差勁，會授粉給我的玉米，降低我的玉米品質。」

人生也是如此，我們都在同一塊田區耕耘。我們的人生，對於周遭人的生活品質，有直接的影響。

閱讀上文，請以「**自利與利他**」為題，作文一篇，申述現代公民應有的心態與作為。

二、公文：（20分）

試擬行政院農業委員會致各縣市政府農業局（處）函：請有效執行禁止活禽屠宰及販售措施，以確保環境衛生及國民健康。

乙、測驗部分：（20分）　　**代號：1301**

㈠本測驗試題為單一選擇題，請選出一個正確或最適當的答案，複選作答者，該題不予計分。
㈡共10題，每題2分，須用2B鉛筆在試卡上依題號清楚劃記，於本試題或申論試卷上作答者，不予計分。

1. 諸葛亮〈前出師表〉：「臣本布衣，躬耕於南陽，苟全性命於亂世，不求聞達於諸侯。先帝不以臣卑鄙，猥自枉屈，三顧臣於草廬之中，諮臣以當世之事，由是感激，遂許先帝以驅馳。」作者心意與下列那個選項最為貼近？
(A)士為知己者死，女為悅己者容
(B)劍外忽傳收薊北，初聞涕淚滿衣裳
(C)山不厭高，海不厭深。周公吐哺，天下歸心
(D)枯桑知天風，海水知天寒。入門各自媚，誰肯相為言

2. 「世有周子，儁俗之士，既文既博，亦玄亦史，然而學遁東魯，習隱南郭；竊吹草堂，濫巾北岳。誘我松桂，欺我雲壑。雖假容於江皋，迺纓情於好爵。」（孔稚珪〈北山移文〉）文中「周子」的心態，與下列選項相近的是：
(A)當其欣於所遇，暫得於己，快然自足，不知老之將至（王羲之〈蘭亭集序〉）
(B)老當益壯，寧移白首之心？窮且益堅，不墜青雲之志（王勃〈滕王閣序〉）
(C)志深軒冕，而泛詠皐壤；心纏幾務，而虛述人外（《文心雕龍．情采》）
(D)危邦不入，亂邦不居；天下有道則見，無道則隱（《論語》）

（請接背面）

等　　別：三等一般警察人員考試、三等警察人員考試、高員三級鐵路人員考試
類　　科：各類別、各類科
科　　目：國文（作文、公文與測驗）

3. 中國傳統戲劇的種類豐富，表演方法多樣，根據下列這首以數字嵌首的詩歌描述，請選出與它演出性質相符合的劇種：
一人一仙分身段，兩手靈活交替換，三條引首上中下，四肢關節各有線，五指乾坤大運搬，六字訣法六神生，七星腳步要穩定，八音神咒護身形，九天知聞眾符令，十指能移百萬兵。
(A)布袋戲　(B)傀儡戲　(C)歌仔戲　(D)皮影戲

4.「教養是一種內在自我的教育，對自己在宇宙與社會裡的定位有清楚的掌握與認知，對周遭生物的生存權利有敏感度，對別人的感受有所尊重，具強烈的正義感，知道如何節制自己，擁有具有目標的人生觀，是有擇善原則的社會人。」（黃崑巖《談教養》）下列選項何者無涉上文旨意？
(A)克己復禮之謂仁　(B)夫禮者，自卑而尊人
(C)三人同行，宜當擇善　(D)內修行義，莫矜伐掩人

5. 下列對聯所緬懷歌詠的人物，錯誤的是：
(A)「三顧頻煩天下計／兩朝開濟老臣心」：諸葛亮
(B)「數點梅花亡國淚／二分明月故臣心」：李後主
(C)「一門父子三詞客／千古文章八大家」：三蘇父子
(D)「志在高山，志在流水／一客荷樵，一客聽琴」：伯牙、鍾子期

6. 某地方政府舉辦才藝比賽而贈送獎牌，下列各獎牌的題辭與比賽項目何者完全不相符合？
(A)鐵畫銀鉤：書法比賽　(B)錦心繡口：作文比賽
(C)懸河唾玉：演講比賽　(D)激濁揚清：游泳比賽

請依下文回答第 7. 題至第 8. 題：
泰山之東，有澧泉，其形如井，本體是石也。欲取飲者，皆洗心志，跪而挹之，則泉出如飛，多少足用。若或汚漫，則泉止焉。蓋神明之嘗志者也。
空桑之地，今名為孔竇，在魯南。山之穴外，有雙石，如桓楹起立，高數丈。魯人絃歌祭祀。穴中無水，每當祭時，灑掃以告，輒有清泉自石間出，足以周事。既已，泉亦止。其驗至今存焉。

7. 文中「欲取飲者，皆洗心志」，這是說要喝澧泉的人，都必須：
(A)等待神意　(B)清心寡慾　(C)專心一意　(D)洗淨身體

8. 文中「足以周事」的「事」，是指：
(A)飲用之事　(B)灑掃之事　(C)游賞之事　(D)祭祀之事

請依下文回答第 9. 題至第 10. 題：
「凡觀物有疑，中心不定，則外物不清；吾慮不清，則未可定然否也。冥冥而行者，見寢石以為伏虎也，見植林以為後人也；冥冥蔽其明也。醉者越百步之溝，以為蹞步之澮也；俯而出城門，以為小之閨也；酒亂其神也。厭目而視者，視一以為兩，掩耳而聽者，聽漠漠而以為喣喣，勢亂其官也。」（《荀子・解蔽》）

9. 下列選項何者正確？
(A)「觀物有疑」，源於視力不佳
(B)「冥冥而行」，指行事不光明
(C)「蹞步之澮」，指個性急躁之人碎步快走
(D)「厭目而視」，源於情勢亂其官能

10. 最符合本段主旨的選項是：
(A)處世判斷應眼見為憑，不可人云亦云
(B)只要心定慮清，可免於錯覺的影響，認清事實
(C)若以憎恨之眼，充耳不聞處世，則無法獲取他人認同
(D)行事問心無愧者，即使不幸身處幽暗，仍應企盼光明的到來

103年公務人員特種考試警察人員考試
103年公務人員特種考試一般警察人員考試
103年特種考試交通事業鐵路人員考試試題

代號：30110-30510
50110-51410
70110-71010

全一張
（正面）

等　　別：三等一般警察人員考試、三等警察人員考試、高員三級鐵路人員考試
類　　科：各類別、各類科
科　　目：國文（作文、公文與測驗）
考試時間：2 小時　　座號：＿＿＿＿＿＿＿＿

※注意： 禁止使用電子計算器。

甲、作文與公文部分：

㈠請以藍、黑色鋼筆或原子筆在申論試卷上由左至右橫式作答，於本試題上作答者，不予計分。
㈡**不得於試卷上書寫姓名或入場證號。**

一、作文：（60 分）

愛心帶來社會溫馨，耐心促使效率提升，對從事公職的人而言，二者尤不可或缺。請以「**愛心與耐心**」為題，作文一篇，闡述其義。

二、公文：（20 分）

試擬交通部觀光局致各直轄市、縣市政府函：請將轄區內足以引人入勝之景點，簡要說明其特色及交通路線，於 1 個月內報由本局統整、宣傳。

乙、測驗部分：（20 分）　　**代號：1301**

㈠本試題為單一選擇題，請選出一個正確或最適當的答案，複選作答者，該題不予計分。
㈡共 10 題，每題 2 分，須用 2B 鉛筆在試卡上依題號清楚劃記，於本試題或申論試卷上作答者，不予計分。

1. 下列各組成語「 」內的字，何者意義不相同？
(A)不「足」掛齒／死不「足」惜　(B)「引」領而望／「引」頸就戮
(C)朋「比」為奸／周而不「比」　(D)安步「當」車／螳臂「當」車

2. 小巷那端傳來流動食攤斷斷續續的叫賣聲—通常是麵茶、燒酒螺、土窯雞或燒肉粽，其間偶爾夾雜著外面聽到呼呼而過的風聲，低沉、蒼寂、遠遠地拉著長腔……聽在另一些喜歡暗夜獨處的夜貓族耳根子裡，卻是再也沒有任何聲音能夠比這關獨特、內斂而豐富的城市夜曲更加動人的了。
根據上引文字之意，有關市井叫賣聲的詮釋，何者錯誤？
(A)是城市的民情風俗畫
(B)是城市特有的聲音景觀
(C)是城市居住環境文明程度高低的顯示
(D)是城市中帶有濃郁鄉土風味的抒情聲音

3. 「靜裡工夫具性靈，井無人汲泉自生。蛛絲一縷分明在，不是閒身看不清」，（袁枚〈靜裡〉）作者所表達的意旨是：
(A)謙和有禮的態度　(B)有守有為的期許　(C)從容優游的體悟　(D)一絲不苟的要求

4. 「百二十回三國演義至此寫定，一抬頭，已是康熙年間。且把兄弟肝膽、十萬軍機都換它一計空城沽酒去，與孔明對酌，他怡怡然撫琴，拂塵的童子已睡，只聽得他頻頻頷首，道：天機至此甚明；那青埂峰下的石頭合該煉得一身靈秀了！這世間躲不過一場情劫。待要請問這劫之一字如何了法？他一指豎在嘴前只說：噓，你聽聽，林沖正夜奔。」這段文字除了《三國演義》，還提及那些小說？
(A)紅樓夢／水滸傳　(B)鏡花緣／儒林外史
(C)老殘遊記／金瓶梅　(D)西遊記／兒女英雄傳

（請接背面）

等　　別：三等一般警察人員考試、三等警察人員考試、高員三級鐵路人員考試
類　　科：各類別、各類科
科　　目：國文（作文、公文與測驗）

5.詩句「砯崖轉石萬壑雷」，意謂「砯崖轉石」的聲音像「萬壑雷」一般大，「砯崖轉石」與「萬壑雷」間，可視為省去「如、似」。下列詩句，表達方式相同的選項是：
(A)妾心古井水　(B)山月隨人歸　(C)散髮乘夕涼　(D)萬戶擣衣聲

6.「唐柳公權善書。……嘗貯金銀杯盂一笥，令奴掌之，滕識如故，及啟而器皆亡，奴妄言叵測者。公權笑曰：『杯盂羽化矣。』不復詰問。」（王鏊《群書類編故事》）
下列那一選項最接近本文所述柳公權的形象？
(A)深有雅量之人　(B)服食求仙之人　(C)喜愛說笑之人　(D)家境富裕之人

7.王安石〈興賢〉：「博詢眾庶，則才能者進矣；不有忌諱，則讜直之路開矣；不邇小人，則讒諛者自遠矣；不拘文牽俗，則守職者辨治矣；不責人以細過，則能吏之志得以盡其效矣。」下列選項何者最接近王安石舉用賢才的主張？
(A)謙卑與廉潔　(B)開明與寬大　(C)納諫與勤政　(D)守法與知人

8.「衛人迎新婦，婦上車，問：『驂馬，誰馬也？』御曰：『借之。』新婦謂僕曰：『拊驂，無笞服！』車至門，扶，教送母：『滅竈，將失火。』入室見臼，曰：『徙之牖下，妨往來者。』主人笑之。此三言者，皆要言也，然而不免為笑者，蚤晚之時失也。」（《戰國策．宋衛策》）
下列選項最符合上文旨意的是：
(A)言多必失　(B)話不投機半句多
(C)口善應對，自覺喜樂　(D)話合其時，何等美好

9.《莊子．列禦寇》中有一短篇故事：「朱泙漫學屠龍於支離益，單千金之家，三年技成而無所用其巧。」依故事的主旨，推究於現代教育，下列那項說法正確？
(A)教學者須開拓多元學習的視野
(B)學習之目標與內容須配合社會現實需求
(C)教育是良心與樹人的事業，須注入無限的愛心與資源
(D)教學者須掌控適當的教學技巧，在最短的時間引領學者獲得學問之精髓

10.閱讀下列詩作，選出最能概括詩意的選項：
今朝詩思為髭抽，後日詩從撚處求。倘每吟詩頻撚斷，詩人口比老僧頭。（陳維英〈留髭自詠〉）
(A)老來吟詩，總能振奮精神　(B)苦吟成詩，每每不能自已
(C)不入佛門，學詩方能有成　(D)醉心詩學，不知老之將至

104年公務人員特種考試警察人員、一般警察人員考試及104年特種考試交通事業鐵路人員、退除役軍人轉任公務人員考試試題

代號：13110-13610 30110-30710 50110-51310 70110-71010

全一張（正面）

等　　別：三等一般警察人員考試、三等警察人員考試、高員三級鐵路人員考試、三等退除役軍人轉任考試

類 科 別：各類別、各類科

科　　目：國文（作文、公文與測驗）

考試時間：2小時　　座號：＿＿＿＿＿＿＿＿

※注意：禁止使用電子計算器。

甲、作文與公文部分：

㈠請以藍、黑色鋼筆或原子筆在申論試卷上由左至右橫式作答，於本試題上作答者，不予計分。

㈡不得於試卷上書寫姓名或入場證號。

一、作文：（60分）

同樣的一件事情，從不同的角度往往會有不同的看法。因此我們必須將心比心，尊重、包容每一個觀點不同的人。請以「**雅量**」為題，就自我的認知、經驗、省思，作文一篇，詳加闡述，文長不限。

二、公文：（20分）

試擬衛生福利部國民健康署致各直轄市、縣（市）政府衛生局函：為推動「104年校園周邊健康飲食輔導示範計畫」，請選擇國中、小學為示範學校（不限示範校區數目），對於校園周邊之超商、早餐店、速食店及飲料店，積極輔導業者開發及提供少油、少鹽、少糖之營養早餐，以維護學生身體健康。

乙、測驗部分：（20分）　　代號：1301

㈠本試題為單一選擇題，請選出一個正確或最適當的答案，複選作答者，該題不予計分。

㈡共10題，每題2分，須用2B鉛筆在試卡上依題號清楚劃記，於本試題或申論試卷上作答者，不予計分。

1. 下列各組成語，完全沒有錯別字的是：
   ㈠風聲鶴戾／獨占鰲頭／焚膏繼晷　　㈡光風濟月／信手拈來／珠聯璧合
   ㈢卓爾不群／如蟻附羶／痌瘝在抱　　㈣縱橫俾闔／怙惡不悛／孜孜矻矻
2. 下列選項內的詞語何者意義相反？
   ㈠不知變通：削足適履、守株待兔　　㈡視死如歸：鼎鑊如飴、不避湯火
   ㈢沽名釣譽：公孫布被、矯俗干名　　㈣詩文拙劣：欬唾成珠、洛陽紙貴
3. 杜甫：「岱宗夫如何？齊魯青未了。造化鍾神秀，陰陽割昏曉。盪胸生層雲，決眥入歸鳥。會當凌絕頂，一覽眾山小。」
   關於此詩之敘述，下列選項何者正確？
   ㈠寫景由近及遠　　㈡時間由夜至晝
   ㈢由望嶽而想像登嶽之情景　　㈣前四句為動態描寫，後四句為靜態描寫
4. 少讀詩書陋漢唐，暮年身世寄農桑。
   騎驢兩腳欲到地，愛酒一樽常在傍。
   老去形容雖變改，醉來意氣尚軒昂。
   太行王屋何由動，堪笑愚公不自量。（宋陸游〈自嘲〉）
   由全詩語境加以玩味，各聯詩句何者自嘲意味最為明顯？
   ㈠少讀詩書陋漢唐，暮年身世寄農桑　　㈡騎驢兩腳欲到地，愛酒一樽常在傍
   ㈢老去形容雖變改，醉來意氣尚軒昂　　㈣太行王屋何由動，堪笑愚公不自量

（請接背面）

等　　別：三等一般警察人員考試、三等警察人員考試、高員三級鐵路人員考試、三等退除役軍人轉任考試
類 科 別：各類別、各類科
科　　目：國文（作文、公文與測驗）

5. 青天有月來幾時？我今停盃一問之。人攀明月不可得，月行卻與人相隨。皎如飛鏡臨丹闕，綠煙滅盡清暉發。但見宵從海上來，寧知曉向雲間沒。白兔擣藥秋復春，姮娥孤棲與誰鄰？今人不見古時月，今月曾經照古人。古人今人若流水，共看明月皆如此。唯願當歌對酒時，月光長照金罇裏。（李白〈把酒問月〉）
本文主旨與下列各項何者最為接近？
(A)人生天地間，忽如遠行客　(B)願為雙鴻鵠，分翅當高飛
(C)晝短苦夜長，何不秉燭遊　(D)胡馬依北風，越鳥巢南枝

6. 《禮記・經解》云：「故禮之教化也微，其止邪也於未形，使人日徙善遠罪而不自知也。是以先王隆之也。《易》曰：『君子慎始，差若毫厘，繆以千里。』此之謂也。」根據上文，下列何者正確？
(A)先王重視禮教，反對法律等有形的規範
(B)預先制訂完備刑罰，能夠有效阻絕人民犯罪
(C)政府應當放棄一切有形手段，使用無為而治的教化方式
(D)潛移默化是教化的最高境界，能在無形之中提升人的思想與行為

7. 孔子是因堅持以道自任和「士志於道」的理想，才使他無法被時君所用，才使他四處碰壁，甚至有時候連生活都過得很淒慘，但他並未因此而喪失熱情與自信。正因為他對自己理想的堅持，才為中國文化建立起一個用世不用世並不能決定人格價值及其歷史地位的新標準，因而開啟了一個人可以不用世，仍然可以有人生奮鬥的目標，仍然可以有偉大的理想，仍然可以賦予人生以豐富的意義，仍然可以享有歷史崇高地位的士人傳統。（韋政通《孔子》）
根據上文，下列敘述，何者正確？
(A)孔子堅持理想，未受重用，理所當然　(B)一個人不用世，便無貢獻社會的機會
(C)以道自任者，切不可喪失熱情與自信　(D)學而優則仕，否則生活會過得很淒慘

8. 下列各選項文句均出自《老子》，何者最能表現其「正言若反、以退為進」的哲理？
(A)天道無親，常與善人
(B)天下皆知美之為美，斯惡已
(C)善為士者不武，善戰者不怒，善勝敵者不與
(D)鄰國相望，雞犬之聲相聞，民至老死不相往來

9. 「世有伯樂，然後有千里馬。千里馬常有，而伯樂不常有。故雖有名馬，祇辱於奴隸人之手，駢死於槽櫪之間，不以千里稱也。馬之千里者，一食或盡粟一石。食馬者，不知其能千里而食也，是馬也，雖有千里之能，食不飽，力不足，才美不外見，且欲與常馬等不可得，安求其能千里也？策之不以其道，食之不能盡其材，鳴之而不能通其意，執策而臨之，曰：『天下無馬。』嗚呼！其真無馬邪？其真不知馬也！」（韓愈〈雜說四・馬說〉）
依上文，下列各組詞句中的「食」字，詞性與意義皆相同的是：①一「食」或盡粟一石　②「食」馬者　③不知其能千里而「食」也　④「食」不飽，力不足　⑤「食」之不能盡其材
(A)①②③　(B)①③④　(C)②③⑤　(D)②④⑤

10. 承上題，本文意旨為：
(A)說明伯樂慨嘆天下千里馬難尋
(B)諷刺昏庸無能的執政者埋沒人才
(C)闡述千里馬必經淬勵磨鍊乃能行千里的道理
(D)傳達千里馬得伯樂之欣喜與未遇伯樂之悲憤

105年公務人員特種考試警察人員、一般警察人員考試及105年特種考試交通事業鐵路人員考試試題

代號：30110-30710 50110-51310 70110-71010　全一張（正面）

考 試 別：一般警察人員考試、警察人員考試、鐵路人員考試
等　　別：三等考試、高員三級考試
類 科 別：各類別、各類科
科　　目：國文（作文、公文與測驗）
考試時間：2小時　　座號：＿＿＿＿＿＿＿＿

※注意：禁止使用電子計算器。

甲、作文與公文部分：

㈠請以藍、黑色鋼筆或原子筆在申論試卷上由左至右橫式作答，於本試題上作答者，不予計分。
㈡**不得於試卷上書寫姓名或入場證號。**

一、作文：（60分）

無論從事何者職務，皆有其應盡的責任與義務。所謂稱職，就是指自己的才能足夠勝任所擔負的職務。但是有一個不可忽略的關鍵是：能否清楚認識到什麼是應盡的責任與義務？請以「**本分**」為題，作文一篇，闡述自己對於工作的態度與期待。

二、公文：（20分）

諾羅病毒為一群病毒，可感染人類而引起腸胃道發炎，在國外已迭有發生。其主要感染途徑為食入被病毒感染之食物、飲水，或接觸被感染者之排泄物、嘔吐物等。衛生福利部編印有《學校病毒性腸胃炎防治手冊》，可供參考。試擬衛生福利部致教育部、直轄市及各縣（市）政府教育局函，請各機關轉知所屬各級學校加強諾羅病毒防治宣導，以維護學生身體健康。

乙、測驗部分：（20分）　　代號：1301

㈠本試題為單一選擇題，請選出一個正確或最適當的答案，複選作答者，該題不予計分。
㈡共10題，每題2分，須用2B鉛筆在試卡上依題號清楚劃記，於本試題或申論試卷上作答者，不予計分。

1. 下列語句，用詞完全適當的選項是：
(A)張先生榮升處長已近一個月，處內同仁特別為他舉辦彌月慶祝餐會
(B)王老師年前轉職至本校任教，在他任教百日時，校方決定予以彌留
(C)百貨公司的行銷策略之一，就是在開館週年期間推出大型促銷活動
(D)公車上備有多個博愛座椅，目的是讓身懷甲子的準媽媽們安全乘車

2. 「白聞天下談士相聚而言曰：『生不用封萬戶侯，但願一識韓荊州！』何令人之景慕，一至於此耶？豈不以有周公之風，躬吐握之事，使海內豪俊，奔走而歸之。一登龍門，則聲價十倍；所以龍蟠鳳逸之士，皆欲收名定價於君侯。君侯不以富貴而驕之，寒賤而忽之，則三千賓中有毛遂，使白得脫穎而出，即其人焉！」（李白〈與韓荊州書〉）上文內容屬於那一類的應用文寫作？
(A)平行公文　(B)保證契約　(C)徵才廣告　(D)自薦書信

3. 下列選項中的「君子」，何者強調有品德操守之人？
(A)冉冉孤生竹，託根中谷皐。結髮事君子，江蘺近華池
(B)我今幸北轅，又念眾君子。懷哉千金軀，博此五斗米
(C)何以延君子，唯有滿牀書。何以解君頤，淡句無足娛
(D)丈夫無苟求，君子有素守。不能垂竹帛，正可死隴畝

4. 「人性本善」是孟子的中心思想，下列選項，何者是孟子闡述性善的言論？
(A)賊仁者，謂之賊；賊義者，謂之殘。殘賊之人，謂之一夫。聞誅一夫紂矣，未聞弒君也〈梁惠王下〉
(B)桀紂之失天下也，失其民也。失其民者，失其心也。得天下有道，得其民，斯得天下矣〈離婁上〉
(C)所以謂人皆有不忍人之心者，今人乍見孺子將入於井，皆有怵惕惻隱之心，非所以內交於孺子之父母也〈公孫丑上〉
(D)明君制民之產，必使仰足以事父母，俯足以畜妻子；樂歲終身飽，凶年免於死亡。然後驅而之善，故民之從之也輕〈梁惠王上〉

（請接背面）

考 試 別：一般警察人員考試、警察人員考試、鐵路人員考試
等　　別：三等考試、高員三級考試
類 科 別：各類別、各類科
科　　目：國文（作文、公文與測驗）

5. 華歆、王朗俱乘船避難，有一人欲依附，歆輒難之。朗曰：「幸尚寬，何為不可？」後賊追至，王欲捨所攜人。歆曰：「本所以疑，正為此耳；既已納其自託，寧可以急相棄邪？」遂攜拯如初。世以此定華、王之優劣。依照文意，當時的人從這個事件中，所做的優劣判斷是：
(A)華歆謀事深遠，優於王朗　(B)華歆三心二意，劣於王朗
(C)王朗慈悲為懷，優於華歆　(D)王朗見異思遷，劣於華歆

6. 承上題，下列那一個選項是這個故事給我們最主要的啟示？
(A)所託非人，反而招致傷害　(B)自私自利，終將遭人唾棄
(C)行善助人，應該思慮周延　(D)兩相激發，讓事情更完善

7. 把麵包拿到嘴邊是個簡單的動作，如果肚子餓還是件好事，既對身體提供糧食，也讓農夫受益。不過可能最得利的是有些人，懂得從鐮刀到牙齒之間，如何插手搬來運去與囤積，這就是生財之道。下列那個選項最可能是本段文字討論的重點？
(A)大人家有糧食的，囤住了不肯出糶
(B)鐮刀指盜匪公然搶糧，牙齒喻商人舌燦蓮花
(C)坐商囤積居奇，轉易牟利，致穀價貴二三倍餘
(D)旱澇不時，當思囤積穀秕、轉運糧食，庶無欠缺懸隔之憂

8. 「縣人冉氏，有狗而猛，遇行人輒搏噬之，往往為所傷。傷則主人躬詣請罪，出財救療，如是者數矣。冉氏以是頗患苦狗，然以其猛也，未忍殺，故置之。居數月，冉氏之鄰至，問其狗，曰：『烹之矣。』驚而詰其故，曰：『日者冉氏有盜，主人覺之，呼二子起，操械共逐之，盜驚而遁。主人疑狗之不吠也，呼之不應，遍索之無有也。將寢，聞臥床下若有微息者，燭之則狗也。卷曲蹲伏，不敢少轉側，垂頭閉目，若惟恐人之聞其聲者。主人曰：「嘻！吾向之隱忍不之殺也，為其有倉卒一旦之用也，惡知其搏行人則勇，而見盜則怯乎哉？」以是故，遂烹之也。』」（崔述《崔東壁遺書．冉氏烹狗》）下列最適合用來形容「冉氏之狗」的選項是：
(A)畫地自限　(B)欺善怕惡　(C)樹大招風　(D)為虎作倀

9. 「『一髮』是最小境界，『五湖』是廣大境界。能把一髮溪水，當作五湖般觀看，那個『作』的工夫，就不等閒。千萬不要以為是『做作』的『作』，也不要殘忍解為『自我欺騙』，而是處於狹窄侷促的現實裏，心境的恒常廣大。
在荒謬的世代，淨土何處？五湖何處？誰能天天安躲淨土？誰能日日浪遊五湖？於是只有『作』了。
心境是自己的，可以狹窄得殺死自己，殺死別人，也可以寬廣得容下世界，容下宇宙。是憂是樂，由人自取。市塵蔽眼處，我心裏依然有一片青天；喧聲封耳地，我心裏依然有半簾岑寂。狹如一髮之溪，能作五湖看，則對現今世界，當作如是觀，當作如是觀。」本篇文章所闡揚的境界，與下列那一個選項所論相同？
(A)對負面的人生，做不平衡的反省，會使你沮喪
(B)只要看看我們在閒暇時如何不甘寂寞，就知道我們的內心多空虛了
(C)心就是一座花園，我們想什麼，它就長什麼。或雜草叢生，或鮮花滿園
(D)我們的一生必須睡掉三分之一，因為我們整天喜歡這個，不喜歡那個，把自己搞得筋疲力盡

10. 承上題，下列那一個選項的詩句也呈現了相近的境界？
(A)結廬在人境，而無車馬喧。問君何能爾，心遠地自偏
(B)悵恨獨策還，崎嶇歷榛曲。山澗清且淺，可以濯吾足
(C)且求容立錐頭地，免似漂流木偶人。但道吾廬心便足，敢辭湫隘與囂塵
(D)日日抄書懶出門，小窗弄筆到黃昏。丫頭婢子忙勻粉，不管先生硯水渾

106年公務人員特種考試警察人員、一般警察人員考試及106年特種考試交通事業鐵路人員、退除役軍人轉任公務人員考試試題

代號：13110-13710 30110-30710 50110-51310 70110-70710

全一張（正面）

考 試 別：一般警察人員考試、警察人員考試、鐵路人員考試、退除役軍人轉任公務人員考試

等　　別：三等考試、高員三級考試

類 科 別：各類科、各類別

科　　目：國文（作文、公文與測驗）

考試時間：2小時　　座號：＿＿＿＿＿＿＿＿

※注意：禁止使用電子計算器。

甲、作文與公文部分：

㈠請以藍、黑色鋼筆或原子筆在申論試卷上由左至右橫式作答，於本試題上作答者，不予計分。

㈡**不得於試卷上書寫姓名或入場證號**。

一、作文：（60分）

法庭上正進行偷竊案件審理。法官最後詢問：「老婦人！妳為何一再竊取超市的麵包？」老婦哀戚地說：「孫子多日沒吃東西，我身上也沒有錢……。」此後一片沈寂，旁聽席的人都在等待宣判。終於法槌敲下，庭長說：「偷竊屬實，貧窮可憫，依法輕判拘役七日，亦可易科罰金三千。」老婦聞判，低頭不停地哭泣。旁聽席的人都望著庭長。庭長不疾不徐，從身上掏出三千元，請法警帶老婦去結案。從這則故事中，可看到法官既行公義，又富憐憫之心。目前社會上公義與憐憫抉擇兩難的事情也經常發生，請以「**公義與憐憫**」為題，作文一篇，闡述己見。

二、公文：（20分）

地球暖化日益嚴重，導致氣候多變，生態亦深受影響。據科學家研究指出，最大禍首是碳過度排放所致。有鑑於此，院長在某次院會中指示速謀因應。試擬行政院致環保署函，請儘速研擬具體措施，力謀改善之道，並於文到三個月函復。

乙、測驗部分：（20分）　　代號：1301

㈠本試題為單一選擇題，請選出一個正確或最適當的答案，複選作答者，該題不予計分。

㈡共10題，每題2分，須用2B鉛筆在試卡上依題號清楚劃記，於本試題或申論試卷上作答者，不予計分。

1. 下列選項中的成語，何者使用錯誤？

(A)做人要懂得感恩，「睚眥必報」，這是最基本的道理

(B)你是個好好先生，擁有好人緣，但是容易「姑息養奸」

(C)當年一起進公司的同事紛紛被裁員，讓她不免有「物傷其類」的感嘆

(D)現代人已經不重視「瓜瓞綿綿、五世其昌」的觀念，你就別再催小倆口了

2. 治天下之道，至公而已爾。公則胡越一家，私則肝膽楚越，此古聖人所以視天下為一家，中國為一人也。（葉子奇《草木子・克謹》）

上文中「肝膽楚越」的意義是：

(A)雖近猶遠　(B)勾心鬥角　(C)推心置腹　(D)恤近忽遠

3. 酈道元〈孟門山〉：「此石經始禹鑿，河中漱廣，夾岸崇深，傾崖返捍，巨石臨危，若墜復倚。古之人有言：『水非石鑿，而能入石。』信哉！其中水流交衝，素氣雲浮，往來遙觀者，常若霧露沾人，窺深悸魄。」文中「素氣」所指為何？

(A)黑色的煙霧　(B)灰色的沙塵　(C)白色的水氣　(D)灰色的霧氣

（請接背面）

考 試 別：一般警察人員考試、警察人員考試、鐵路人員考試、退除役軍人轉任公務人員考試
等　　別：三等考試、高員三級考試
類 科 別：各類科、各類別
科　　目：國文（作文、公文與測驗）

4.「氣和天惟澄，班坐依遠流。弱湍馳文魴，閑谷矯鳴鷗。迥澤散游目，緬然睇曾丘。」下列選項何者與上引詩句的描寫最為接近？
(A)醉莫插花花莫笑，可憐春似人將老
(B)子在川上，曰：「逝者如斯夫！不舍晝夜。」
(C)當待春中，草木蔓發，春山可望，輕儵出水，白鷗矯翼
(D)獨在異鄉為異客，每逢佳節倍思親。遙知兄弟登高處，遍插茱萸少一人

5.「願意認真去看德州農場報告的人會發現，他們對王建民最主要的診斷——王建民幸運地擁有強大的手臂，光靠手臂力量，他就能投出大聯盟等級的快速球。但這同時也就是他的致命缺點，他不太需要下肢的協助來投球，所以也就從來沒有學會如何善加利用下肢的力量。換句話說，他的手臂天分如果沒那麼高，或許他就不會因為下肢缺乏訓練而受傷、而沉淪了。對我來說，教育的本質，不就是這樣的發掘、建議與協助嗎？」
上文所要強調的教育理念是：
(A)發展個人長處，適應變化多端的環境
(B)發掘受教者真正的長處，積極發揮自我的能力
(C)能了解個人的優點、缺點，隨時作適當的調整
(D)不要因為一時表現優異而沾沾自喜，稍不留神，危機就來

6.「你坐在船上，應該是游山的態度。看看四周物色，隨處可見的山，岸旁的烏桕，河邊的紅蓼和白蘋，漁舍，各式各樣的橋，困倦的時候睡在艙中拏出隨筆來看；或者冲一碗清茶喝喝。」
本段文字旨在強調：
(A)知情識趣　(B)參觀博覽　(C)閒情逸致　(D)林下風致

7.有時主人方在用飯，而高軒貴止，便不能不效周公之「一飯三吐哺」，但是來客並無歸心，只好等送客出門之後再補充些殘羹賸飯，有時主人已經就枕，而不能不倒屐相迎。
從文意中可看出主人：
(A)不厭其煩　(B)禮賢下士　(C)勞於公務　(D)不勝其擾

8.「近年，吾兒忽然問我：『爸爸，我是那裏人？』這問題，竟爾難以回答。我出生於J縣，在那兒過了窮苦而快樂的童年。然後，搬到繁華得讓人窒息的T城，讀書、工作、娶妻、生子，耗了三十多年，至少遷移七、八次家。如今，攜著妻兒，告別T城，又落籍在人們視為偏遠的H縣。我是那裏人？吾兒的疑惑，能如何解答！什麼都不明確。」
下列那一選項最能契合作者的心境？
(A)榮辱譽非那復問，無何有處是吾鄉　(B)地勝人高多樂事，須知洵美是吾鄉
(C)極目雲山疑歸路，悠悠何處是吾鄉　(D)更倩漁郎問樵徑，深山深處是吾鄉

9.「簡樸的生活、規律的作息、適當的運動、清淡的飲食。千百年來，這套養生哲學是最佳途徑。不過，我忍不住想加一句：自在以當壽。人生如登山健行，不停地數算自己走了幾里路，有何意義？登山不是為了算里程，是為了遊興；一個人入世，不是為了活幾歲，是為了驗收自己成為什麼樣的人。」
文中作者賦予「養生」何種意義？
(A)身體健康的持盈保泰 (B)理解個人能力的有限(C)確認自我生命的價值(D)勇敢面對衰老的挑戰

10.下列對聯，何者組合正確？
(A)洞悉古今物，暢談中外事　(B)藏古今學術，聚天地精華
(C)門牆多古意，安居德是鄰　(D)擇里仁為美，家世重儒風

107年公務人員特種考試警察人員、一般警察人員考試及
107年特種考試交通事業鐵路人員考試試題

代號：30150-30750 50140-51440 70150-70650 全一張（正面）

考 試 別：一般警察人員考試、警察人員考試、鐵路人員考試
等　　別：三等考試、高員三級考試
類 科 別：各類科、各類別
科　　目：國文（作文、公文與測驗）
考試時間：2小時　　座號：＿＿＿＿＿＿＿＿

※注意：禁止使用電子計算器。

甲、作文與公文部分：

㈠請以藍、黑色鋼筆或原子筆在申論試卷上由左至右橫式作答，於本試題上作答者，不予計分。
㈡不得於試卷上書寫姓名或入場證號。

一、作文：（60分）

春秋時期，宋國有人得到璞玉，把它獻給司城子罕，子罕卻不接受，說道：「我以不貪為寶，你以璞玉為寶，你若把璞玉送我，而我接受，我們便都失去了珍寶，還不如各自擁有原來的珍寶。」子罕的話透示了「拒絕」與「接受」的深義。試以「拒絕與接受」為題，作文一篇，闡述子罕言辭的深義，並抒發自己的感悟。

二、公文：（20分）

鐵路地下化為國家重大建設計畫，對於都市更新與發展、區域交通順暢與安全，都有莫大助益。交通部鐵路改建工程局為進行臺南市鐵路地下化工程，自本（107）年6月15日起，連續三個月執行下開工程：1、續施作電車線設備安裝；2、號誌現場設置及佈纜；3、第一工區（榮譽街平交道南側）構造物保護 ccp 施工；4、第五工區（空勤司令部至大林路平交道間）連續壁施工；5、第六工區（大林路平交道以南至亞航社區間）排水箱涵施工。上述工程，短期勢必影響交通，乃函請臺南市政府警察局於上下班尖峰時段，增派交通警察，在前開地區維持交通秩序，保障民眾用路之安全順暢。試擬此函。

乙、測驗部分：（20分）　　代號：5301、4501

㈠本測驗試題為單一選擇題，請選出一個正確或最適當的答案，複選作答者，該題不予計分。
㈡共10題，每題2分，須用2B鉛筆在試卡上依題號清楚劃記，於本試題或申論試卷上作答者，不予計分。

1. 電話應對或傳送簡訊是現代社會常見的溝通方式，下列電話或簡訊用語，恰當且合乎禮儀的選項是：
(A)接聽客訴電話：對不起，這事我不清楚，請找別的單位
(B)接聽電話：某某公司，您好！我是林小姐，很高興為您服務
(C)指定人不在：對不起，承辦人不在座位上，稍後再請他回電給您
(D)傳簡訊：敝人昨日榮膺新職，調任為業務組長，請各位繼續鞭策指教

2. 下列語詞使用，正確的是：
(A)令媛出門在外，希望自己保重，這是拙荊給她的一點心意
(B)青青和小犬都是蔡教授的高足，受蔡教授指導，獲益良多
(C)先嚴在世時侍奉公婆，照顧丈夫，和睦妯娌，是稱職媳婦
(D)令伉儷在業界素有美譽，賢郎可謂青出於藍，勝過寒舍公子

3. 下列選項，何者屬於道家的思想？
(A)自其異者視之，肝膽楚越也；自其同者視之，萬物皆一也
(B)必將有師法之化，禮義之道，然後出於辭讓，合於文理而歸於治
(C)馬固有色，故有白馬。使馬無色，有馬如已耳，安取白馬？故白者非馬也
(D)聖人之所以濟事成功，垂名於後世者，無他故異物焉，曰唯能以尚同為政者也

4. 「人越有名，即使自己不驕傲，別人也會覺得你有驕傲之感，這是常情，故我們更要謙和有禮。」此段文字旨在說明：
(A)豹死留皮，人死留名　　(B)知識愈淺，自信愈深
(C)念高危，則思謙沖而自牧　　(D)強中更有強中手，莫向人前自誇口

（請接背面）

考 試 別：一般警察人員考試、警察人員考試、鐵路人員考試
等　　別：三等考試、高員三級考試
類 科 別：各類科、各類別
科　　目：國文（作文、公文與測驗）

5. 買不起豆腐的人對那賣豆腐的，就非常的羨慕，一聽了那從街口越招呼越近的聲音就特別的感到誘惑，假若能吃一塊豆腐可不錯，切上一點青辣椒，拌上一點小葱子。但是天天這樣想，天天就沒有買成，賣豆腐的一來，就把這等人白白的引誘一場。於是那被誘惑的人，仍然逗不起決心，就多吃幾口辣椒，辣得滿頭是汗。他想假若一個人開了一個豆腐房可不錯，那就可以自由隨便的吃豆腐了。果然，他的兒子長到五歲的時候，問他：「你長大了幹什麼？」五歲的孩子說：「開豆腐房。」這顯然是繼承他父親未遂的志願。
關於豆腐這美妙的一盤菜的愛好，竟還有甚於此的，竟有想要傾家蕩產的。傳說上，有這樣的一個家長，他下了決心，他說：「不過了，買一塊豆腐吃去！」這「不過了」的三個字，用舊的語言來翻譯，就是毀家紓難的意思；用現代的話來說，就是：「我破產了！」
下列選項與上文意旨最為接近的是：
(A)豆腐是人類最偉大的發明　(B)想像的力量勝過真正擁有
(C)食物的魅力往往難以估量　(D)未遂的志願記得傳承下去

6. 只聽賣貨人答道：「既承照顧，敢不仰體！但適才妄討大價，已覺厚顏；不意老兄反說貨高價賤，豈不更教小弟慚愧？況敝貨並非『言無二價』，其中頗有虛頭。俗云：『漫天要價，就地還錢』，今老兄不但不減，反要加增，如此克己，只好請到別家交易，小弟實難遵命。」
根據上文，下列選項何者符合文意？
(A)賣貨人惜售，捨不得割愛於買貨人　(B)賣貨人漫天索價，買貨人不以為然
(C)買貨人出高價，賣貨人不好意思賣　(D)買貨人討價還價，賣貨人婉拒交易

7. 「橋真是奇妙的東西。它架在兩岸，原為過渡而設，但是人上了橋，卻不急於趕赴對岸，反而耽賞風景起來。原來是道路，卻變成了看台，不但可以仰天俯水，縱覽兩岸，還可以看看停停，從容漫步。愛橋的人沒有一個不恨其短的，最好是永遠走不到頭，讓重噸的魁梧把你凌空托在波上，背後的岸追不到你，前面的岸也捉你不著。於是你超然世外，不為物拘，簡直是以橋為鞍，騎在一匹河的背上。河乃時間之隱喻，不舍晝夜，又為逝者之別名。然而逝去的是水，不是河。自其變者而觀之，河乃時間；自其不變者而觀之，河又似乎永恆。橋上人觀之不厭的，也許就是這逝而猶在、常而恆遷的生命。而橋，兩頭抓住逃不走的岸，中間放走抓不住的河，這件事的意義，形而上的可供玄學家去苦思，形而下的不妨任詩人來歌詠。」
下列選項何者與本文意旨最符合？
(A)橋節省了往來交通的時間　(B)橋是跨越障礙險阻的象徵
(C)橋的堅固使人安心地賞景　(D)橋的空間讓人觀覽、思索

8. 大兒走四方，僅可糊其口。次兒名讀書，清饞只好酒。三兒惟嬉遊，性命在朋友。四兒好志氣，大言不怩忸。二穉更善啼，牽衣索菱藕。老人筋力衰，知有來年否。兒輩慕功名，撇我若敝帚。持此一管筆，思人麟鳳藪。阿堵與薦剡，均非爾所有。不若且歸來，父子得聚首。
以上詩句最主要的是在表達：
(A)父恨子不成鋼　(B)父以六子為榮　(C)父子代溝甚巨　(D)父思念子甚深

9. 昔日戲言身後意，今朝皆到眼前來。衣裳已施行看盡，針線猶存未忍開。尚想舊情憐婢僕，也曾因夢送錢財。誠知此恨人人有，貧賤夫妻百事哀。（元稹〈遣悲懷〉三之二）
詩中所說的「此恨」是指：
(A)貧窮之憂　(B)死別之痛　(C)生離之愁　(D)卑賤之苦

10. 番薯種自番邦來，功均粒食亦奇哉。島人充飧兼釀酒，奴視山藥與芋魁。根蔓莖葉皆可啖，歲凶直能救天災。奈何苦歲又苦兵，遍地薯空不留荄。島人泣訴主將前，反嗔細事浪喧豗；加之責罰罄其財，萬家饑死孰肯哀。嗚呼！萬家饑死孰肯哀！（盧若騰〈蕃薯謠〉）
下列選項何者最符合作者所批評的現象？
(A)暴斂橫徵　(B)旱魃為虐　(C)酗酒誤政　(D)不知民間疾苦

108年公務人員特種考試警察人員、一般警察人員考試及108年特種考試交通事業鐵路人員、退除役軍人轉任公務人員考試試題

考　試　別：一般警察人員考試、警察人員考試、鐵路人員考試、退除役軍人轉任公務人員考試
等　　別：三等考試、高員三級考試
類　科　別：各類別、各類科
科　　目：國文（作文、公文與測驗）
考試時間：2小時　　座號：＿＿＿＿＿＿

※注意：禁止使用電子計算器。

甲、作文與公文部分：

㈠請以藍、黑色鋼筆或原子筆在申論試卷上由左至右橫式作答，於本試題上作答者，不予計分。
㈡不得於試卷上書寫姓名或入場證號。

一、作文：（60分）

在過去的時代裏，所謂「閱讀」，讀的是紙本的書籍，但在今天的數位時代，由於人們普遍使用電腦、網路、手機，閱讀的習慣改變了，愈來愈多的人不再接觸紙本書籍，這樣的改變有什麼得與失呢？請以「數位閱讀的得與失」為題，作文一篇，闡述你的體會與看法。

二、公文：（20分）

請參考下述資訊，試擬教育部致各直轄市、縣市政府函：轉知行政院農業委員會動植物防疫檢疫局建置有「非洲豬瘟資訊專區」網站暨相關宣導資料，請協助向轄境學校教職員工學生及家長宣導，共同防範非洲豬瘟，防杜疫病入侵。

一、去（107）年8月3日中國大陸首例非洲豬瘟爆發，至今（108）年4月19日其全境均已傳出疫情。
二、我國政府於去年12月18日成立跨部會非洲豬瘟中央災害應變中心。
三、非洲豬瘟係由病毒引起的具高度傳染性豬隻疫病，其豬隻發病率及致死率極高，但不會傳染人類。
四、該病以接觸傳染為主，可經由廚餘、節肢動物、動物分泌物或排泄物、車輛及人員夾帶物品等方式傳播。
五、其病毒可長期存在於環境、排泄物（例如豬舍及糞便）；以及豬肉製品（冷藏豬肉100天、冷凍豬肉1,000天）。
六、切勿網購或攜帶任何疫區的豬肉製品入境，違規者最高可處7年以下有期徒刑，得併科新臺幣300萬元以下罰金。
七、行政院農業委員會函教育部，說明該會動植物防疫檢疫局建置有「非洲豬瘟資訊專區」網站（https://www.baphiq.gov.tw/）暨相關宣導資料，並請協助宣導。

乙、測驗部分：（20 分）　　代號：5301、4501

㈠本測驗試題為單一選擇題，請選出一個正確或最適當的答案，複選作答者，該題不予計分。
㈡共 10 題，每題 2 分，須用 2B 鉛筆在試卡上依題號清楚劃記，於本試題或申論試卷上作答者，不予計分。

1 下列成語運用正確的選項是：
(A)葉老師的課程「不可言喻」，緣自於他固執的性格
(B)出國深造之後，閔閔的學問已到達「升堂入室」的境界
(C)謙謙經常擺出「神氣活現」的姿態，他的父母感到十分寬慰
(D)他最近出了一本「言之鑿鑿」的小說，賺進一筆為數不小的版稅

2 《孟子•梁惠王》：「君子之於禽獸也，見其生，不忍見其死；聞其聲，不忍食其肉。是以君子遠庖廚也。」
根據上文，下列選項最適合「君子」的描述是：
(A)重視養生　(B)遠離肉食　(C)事死如生　(D)愛惜生命

3 狙氏子不得父術，而得雞之性焉。其畜養者，冠距不舉，毛羽不彰，兀然若無飲啄意。洎見敵，則他雞之雄也；伺晨，則他雞之先也，故謂之天雞。狙氏子死，傳其術於子焉。乃反先人之道，非毛羽彩錯嘴距銛利者，不與其棲。無復向時伺晨之儔，見敵之勇，峨冠高步，飲啄而已。吁！道之壞也，有是夫！（羅隱《讒書》）
依據上文，狙氏子所飼雞隻的特徵是：
(A)身形魁梧，制敵機先　(B)其貌不揚，實則雄武
(C)威武不屈，氣定神閒　(D)外表剛勇，色厲內荏

4 承上題，上文「道之壞也」所歎惋的「壞」是：
(A)巧言令色，欺上瞞下　(B)怯於公戰，勇於私鬥
(C)棄實務華，只求形似　(D)門庭衰薄，後繼無人

5 齊桓公北伐山戎氏，其道過燕，燕君逆而出境。桓公問管仲曰：「諸侯相逆，固出境乎？」管仲曰：「非天子不出境。」桓公曰：「然則燕君畏而失禮也，寡人不道而使燕君失禮。」乃割燕君所至之地以與燕君。諸侯聞之，皆朝於齊。（《說苑．貴德》）
根據上文，諸侯皆向齊國朝拜的主要原因是：
(A)諸侯心服齊國教化　(B)諸侯爭相討好齊國
(C)齊國能夠尊重諸侯　(D)齊國武力威嚇諸侯

6 晏元獻公喜評詩，嘗曰：「『老覺腰金重，慵便枕玉涼』未是富貴語。不如『笙歌歸院落，燈火下樓台』。此善言富貴者也。」（歐陽脩《歸田錄》）
上文中認為後詩較前詩「善言富貴」的主要原因為何？
(A)院落、樓台實較黃金、美玉更為珍貴　(B)前詩所描繪的生活比較缺乏積極意味
(C)後詩比前詩多了雍容風雅的生活品味　(D)後詩暗示夜夜笙歌、貴客盈門的生活

7 一個道：「我今日看見一張顏魯公的墨跡，那骨董掮客要一千元，字寫得真好，看了他，再看那石刻的碑帖，便毫無精神了。」一個道：「只要是真的，就是一千元也不貴，何況他總還要讓點呢！但不知寫的是甚麼？」那一個道：「寫的是蘇東坡〈前赤壁賦〉。」這一個道：「那麼明日叫他送給我看。」我方才好容易把笑忍住了，忽然又聽了這一問一答，又害得我咬牙忍住；爭奈肚子裡偏要笑出來，倘再忍住，我的肚腸可要脹裂了。（《二十年目睹之怪現狀》）

上文所述，可笑之處何在？

(A)搞錯作者－〈前赤壁賦〉的作者是蘇轍而非蘇東坡

(B)不識貨－顏真卿墨寶難得卻還錙銖必較、討價還價

(C)有眼無珠－作者「我」即是顏魯公，旁人不識泰山

(D)不辨真偽－顏真卿乃唐人，無法寫宋代蘇軾的文章

8 「『痛苦』和『快樂』其實一牆之隔，他們是一對孿生兄弟。譬如一位嗜好閱讀或聽音樂的人，弄到後來，愛閱讀的人總想再往前跨一步，也能成為作家；愛樂者也一樣，總有一天，他渴望自己成為小提琴家、鋼琴家、聲樂家或者指揮家，而這跨越的一步，就會碰觸痛苦。所以嗜好還是止於做一位玩票者，對名和利推得愈遠愈好。」

下列選項，何者最接近上文旨意？

(A)心無罣礙，得大自在　(B)保持距離，以免沉溺

(C)美感體驗，遠香近臭　(D)當局者迷，旁觀者清

9 「所謂『線性關係』是指在同一個個體中，會有過去、現在、未來的時間變化。如果能跳出『線性關係』的侷限，可以使我們對人生產生更圓融的看法。譬如一般人看一根木柴燒成灰燼，會認為木柴在先，灰燼在後。但是，我們不要以為『後來的灰燼』就是『以前的木柴』，意即木柴就是木柴，灰燼就是灰燼，因為每一個剎那都是獨立的，都是『無盡的現在』。」

根據上文，下列選項何者並非「線性關係」？

(A)清水凝結成冰　(B)少女變成老婦　(C)父母孕育子女　(D)種子開花結果

10 「有自信的老闆不喜歡唯唯諾諾的員工，因為這樣的員工不能提供不同的想法；他也不會喜歡傲慢的部屬，因為他們常惹是生非。員工最喜歡的老闆，也是有自信的老闆，因為他不需要用凶狠來維持權威。」

下列選項，何者最符合文中所描述「有自信的老闆」？

(A)身先士卒，賞罰分明　(B)兢兢業業，勇於突破

(C)術業專精，心態開放　(D)洞燭機先，有守有為

代號：30150-30650
50140-51440
70150-70550
頁次：4－1

109年公務人員特種考試警察人員、一般警察人員考試及109年特種考試交通事業鐵路人員考試試題

考　試　別：一般警察人員考試、警察人員考試、鐵路人員考試
等　　別：三等考試、高員三級考試
類　科　別：各類別、各類科
科　　目：國文（作文、公文與測驗）
考試時間：2小時　　座號：＿＿＿＿＿＿

※注意：禁止使用電子計算器。

甲、作文與公文部分：

㈠請以藍、黑色鋼筆或原子筆在申論試卷上由左至右橫式作答，於本試題上作答者，不予計分。
㈡不得於試卷上書寫姓名或座號。

一、作文：（60分）

我國已於 1993 年成為高齡化社會，2018 年轉為高齡社會，推估將於 2026 年邁入超高齡社會。《論語．公冶長》記載孔子的志向之一是能夠使「老者安之」，《禮記．禮運》也提到大同世界的理想：「使老有所終」。這不僅僅是一種對於社會發展的願景，同時也是當前社會所面臨的重要議題。然而凡事皆應從個人做起，請以「尊敬老人，善待老人」為題，作文一篇，闡述自己的見解與做法。

二、公文：（20分）

試擬教育部致各公私立大學校院函：請加強校園內各項傳染病防疫措施，如發現有疑似傳染病病人，未經醫師診斷或檢驗者，應依據傳染病防治法相關規定，於24小時內通知當地主管機關。

乙、測驗部分：（20分）　　代號：5301、4501

㈠本測驗試題為單一選擇題，請選出一個正確或最適當的答案，複選作答者，該題不予計分。
㈡共10題，每題2分，須用2B鉛筆在試卡上依題號清楚劃記，於本試題或申論試卷上作答者，不予計分。

1　下列選項「　」中的詞語，其詞義兩兩相同的是：
(A)山川涸落，天氣下，地氣上，萬物「交通」／臺北市的「交通」十分便捷
(B)道旁倘有山中舊，問我收身「早晚」回／他多行不義，「早晚」得到報應
(C)搖落深知宋玉悲，「風流」儒雅亦吾師／他十分「風流」，喜歡拈花惹草
(D)周公輔成王，能「斟酌」文武之道而成之／用捨去留，望你慎加「斟酌」

2 臺灣各地的「敬字亭」與「聖蹟亭」是展現民間「敬字惜紙」的傳統遺跡。《安平縣．風俗現況》記載：「迎送聖蹟，名曰『送字紙』，十二年一次，值年之時，郡城內外紳士商民演樂迎送，將積年所拾之字紙燒灰，一概箱貯，護送出海，付水漂流，甚為敬意。」《淡水廳志．風俗考》也說：「塹城尤敬惜字紙。……士庶齊集，奉倉頡神牌祀之，護送字灰，放之大海。」

根據以上描述，下列選項何者正確？

(A)臺灣敬字惜紙的風俗，乃將焚燒後的字紙貯存後，埋入土裏，可見先民早有環保意識

(B)敬字亭與聖蹟亭起因於古代教育不普及，故民間祭拜倉頡，屬於農村社會的淫祀，知識份子並不重視

(C)敬字亭與聖蹟亭展現出先民尊重知識與聖賢的智慧，告示後人切勿污瀆文字，因此舉辦「送字紙」的祭祀活動

(D)「送字紙」的民俗活動，主要祭祀倉頡，並加祭媽祖、土地公、王爺等神明。時代變遷，媽祖遶境取代了倉頡祭典

3 「交友之道難矣！翟公之言曰：『一死一生，乃知交情。』彼非過論也，實有見於人情而云也。人當意氣相得時，以身相許，若無難事；至事變勢窮，不能蹈其所言而背去者多矣！況既死而能養其親乎？」

下列選項，何者最接近文意？

(A)侶魚蝦而友麋鹿　(B)龍交龍，鳳交鳳

(C)三朋四友，知心難覓　(D)存者逐利移，患難見交情

4 道逕眾，人不知所由；法令眾，民不知所辟。故王者之制法，昭乎如日月，故民不迷；曠乎若大路，故民不惑。幽隱遠方，折乎知之，室女童婦，咸知所避。是以法令不犯，而獄犴不用也。昔秦法繁於秋荼，而網密於凝脂。然而上下相遁，姦偽萌生，有司治之，若救爛撲焦，而不能禁；非網疏而罪漏，禮義廢而刑罰任也。（桓寬《鹽鐵論・刑德》）

有關上文對「法令」的見解，下列選項何者最適當？

(A)應制定明確，人民才得以遵循　(B)應從寬認定，免得無辜者受罰

(C)若與禮義並行，可達無法而治　(D)若救爛撲焦，可免上下相欺瞞

5 誰道田家樂？春稅秋未足。里胥扣我門，日夕苦煎促。盛夏流潦多，白水高於屋。水既害我菽，蝗又食我粟。前月詔書來，生齒復版錄；三丁藉一壯，惡使操弓韣。州符今又嚴，老吏持鞭朴。搜索稚與艾，惟存跛無目。田閭敢怨嗟，父子各悲哭。南畝焉可事？買箭賣牛犢。愁氣變久雨，鐺缶空無粥；盲跛不能耕，死亡在遲速。我聞誠所慚，徒爾叨君祿；卻詠歸去來，刈薪向深谷。（梅堯臣〈田家語〉）

下列選項，何者最符合本詩旨意？

(A)不滿政府無分老少，濫施徵調的兵役政策

(B)批評政府欲救災濟民，卻被奸吏從中苛扣

(C)痛責政府徵稅，連小孩和女人都算計其中

(D)哭訴水災蝗災嚴重，政府卻冷漠坐視不管

6 「我們一直都有一個錯誤的觀念，而且是絕對錯誤的，那就是我們誤以為人類只要有一個好的制度，就不會有問題。一個國家，只要施行民主制度，國家就有希望，就會強盛。……有時候我們會發現，有太多的問題，並不是單純依靠一個制度或法律途徑就可以解決的，自由、民主和法治並不是萬靈丹，在制度之外，我們太過於忽略執政者和執法者的良心和道德問題。」

根據上文，下列選項何者錯誤？

(A)應該強化並建立考核執法者良心與道德的評鑑制度

(B)一個和諧強盛的國家，不能僅是著眼客觀制度的建立

(C)執政者的良心與道德，乃是實踐優質民主的重要條件

(D)單憑自由、民主與法治，並不能締造出幸福強盛的社會

7 張岱論友人祁止祥曰：「人無癖不可與交，以其無深情也；人無疵不可與交，以其無真氣也。余友祁止祥有書畫癖，有蹴踘癖，有鼓鈸癖，有鬼戲癖，有梨園癖。」

根據上文，作者肯定祁止祥的主要原因是：

(A)多才多藝，相當值得欣賞　　(B)雖不無缺點，但善良誠懇

(C)特重友情，且具浩然正氣　　(D)雖或有小疵，但有真性情

8 「散步是我最喜愛的休閒。每天清晨及夜晚，我會在居住的社區裡遛狗、散步，而許多小規模的創作便在散步中完成。一個假日的清晨，我刻意提醒自己，以一個外來者初次造訪社區的新奇眼光及心情來觀賞，整個社區的一草一木頓時鮮活起來，與平日所見大不相同。我確確實實知道，這就是一個小小的發現與創造。另一個夜晚，我一邊散步，我一邊哼著 Andrea Bocelli 唱的拿坡里民謠 Santa Lucia Luntana，哼著，哼著，突然發覺其中一小節『maquano sponta a luna』Bocelli 的詮釋我不能苟同，我以自己的詮釋再將整首歌哼唱一遍，覺得對自己的詮釋非常滿意，一種創造的欣喜自心底油然而生。那一夜的星空因而特別閃亮。」

下列選項，何者最接近本文主旨？

(A)每天都維持在社區遛狗、散步、創作的習慣

(B)保持新奇的心情，可以重新發現、欣賞社區

(C)創作沒有固定形式，可以由新奇的眼光而來

(D)散步可以活絡思維，產生各種新發現與創造

9 平生最不喜籠中養鳥，我圖娛悅，彼在囚牢，何情何理，而必屈物之性以適吾性乎！至於髮繫蜻蜓，線縛螃蟹，為小兒玩具，不過一時片刻便摺拉而死。夫天地生物，化育劬勞，一蚊一蟲，皆本陰陽五行之氣絪縕而出。上帝亦心心愛念，而萬物之性人為貴，吾輩竟不能體天之心以為心，萬物將何所託命乎？蛇蚖、蜈蚣、豺狼、虎豹，蟲之最毒者也，然天既生之，我何得而殺之？若必欲盡殺，天地又何必生？亦惟驅之使遠，避之使不相害而已。（鄭燮〈濰縣署中與舍弟墨第二書〉）

依據上文，下列選項何者最貼近本文主旨？

(A)追求一時愉悅，終不圓滿　(B)萬物適性發展，各得其所

(C)不可只圖己樂，罔顧他苦　(D)仁民愛物，以期厚生養德

10 「托爾斯泰寫過一個寓言，大意是：一個人得到王的賞賜，告訴他，從黎明開始，到日落前，他騎馬跑過的土地，都屬於他所有。這人就鞭打著快馬，狂奔而去，一點不肯停息。他口渴、饑餓、疲倦，但是，為了掙到更多的土地，他還是強力撐持，直到紅日西沉。他雖然的確跑過了無數的土地，但也終於力竭而死。別人在遙遠的地方找到他孤獨的屍體，將他埋葬了。他所需要的土地，可以容下他的身體的，卻只是小小一塊就足夠了。」

下列選項，何者與上述故事的寓意最接近？

(A)夸父逐日　(B)鼠目寸光　(C)利令智昏　(D)塞翁失馬

測驗式試題標準答案

考試名稱：１００年公務人員特種考試一般警察人員考試、公務人員特種考試警察人員考試及特種考試交通事業鐵路人員考試

類科名稱：各類科

科目名稱：國文（作文、公文與測驗）（試題代號：1301）

題　　數：10題

標準答案：

題號	01	02	03	04	05	06	07	08	09	10										
答案	C	B	A	C	D	C	C	D	C	B										

題號																				
答案																				

題號																				
答案																				

題號																				
答案																				

題號																				
答案																				

備　　註：

測驗式試題標準答案

考試名稱：101年公務人員特種考試警察人員考試、101年公務人員特種考試一般警察人員考試、101年特種考試交通事業鐵路人員考試

類科名稱：行政管理人員、國境警察人員、交通警察人員交通組、外事警察人員(選試日語)、刑事鑑識人員、警察資訊管理人員、水上警察人員、犯罪防治人員預防組、警察法制人員、交通警察人員電訊組、行政警察人員、公共安全人員、消防警察人員、外事警察人員(選試英語)、刑事警察人員、地政、財經政風、建築工程、土木工程、會計、運輸營業、電力工程、電子工程、法律政風、材料管理、資訊處理、人事行政、事務管理

科目名稱：國文（作文、公文與測驗）（試題代號：1301）

題　　數：10題

標準答案：

題號	01	02	03	04	05	06	07	08	09	10										
答案	C	B	C	A	B	B	D	B	A	B										

題號																				
答案																				

題號																				
答案																				

題號																				
答案																				

題號																				
答案																				

備　　註：

測驗式試題標準答案

考試名稱：102年公務人員特種考試警察人員考試、102年公務人員特種考試一般警察人員考試、102年特種考試交通事業鐵路人員考試

類科名稱：外事警察人員(選試日語)、水上警察人員、公共安全人員、警察資訊管理人員、犯罪防治人員預防組、交通警察人員電訊組、刑事鑑識人員、刑事警察人員、國境警察人員、交通警察人員交通組、行政警察人員、消防警察人員、外事警察人員(選試英語)、警察法制人員、行政管理人員、電子工程、建築工程、人事行政、都市計畫技術、運輸營業、土木工程、會計、事務管理、電力工程

科目名稱：國文（試題代號：1301）

題　　數：10題

標準答案：

題號	01	02	03	04	05	06	07	08	09	10										
答案	A	C	B	C	B	D	B	D	D	B										

題號																				
答案																				

題號																				
答案																				

題號																				
答案																				

題號																				
答案																				

備　　註：

測驗式試題標準答案

考試名稱：103年公務人員特種考試警察人員考試、103年公務人員特種考試一般警察人員考試及103年特種考試交通事業鐵路人員考試

類科名稱：公共安全人員、警察法制人員、刑事警察人員、水上警察人員、交通警察人員電訊組、消防警察人員、犯罪防治人員預防組、刑事鑑識人員、外事警察人員(選試英語)、警察資訊管理人員、行政管理人員、國境警察人員、交通警察人員交通組、行政警察人員、運輸營業、建築工程、土木工程、電子工程、都市計畫技術、機械工程、事務管理、會計、財經廉政、資訊處理

科目名稱：國文（作文、公文與測驗）（試題代號：1301）

單選題數：10題　　單選每題配分：2.00分

複選題數：　　複選每題配分：

標準答案：

題號	第1題	第2題	第3題	第4題	第5題	第6題	第7題	第8題	第9題	第10題
答案	D	C	C	A	A	A	B	D	B	B

題號	第11題	第12題	第13題	第14題	第15題	第16題	第17題	第18題	第19題	第20題
答案										

題號	第21題	第22題	第23題	第24題	第25題	第26題	第27題	第28題	第29題	第30題
答案										

題號	第31題	第32題	第33題	第34題	第35題	第36題	第37題	第38題	第39題	第40題
答案										

題號	第41題	第42題	第43題	第44題	第45題	第46題	第47題	第48題	第49題	第50題
答案										

題號	第51題	第52題	第53題	第54題	第55題	第56題	第57題	第58題	第59題	第60題
答案										

題號	第61題	第62題	第63題	第64題	第65題	第66題	第67題	第68題	第69題	第70題
答案										

題號	第71題	第72題	第73題	第74題	第75題	第76題	第77題	第78題	第79題	第80題
答案										

題號	第81題	第82題	第83題	第84題	第85題	第86題	第87題	第88題	第89題	第90題
答案										

題號	第91題	第92題	第93題	第94題	第95題	第96題	第97題	第98題	第99題	第100題
答案										

備　　註：

測驗式試題標準答案

考試名稱：104年公務人員特種考試警察人員考試、104年公務人員特種考試一般警察人員考試、104年特種考試交通事業鐵路人員考試及104年特種考試退除役軍人轉任公務人員考試

類科名稱：交通警察人員交通組、刑事警察人員、警察法制人員、水上警察人員、警察資訊管理人員、犯罪防治人員預防組、外事警察人員(選試英語)、刑事鑑識人員、行政警察人員、行政管理人員、國境警察人員、消防警察人員、公共安全人員、機械工程、土木工程、資訊處理、運輸營業、電子工程、事務管理、電力工程、都市計畫技術、會計、財經廉政、衛生行政、社會行政、一般行政、法律廉政、人事行政

科目名稱：國文（作文、公文與測驗）（試題代號：1301）

單選題數：10題　　單選每題配分：2.00分

複選題數：　　複選每題配分：

標準答案：

題號	第1題	第2題	第3題	第4題	第5題	第6題	第7題	第8題	第9題	第10題
答案	C	D	C	D	C	D	C	C	C	B

題號	第11題	第12題	第13題	第14題	第15題	第16題	第17題	第18題	第19題	第20題
答案										

題號	第21題	第22題	第23題	第24題	第25題	第26題	第27題	第28題	第29題	第30題
答案										

題號	第31題	第32題	第33題	第34題	第35題	第36題	第37題	第38題	第39題	第40題
答案										

題號	第41題	第42題	第43題	第44題	第45題	第46題	第47題	第48題	第49題	第50題
答案										

題號	第51題	第52題	第53題	第54題	第55題	第56題	第57題	第58題	第59題	第60題
答案										

題號	第61題	第62題	第63題	第64題	第65題	第66題	第67題	第68題	第69題	第70題
答案										

題號	第71題	第72題	第73題	第74題	第75題	第76題	第77題	第78題	第79題	第80題
答案										

題號	第81題	第82題	第83題	第84題	第85題	第86題	第87題	第88題	第89題	第90題
答案										

題號	第91題	第92題	第93題	第94題	第95題	第96題	第97題	第98題	第99題	第100題
答案										

備　　註：

測驗式試題標準答案

考試名稱：105年公務人員特種考試警察人員考試、105年公務人員特種考試一般警察人員考試及105年特種考試交通事業鐵路人員考試

類科名稱：行政警察人員、警察資訊管理人員、國境警察人員、交通警察人員交通組、公共安全人員、警察法制人員、行政管理人員、消防警察人員、外事警察人員(選試英語)、刑事警察人員、刑事鑑識人員、犯罪防治人員預防組、水上警察人員、地政、運輸營業、機械工程、電子工程、資訊處理、會計、土木工程、事務管理、材料管理、電力工程、外事警察人員(選試日語)

科目名稱：國文（作文、公文與測驗）（試題代號：1301）

單選題數：10題　　單選每題配分：2.00分

複選題數：　　複選每題配分：

標準答案：

題號	第1題	第2題	第3題	第4題	第5題	第6題	第7題	第8題	第9題	第10題
答案	C	D	D	C	A	C	C	B	C	A

題號	第11題	第12題	第13題	第14題	第15題	第16題	第17題	第18題	第19題	第20題
答案										

題號	第21題	第22題	第23題	第24題	第25題	第26題	第27題	第28題	第29題	第30題
答案										

題號	第31題	第32題	第33題	第34題	第35題	第36題	第37題	第38題	第39題	第40題
答案										

題號	第41題	第42題	第43題	第44題	第45題	第46題	第47題	第48題	第49題	第50題
答案										

題號	第51題	第52題	第53題	第54題	第55題	第56題	第57題	第58題	第59題	第60題
答案										

題號	第61題	第62題	第63題	第64題	第65題	第66題	第67題	第68題	第69題	第70題
答案										

題號	第71題	第72題	第73題	第74題	第75題	第76題	第77題	第78題	第79題	第80題
答案										

題號	第81題	第82題	第83題	第84題	第85題	第86題	第87題	第88題	第89題	第90題
答案										

題號	第91題	第92題	第93題	第94題	第95題	第96題	第97題	第98題	第99題	第100題
答案										

備　　註：

測驗式試題標準答案

考試名稱：１０６年公務人員特種考試警察人員、一般警察人員考試及１０６年特種考試交通事業鐵路人員、退除役軍人轉任公務人員考試

類科名稱：水上警察人員、交通警察人員交通組、警察資訊管理人員、警察法制人員、國境警察人員、外事警察人員（選試英語）、刑事警察人員、消防警察人員、公共安全人員、行政管理人員、行政警察人員、刑事鑑識人員、犯罪防治人員預防組、材料管理、會計、機械工程、電力工程、土木工程、資訊處理、電子工程、一般行政、人事行政、法律廉政、勞工行政、衛生行政、社會行政

科目名稱：國文（作文、公文與測驗）（試題代號：1301）

單選題數：10題　　單選每題配分：2.00分

複選題數：　　複選每題配分：

標準答案：

題號	第1題	第2題	第3題	第4題	第5題	第6題	第7題	第8題	第9題	第10題
答案	A	A	C	C	C	C	D	C	C	B

題號	第11題	第12題	第13題	第14題	第15題	第16題	第17題	第18題	第19題	第20題
答案										

題號	第21題	第22題	第23題	第24題	第25題	第26題	第27題	第28題	第29題	第30題
答案										

題號	第31題	第32題	第33題	第34題	第35題	第36題	第37題	第38題	第39題	第40題
答案										

題號	第41題	第42題	第43題	第44題	第45題	第46題	第47題	第48題	第49題	第50題
答案										

題號	第51題	第52題	第53題	第54題	第55題	第56題	第57題	第58題	第59題	第60題
答案										

題號	第61題	第62題	第63題	第64題	第65題	第66題	第67題	第68題	第69題	第70題
答案										

題號	第71題	第72題	第73題	第74題	第75題	第76題	第77題	第78題	第79題	第80題
答案										

題號	第81題	第82題	第83題	第84題	第85題	第86題	第87題	第88題	第89題	第90題
答案										

題號	第91題	第92題	第93題	第94題	第95題	第96題	第97題	第98題	第99題	第100題
答案										

備　　註：

測驗式試題標準答案

考試名稱：１０７年公務人員特種考試警察人員、一般警察人員考試及１０７年特種考試交通事業鐵路人員考試

類科名稱：交通警察人員電訊組、警察資訊管理人員、警察法制人員、行政管理人員、刑事鑑識人員、行政警察人員、公共安全人員、國境警察人員、交通警察人員交通組、外事警察人員（選試英語）、刑事警察人員、消防警察人員、水上警察人員、犯罪防治人員預防組

科目名稱：國文（作文、公文與測驗）（試題代號：4501）

單選題數：10題　　單選每題配分：2.00分

複選題數：　　複選每題配分：

標準答案：

題號	第1題	第2題	第3題	第4題	第5題	第6題	第7題	第8題	第9題	第10題
答案	C	A	A	C	C	C	D	D	B	A

題號	第11題	第12題	第13題	第14題	第15題	第16題	第17題	第18題	第19題	第20題
答案										

題號	第21題	第22題	第23題	第24題	第25題	第26題	第27題	第28題	第29題	第30題
答案										

題號	第31題	第32題	第33題	第34題	第35題	第36題	第37題	第38題	第39題	第40題
答案										

題號	第41題	第42題	第43題	第44題	第45題	第46題	第47題	第48題	第49題	第50題
答案										

題號	第51題	第52題	第53題	第54題	第55題	第56題	第57題	第58題	第59題	第60題
答案										

題號	第61題	第62題	第63題	第64題	第65題	第66題	第67題	第68題	第69題	第70題
答案										

題號	第71題	第72題	第73題	第74題	第75題	第76題	第77題	第78題	第79題	第80題
答案										

題號	第81題	第82題	第83題	第84題	第85題	第86題	第87題	第88題	第89題	第90題
答案										

題號	第91題	第92題	第93題	第94題	第95題	第96題	第97題	第98題	第99題	第100題
答案										

備　　註：

測驗式試題標準答案

考試名稱：108年公務人員特種考試警察人員、一般警察人員考試及108年特種考試交通事業鐵路人員、退除役軍人轉任公務人員考試

類科名稱：犯罪防治人員預防組、警察法制人員、警察資訊管理人員、外事警察人員（選試英語）、行政管理人員、行政警察人員、水上警察人員、刑事鑑識人員、公共安全人員、消防警察人員、國境警察人員、交通警察人員交通組、刑事警察人員

科目名稱：國文（作文、公文與測驗）（試題代號：4501）

單選題數：10題　　單選每題配分：2.00分

複選題數：　　複選每題配分：

標準答案：

題號	第1題	第2題	第3題	第4題	第5題	第6題	第7題	第8題	第9題	第10題
答案	B	D	B	C	C	C	D	A	C	C

題號	第11題	第12題	第13題	第14題	第15題	第16題	第17題	第18題	第19題	第20題
答案										

題號	第21題	第22題	第23題	第24題	第25題	第26題	第27題	第28題	第29題	第30題
答案										

題號	第31題	第32題	第33題	第34題	第35題	第36題	第37題	第38題	第39題	第40題
答案										

題號	第41題	第42題	第43題	第44題	第45題	第46題	第47題	第48題	第49題	第50題
答案										

題號	第51題	第52題	第53題	第54題	第55題	第56題	第57題	第58題	第59題	第60題
答案										

題號	第61題	第62題	第63題	第64題	第65題	第66題	第67題	第68題	第69題	第70題
答案										

題號	第71題	第72題	第73題	第74題	第75題	第76題	第77題	第78題	第79題	第80題
答案										

題號	第81題	第82題	第83題	第84題	第85題	第86題	第87題	第88題	第89題	第90題
答案										

題號	第91題	第92題	第93題	第94題	第95題	第96題	第97題	第98題	第99題	第100題
答案										

備　　註：

測驗式試題標準答案

考試名稱：109年公務人員特種考試警察人員、一般警察人員考試及109年特種考試交通事業鐵路人員考試

類科名稱：刑事鑑識人員、交通警察人員交通組、外事警察人員（選試英語）、水上警察人員、警察資訊管理人員、行政警察人員、行政管理人員、公共安全人員、犯罪防治人員預防組、交通警察人員電訊組、消防警察人員、警察法制人員、刑事警察人員、國境警察人員

科目名稱：國文（作文、公文與測驗）（試題代號：4501）

單選題數：10題　　單選每題配分：2.00分

複選題數：　　複選每題配分：

標準答案：

題號	第1題	第2題	第3題	第4題	第5題	第6題	第7題	第8題	第9題	第10題
答案	D	C	D	A	A	A	D	D	C	C

題號	第11題	第12題	第13題	第14題	第15題	第16題	第17題	第18題	第19題	第20題
答案										

題號	第21題	第22題	第23題	第24題	第25題	第26題	第27題	第28題	第29題	第30題
答案										

題號	第31題	第32題	第33題	第34題	第35題	第36題	第37題	第38題	第39題	第40題
答案										

題號	第41題	第42題	第43題	第44題	第45題	第46題	第47題	第48題	第49題	第50題
答案										

題號	第51題	第52題	第53題	第54題	第55題	第56題	第57題	第58題	第59題	第60題
答案										

題號	第61題	第62題	第63題	第64題	第65題	第66題	第67題	第68題	第69題	第70題
答案										

題號	第71題	第72題	第73題	第74題	第75題	第76題	第77題	第78題	第79題	第80題
答案										

題號	第81題	第82題	第83題	第84題	第85題	第86題	第87題	第88題	第89題	第90題
答案										

題號	第91題	第92題	第93題	第94題	第95題	第96題	第97題	第98題	第99題	第100題
答案										

備　　註：

代號：50120-50520
50720-51120
51320-51420
頁次：4－1

100年公務人員特種考試一般警察人員考試、100年公務人員特種考試警察人員考試及100年特種考試交通事業鐵路人員考試試題

等　　別：三等警察人員考試
類　　科：行政警察人員、外事警察人員（選試英語）、刑事警察人員、公共安全人員、犯罪防治人員預防組、交通警察人員交通組、交通警察人員電訊組、警察資訊管理人員、刑事鑑識人員、國境警察人員、警察法制人員、行政管理人員
科　　目：中華民國憲法與警察專業英文
考試時間：2小時　　座號：_____

※注意： 禁止使用電子計算器。

甲、申論題部分：（25分）

㈠不必抄題，作答時請將試題題號及答案依照順序寫在申論試卷上，於本試題上作答者，不予計分。
㈡請以藍、黑色鋼筆或原子筆在申論試卷上作答。

一、中譯英：請將以下兩段中文翻譯成正確、通順、達意的英文句子。（每小題5分，共10分）

㈠沿著這條路走，在第一個路口右轉。你就會在左手邊看到臺灣警察專科學校。
㈡如果你遺失了護照，請立即報失，並與你的大使館或駐臺機構聯絡，申請新護照。

二、英文作文：請依提示寫一篇英文作文。文長至少120個單詞。（15分）

提示：寫一篇作文描述你所屬專業領域的主要工作內容，並說明擔任該工作應具備的知識及能力。

乙、測驗題部分：（75分）　　**代號：2501**

㈠本測驗試題為單一選擇題，請選出一個正確或最適當的答案，複選作答者，該題不予計分。
㈡共60題，每題1.25分，須用2B鉛筆在試卡上依題號清楚劃記，於本試題或申論試卷上作答者，不予計分。

1 下列何者不是憲法第80條所稱之法官？
(A)公務員懲戒委員會委員　(B)公務人員保障暨培訓委員會委員
(C)律師懲戒委員會委員　(D)司法院大法官

2 依憲法本文之規定，下列何者為我國最高司法機關？
(A)最高法院　(B)司法院　(C)法務部　(D)行政院

3 依憲法增修條文之規定，總統、副總統彈劾之審理，是由下列何者負責？
(A)最高法院　(B)監察院　(C)憲法法庭　(D)公務員懲戒委員會

4 自民國92年起，司法院大法官可否適用憲法第81條及有關法官終身職待遇之規定？
(A)全部司法院大法官均得適用　(B)全部司法院大法官均不得適用
(C)僅法官轉任司法院大法官者始得適用　(D)僅非法官轉任司法院大法官者始得適用

5 下列各項職務中，何者須經立法院同意後，始得任命？
(A)行政院主計長　(B)法務部部長
(C)行政院勞工委員會主任委員　(D)審計長

6 依憲法增修條文，立法院針對下列何種人事案有同意權？
(A)行政院院長　(B)司法院大法官
(C)內政部部長　(D)司法院公務員懲戒委員會委員

7 有關憲法第63條立法院對於預算之議決權的敘述，下列何者錯誤？
(A)預算案只許立法院以外之關係院提出，立法院及立法委員則僅有審議之權限
(B)預算案每一年度實施一次即失其效力，故在學理上又稱為措施性法律
(C)立法院就預算案之審議不得對各機關所編列預算之數額，在款項目節間移動增減
(D)預算案之審議關係政府整年度之收支，故審議時有法定之時間之限制

8 依現行規定，立法委員的婦女保障名額如何選出？
(A)由直轄市、縣市的當選名額中選出
(B)由原住民的當選名額中選出
(C)由全國不分區及僑居國外國民的當選名額中選出
(D)未予以規範

9 立法院行使罷免總統之職權，其程序性之規定係規範於下列何種法律？
(A)立法院職權行使法　(B)立法委員行為法　(C)立法院組織法　(D)總統副總統選舉罷免法

10 當總統犯內亂罪時，其他國家機關對總統得採取的行動中，不包括：
(A)罷免總統　(B)彈劾總統
(C)對總統為刑事上之訴究　(D)對總統為民事上之訴究

11 有關總統發布緊急命令之條件，下列敘述何者錯誤？
(A)須爲避免國家或人民遭遇緊急危難或應付財政經濟上重大變故
(B)須依緊急命令法爲之
(C)須經行政院會議之決議
(D)須於發布命令後十日內提交立法院追認

12 依憲法增修條文規定，總統對下列何人的任命，不須經立法院同意？
(A)司法院大法官 (B)考試委員 (C)監察委員 (D)行政院院長

13 有關總統、副總統彈劾案之敘述，下列何者正確？
(A)總統、副總統彈劾案由監察院提出
(B)總統、副總統彈劾案由司法院大法官審理
(C)經全體立法委員三分之二以上同意時，被彈劾人應即解職
(D)經中華民國自由地區選舉人總額過半數投票同意時，被彈劾人應即解職

14 依憲法本文之規定，總統行使下列何項職權，須經行政院會議之決議？
(A)提名司法院院長 (B)任命法務部部長 (C)任命國家安全局局長 (D)宣戰媾和

15 依憲法增修條文之規定，總統爲國情報告時，應向下列何者爲之？
(A)監察院 (B)立法院 (C)國家統一委員會 (D)國家安全會議

16 依地方制度法第 25 條規定，自治法規經地方立法機關通過，並由各該行政機關公布者，稱爲何者？
(A)自治規則 (B)自治條例 (C)自治通則 (D)地方通則

17 依地方制度法之規定，下列何者非地方自治團體？
(A)省 (B)直轄市 (C)縣（市） (D)鄉（鎮、市）

18 下列何種地方公職人員，非由選舉產生？
(A)直轄市市長 (B)縣（市）長 (C)村（里）長 (D)區長

19 下列關於間接民主之敘述，何者錯誤？
(A)又稱爲代議民主 (B)國家權力之行使非由人民自己爲之
(C)國家權力之正當性最後仍須回溯自人民意志 (D)爲我國憲法及增修條文所採取之唯一民主體制

20 憲法第 1 條明定中華民國爲民主共和國，下列何項原則並非由「民主共和國」所演繹出的原則？
(A)不告不理原則 (B)權立分立原則 (C)法治國家原則 (D)國家責任原則

21 有關民主共和國之國家權力運作原則，下列何者不屬之？
(A)權力分立原則 (B)法治國家原則 (C)君主立憲原則 (D)憲法優越原則

22 我國憲法增修條文第 9 條關於省的規定，下列何者錯誤？
(A)省設省政府，置主席一人，另置委員九人 (B)省設省諮議會，置省諮議會議員若干人
(C)省承行政院之命，監督縣自治事項 (D)省政府主席，由行政院院長提請總統任命

23 司法院釋字第 328 號針對我國領土作出解釋，認爲固有疆域如何界定純屬何種重大問題？
(A)社會問題 (B)經濟問題 (C)文化問題 (D)政治問題

24 通訊監察書由檢察官與司法警察機關負責聲請與核發，而非由法官核發，與何種基本權利之保障意旨不符？
(A)意見表達自由 (B)不表意自由 (C)新聞媒體自由 (D)秘密通訊自由

25 中央警察大學入學考試招生簡章以有無色盲決定能否取得入學資格之規定，涉及下列何者？
(A)財產權 (B)平等原則 (C)受國民教育之權 (D)信賴保護原則

26 行政機關不得以命令干預大學教學之內容及課程之訂定，與下列何者有關？
(A)大學自治 (B)契約自由 (C)人格發展自由 (D)機關自我拘束原則

27 憲法第 24 條未提及公務員之何種責任？
(A)政治責任 (B)民事責任 (C)刑事責任 (D)懲戒責任

28 憲法規定，人民有應考試、服公職之權。此種權利在理論上屬於：
(A)自由權 (B)受益權 (C)參政權 (D)平等權

29 依司法院釋字第 487 號解釋，下列何者係憲法第 24 條國家賠償責任之特別立法？
(A)冤獄賠償法 (B)犯罪被害人保護法
(C)強制汽車責任保險法 (D)二二八事件處理及賠償條例

30 依司法院大法官之解釋，下列何者與婚姻自由之憲法上保障依據相同？
(A)人格權 (B)平等權 (C)宗教自由 (D)藝術自由

31 下列何者爲人民基本權之核心保障？
(A)公共利益 (B)人性尊嚴 (C)自由平等 (D)民主共和

32 私法人不可能享有之人權是：
(A)民意代表選舉權 (B)財產權 (C)表現自由權 (D)賠償請求權

33 刑罰之制定應符合比例原則，請依司法院大法官對此之解釋來判斷下列敘述何者錯誤？
(A)國家得將特定事項以特別刑法規定特別之罪刑
(B)國家刑罰權之規定，其內容須符合目的正當性、手段必要性、限制妥當性
(C)刑罰中誣告罪之反坐規定，立法雖嚴，但仍屬必要，並無違憲
(D)刑罰之規定，如僅強調同害之原始報應，即有違比例原則

34 下列何者並非憲法保障財產權之理念？
(A)財產權保障之意義在於維持人性尊嚴生活上必須的財產之保障
(B)因支配他人勞動力所取得的資本型財產，亦應予保障
(C)對於個人財產權的保障是一種絕對保障
(D)人民財產權被侵害，得依法請求賠償

35 關於公務員之懲戒與憲法人權保障，司法院大法官解釋認為：
(A)公務員之懲戒，與人權無關
(B)公務員懲戒標準，得由行政機關訂定
(C)懲戒處分與懲處處分在構成要件與效力上並無不同
(D)免職處分之訴訟確定前，得先令停職，但於訴訟確定後方得執行

36 下列何者非憲法所定限制基本權之要件？
(A)增進國家機關權威 (B)避免國家社會及個人之緊急危難
(C)維持社會秩序或增進公共利益 (D)防止妨礙他人自由

37 下列何項屬於憲法未明文規定之自由權利？
(A)財產權 (B)集會自由 (C)隱私權 (D)工作權

38 關於憲法第 23 條之規定，下列敘述何者正確？
(A)揭示基本權利以保障為原則，限制為例外
(B)憲法第 23 條只有規定了比例原則
(C)只要有公共利益事由的存在，行政機關即可直接限制人民基本權利
(D)自治條例非憲法第 23 條所規定之「法律」，故自治條例不得規定行政罰之條款

39 對於人民違反行政法上義務之行為處以裁罰性之行政處分，其處罰之構成要件及法律效果，應由法律定之，以命令為之者，應有法律明確授權，始符合下列何種原則？
(A)法定法官原則 (B)法律優位原則 (C)法律不溯既往原則 (D)法律保留原則

40 妨害兵役治罪條例規定後備軍人居住處所遷移，無故不依規定申報者，即處以刑事罰。依司法院大法官解釋，下列敘述何者正確？
(A)該規定限制人民之居住遷徙自由 (B)該規定與人民服兵役之義務有關
(C)該規定有違憲法所定之比例原則 (D)該規定有違憲法所定之平等原則

41 I have to issue a traffic violation citation to you because you drive at _____ speed.
(A)excessive (B)excellent (C)normal (D)wonderful

42 A team of FBI agents, the same ones who specialize in helping local police _____ serial killers, are using their expertise in behavioral profiling to target white-collar criminals.
(A)track down (B)run across (C)see through (D)turn loose

43 In court cases, forensic scientists, also referred to as expert _____, often present and explain the evidence discovered, which plays a crucial role in a conviction or dismissal.
(A)defendants (B)witnesses (C)chemists (D)toxicologists

44 Besides its ability to settle paternity issues, DNA _____ technology can also be used to help solve criminal cases.
(A)fingerprinting (B)jurisdiction (C)morphology (D)retrieval

45 A controversial Arizona sheriff known for taking a hard line against illegal immigrants has been _____ some of his powers in what he described as a political move by the Obama administration.
(A)stripped off (B)struck off (C)stretched out (D)swept away

46 To use an automated teller machine (ATM), you need to insert your bank card and then enter a set of _____ number.
(A)phone (B)seat (C)even (D)PIN

47 The police arrested a _____ driver who escaped from the car accident.
(A)come-and-go (B)give-and-take (C)hit-and-run (D)drive-and-escape

48 When coming home late at night, Jean was _____ by someone who rode a scooter and had a little bit of injury caused by this incident.
(A)attracted (B)interviewed (C)mugged (D)persuaded

49 _____! This is police! Drop your weapon and you are under arrest!
(A)Jump (B)Freeze (C)Move (D)Check

50 The suspect was _____ by the police about the whereabouts of his wife because he was involved in a domestic violence case.
(A)complained (B)convinced (C)irritated (D)interrogated

51 Problem-oriented policing is the latest in the line of intellectual efforts to try to bring order to what is, by its very nature, a(n) _____ aspect of human life.
(A)romantic (B)chaotic (C)idealistic (D)economic

52 Surveys show that the police do not always understand young people's needs; therefore, well intentioned _____ can sometimes have negative consequences.
(A)prevention (B)prosecution (C)intervention (D)victimization

Recently, the Kaohsiung police department and the Bureau of Investigation cracked the biggest data-theft case ever to have hit Taiwan, involving the leaking of personal information on more than 10 million individuals. This __53__ has not only seriously affected public and financial order, but has also shown that Taiwan's data security system needs a thorough overhaul.

The Kaohsiung police discovered that personal data on more than 10 million individuals had been sold by Y. L. International Marketing Corporation to various __54__ syndicates. The suspects confessed that more than ten criminal gangs had bought the data to send out fraudulent letters and text messages telling people that they had won prizes. Following a six-month investigation, the Kaohsiung field office of the Bureau of Investigation __55__ a large-scale search of dozens of offices of a major telecommunication company and credit information agencies throughout Taiwan. The southern field office of the Criminal Investigation Bureau and mobile inspection units of the South Coast Guard Bureau __56__ large amounts of client data and telephone monitoring tapes. They also summoned more than 30 people for questioning.

53 (A)scandal (B)investigation (C)setback (D)investment
54 (A)marine (B)fraud (C)banking (D)underwriting
55 (A)consisted (B)condensed (C)condemned (D)conducted
56 (A)seized (B)decided (C)contracted (D)featured

The devolution of immigration policing authority from the federal to local governments represents a sharp break with a long-established tradition of federal control over all aspects of immigration enforcement. In the past, state and local police forces played only a supportive role in immigration affairs, sometimes sharing information about those **they** had detained as criminal suspects or assisting in enforcement actions. The federal government could not require local governments to do immigration policing. Police powers were constitutionally reserved for the states and their jurisdictional subunits, an arrangement that provided localities with significant flexibility and autonomy. However, with the Antiterrorism and Effective Death Penalty Act (AEDPA) and the Illegal Immigration Reform and Immigrant Responsibility Act (IIRIRA), the federal government has created an opening for localities to ask their police officers to be trained by and to join the federal government in enforcing immigration laws within the interior of the United States. Thus, beginning in 2002, informal working relationships between local police and federal immigration agents have developed. For example, some local police departments are now seeking formal training from federal immigration authorities. Federal agents are also embedded in some police departments to assist in enforcement of drug and human smuggling laws. A number of state prisons and local jails send the names of criminal suspects to federal authorities to be checked for immigration violations. And an increasing number of police departments are electing to do their own immigration status checks. Such an increased involvement of state and local police departments in immigrant affairs has given rise to what some observers are calling "immigration federalism."

57 What is the passage mainly about?
(A)The importance of cooperation between federal and local governments in immigration affairs.
(B)The enhanced role of local governments in immigration policing.
(C)The impact of new immigration policies on foreign affairs.
(D)The decline of the U.S. federal government.

58 Which of the following statements **is true** according to the passage?
(A)The IIRIRA prohibits local authorities from checking the status of immigrants.
(B)Sharing immigrant information between federal and local authorities had been a long-established tradition before 2002.
(C)Before the AEDPA and IIRIRA, local governments enjoyed more freedom from federal control and influence.
(D)Before 2002, state police departments were required to cooperate with federal authorities in investigating immigration cases.

59 What does the underlined pronoun "they" refer to?
(A)Suspects detained by the state and local police forces. (B)Undocumented immigrants.
(C)The federal law enforcement agents. (D)The state and local police forces.

60 What may the term "immigration federalism" (last line) most likely mean?
(A)Sharing of powers on immigration between the federal and state governments.
(B)All the immigration agents in the U.S.
(C)Immigrants coming from all parts of the world.
(D)The sole legitimate federal authority in immigration policing.

代號：50120-50620
50820-51220
51420-51520
頁次：4－1

101年公務人員特種考試警察人員考試、101年公務人員特種考試一般警察人員考試及101年特種考試交通事業鐵路人員考試試題

等　　別：三等警察人員考試
類　　科：行政警察人員、外事警察人員（選試英語）、外事警察人員（選試日語）、刑事警察人員、公共安全人員、犯罪防治人員預防組、交通警察人員交通組、交通警察人員電訊組、警察資訊管理人員、刑事鑑識人員、國境警察人員、警察法制人員、行政管理人員
科　　目：中華民國憲法與警察專業英文
考試時間：2小時　　座號：_____

※注意：禁止使用電子計算器。

甲、申論題部分：（25分）

㈠不必抄題，作答時請將試題題號及答案依照順序寫在申論試卷上，於本試題上作答者，不予計分。
㈡請以藍、黑色鋼筆或原子筆在申論試卷上作答。

一、中譯英：請將以下兩段中文翻譯成正確、通順、達意的英文句子。
㈠為了安全起見，騎車請注意車速及交通規則。（5分）
㈡經多日的跟蹤，警方終於在汽車旅館尋獲大量毒品。（5分）

二、英文作文：（15分）
提示：請寫一篇文長約200字的短文說明警察應如何建立親和的形象。

乙、測驗題部分：（75分）　　**代號：2501**

㈠本測驗試題為單一選擇題，請選出一個正確或最適當的答案，複選作答者，該題不予計分。
㈡共60題，每題1.25分，須用2B鉛筆在試卡上依題號清楚劃記，於本試題或申論試卷上作答者，不予計分。

1 依憲法增修條文規定，我國現今有關領土變更之程序為何？
(A)由立法院提出，國民大會複決之　(B)由立法院提出，自由地區選舉人複決之
(C)由國民大會提出，立法院複決之　(D)直接由全體公民投票

2 依憲法規定，具有中華民國國籍者為中華民國國民，而針對具有雙重國籍身分之國民，下列敘述何者是正確的？
(A)具有雙重國籍者不能擔任立法委員　(B)我國不承認雙重國籍
(C)具有雙重國籍者絕對不能擔任任何職務的公務員　(D)對於具有雙重國籍者，政府可以限制其言論自由

3 下列何者非直轄市議會之職權？
(A)接受人民請願　(B)審議直轄市決算之審核報告
(C)議決直轄市財產之處分　(D)議決一級首長之人事案

4 依地方制度法第14條規定，下列何者不是地方自治團體之公法人？
(A)省政府　(B)直轄市　(C)縣（市）　(D)鄉（鎮、市）

5 依地方制度法第77條規定，中央與直轄市、縣（市）間，遇有權限爭議時，依據下列何者處理之？
(A)由立法院院會議決之　(B)由司法院解釋之　(C)由行政院決定之　(D)由總統調處之

6 依憲法增修條文規定，保障政治參與權之對象，不包括下列何者？
(A)原住民　(B)僑居國外之國民　(C)澎湖、金馬地區之人民　(D)身心障礙者

7 依司法院釋字第436號解釋，下列有關軍事審判之敘述，何者錯誤？
(A)軍人亦受憲法第8條正當程序之保障
(B)軍事審判機關對於軍人之犯罪有專屬之審判權
(C)經終審軍事審判機關宣告有期徒刑以上之案件，應許被告直接向普通法院以判決違背法令為理由請求救濟
(D)軍事審判之建制，憲法未設明文規定，得以法律定之

8 憲法保障人民「服公職之權」，依公職人員選舉罷免法之規定，至少須年滿幾歲方符合縣長與省轄市長之被選舉人資格？
(A) 20歲　(B) 23歲　(C) 30歲　(D) 25歲

9 警察機關於各公共場所裝設監視錄影器對路過行人車輛進行蒐錄，最主要涉及人民何種基本權利？
(A)隱私權　(B)身體不受侵犯權　(C)名譽權　(D)遷徙自由

10 依憲法增修條文規定，憲法修正案應公告多久後，再經中華民國自由地區選舉人投票複決？
(A)一個月　(B)二個月　(C)三個月　(D)半年

11 下列何者不屬於憲法第18條應考試權之保障範圍？
(A)大學入學考試　(B)公務人員高等考試　(C)公務人員升官等考試　(D)專門職業及技術人員考試

12 下列何者修憲時得予修改？
(A)民主共和國原則 (B)國民主權原則 (C)權力分立原則 (D)總統任期制度

13 關於民選公職人員之罷免，下列敘述何者正確？
(A)就職未滿一年者，不得罷免 (B)不分區立法委員得隨時罷免
(C)罷免案得一案提議罷免多人 (D)公務人員得爲罷免案提議人

14 某甲現年 28 歲，則其依據公職人員選舉罷免法之規定，將因年齡限制，而未能登記爲下列那一種公職人員之候選人？
(A)里長 (B)區域立法委員
(C)縣長 (D)全國不分區及僑居國外國民立法委員

15 依憲法增修條文規定，我國已經不再進行以下何者之選舉？
(A)國民大會代表 (B)直轄市長 (C)縣市長 (D)鄉鎮市長

16 總統缺位時，應如何處理？
(A)由行政院院長繼任，任期四年 (B)由副總統繼任，任期四年
(C)由行政院院長繼任，至總統任期屆滿爲止 (D)由副總統繼任，至總統任期屆滿爲止

17 有關總統、副總統彈劾案、罷免案之敘述，下列何者錯誤？
(A)彈劾案須經全體立法委員二分之一以上之提議，全體立法委員三分之二以上之決議
(B)罷免案須經全體立法委員五分之一以上之提議，全體立法委員三分之二以上之同意
(C)彈劾案提出後，由司法院大法官組成憲法法庭審理
(D)罷免案提出後由中華民國自由地區選舉人投票

18 基於下列何者，羈押被告憲法上權利之保障與一般人民所得享有者，原則上並無不同？
(A)無罪推定原則 (B)秘密通訊自由 (C)集會自由 (D)居住遷徙自由

19 有關在國外持有效中華民國護照者，行使總統、副總統選舉權之敘述，下列何者正確？
(A)具有外國國籍者，不得爲選舉人 (B)得以通信方式投票，而無須返國投票
(C)應在中央政府所在地投票所投票 (D)須向戶政機關辦理選舉人登記後，始得投票

20 法院接受提審之聲請書狀，依法律之規定，認爲無理由者，至遲應於幾小時內以裁定駁回之？
(A) 24 小時 (B) 36 小時 (C) 48 小時 (D) 72 小時

21 依憲法規定，有關國防部部長產生方式，下列敘述何者正確？
(A)由總統直接任命之 (B)由行政院院長提請總統任命之
(C)由行政院院長提名，經立法院同意後任命之 (D)由總統提名，經立法院同意任命之

22 下列何者不符申請登記爲總統副總統候選人之資格？
(A)在中華民國自由地區繼續居住 4 個月 (B)曾設籍 15 年以上
(C)需有選舉人資格 (D)年滿 40 歲

23 依憲法增修條文第 3 條規定，行政院對於立法院之法律案或預算案，如認爲有窒礙難行時，得循何種途徑解決？
(A)請總統進行兩院爭議之調解
(B)得經總統之核可，於該決議案送達行政院 10 日內，移請立法院覆議
(C)逕移司法院解釋之
(D)行政院應即接受立法院之決議並執行之

24 憲法保障之集會遊行自由，下列敘述何者錯誤？
(A)室內之集會原則上應先申請許可 (B)集會遊行應以和平方法爲之
(C)集會遊行可主張「共產主義」與「分裂國土」 (D)法律得規定特定區域禁止集會遊行

25 有關警察實施臨檢之規定，依司法院釋字第 535 號解釋，下列敘述何者錯誤？
(A)警察執行場所之臨檢勤務，應限於已發生危害或依客觀、合理判斷易生危害之處所、交通工具或公共場所
(B)爲了預防將來可能發生危害之公共場所，警察得逕予檢查、盤查
(C)對人實施之臨檢，須以有相當理由足認其行爲已構成或即將發生危害者爲限
(D)臨檢原則上應於現場實施

26 依司法院釋字第 636 號解釋，檢肅流氓條例曾規定「法院審理之結果，認應交付感訓者，應爲交付感訓處分之裁定，但毋庸諭知其期間」，係屬違憲侵害人民何項權利？
(A)宗教自由 (B)人身自由 (C)言論自由 (D)集會自由

27 有關立法院常會會期之敘述，下列何者正確？
(A)每年 2 次，自行集會，必要時得延長之 (B)每年 2 次，由總統咨請集會，必要時得延長之
(C)每年 3 次，自行集會，不得延長 (D)每年 3 次，由總統咨請集會，必要時得延長之

28 立法委員被視爲我國國會議員，惟與英國內閣制國家之國會議員相較，下列敘述何者錯誤？
(A)均須定期改選 (B)均擁有倒閣權 (C)均不可兼任官吏 (D)均由人民直接選出

29 關於立法委員不受逮捕特權之敘述，下列何者錯誤？
(A)立法委員在會期中享有不受逮捕特權
(B)憲法保障立法委員不受逮捕特權乃是爲防止司法機關及行政機關濫用逮捕權妨礙國會議員執行職務
(C)立法委員在會期內如經立法院之許可仍可逮捕
(D)立法委員在會期中如係現行犯仍不可逕予逮捕

30 公務員之懲戒，屬於下列何者之職權？
(A)考試院公務人員保障暨培訓委員會 (B)行政院
(C)監察院 (D)司法院

31 依憲法規定，下列敘述何者正確？
(A)法官爲任期制 (B)法官受懲戒處分，依法不得免職
(C)法官受禁治產之宣告，依法得予免職 (D)司法院基於業務需要，無法律之規定，即可將法官轉任

32 依憲法增修條文第 4 條規定，由政黨依得票比率選出之全國不分區立法委員，各政黨當選名單中婦女比例不得低於：
(A)二分之一 (B)三分之一 (C)四分之一 (D)五分之一

33 依憲法增修條文規定，下列何者是由司法院大法官組成憲法法庭審理之？
(A)公務員違法失職案件 (B)總統、副總統罷免案件
(C)政黨違憲之解散案件 (D)立法委員違反議事紀律案件

34 考試委員應如何產生？
(A)由總統提名，經立法院同意任命之 (B)由行政院院長提名，經立法院同意任命之
(C)由考試院院長提名，經公民投票同意任命之 (D)由總統提名，經公民投票同意任命之

35 依憲法增修條文規定，行政院院長如何產生？
(A)由總統提名，經立法院同意任命之 (B)由總統提名，經監察院同意任命之
(C)由總統任命之 (D)由各部會首長及不管部會政務委員互選之

36 有關監察院之敘述，下列何者錯誤？
(A)監察院就所掌事項，不得向立法院提出法律案 (B)監察院之組織，以法律定之
(C)監察委員須超出黨派以外，依據法律獨立行使職權 (D)監察委員不得兼任其他公職或執行業務

37 依司法院釋字第 654 號解釋，若法律規定：「律師接見受羈押之被告時，應予以監聽、錄影。」請問此條規定違反被告下列何項憲法基本權利之保障？
(A)言論自由 (B)訴訟權 (C)人身自由 (D)思想自由

38 下列何者並無至立法院院會備詢之義務？
(A)考選部部長 (B)法務部部長
(C)僑務委員會委員長 (D)國家通訊傳播委員會主任委員

39 人民之罷免權在性質上係屬於下列何種權利之內容？
(A)自由權 (B)受益權 (C)參政權 (D)言論權

40 依司法院釋字第 617 號解釋，性言論之表現與性資訊之流通，是否受憲法上對言論自由之保障？
(A)不論是否以營利爲目的，皆受保障 (B)非以營利爲目的者爲限，始受保障
(C)屬低價值言論，故不予以保障 (D)屬猥褻性言論，故不予以保障

41 Mary told the police that her purse was snatched on the street after she was struck on the head. Mary was a victim of _____.
(A) domestic violence (B) sexual assault (C) mugging (D) pickpocket

42 Simply defined, _____ is information that has been analyzed and refined so that it is useful to policymakers in making decisions—specifically, decisions about potential threats to our national security.
(A) intelligence (B) instrument (C) implementation (D) improvement

43 The Office of _____ at the National Police Agency, led by a head prosecutor, is in charge of the investigation of corruption accusation against police officers.
(A) Inspectors (B) Internal Affairs (C) Investigators (D) Personnel

44 DNA _____ or typing is sometimes called DNA fingerprinting because it allows police to identify an individual in the same way as fingerprints do.
(A) sampling (B) shifting (C) profiling (D) proliferating

45 Local police departments report using computers for a variety of _____ functions, including records management, crime investigation, information sharing, and dispatch.
(A) law enforcement (B) finger printing (C) money laundry (D) cyber bullying

46 The police advise the motorcyclist to have an external lock and have the engine numbers _____ on the motorcycle for greater protection.
(A) engulfed (B) engrossed (C) enhanced (D) engraved

47 Even though Li Fei was caught red-handed at the scene of murder, he remains _____ until proven guilty.
(A) suspicious (B) innocent (C) incurable (D) furious

48 Detective Wang: How much _____ do the kidnappers want?
Detective Lee: They want two million by tomorrow or they will kill the hostage.
(A) ranger (B) rankle (C) random (D) ransom

49 When responding to a domestic violence case, the police can escort the victim to a _____ to ensure the victim's safety.
(A) safe haven (B) safety net (C) sagacity (D) shelter

50 Barack Obama is the 44th president of the United States. He is the first African-American to hold the office, while his predecessors are all _____ Americans.
(A) native (B) Republican (C) Caucasian (D) Democratic

51 As a foreigner working in Taiwan, I need to apply for an ARC in order to stay here legally. The ARC is:
(A) Authorized Resident Certificate (B) Alien Resident Certificate
(C) Automated Resident Certificate (D) Amateur Resident Certificate

52 To preserve physiological fluids evidence, _____ hard objects such as guns, rocks, metals, etc. should not be frozen or refrigerated as subsequent condensation may dilute or otherwise impact the fluids evidence on them.
(A) smoldered (B) forensic (C) traumatic (D) stained

53 According to the police and procedure manual, in cases where a person is arrested or _____ for assaulting an on-duty or off-duty officer, a sworn supervisor of the rank of lieutenant or above shall be notified.
(A) prohibited (B) obtained (C) detained (D) released

54 In all field situations where more than two officers are present, the senior officer of the first unit at the scene shall be in charge until officially _____.
(A) promoted (B) relieved (C) retired (D) dismayed

55 Violent crime such as rape is very sensitive by nature and is thus often not reported to authorities for fear of secondary _____.
(A) prosecution (B) forgery (C) parole (D) victimization

56 According to the statistics released by the crime prevention unit, vehicles thought to be stolen are often, in fact, towed due to parking _____ or repossessed due to lack of payment.
(A) violations (B) meters (C) lots (D) services

請回答第 57 題至第 60 題：

From the mid-1990s, “intelligence” has increasingly displaced “community” in policing discourses. In the United Kingdom, this has been the case since 1993 when the Audit Commission proposed a new policing model centered on police-informant relationships. Since then, Chief Police Officers have adopted the language of "intelligence-led policing" to describe police services. In essence, intelligence-led policing involves linking together information from a wide range of sources--from open source and publicly available information to that obtained covertly in order to build up a composite picture. **This** will highlight links between people, objects, locations and events that are essential in supporting the policing purposes described. Identifying these links enables decisions to be made about priorities and resources needed to manage risk.

There was, however, a problem during the latter part of the 1990s when the relationship between intelligence-led and community policing remained unclear. The Home Office and Chief Police Officers touted both simultaneously. As local police units were increasingly empowered to address local problems, Chief Police Officers were also touting an intelligence-led approach that required police to develop and tap into local informant sources. These strategies appeared disparate and even contradictory. The intelligence-led approach seemed appropriate for addressing major cases involving drug trafficking or terrorism whereas many considered community policing to be appropriate for addressing local issues. As a result, constables have generally sustained a reactive style inconsistent with either model.

It was not until the turn of the millennium that the National Criminal Intelligence Service (NCIS) proposed the National Intelligence Model (NIM)--a single intelligence-led approach at “nearly” all levels of policing. While there has been some recent discussion of reintegrating community policing and the NIM through neighborhood safety initiatives and the hiring of reassurance police officers in the past half-decade, community policing has taken a secondary role to intelligence-led approaches.

57 What is the main idea of the passage above?
(A) The United Kingdom attempts to introduce the intelligence-led policing approach to the world.
(B) Linking together information from a wide range of sources is the key to successful policing.
(C) It is important to strike a balance between the intelligence-led policing model and the community policing model.
(D) Intelligence-led policing has gradually become the dominant approach to policing in the United Kingdom.

58 What does the pronoun “This” with underline refer to?
(A) The Chief Police Office (B) The Audit Commission
(C) The adoption of intelligence-led policing approach (D) The open source and publicly available information

59 When was the concept of intelligence-led policing introduced to the police in the United Kingdom?
(A) Around the year 2000. (B) In the latter part of 1990s.
(C) In 1993. (D) In 2010.

60 Which of the following is the most likely reason for the constables to assume a reactive policing style?
(A) The authorities gave them confusing policies.
(B) They did not think the intelligence-led approach would work.
(C) They were already fully occupied with their policing responsibilities.
(D) There were too many levels in the chain of command.

102 年公務人員特種考試警察人員考試、102 年公務人員特種考試一般警察人員考試及102 年特種考試交通事業鐵路人員考試試題

代號：50120-50620
50820-51220
51420-51520
頁次：8－1

等　　別：三等警察人員考試
類　　科：行政警察人員、外事警察人員（選試英語）、外事警察人員（選試日語）、刑事警察人員、公共安全人員、犯罪防治人員預防組、交通警察人員交通組、交通警察人員電訊組、警察資訊管理人員、刑事鑑識人員、國境警察人員、警察法制人員、行政管理人員
科　　目：中華民國憲法與警察專業英文
考試時間：2 小時　　座號：_____

※注意：禁止使用電子計算器。

甲、申論題部分：（25 分）

㈠不必抄題，作答時請將試題題號及答案依照順序寫在申論試卷上，於本試題上作答者，不予計分。
㈡請以藍、黑色鋼筆或原子筆在申論試卷上作答。

一、中譯英：請將以下兩段中文翻譯成正確、通順、達意的英文句子。（每小題 5 分，共 10 分）

㈠警察在路上攔截交通，搜查可疑的車輛。

㈡酒駕是目前臺灣交通肇事之首因。去年，約四百人因此而喪生。

二、英文作文：請依提示寫一篇文長約 200 字的英文作文。（15 分）

提示：根據調查結果顯示，在一般民眾心中，警察是份危險的工作，因為警察在執行公務時，意外狀況太多，難以掌握。請寫一篇文長約 200 字的短文描述警察工作可能遇到的危險，以及你認為該有的應變之道。

乙、測驗題部分：（75 分）　　**代號：2501**

㈠本測驗試題為單一選擇題，請選出一個正確或最適當的答案，複選作答者，該題不予計分。
㈡共 60 題，每題 1.25 分，須用 2B 鉛筆在試卡上依題號清楚劃記，於本試題或申論試卷上作答者，不予計分。

1 刑事法中強制工作之保安處分，係限制人民何種憲法上之基本權利？
(A)宗教自由　(B)人身自由　(C)訴訟權　(D)生存權

2 中央與地方權限分配有爭議時，依照憲法第 111 條規定應由下列何項機關解決之？
(A)總統　(B)立法院　(C)行政院　(D)內政部

3 現行憲法對於婦女保障所採之基本國策，不包括：
(A)對婦女施以特別之教育　(B)對婦女從事勞動者予以特別之保護
(C)維護婦女之人格尊嚴，並保障其人身安全　(D)消除性別歧視，促進兩性地位之實質平等

4 下列關於副總統之敘述，何者錯誤？
(A)副總統缺位時應由立法院補選，繼任至原任期屆滿為止
(B)總統被彈劾後，副總統應一併去職
(C)副總統於我國政治體制下乃是總統的備位
(D)副總統為國家安全會議之成員

5 下列何者爲司法院大法官之職權？

(A)審理總統副總統罷免案 (B)審議公務員懲戒案件

(C)審理刑事訴訟之非常上訴案件 (D)審理政黨違憲解散事項

6 依照現行憲法增修條文規定，下列對於「省」此項地方制度之敘述何者正確？

(A)省是地方自治團體性質之公法人 (B)省不再監督縣自治事項

(C)省政府委員由行政院任命 (D)省諮議會議員由總統任命

7 有關表現自由之敘述，下列何者正確？

(A)憲法對言論自由及其傳播方式之保障，屬於絕對；如有依其特性而爲不同之保護範疇及限制，應儘量避免

(B)社會秩序維護法規定，無正當理由，跟追他人，經勸阻不聽者，處罰鍰或申誡，牴觸憲法第 11 條保障新聞採訪自由

(C)商品標示爲提供商品客觀資訊之方式，應受言論自由之保障

(D)以判決命加害人公開道歉，牴觸憲法對不表意自由之保障

8 依司法院大法官解釋，下列關於人民人身自由之限制，何者尚未達於違憲之程度：

(A)民國 89 年修正公布之行政執行法，規定行政執行處合併爲拘提且管收之聲請時，法院亦得不經審問逕爲拘提管收之裁定

(B)民國 94 年修正公布之少年事件處理法，規定對於經常逃學或逃家之虞犯少年，得收容於少年觀護所或感化教育處所之措施

(C)民國 94 年修正公布之監獄行刑法，對於執行期滿者應於其刑期終了之次日午前釋放之規定

(D)民國 91 年修正公布之傳染病防治法，規定得對曾與傳染病病人接觸或疑似被傳染者採取強制隔離處置

9 國家賠償法所稱之公務員意義爲何？

(A)依公務人員任用法任用之公務員 (B)適用公務人員保障法之公務員

(C)依法令從事公務之人 (D)適用公務員服務法之公務員

10 有關自治法規之制定，若經地方立法機關通過，並由各該行政機關公布者，稱爲：

(A)自治規則 (B)自治命令 (C)自律規則 (D)自治條例

11 關於國家賠償請求權之消滅時效，下列敘述何者正確？

(A)國家賠償係由國家負擔賠償責任，不應使人民承擔時效消滅之不利益，故相關法規並無時效消滅之規定

(B)依民法規定，自請求權人知有損害及賠償義務人時起，2 年間不行使而消滅，自有侵權行爲時起，逾 10 年者亦同

(C)依國家賠償法規定，自請求權人知有損害時起，因 2 年間不行使而消滅，自損害發生時起，逾 5 年者亦同

(D)依民法規定，自請求權人知有損害及賠償義務人時起，15 年間不行使而消滅

12 依據憲法第 24 條規定，在一定要件下國家有賠償責任，因而制定國家賠償法予以因應。針對該法所規定之國家賠償責任，下列敘述何者錯誤？
(A)所稱公務員，係指通過國家考試並經銓敘合格之人員
(B)公務員有故意或重大過失時，賠償義務機關對之有求償權
(C)公有公共設施因設置或管理有欠缺致人民生命、身體或財產受損害者，國家應負損害賠償責任
(D)國家負損害賠償責任者，原則上以金錢為之

13 依司法院大法官解釋意旨，下列何者不符合憲法保障人民服公職基本權之意旨？
(A)機關因改組、解散或改隸影響公務員權益者，應設適度過渡條款或其他緩和措施
(B)戒嚴時期因犯內亂罪、外患罪所喪失或被撤銷之公務人員資格，於符合一定要件下，得申請回復，但排除武職人員申請
(C)公務人員退休法施行細則在退休法未明定之情形下，規定再任公務人員之退休金基數應連同以前退休金基數合併計算，不得超過公務人員退休法所定 35 年之上限
(D)臺灣地區與大陸地區人民關係條例規定大陸地區人民經許可進入臺灣地區者，非在臺灣地區設有戶籍滿 10 年，不得擔任公務人員

14 下列關於司法院之敘述何者錯誤？
(A)司法院院長由總統提名，經立法院同意任命
(B)大法官由法官轉任者，適用有關法官終身職待遇之規定
(C)並為院長之大法官不受任期保障
(D)司法院所提出之年度司法概算，立法院不得刪減

15 行政院向立法院所提出之何種議案，須經總統之核可？
(A)戒嚴案 (B)法律案 (C)覆議案 (D)大赦案

16 依司法院大法官解釋，政府機關若無法律之依據於公共場所普設監視錄影器，此種行為將基本上可能干預下列何種基本人權？
(A)言論自由 (B)人身自由
(C)隱私權與資訊自決權 (D)秘密通訊自由

17 自民國 101 年 9 月 6 日起，交通裁決事件由地方法院行政訴訟庭管轄，法院並依行政訴訟法審理。如甲主張此修法，致交通裁決事件不再由普通法院審理，損害人民受憲法保障之訴訟權，其主張是否有理由？
(A)無理由，審判權歸屬及審級制度，尚屬於立法裁量範圍
(B)有理由，基於交通裁決事件之違法特性，應由普通法院審理
(C)無理由，此為基本權程序與組織保障的問題，與訴訟權無涉
(D)有理由，基於司法一元主義，普通法院審理始可保障訴訟權

18 下列何者不屬於憲法第 22 條規定之保障範圍？
(A)民法上契約締結自由 (B)婚姻自由
(C)姓名權 (D)請求適當工作機會

19 依公職人員選舉罷免法之規定，公職人員就職未滿多久期間者，不能罷免？
(A) 1 年 (B) 1 年 6 個月 (C) 2 年 (D) 2 年 6 個月

20 依地方制度法第 82 條第 3 項但書之規定，地方行政首長辭職、去職或死亡後，所遺任期最高不足幾年時，毋庸補選，由代理人代理至該任期屆滿為止？
(A)半年 (B) 1 年 (C) 1 年半 (D) 2 年

21 依公職人員選舉罷免法之規定，政黨之得票率未達多少百分比以上者，其得票數不列入政黨比例代表制名額之計算？
(A) 5% (B) 6% (C) 7% (D) 8%

22 受委託行使公權力之團體，其執行職務之人於行使公權力時，若故意侵害人民權利，則依國家賠償法之規定，何者負賠償責任？
(A)執行職務之個人 (B)委託行使公權力之機關
(C)委託行使公權力機關之上級機關 (D)受委託行使公權力之團體

23 限制有特定犯罪前科紀錄之人民不得擔任營業小客車駕駛人是直接限制其何種基本權利？
(A)生存權 (B)人格權 (C)遷徙自由 (D)職業自由

24 依司法院大法官解釋，通訊保障及監察法規定，法官於符合法定要件時，得核發通訊監察書，此等規定係涉及以下那一項人民基本權利？
(A)秘密通訊自由 (B)生存權 (C)集會自由 (D)言論自由

25 關於人民之秘密通訊自由，下列敘述何者錯誤？
(A)以書信、郵件、電話、電報為限 (B)保護人與人彼此間溝通的過程
(C)具有保護隱私的功能 (D)通訊本身存在與否之探查，亦屬保護的範圍

26 依司法院大法官解釋意旨，子女獲知其血統來源，確定其真實父子身分關係，攸關子女之何種權利？
(A)生存權 (B)人格權 (C)工作權 (D)人身自由

27 下列有關我國憲法的基本權規範體系之論述，何者是錯誤的？
(A)憲法已經窮盡列舉各種基本權
(B)基本權對所有國家機關均有拘束力
(C)基本權可依法律作適度的限制
(D)法人在性質相容範圍內可作為特定基本權之主體

28 人民有決定是否揭露其個人資料、及在何種範圍內、於何時、以何種方式、向何人揭露之決定權，係憲法所保障之何種權利：
(A)知的權利 (B)資訊隱私權 (C)表意自由 (D)身體自主決定權

29 依司法院大法官解釋，下列有關軍事審判制度之敘述，何者錯誤？
(A)軍事審判程序，不受憲法比例原則拘束
(B)軍事審判之發動程序，亦必須合乎正當法律程序之最低要求
(C)在平時軍事審判機關宣告有期徒刑以上之案件，應許被告向普通法院尋求救濟
(D)軍事審判程序之設，非即表示軍事審判機關對軍人之各種犯罪有專屬之審判權

30 依司法院釋字第 499 號解釋之意旨，下列有關修憲權行使之敘述，何者錯誤？

(A)修改憲法乃最能直接體現國民主權之行爲

(B)憲法中具有本質之重要性而爲規範秩序存立之基礎者，屬於自由民主憲政秩序核心，不得任意修改

(C)不論憲法是採總統制或內閣制設計，其屬於自由民主憲政秩序核心，不得任意修改

(D)國民大會代表自行延長任期，與自由民主憲政秩序不合

31 地方自治法規牴觸憲法者，無效，如對於有無牴觸發生疑義時，應如何處理？

(A)由立法院審查並宣告無效 (B)提起行政訴訟並由法院進行審查

(C)聲請司法院就爭議事項解釋 (D)提請行政院院會討論決定

32 若法律授權警察得逕行強制人民到案，未踐行必要的司法程序，該法律係侵犯了人民之：

(A)人身自由 (B)居住自由 (C)秘密通訊自由 (D)財產自由

33 下列有關自治條例之論述，何者錯誤？

(A)自治條例得就居民違反自治條例之行爲規定罰鍰

(B)自治條例須經地方立法機關之通過

(C)自治條例所規定之罰鍰，無最高數額之限制

(D)自治條例應分別冠以各該地方自治團體之名稱

34 依地方制度法第 54 條第 1 項之規定，直轄市議會之組織準則，如何產生？

(A)由各直轄市議會制定，報行政院備查

(B)由內政部訂定，報行政院備查

(C)由各直轄市議會擬定，報行政院核定

(D)由內政部擬定，報行政院核定

35 下列有關「選舉權」之保障的敘述，何者錯誤？

(A)人民之選舉權受到國家公權力之侵害時，有請求司法救濟之可能

(B)選舉權爲人民參政權之一種，不包含有關人民團體內部之選舉事項在內

(C)憲法上所保障之選舉權，既包含人民參與選舉之自由，亦包含人民不參與選舉之自由

(D)憲法上所保障之選舉權，在無相關法律進一步具體形成前，人民仍得直接依據憲法行使之

36 人民裸體以抗議環保政策，涉及何種基本權利之行使？

(A)生命權 (B)言論自由 (C)宗教自由 (D)參政權

37 主管機關進入營業場所檢查消防及相關安全設施是否合法，直接限制人民何種基本權利？

(A)資訊自決權 (B)平等權 (C)旅行自由 (D)居住自由

38 依司法院大法官解釋，以科處刑罰之方式，限制人民傳布任何以兒童少年性交易或促使其為性交易為內容之訊息，係限制人民之何種基本權利？

(A)言論自由 (B)國民健康權 (C)兒童福利權 (D)秘密通訊自由

39 司法院釋字第 499 號解釋認為，憲法整體基本原則所形成之「自由民主憲政秩序」，乃現行憲法賴以存立之基礎，為修憲之界限。其所稱「形成自由民主憲政秩序之憲法整體基本原則」，不包括下列何者：

(A)民主共和國原則 (B)國民主權原則

(C)權力分立與制衡之原則 (D)總統與行政雙首長制原則

40 依司法院大法官解釋，所謂「接近使用媒體」之權利，係受我國憲法所保障之何種權利之一種：

(A)平等權 (B)言論自由 (C)財產權 (D)工作權

41 Chinese tourists are not allowed to visit Taiwan proper when they visit outlying island on single-day travel ____, the police said.

(A) agencies (B) initiatives (C) commitments (D) permits

42 Attaining sexual pleasure through sexual activity with prepubescent children is called _____.

(A) voyeurism (B) paraphilia (C) pedophilia (D) exhibitionism

43 A primary objective of the criminal investigation process is to reconstruct events at crime scenes through complete and impartial _____.

(A) ridicule (B) scant (C) inquiry (D) instance

44 The powers of the police to use coercive force are controlled by procedural requirements. Police actions must be _____ to be considered appropriate.

(A) programed (B) translated (C) justified (D) discriminated

45 The young man was taken to the police station because he was found with _____ drugs by the police.

(A) illicit (B) implicit (C) solicit (D) solitary

46 Peter went to the police _____ to make a police incident report because his neighbor Ted had been sending letters to harass all the residents in the building.

(A) precinct (B) district (C) boundary (D) territory

47 In many instances, information about past crimes and active criminals can be obtained by skillful _____.

(A) ingestion (B) hypothesis (C) outlook (D) interrogation

48 The police tried to _____ protesters during a demonstration in Miaoli County against a wind turbine project by German wind power company.

(A) eliminate (B) dispel (C) deliberate (D) discard

49 Due to the rise in the number of _____ committed in the area, the house price of this district has dropped a lot in the past 6 months.

(A) immigration (B) detection (C) burglaries (D) dispatches

50 Individuals who are knowingly involved in the supply, prescription, delivery, storage and display of counterfeit and controlled drugs could _____ imprisonment of up to seven years, plus a fine of up to NT$5 million, the law stipulates.

(A) be tantamount to (B) be accustomed to (C) be object to (D) be subject to

51 About 20 people were arrested and were transferred to the District prosecutor's office; an _____ has been issued against 14 of the protesters.

(A) enforcement (B) innovation (C) induction (D) injunction

52 The townsmen were relieved when the media reported the _____ of the terrorists in the early hours of this morning.

(A) coercion (B) compensation (C) apprehension (D) assault

Azamat Tazhayakov and Dias Kadyrbayev, who both came to the US from Kazakhstan, were charged with conspiring to __53__ justice by concealing and destroying evidence. Robel Philipos, who graduated from a Cambridge, Massachusettes, high school with Tsarnaev, was charged with lying to investigators about the visit to Tsarnaev's room. According to FBI __54__, just hours after surveillance camera photos of the Boston Marathon suspects were flashed around the world on April 18, Tsarnaev's friends __55__ he was one of the bombers and removed the backpack along with a laptop from Tsarnaev's room at the university of Massachusetts at Dartmouth. At a court appearance, the Kazakh students did not request __56__ and will be held for another hearing on May 14.

53 (A) extort (B) obstruct (C) obtrude (D) invade

54 (A) exposure (B) submission (C) account (D) probation

55 (A) inspected (B) respected (C) prospected (D) suspected

56 (A) bail (B) escort (C) detention (D) exhumation

An emergency call comes in about a possible bomb in lower Manhattan and an alert pops up on computer screens at the New York Police Department, instantly showing officers an interactive map of the neighborhood, footage from nearby security cameras, whether there are high radiation levels and whether any other threats have been made against the city. In a click, police know exactly what they're getting into.

Such a hypothetical scenario may seem like something out of a futuristic crime drama, but the technology is real, developed in a partnership between America's largest police department and Microsoft Corp., and the latest version has been quietly in use for about a year. The project could pay off in more ways than one: The NYPD could make tens of millions of dollars under an unprecedented marketing deal that allows Microsoft to sell the system to other law enforcement agencies and civilian companies around the world. The city will get a 30 percent cut.

The Domain Awareness System, known as the dashboard, gives easy access to the police department's voluminous arrest records, emergency calls, more than 3,000 security cameras citywide, license plate readers and portable radiation detectors -- data that raises privacy concerns for some civil liberties groups. But the dashboard system mines existing tools and doesn't create any new surveillance. Right now, it is used only in NYPD offices, mostly in the counterterrorism unit. Eventually, the system could supply crime-fighting information in real time to officers on laptops in their squad cars and on mobile devices while they walk the beat.

57 What is the article mainly about?

(A) The NYPD has demonstrated a good use of technology in their security maintenance work.

(B) The NYPD has found a way to increase their budget.

(C) The NYPD and Microsoft Corp. are in good terms.

(D) The Domain Awareness System is the key to countering cyber crimes in New York.

58 Based on the article, what would **NOT** happen if an emergent call reaches a policeman of the NYPD who is using the dashboard?

(A) An interactive map of the neighborhood would show on computer screen.

(B) An alert would pop on computer screen.

(C) The arrest records of lower Manhattan would show on computer screen.

(D) Footage from nearby security cameras would show on computer screen.

59 Why could the project of the dashboard pay off in more than one way?

(A) Microsoft would donate their profit to the city of New York.

(B) The NYPD could get much income from the sales the system.

(C) The project of the dashboard would also lead to futuristic crime drama business.

(D) The project of the dashboard would bring cooperation with civilian companies.

60 Based on the article, which of the following statements is true?

(A) The current dashboard system raises security concerns for some political groups.

(B) The current dashboard system is used in all Manhattan police officer departments.

(C) It takes a lot of time for the system to supply crime fighting information.

(D) The current dashboard system uses the tools and data available to the NYPD.

代號：50120-50520
50720-51120
51320-51420
頁次：4－1

103年公務人員特種考試警察人員考試
103年公務人員特種考試一般警察人員考試
103年特種考試交通事業鐵路人員考試試題

等　　別：三等警察人員考試
類　　科：行政警察人員、外事警察人員（選試英語）、刑事警察人員、公共安全人員、犯罪防治人員預防組、交通警察人員交通組、交通警察人員電訊組、警察資訊管理人員、刑事鑑識人員、國境警察人員、警察法制人員、行政管理人員
科　　目：中華民國憲法與警察專業英文
考試時間：2小時　　座號：_____

※注意：禁止使用電子計算器。

甲、申論題部分：（25分）

㈠不必抄題，作答時請將試題題號及答案依照順序寫在申論試卷上，於本試題上作答者，不予計分。
㈡請以藍、黑色鋼筆或原子筆在申論試卷上作答。

一、中翻英：（10分）

在臺灣，經過民間團體十多年來的努力，廢除死刑現在已經成為討論人權時重要的議題之一。這個議題超越黨派，討論很多，但共識很少，因為它直接碰觸到關乎公平正義和生命尊嚴的道德核心價值。

二、英文作文：（15分）

依據任務的性質及工作的地點，警察有許多不同的種類。請以一篇長約 200 字的短文，敘述你最想當那一種警察，可說明工作性質、須具備何種條件、主要的挑戰或成就等。

乙、測驗題部分：（75分）　　**代號：2501**

㈠本試題為單一選擇題，請選出一個正確或最適當的答案，複選作答者，該題不予計分。
㈡共60題，每題1.25分，須用2B鉛筆在試卡上依題號清楚劃記，於本試題或申論試卷上作答者，不予計分。

1 從歷史的演進可以看出，現代憲法是以何者為核心內容？
(A)政治體制的確立　(B)立國的精神　(C)基本人權的保障　(D)憲法的變遷

2 公務員違法侵害人民之權利，應依法律負一定責任，其責任不包括：
(A)民事上損害賠償　(B)依刑法受到訴追　(C)經法定程序罷免　(D)依考績法為懲處

3 我國憲法第 8 條規定，人民因犯罪嫌疑被逮捕、拘禁後，至遲於多久時間內，須將被逮捕、拘禁之人，移送該管法院審問？
(A) 24 天　(B) 5 天　(C) 3 天　(D) 1 天

4 有關人民除現役軍人外，不受軍事審判之敘述，下列何者錯誤？
(A)軍事審判機關所行使者，亦屬國家刑罰權之一種，具司法權之性質
(B)司法審判與軍事審判兩種刑事訴訟程序，在本質上並無不同
(C)人民之自由、權利所受之損害，不因受害人係屬依刑事訴訟法或依軍事審判法受理之案件而有異，均得依法向國家請求賠償
(D)軍校學生應視同現役軍人，一律接受軍事審判

5 有關姓名權之敘述，下列何者正確？
(A)屬於憲法明文列舉規定保障的範圍　(B)屬於憲法未明文列舉規定保障的範圍
(C)不屬於憲法保障的範圍　(D)屬於憲法隱私權保障的範圍

6 依地方制度法之規定，下列何者為公法人？
(A)市　(B)市政府　(C)區　(D)區公所

7 下列何者不是地方自治立法機關？
(A)直轄市議會　(B)縣議會　(C)鄉鎮市民代表會　(D)省諮議會

8 下列何者，非我國憲法關於土地所採之基本國策？
(A)中華民國領土內之土地屬於全體國民
(B)附著於土地之礦，及經濟上可供公眾利用之天然力，屬於國家所有
(C)土地價值非因施以勞力資本而增加者，國家應無償強制徵收
(D)國家對於土地之分配與整理，應以扶植自耕農及自行使用土地人為原則

9 下列何者非用來指稱法律？
(A)律　(B)通則　(C)規則　(D)條例

10 司法程序中，「提審票」應由何機關核發？
(A)警察機關　(B)檢察署　(C)監察院　(D)法院

11 如果有法律規定，雇主對受僱者之退休、資遣、離職及解僱，不得因性別或性傾向而有差別待遇，是為了落實何項基本權利？
(A)選舉權　(B)平等權　(C)生存權　(D)財產權

12 下列關於法律之制定程序，何者正確？
(A)立法院議決法律案，必要時，得以交付公民投票方式取代三讀程序
(B)法律案經立法院通過後，總統認為必要時，得交付公民投票複決
(C)總統依法公布法律，須經行政院院長之副署，或行政院院長及有關部會首長之副署
(D)總統依法公布法律前，如認為法律與憲法有無牴觸發生疑義，應移請司法院解釋

13 關於人身自由，下列敘述何者正確？
(A)犯罪嫌疑人不問何人皆得逕行逮捕之
(B)人民非由法院依法定程序，不得審問處罰
(C)鐵路警察發現正在破壞鐵軌之人，應通知當地警察分局處理，不得逕行逮捕
(D)檢察官對於有逃亡之虞之被告，得逕行羈押之

14 依司法院解釋，下列何者尚不違反「平等原則」？
(A)法律對菸品業者要求於其菸品上標示有害健康之警語，但對人工果汁商品則無類此要求
(B)政黨推薦之候選人減半繳納保證金，但政黨撤回推薦者，應全額繳納
(C)父母對於未成年子女權利之行使不一致時，由父行使之
(D)妻以夫之住所為住所

15 憲法規定，除現行犯之逮捕由法律另定外，非經司法或警察機關依法定程序，不得逮捕拘禁，此係為保障人民何種基本權利？
(A)宗教自由 (B)集會自由 (C)結社自由 (D)人身自由

16 依司法院釋字第 331 號解釋意旨，下列何者不屬於罷免權行使之對象？
(A)全國不分區選舉產生之立法委員 (B)總統、副總統
(C)縣市長 (D)縣市議員

17 父母若未讓學齡兒童接受國民教育，依法律規定政府應採取何種態度？
(A)不聞不問 (B)強迫入學 (C)判處拘役 (D)判處徒刑

18 依憲法第 129 條規定，選舉應以普通、平等、直接及無記名投票方式為之。關於選舉區與應選名額之決定，主要涉及憲法上開何種選舉原則之具體落實？
(A)普通選舉 (B)平等選舉 (C)直接選舉 (D)無記名選舉

19 下列室外之集會遊行，依司法院解釋，何者在性質上無法對之施以事前行政管制？
(A)學術藝文活動 (B)體育競賽活動 (C)宗教民俗活動 (D)偶發性集會遊行

20 司法院釋字第 509 號解釋指出關於誹謗罪，「行為人雖不能證明言論內容為真實，但依其所提證據資料，認為行為人有相當理由確信其為真實者，即不能以誹謗罪之刑責相繩」，乃是以下何種原則的表現？
(A)法律明確性原則 (B)接近媒體使用權 (C)恣意禁止 (D)真實惡意原則

21 下列何項基本人權，係指人民認為其權利遭受不法侵害時，得請求法院審判排除侵害或賠償，以維護其權利？
(A)工作權 (B)參政權 (C)社會權 (D)訴訟權

22 人民權益遭受公權力不法侵害，依法請求損害賠償時，應先向何機關請求之？
(A)賠償義務機關 (B)行政院國家賠償委員會
(C)行政法院 (D)普通法院

23 有關總統、副總統選舉結果，下列敘述何者正確？
(A)選舉結果須候選人得票數達選舉人總數半數以上時始為當選
(B)若得票數相同時，候選人應抽籤決定誰當選
(C)候選人僅有一組時，其得票數須達選舉人總數百分之三十始為當選
(D)同一組副總統候選人死亡，該組總統候選人仍當選為總統時，其副總統視同缺位

24 依憲法增修條文規定，總統任期為：
(A) 3 年 (B) 4 年 (C) 5 年 (D) 6 年

25 依司法院釋字第 328 號解釋，以下有關中華民國領土之敘述，何者正確？
(A)中華民國領土，憲法第 4 條採列舉方式
(B)憲法並未設有領土變更之程序
(C)固有疆域範圍之界定，為重大之政治問題
(D)國家領土之範圍，應由行使司法權之釋憲機關予以解釋

26 行政院應將預算案提出於那一個機關？
(A)監察院 (B)立法院 (C)審計部 (D)司法院

27 必須超出黨派以外，依法獨立行使職權者，下列何者不屬之？
(A)法官 (B)監察委員 (C)考試委員 (D)法務部部長

28 現代民主國家的國會有所謂二院制（參議院與眾議院）與一院制（單一國會），下列何者不是二院制的優點？
(A)兩院議員來源不同，可代表不同的社會階級 (B)兩院審查法案，集思廣益
(C)避免一院制可能的專橫或腐化 (D)國會意志統一，制衡行政部門

29 依憲法增修條文第 4 條規定，有關立法委員之選舉，下列敘述何者錯誤？
(A)立法委員任期 4 年
(B)全國不分區及僑居國外國民之立法委員依政黨名單投票選舉之，由獲得百分之五以上政黨選舉票之政黨依得票比率選出之
(C)連選得連任
(D)於每屆任滿前 4 個月內，依規定選出新任立法委員

30 依憲法增修條文之規定，憲法修正案於何機關提出？
(A)監察院與立法院 (B)司法院 (C)立法院 (D)行政院

31 以下何者為憲法所禁止？
(A)監察委員並任監察院院長 (B)立法委員兼任內政部部長
(C)政務委員兼外交部部長 (D)大法官並任司法院院長

32 下列何種立法委員之產生方式，係完全依政黨比例代表制選出？
(A)區域立法委員 (B)婦女保障名額 (C)自由地區山地原住民 (D)僑居國外國民

33 法官於具體個案審判時，不受下列何者之拘束：
(A)司法院大法官解釋 (B)法律 (C)憲法 (D)行政命令

34 下列何者不是司法院之權限？
(A)公務員懲戒 (B)犯罪偵查 (C)統一解釋法律命令 (D)解釋憲法

35 依司法院釋字第 442 號解釋，下列何者非選舉訴訟採二審終結且不得提起再審之訴之理由？
(A)訴訟救濟應循之審級制度及相關程序，屬立法機關自由形成範圍
(B)選舉訴訟重在公益之維護
(C)現行選舉、罷免訴訟採職權進行主義
(D)公職人員任期有一定之年限

36 依司法院釋字第 530 號解釋，下列何者不應成為司法院發布規則或命令之內容？
(A)與審理程序有關之原則性事項 (B)與審理程序有關之細節性事項
(C)與審理程序有關之技術性事項 (D)有關司法行政事務之事項

37 依司法院釋字第 175 號解釋之見解，司法院就其所掌有關司法機關之組織事項，如何提出法律案？
(A)報請總統諮商立法院提出 (B)應由立法委員以立法委員名義提出
(C)自行向立法院提出 (D)應由行政院代為提出

38 依憲法增修條文規定，考試院考試委員應如何產生？
(A)由總統提名，經行政院同意任命之 (B)由總統提名，經監察院同意任命之
(C)由總統提名，經立法院同意任命之 (D)由總統提名，經國民大會同意任命之

39 依現行憲法之規定，下列何者非屬監察院之職權？
(A)審計權 (B)同意權 (C)彈劾權 (D)糾舉權

40 我國「公職人員財產申報處」設於：
(A)法務部調查局 (B)監察院 (C)考試院 (D)行政院

41 Lie detector tests are a common part of background checks. More and more companies now require these tests from their ____ employees.
(A) independent (B) responsible (C) notorious (D) potential

42 Since every person has a unique set of fingerprints, fingerprinting has been used by the police to ____ people who have been to certain crime scenes.
(A) disarm (B) identify (C) replace (D) suspend

43 The news reporters were advised by the police not to put their lives in ____ by moving any closer to the fire scene.
(A) challenge (B) misdemeanor (C) deliberation (D) jeopardy

44 In order to ____ what the substance found at the crime scene actually was, the forensic scientist tested it by using different kinds of chemical tools.
(A) represent (B) determine (C) calculate (D) interrupt

45 For motorists who do not yield to pedestrians who are walking through a crossing, the ____ is NT$1,200 for scooters and NT$1,800 for cars.
(A) penalty (B) bail (C) indictment (D) warrant

46 The person who took Neil's daughter and demanded that he pay $8,000,000 for her safe return was caught and ____ of kidnapping.
(A) guaranteed (B) convicted (C) released (D) exchanged

47 In justice and law, ____ is a measure by which a person is confined by the authorities to a certain residence.
(A) home arrest (B) home stay (C) house arrest (D) house stay

48 ____ occurs when an office-holder or other governmental employee acts in an official capacity for personal gain.
(A) Government corruption (B) Labor trafficking (C) Money market (D) Organized crime

49 Chances of road accidents can be reduced by ____ the mirrors properly and checking them at least every 15 seconds.
(A) adjusting (B) transferring (C) upgrading (D) decorating

50 A: What is a ____?
B: A briefing prior to the start of a shift where supervisors take attendance, inspect uniforms and equipment, inform the oncoming shift of any outstanding incidents that may have occurred, inform officers of suspects to be looking out for, relate any law or procedural changes, and so on.
(A) roll out (B) name-calling (C) roll call (D) workshop

51 Taiwan is a destination country for women and girls who are trafficked mostly from the People's Republic of China (P.R.C.) and some from Vietnam, Cambodia, and Thailand for sexual and labor _____. Women and girls are recruited through fraudulent marriages, deceptive employment offer, and illegal smuggling.
(A) importation (B) exportation (C) explosion (D) exploitation

52 According to Article 347 of the Criminal Code, a person who kidnaps another for purpose to _____ ransom shall be sentenced to death or life imprisonment or imprisonment for not less than seven years.
(A) excel (B) expatriate (C) extract (D) extort

53 An investigation relies on the collection of evidence; both direct and circumstantial, along with the interview and ____ of individuals involved in the case. These individuals may be victims, witnesses, or suspects in the incident under investigation.
(A) investment (B) interference (C) interrogation (D) interpretation

54 It will now be much more difficult for criminals to hide and whitewash in the future. This is the consequence of new rules to fight money _____ which were adopted in the European Parliament by a large majority.
(A) laundering (B) trafficking (C) gambling (D) transaction

55 Police have clashed with protestors demanding construction on Taiwan's fourth nuclear plant be stopped. Police used water _____ early on Monday to disperse thousands of demonstrators blocking a main route in Taiwan's capital, Taipei.
(A) borough (B) bullets (C) cannon (D) batons

請回答第 56 題至第 60 題：

Through the 1800s as professional police departments grew around the United States, women held few positions. Mostly, women served as prison workers taking care of female inmates. Then in 1909 social worker and minister Alice Stebbins Wells pressed Los Angeles to establish a new city ordinance allowing female policewomen. With the support of some influential people, the ordinance was quickly adopted and on September 12, 1910, Wells became the first female policewoman with arrest powers in America. She received a badge, a key to telephone call boxes, a rule book, and a first aid book. Wells even designed and made some of her own tailored uniforms.

The Los Angeles Police Department (LAPD) assigned Wells to patrol public recreation places women and children frequented, such as skating rinks, dance halls, and movie theaters. By October 1912 two other women were added to the staff. By 1916 sixteen other U.S. cities and several foreign countries had hired female police officers. By 1937 the LAPD employed thirty-nine policewomen and their duties expanded to criminal investigations in addition to patrol.

Pressing onward, Wells helped organize the International Policewoman's Association in 1915 and founded the Women's Peace Officers Association of California in 1928. In 1914, she was the subject of a biographical film entitled *The Policewoman*. The University of California created the first course dedicated to the work of female police officers in 1918. After 30 years of service, she retired in 1940 and died in 1957.

56 What was the first paragraph mainly about?
(A) Why Ms. Well wanted to be a police officer.
(B) How Ms. Wells became a police officer.
(C) What it was like to be a police officer in the 1800s.
(D) Whom Ms. Wells would turn to when she needed help.

57 What was Ms. Well's job responsibility when she was first hired?
(A) Teaching at a local college. (B) Doing criminal investigation.
(C) Patrolling on the street. (D) Working with female inmates.

58 What was the impact of Wells' appointment?
(A) More female police officers had been hired. (B) Street crimes had been drastically reduced.
(C) Policewomen got to design their own uniforms. (D) Women felt safer to stay in public places.

59 According to the passage, which of the following statements about Ms. Wells is **NOT** true?
(A) She was given the power to arrest a suspect.
(B) She was previously trained as a minister.
(C) She was enthusiastic in all kinds of political activities.
(D) She was sworn in by the LAPD on September 12, 1910.

60 What can be inferred from the last paragraph?
(A) The duties of early female officers were more of a social worker.
(B) Women of Well's time earned less than men did working as police officers.
(C) No one understood how vulnerable to crime women and children could be.
(D) Women like Wells helped pave the way for the female officers of today.

代號：50120-50520
50720-51020
51220-51320
頁次：4－1

104 年公務人員特種考試警察人員、一般警察人員考試及 104 年特種考試交通事業鐵路人員、退除役軍人轉任公務人員考試試題

等　　別：三等警察人員考試
類 科 別：行政警察人員、外事警察人員（選試英語）、刑事警察人員、公共安全人員、犯罪防治人員預防組、交通警察人員交通組、警察資訊管理人員、刑事鑑識人員、國境警察人員、警察法制人員、行政管理人員
科　　目：中華民國憲法與警察專業英文
考試時間：2 小時　　座號：＿＿＿＿＿＿
※注意：禁止使用電子計算器。

甲、申論題部分：（25 分）

㈠不必抄題，作答時請將試題題號及答案依照順序寫在申論試卷上，於本試題上作答者，不予計分。
㈡請以藍、黑色鋼筆或原子筆在申論試卷上作答。

一、中譯英：請將以下兩句中文翻譯成正確、通順、達意的英文句子。（每小題 5 分，共 10 分）
㈠開車時傳簡訊，不但危險也是違法的。
㈡自行車再度受歡迎的主要原因是運動需求。

二、英文作文：請依提示寫一篇英文作文，文長至少 200 個單詞。（15 分）
警察執行勤務時，如果和民眾溝通不良，容易因誤解而發生爭執甚至衝突。請寫一篇短文，並舉例說明警察與民眾互動時，可以應用那些溝通技巧或原則來完成任務。

乙、測驗題部分：（75 分）　　代號：2501

㈠本試題為單一選擇題，請選出一個正確或最適當的答案，複選作答者，該題不予計分。
㈡共 60 題，每題 1.25 分，須用 2B 鉛筆在試卡上依題號清楚劃記，於本試題或申論試卷上作答者，不予計分。

1 我國憲法基本上已揭示了國家形式，下列何者不屬之？
(A)民主國　(B)法治國　(C)君主國　(D)共和國

2 依據地方制度法規定，直轄市市長如何產生？
(A)由市民依法選舉之　(B)由行政院院長任命　(C)由市議員選舉之　(D)由內政部民政司派任

3 直轄市政府辦理之自治事項有無違背憲法、法律、中央法規發生疑義時，得聲請何者解決？
(A)司法院　(B)立法院　(C)行政院　(D)監察院

4 直轄市議會或縣議會議長，其產生方式為何？
(A)人民直接選舉之　(B)由市長提名經議會同意之
(C)議會議員互選之　(D)立法院院長提名經議會同意之

5 下列何者不是縣市申請合併改制為直轄市之法定必要程序？
(A)擬訂改制計畫　(B)縣市議會同意　(C)縣市住民公民投票同意　(D)內政部報請行政院核定

6 依憲法增修條文第 10 條第 3 項之規定：「國家對於人民興辦之中小型經濟事業，應扶助並保護其生存與發展。」下列何者主要目的在於實踐此一目標？
(A)中小企業發展條例　(B)科學技術基本法　(C)營業秘密法　(D)公平交易法

7 下列關於基本權主體之敘述，何者正確？
(A)凡自然人均應享有基本權，因此不分國籍，外國人也都可享有全部我國憲法所賦予之基本權
(B)私法人可作為基本權之主體，因此私法人亦得主張宗教自由、選舉自由與政治選舉權
(C)地方自治團體可主張享有工作權，而要求不經中央許可發行彩券
(D)自然人及私法人為權利義務之主體，固均為憲法保護之對象，但為貫徹憲法對人格權及財產權之保障，於一定條件下，非法人團體亦為基本權主體

8 憲法第 8 條規定，人民非經法定程序，不受逮捕、拘禁及審判，係屬下列何種權利之保障內容？
(A)居住自由　(B)遷徙自由　(C)生存權　(D)人身自由

9 依司法院解釋，有關平等之敘述，下列何者錯誤？
(A)立法機關得斟酌規範事物本質之差異而為合理之差別對待
(B)平等原則不只拘束行政權與司法權，也可以拘束立法權
(C)貨物稅條例規定僅對設廠機製之清涼飲料品課徵貨物稅，而未對非設廠機製者課徵貨物稅，不違反平等原則
(D)大陸地區人民經許可進入臺灣地區者，非在臺灣地區設有戶籍滿 10 年，不得擔任公務人員，違反平等原則

10 自由旅行各地屬於下列何種憲法權利之保障內容？
(A)人身自由　(B)通訊自由　(C)居住遷徙自由　(D)結社自由

11 下列何者是考試院會議之成員？
(A)考試院秘書長　(B)行政院人事行政總處人事長
(C)銓敘部部長　(D)公務人員保障暨培訓委員會委員

12 憲法第 16 條規定，人民有請願、訴願及訴訟之權，針對上述基本權，下列敘述何者正確？
(A)請願係人民向司法機關提起，並須由法院判決之　(B)此之訴訟僅指公法事件之爭議
(C)訴願之標的為所有行政行為　(D)訴願為法院外之救濟途徑

13 關於憲法第 22 條之基本權保障概括規定，下列敘述何者錯誤？
(A)個人為己命名之自由受憲法第 22 條保障　(B)個人工作選擇之自由受憲法第 22 條保障
(C)個人自主控制個人資料之權利受憲法第 22 條保障　(D)個人之名譽權受憲法第 22 條保障

14 有關集會與結社自由之敘述，下列何者正確？
(A)憲法之集會自由規定，不及於遊行之自由
(B)集會與結社之不同處，在於集會為組成長期間之團體
(C)集會自由兼具消極防禦侵害權與積極請求集會地點之公物利用權
(D)人民團體之命名權，非屬憲法第 14 條結社自由所保障之範疇

15 下列涉及人民工作權之法律規定，依司法院解釋，何者已侵害人民之工作權？
(A)限制中醫師不得以西藥製劑或西藥成藥為人治病
(B)對於航空人員經體格檢查不合格者，限制、暫停或終止其執業
(C)對於曾因觸犯故意殺人、搶劫、搶奪、強盜、恐嚇取財、擄人勒贖、妨害性自主等特定罪名並經判決罪刑確定之人，禁止其辦理營業小客車駕駛人執業登記
(D)禁止非視覺功能障礙者從事按摩業

16 司法院釋字第 696 號解釋，對於所得稅法關於夫妻非薪資所得強制合併計算之規定，與單獨計算稅額比較，認為有增加稅負之情形，宣告相關規定違憲。本號解釋違憲審查之基準為何？
(A)信賴保護原則 (B)實質平等原則 (C)量能課稅原則 (D)法律保留原則

17 依公民投票法之規定，下列何者並無針對公民投票之相關爭議直接提起司法救濟的可能？
(A)公民投票案之領銜提案人 (B)投票權人
(C)立法委員現有總額三分之一以上 (D)檢察官

18 依司法院釋字第 645 號解釋之見解，對於公民投票法之敘述，下列何者正確？
(A)立法院依法得提出公民投票之議案，違反憲法權力分立之基本原則
(B)全國性公民投票審議委員會之組織係置於行政院內，並非獨立之行政機關
(C)公民投票違反我國憲政體制
(D)公民投票審議委員會委員之任命，由各政黨依立法院各黨團席次比例推荐，並不牴觸權力分立原則

19 對於行政院及其所屬行政機關之處分，人民認為有違法，致損害其權利或利益，得向下列何者提起救濟？
(A)普通法院民事庭 (B)行政法院 (C)公務員懲戒委員會 (D)普通法院刑事庭

20 下列何種事項得作為公民投票之提案？
(A)預算 (B)核能政策 (C)租稅 (D)薪俸

21 有關憲法保障之罷免權，下列敘述何者錯誤？
(A)公職人員之罷免，得由原選舉區選舉人向選舉委員會提出罷免案，但就職未滿 1 年者，不得罷免
(B)罷免案，一案不得為 2 人以上之提議，但有二個以上罷免案時，得同時投票
(C)罷免案之連署人，以被罷免人原選舉區選舉人為連署人，其人數應為原選舉區選舉人總數百分之十三以上
(D)罷免案之投票，應於罷免案宣告成立後 2 個月內為之，但不得與各類選舉之投票同時舉行

22 依國家賠償法之規定，有關國家賠償之損害賠償請求，若賠償義務機關拒絕賠償或協議不成立，被害人得：
(A)依民事訴訟法提起損害賠償之訴 (B)依刑事訴訟法附帶提起損害賠償之訴
(C)向行政法院聲請假扣押 (D)向普通法院聲請假扣押

23 依公職人員選舉罷免法之規定，選舉或罷免無效之訴，何者有審判權？
(A)普通法院 (B)行政法院 (C)中央選舉委員會 (D)司法院大法官

24 下列何種人員得登記為公職人員選舉之候選人？
(A)現役軍人 (B)替代役男
(C)就讀碩士在職專班之現職公職人員 (D)各級選舉委員會之委員

25 下列何者並非國家安全會議組織法第 4 條規定之國家安全會議出席人員？
(A)內政部部長 (B)經濟部部長 (C)行政院大陸委員會主任委員 (D)總統府秘書長

26 有關總統副總統選舉競選費用補貼之敘述，下列何者錯誤？
(A)各組候選人選舉得票數達當選票數三分之一以上者，應補貼其競選費用
(B)每票補貼新臺幣 20 元。但其最高額，不得超過候選人競選經費最高金額
(C)政黨推薦之候選人其補貼費用，應由該推薦之政黨領取
(D)候選人競選費用之補貼，應於接獲通知 3 個月內掣據，向中央選舉委員會領取

27 行政院各部會之組織，應如何規範？
(A)由行政院頒布組織規程定之 (B)由行政院擬訂準則，各部會依準則自訂組織規程
(C)以法律定之 (D)行政院各部會自訂組織規程定之

28 依據憲法增修條文第 3 條第 2 項規定，行政院對於立法院之決議案，如認為有窒礙難行時，得經總統之核可，於該決議案送達行政院 10 日內，移請立法院覆議，下列何者不屬之？
(A)法律案 (B)預算案 (C)媾和案 (D)條約案

29 下列何者無須經行政院會議議決？
(A)條約案 (B)預算案 (C)特赦案 (D)法律案

30 依行政院組織法第 3 條之規定，下列何者為行政院所設機關？
(A)考選部 (B)審計部 (C)銓敘部 (D)科技部

31 有關立法院院長之敘述，下列何者錯誤？
(A)任期至該屆立法委員任期屆滿 (B)立法院院長綜理院務
(C)立法院院長由總統提名，立法院同意之 (D)立法院院長因故不能視事時，由副院長代理

32 依憲法增修條文規定，立法院對於行政院之重要政策不贊同時：
(A)得對行政院院長提出不信任案 (B)得對負責之部會首長提出不信任案
(C)得對行政院院長及負責之部會首長提出不信任案 (D)得以決議移請總統命行政院院長變更之

33 依憲法規定，下列何者無向立法院提法律案之權？
(A)監察院 (B)考試院 (C)總統 (D)司法院

34 有關立法院行使人事同意權之規定，下列敘述何者錯誤？
(A)立法院行使人事同意權時，就總統所提人事案，可不經討論，即交付全院委員會審查
(B)立法院行使人事同意權時，是以全體立法委員三分之二同意為通過
(C)被提名人未獲得立法院同意時，總統應另提他人咨請立法院同意
(D)全院委員會可就被提名人之資格及是否適任等相關事項進行審查與詢問

35 依司法院解釋，律師懲戒委員會在性質上相當於設在下列何機關之初審職業懲戒法庭？
(A)地方法院 (B)高等法院 (C)最高法院 (D)司法院

36 依我國現行憲法及憲法增修條文之規定，下列有關我國司法院之規定，何者正確？
(A)司法院設大法官 15 人，並以其中 1 人為院長，1 人為副院長
(B)司法院大法官，由總統提名，經監察院同意任命之
(C)司法院大法官，均適用憲法第 81 條及有關法官終身職待遇之規定
(D)司法院大法官任期 9 年，分屆次，一併計算

37 依司法院大法官審理案件法之規定，有關司法院大法官解釋或審理案件，其可決人數之通過或決定，下列敘述何者正確？
(A)解釋憲法，應有總額過半數出席，及出席人過半數同意
(B)宣告命令牴觸憲法，至少以出席人三分之二同意行之
(C)統一解釋法律及命令，應有總額過半數之出席，及出席人過半數之同意
(D)政黨違憲解散案件判決之評議，應經參與言詞辯論大法官過半數之同意

38 下列何者不是司法權行使之範圍？
(A)民事訴訟之審判 (B)公務員之懲戒 (C)律師懲戒之覆審 (D)審理總統罷免案

39 依現行憲法之規定，關於監察委員之敘述，下列何者錯誤？
(A)監察委員在院內所為之言論與表決，對院外不負責任(B)監察委員由總統提名，經立法院同意任命之
(C)監察院院長由總統提名，經立法院同意任命之 (D)監察委員不得兼任其他公職或執行業務

40 有關監察院審計長之敘述，下列何者錯誤？
(A)審計長審核行政院之決算，應於行政院提出決算後 3 個月內完成
(B)審計長職務之性質與應隨執政黨更迭或政策變更而進退之政務官不同
(C)審計長由監察院院長提請總統任命
(D)審計長任期 6 年，依法獨立行使其審計職權，不受干涉

41 A new bill urging US President Obama to push for observer _____ for Taiwan in the International Criminal Police Organization (Interpol) was introduced into the US Congress.
(A)squad (B)squat (C)statue (D)status

42 A passenger plane was forced to make an emergency _____ yesterday after an air traffic control received a bomb threat.
(A)exit (B)landing (C)room (D)take-off

43 After a fatal traffic accident, authorities urge motorists to obey road safety rules and _____ to vehicles with right of way.
(A)bow (B)dedicate (C)hail (D)yield

44 A series of traffic control measures were _____ on all freeways throughout Taiwan during the Tomb-Sweeping Festival from April 3-6.
(A)dismantled (B)implemented (C)prosecuted (D)trespassed

45 Taiwan and the Kingdom of Swaziland have signed a memorandum of understanding (MOU) to cooperate on anti-terrorism, immigration affairs, and the prevention of human _____.
(A)hygiene (B)longevity (C)probation (D)trafficking

46 The National Police Agency (NPA) has decided to _____ the tasks of police officers to reduce their workloads.
(A)besiege (B)improvise (C)recruit (D)streamline

47 The White House says U.S. President Barack Obama is removing Cuba from a list of state sponsors of terrorism. The removal is an important step in the president's efforts to _____ relations between the two countries.
(A)designate (B)impress (C)normalize (D)tease

48 One billion teenagers and young adults around the world risk losing their hearing by listening to loud music. The U.N. agency is asking young people to turn down the volume to prevent _____ damage to their hearing.
(A)reluctant (B)intimate (C)minor (D)irreversible

49 A 100-year-old Japanese woman Ms.Nagaoka became the world's first centenarian to complete a 1,500-meter freestyle swimming competition in a 25-meter pool. Her race was not a race of speed but of _____, or not giving up.
(A)frustration (B)endurance (C)conference (D)allowance

50 At least 33 miners are confirmed dead from an explosion at a coal mine in the Ukrainian city of Donetsk. Most of the injured miners are suffering from severe burns, smoke _____ and shock and are treated in the hospital.
(A)ignorance (B)paradox (C)reception (D)inhalation

請依下文回答第 51 題至第 55 題：

French police on Thursday were hunting a trio of thieves who made off with a handbag containing 5 million euros (US$5.4 million) worth of Chanel jewels in a smash-and-grab on the highway between Paris and Charles de Gaulle Airport. A Taiwanese art collector was traveling in a taxi on Wednesday afternoon through a long tunnel __51__ for robbery attacks on tourists stuck in traffic when the thieves smashed a car window and __52__ her handbag. The 1.3km Landy tunnel is taken by most people arriving at Charles de Gaulle Airport and heading into Paris and is the ideal spot for smash-and-grabs.

"It is often __53__ delinquency. They aren't afraid of anything, know the area and escape through emergency exits," the source said. A driver distracted and talking on his cellphone, a handbag left on a passenger seat or luxury cars carrying tourists with possibly wads of cash on them are all easy __54__.

In February 2010, Christina Chernovetska, daughter of the then mayor of Kiev, was the victim of a similar robbery when a bag she said contained jewels worth 4.5 million euros was stolen from her. Saudi prince Abdul Aziz bin Fahd, the multimillionaire son of the late King Fahd, __55__ victim to a spectacular armed raid on his convoy in Paris in August last year, in which 250,000 euros and diplomatic papers were stolen.

51 (A)anxious (B)eligible (C)notorious (D)strategic
52 (A)appreciated (B)complimented (C)kidnapped (D)snatched
53 (A)decent (B)global (C)local (D)vacant
54 (A)destinations (B)escapes (C)robberies (D)targets
55 (A)fell (B)murdered (C)rescued (D)stabbed

請依下文回答第 56 題至第 60 題：

When the police chief in Tacoma, Wash. shot and killed his wife in a parking lot after years of abusing her, the shock from that event 10 years ago mobilized national support for a more aggressive response to domestic violence in police households.

While police officers today are more aware of the problem, the following is also true: In many departments, an officer will automatically be fired for a positive marijuana test, but can stay on the job after abusing or battering a spouse.

In the wake of the Tacoma killing, the International Association of Chiefs of Police strengthened its efforts to persuade departments to adopt a set of model rules on domestic violence in their own ranks. Responding to concerns that domestic violence had long been treated more leniently than other forms of misconduct, the organization called for zero tolerance for abusers, tougher pre-employment screening and a separate set of procedures to ensure rigorous investigation of every accusation.

But police departments have been slow to adopt the rules. And while most officials say they treat domestic abuse by officers as they would any other form of misconduct, interviews and disciplinary records indicate that, in fact, punishment is often light and job loss uncommon.

Only a quarter of the 56 largest city and county police departments that responded to a recent survey have a distinct policy for domestic violence involving officers. And only one, Nashville, has adopted the entire model policy, according to the survey, conducted by The New York Times and the PBS investigative news program "Frontline." Three others — Charlotte, N.C.; Chicago; and Columbus, Ohio — follow most of its provisions.

56 What is the main idea of this passage?
(A)Domestic violence is rare among police officers.
(B)It is illegal to abuse one's spouse.
(C)One police officer shot and killed his wife.
(D)Police departments are slow to police their own abusers.

57 According to the passage, how many departments have a distinct policy for domestic violence concerning officers?
(A)1 (B)3 (C)14 (D)56

58 According to the passage, which of the following cities has adopted the entire model policy?
(A)Charlotte, N.C. (B)Chicago (C)Columbus, Ohio (D)Nashville

59 According to the passage, which of the following statements is TRUE?
(A)Punishment is often very severe for domestic violence concerning police officers.
(B)Police officers will be automatically fired for battering their spouses.
(C)Domestic violence has long been treated more leniently than other forms of misconduct.
(D)Domestic violence has been treated aggressively in the police departments.

60 According to the passage, which of the following statements is NOT true?
(A)Tacoma, Wash. has adopted the entire model policy after the accident.
(B)An officer will be automatically fired for a positive marijuana test in many departments.
(C)An officer fired for battering his wife is uncommon in the United States.
(D)Most police departments have been slow in response to domestic violence in police households.

代號：50120-50520
50720-51020
51220-51320
頁次：4－1

105年公務人員特種考試警察人員、一般警察人員考試及105年特種考試交通事業鐵路人員考試試題

考 試 別：警察人員考試
等　　別：三等考試
類 科 別：行政警察人員、外事警察人員（選試英語）、刑事警察人員、公共安全人員、犯罪防治人員預防組、交通警察人員交通組、警察資訊管理人員、刑事鑑識人員、國境警察人員、警察法制人員、行政管理人員
科　　目：中華民國憲法與警察專業英文
考試時間：2小時　　座號：＿＿＿＿＿＿

※注意：禁止使用電子計算器。

甲、申論題部分：（25分）
㈠不必抄題，作答時請將試題題號及答案依照順序寫在申論試卷上，於本試題上作答者，不予計分。
㈡請以藍、黑色鋼筆或原子筆在申論試卷上作答。

一、請將以下英文翻譯成中文：（15分）

Youth are more likely to be the victims of crime because they, relative to older citizens, take fewer steps to protect themselves from victimization. They are more likely to spend time in high-risk areas and engage in high-risk activities.

二、請將以下中文翻譯成英文：（10分）

警方的腐敗是員警不當行為的一種形式。它主要是由警官為了取得個人利益的動機所引起。

乙、測驗題部分：（75分）　　代號：2501
㈠本試題為單一選擇題，請選出一個正確或最適當的答案，複選作答者，該題不予計分。
㈡共60題，每題1.25分，須用2B鉛筆在試卡上依題號清楚劃記，於本試題或申論試卷上作答者，不予計分。

1 關於民主與共和之概念，下列敘述何者正確？
(A)國家元首由人民直接選舉產生者為民主國；由人民間接選舉產生者為共和國
(B)國家權力擁有者為人民者為民主國；國家權力擁有者為國家元首者為共和國
(C)民主涉及者為政體問題；共和涉及者為國體問題
(D)民主國家必然為共和國；共和國未必是民主國家

2 依憲法及憲法增修條文之規定，下列何者無法案提案權？
(A)總統　(B)考試院　(C)監察院　(D)司法院

3 依司法院大法官解釋，下列何者屬於憲法第22條所保障之其他自由權利？
(A)財產權　(B)集會自由　(C)應考試服公職之權　(D)契約自由

4 地方自治團體中，下列何者由人民直接選舉產生？
(A)縣議會之議長　(B)直轄市之區長　(C)鄉鎮之村里長　(D)縣轄市副市長

5 依憲法增修條文第10條，關於教育、科學、文化之經費，設有如何之規定？
(A)不受憲法第164條規定之限制　(B)在中央不得少於其預算總額百分之三十五
(C)在省不得少於其預算總額百分之十五　(D)在市、縣不得少於其預算總額百分之十五

6 依憲法增修條文第12條之規定，擬訂憲法修正案，至少須經過立法委員下列何者比例之提議，始得交付決議？
(A)五分之一　(B)四分之一　(C)三分之一　(D)二分之一

7 依司法院大法官解釋意旨，有關修憲之界限，下列敘述何者錯誤？
(A)我國憲法及增修條文並無關於修憲界限之明文規定
(B)憲法中具有本質重要性而為規範秩序存立之基礎者，屬修憲之界限
(C)權力分立與制衡原則屬修憲之界限
(D)逾越修憲界限之憲法修改條文，不待司法院大法官宣告，該條文自始無效

8 依司法院大法官解釋意旨，下列何者非屬憲法第 8 條第 1 項所稱之警察機關？
(A)依據刑事訴訟法對被告執行拘提之司法警察
(B)依據行政執行法執行拘提管收之行政執行處執行員
(C)依據刑事訴訟法對通緝犯逕行逮捕之司法警察官
(D)依據刑事訴訟法對現行犯進行逮捕之一般人

9 被害人民提起國家賠償訴訟之必要前提要件為何？
(A)必須已經過訴願程序 (B)賠償義務機關與被害人民協議不成
(C)被害人民必須先向賠償義務機關之上級機關陳情 (D)被害人民必須先向監察院舉發

10 依司法院釋字第 450 號解釋，大學法及同法施行細則規定大學應設置軍訓室並配置人員，係違反下列何種原則？
(A)法律保留原則 (B)比例原則 (C)民主原則 (D)大學自治原則

11 下列何者非屬憲法第 10 條保障之人民居住及遷徙自由之內涵？
(A)人民享有經營私人居住生活不受干預之權利 (B)人民享有選擇其居住處所之權利
(C)人民享有任意移居或旅行各地之權利 (D)人民享有尊嚴適足居住環境之權利

12 下列何者非屬大法官之職掌事項？
(A)審理總統彈劾案 (B)審理一般人民團體違憲之解散事項
(C)解釋憲法 (D)統一解釋命令

13 依司法院釋字第 709 號解釋，關於居住自由之保障，下列敘述何者正確？
(A)居住自由為人民有選擇其居住處所，營私人生活不受干預之自由
(B)為促進都市土地之利用，得無條件強制人民遷離處所
(C)都市更新係屬私法自治領域，國家不得介入
(D)都市更新主管機關依法核准都市更新事業計畫，非屬公權力行為

14 憲法上訴訟權保障之範圍，不及於下列何者？
(A)聽審請求權 (B)適時審判之權利 (C)三級三審之審級制度 (D)正當法律程序

15 依司法院釋字第 603 號解釋，原戶籍法關於按捺指紋後始核發國民身分證之規定，違憲之理由為何？
(A)憲法保障資訊隱私權係屬絕對保障，不得以法律加以限制
(B)為防止冒領身分證之目的而強制錄存指紋，其手段仍屬過當
(C)國家強捺指紋並錄存之目的，與防止冒領身分證欠缺關聯性
(D)錄存指紋用以比對個人身分之真實性，非屬於世界趨勢

16 依司法院釋字第 680 號解釋，懲治走私條例規定私運管制物品進出口逾公告數額者處以刑罰，管制物品與數額則由行政院公告。系爭規定違反下列何種原則？
(A)授權明確性原則 (B)信賴保護原則 (C)比例原則 (D)正當程序原則

17 司法院釋字第 426 號解釋所稱之空氣污染防制費，係對於有特定關係之國民所課徵之公法上負擔，必須專款專用，此稱之為下列何者？
(A)所得稅 (B)營業稅 (C)特別公課 (D)一般公課

18 依司法院釋字第 371 號解釋之意旨，法官於審理案件時，對於應適用之法律，依其合理之確信，認為有牴觸憲法之疑義者，應許其作下列何種處理？
(A)提請所屬法院法官會議審議，如認有牴觸憲法，以法院名義聲請釋憲
(B)提請所屬之最高層級法院法官會議審議，如認有牴觸憲法，以法院名義聲請釋憲
(C)由法官以裁定告知當事人，當事人憑此裁定所附具體理由聲請釋憲
(D)由法官裁定停止訴訟，提出確信違憲之具體理由聲請釋憲

19 依公職人員選舉罷免法之規定，下列敘述何者正確？
(A)公職人員選舉，以普通、平等、直接及記名投票之方法行之
(B)全國不分區及僑居國外國民立法委員選舉，依政黨名單投票選出
(C)中華民國國民，年滿 18 歲，除受監護宣告尚未撤銷者外，有選舉權
(D)有選舉權人在各該選舉區繼續居住 6 個月以上者，為公職人員選舉各該選舉區之選舉人

20 有關政黨推薦總統、副總統候選人之規定，下列何者錯誤？
(A)同一政黨，不得推薦二組以上候選人
(B)經政黨推薦為總統、副總統候選人者，其推薦之政黨，不得撤回其推薦
(C)最近任何一次總統、副總統或立法委員選舉，其所推薦候選人得票數之和，達該次選舉有效票總和百分之五以上之政黨，得向中央選舉委員會推薦總統、副總統候選人
(D)二個以上政黨，不得共同推薦一組候選人

21 甲機關與乙民間拖吊業者簽訂契約，委託乙拖吊違規停放車輛。如乙拖吊時，當場受甲機關之公務員丙指揮監督，卻不慎刮傷受拖吊車輛。依國家賠償法之規定，下列敘述何者正確？
(A)因乙非受甲機關指揮監督，故甲機關不負國家賠償責任
(B)因乙為民間業者，即使損害人民財產亦無國家賠償責任
(C)因乙協助甲機關執行職務，故甲機關應負國家賠償責任
(D)因乙受甲機關委託執行職務，故甲機關對乙不得有求償權

22 關於行政院之不信任案之敘述，下列何者正確？
(A)不信任案若通過，行政院院長應即辭職，由行政院副院長繼任
(B)不信任案若通過，除有任期者外，行政院院長、副院長、部會首長及政務委員應即總辭
(C)不信任案是人民對行政院施政滿意度之公民投票
(D)不信任案類似於監察院對行政院施政之彈劾

23 有關法定預算之敘述，下列何者錯誤？
(A)維持法定機關運作之經費，不得停止執行
(B)執行法定職務之經費，不得停止執行
(C)預算經費涉及國家重大政策之變更者，不得停止執行
(D)因國家重大政策變更因而停止執行預算者，應使立法院有參與決策權

24 依司法院大法官解釋意旨，下列何者係屬對於憲法第 18 條所保障應考試服公職權之違憲限制？
(A)要求原設籍大陸地區人民，須在臺灣地區設籍滿十年始有擔任公職之資格
(B)曾受刑之宣告者，不得報考國防部預備士官班之招生簡章規定
(C)專門職業及技術人員考試應試科目有一科成績為零分即不予及格之規定
(D)禁止公務員於離職後三年內，擔任與其離職前五年內之職務直接相關之營利事業特定職務

25 一般論述「雙首長制」時，往往以那一國家憲法為例？
(A)法國第五共和憲法 (B)美國憲法 (C)日本國憲法 (D)德國基本法

26 依憲法增修條文之規定，採政黨比例代表方式選出之立法委員係為：
(A)僑居國外國民立法委員與山地原住民立法委員
(B)平地原住民立法委員與山地原住民立法委員
(C)全國不分區立法委員與邊疆民族立法委員
(D)全國不分區立法委員與僑居國外國民立法委員

27 依憲法增修條文第 8 條之規定，下列有關立法委員報酬或待遇之敘述何者正確？
(A)立法委員不得調整其報酬或待遇
(B)立法委員得無條件以法律單獨增加其報酬或待遇
(C)立法委員之報酬或待遇，如係年度通案調整時，得自本屆起實施
(D)立法委員增加報酬或待遇之規定，應一律自次屆起實施

28 行政院對於立法院議決之法案，如認為有窒礙難行時，行政院可經總統之核可退回覆議，覆議時立法院應如何表決才能維持原決議？
(A)全體立法委員至少二分之一以上之決議 (B)全體立法委員至少三分之二以上之決議
(C)全體立法委員至少四分之三以上之決議 (D)全體立法委員至少五分之四以上之決議

29 每屆立法委員任期屆滿時，尚未議決之議案，下屆不予繼續審議，但何種類型議案不受此限制？
(A)決算案 (B)人事案 (C)修憲案 (D)條約案

30 依司法院釋字第 702 號解釋，關於教師法就行為不檢有損師道，不得聘任為教師之規定，下列敘述何者正確？
(A)行為不檢有損師道之要件，意義難以理解，受規範之教師亦無法預見，已違反法律明確性原則而屬違憲
(B)行為不檢有損師道而剝奪教職之規定，無法達成改善國民整體素質之目的
(C)教師因行為不檢有損師道得予以解聘、停聘與不續聘，不符合信賴保護原則
(D)行為不檢有損師道，禁止終身再任教職，手段過當，違反比例原則

31 依據憲法增修條文之規定，關於司法院大法官之任期，下列敘述何者正確？
(A)不得連任 (B)只能連任一次
(C)可以連選連任，無次數之限制 (D)大法官是終身職，無任期之限制

32 依司法院釋字第 530 號解釋，司法自主性與司法行政監督權之行使，均應以維護下列何者為目標？
(A)國家高權 (B)審判獨立 (C)國家安全 (D)公共利益

33 關於人民得以之為聲請釋憲對象者，下列敘述何者錯誤？
(A)確定終局裁判所適用之私人契約條款 (B)確定終局裁判所適用之地方自治條例
(C)確定終局裁判所適用之判例 (D)確定終局裁判所適用之最高法院決議

34 下列何者無須經考試院依法考選銓定？
(A)公務人員任用資格 (B)專門職業人員執業資格
(C)公務機關雇員之任用資格 (D)專門技術人員執業資格

35 依司法院釋字第 325 號解釋，修憲後監察院已不具民主國家國會之地位，但仍有下列何項權力？
(A)覆議權 (B)調查權 (C)統帥權 (D)彈劾總統權

36 監察院認為被彈劾人之違法行為涉及刑事責任者，應如何處理？
(A)向懲戒機關提出彈劾案，並逕送司法機關依法辦理
(B)先送司法機關依法辦理，於檢察官起訴後，向懲戒機關提出彈劾案
(C)先送司法機關依法辦理，於法院一審判決有罪後，向懲戒機關提出彈劾案
(D)先送司法機關依法辦理，於法院判決有罪確定後，向懲戒機關提出彈劾案

37 地方政府民選首長之行為有違法失職之情事時，準用下列何者之懲戒規定？
(A)政務人員 (B)事務官 (C)民意代表 (D)法官

38 人民命名自由之依據為：
(A)意見自由 (B)思想自由 (C)藝術自由 (D)人格發展自由

39 公民投票法規定，下列何種事項不得作為公民投票之提案？
(A)國防事務 (B)外交事務 (C)教育政策 (D)預算

40 下列何項權利屬於營業自由之類型？
(A)商業廣告自由 (B)講學自由 (C)人身自由 (D)宗教結社自由

41 Search _____ is a written order signed by a judge authorizing a police officer to conduct a search of a specified place and seize the evidences related to a crime.
(A) wanted (B) warrant (C) regulation (D) authority

42 Clearly, information technologies in policing nowadays have assumed a new and more _____ role.
(A) insignificant (B) vital (C) minor (D) reactive

43 A suspect of an assault case is being ____ at the local Criminal Investigation Squadron to find out the details and evidences of the case.
(A) interrogated (B) insisted (C) confiscated (D) constricted

44 Forensic pathologist performs legal ____ on a body to determine what caused a person's death in a crime case.
(A) execution (B) oppression (C) treatment (D) autopsy

45 A police officer is testing the driver to see if he is driving under the ____ of alcohol.
(A) influence (B) intoxicated (C) irregularity (D) infrastructure

46 During the traffic ____, people would expect police to regulate the flow of traffic and hopefully to get back home soon.
(A) issue (B) jam (C) problem (D) estimation

47 In this car accident, if the victim suffers minor injuries, your driver's license will be ____ for two years according to the traffic regulation.
(A) submitted (B) renewed (C) suspended (D) contradicted

48 Indictment is the formal written ____ of a crime, made by a grand jury and presented to a court for prosecution against the suspicious people.
(A) accusation (B) summon (C) breach (D) plea

49 Although people may confess to a crime, a ____ cannot be based solely on a confession.
(A) motion (B) conviction (C) complaint (D) tryst

50 The application of technology to the community policing gave way to a process commonly ____ to as Compstat.
(A) refer (B) referred (C) referring (D) being referred

51 Crosswalks at intersection are often marked with white lines, while some crosswalks have flashing light to warn the drivers that ____ may be crossing.
(A) pedestrians (B) rioters (C) hooligans (D) gangsters

52 Randomized motor patrol ____ lowers crime nor increases the chances of catching suspects.
(A) neither (B) either (C) does (D) must

請依下文回答第 53 題至第 56 題：

The Kansas City preventive patrol experiment was a large-scale test of one of policing's most cherished doctrines: conspicuous and aggressive patrol in all areas of the community at __53__ times prevents crime and reduces the public's fear of crime. __54__ with a Police Foundation grant, this 12-month experiment __55__ geographical areas or beats covering 32 square miles into reactive, proactive and control beats to test the doctrine of conspicuous and aggressive patrol. The findings were controversial and included such data as no significant __56__ in reported crime or arrests across the three types of beat and no significant differences in security measures taken by citizens and businesses.

53 (A) a (B) what (C) which (D) all
54 (A) Participated (B) Funded (C) Decayed (D) Erased
55 (A) behaved (B) collected (C) divided (D) executed
56 (A) deviations (B) types (C) models (D) categories

請依下文回答第 57 題至第 60 題：

The mission of the prison is to protect society by __57__ offenders in the __58__ environments of prisons that provide work and other self-improvement opportunities to assist offenders in becoming __59__ citizens. Prison authorities must ensure that no escapes or disturbances occur in its facilities, and ensure the physical safety of all __60__ through the elimination of violence, predatory behavior, gang activity, and drug use.

57 (A) confine (B) confined (C) confining (D) being confined
58 (A) control (B) controlled (C) controlling (D) being controlled
59 (A) law-abiding (B) illegal (C) criminal (D) parole
60 (A) police officers (B) prosecutors (C) correctional officers (D) inmates

106年公務人員特種考試警察人員、一般警察人員考試及106年特種考試交通事業鐵路人員、退除役軍人轉任公務人員考試試題

代號：50120-50520
50720-51020
51220-51320
頁次：6－1

考 試 別：警察人員考試
等　　別：三等考試
類 科 別：行政警察人員、外事警察人員（選試英語）、刑事警察人員、公共安全人員、犯罪防治人員預防組、交通警察人員交通組、警察資訊管理人員、刑事鑑識人員、國境警察人員、警察法制人員、行政管理人員
科　　目：中華民國憲法與警察專業英文
考試時間：2小時　　座號：_____

※注意：禁止使用電子計算器。

甲、申論題部分：（25分）
㈠不必抄題，作答時請將試題題號及答案依照順序寫在申論試卷上，於本試題上作答者，不予計分。
㈡請以藍、黑色鋼筆或原子筆在申論試卷上作答。

一、英譯中：請將下列英文翻譯成中文（10分）

"Viral video" is one of those buzzwords that gets thrown around a lot. A few years ago, a video online could be considered "viral" if it hit a million views, but today, only if it gets more than 5 million views in a 3–7 day period can it be considered "viral".

二、中譯英：請將下列中文翻譯成英文（15分）

在13歲到18歲的青少年當中，有百分之二十二左右的人在學校曾遭到霸凌，而診斷出有身心障礙的孩子可能遭到霸凌或騷擾的比例大概是兩到三倍。有些地方正在辯論是否將校園霸凌判定為犯罪行為。

乙、測驗題部分：（75分）　　代號：2501
㈠本試題為單一選擇題，請選出一個正確或最適當的答案，複選作答者，該題不予計分。
㈡共60題，每題1.25分，須用2B鉛筆在試卡上依題號清楚劃記，於本試題或申論試卷上作答者，不予計分。

1 依憲法規定，考試院副院長人選之同意權屬於下列何者？
(A)總統　(B)立法院　(C)考試院　(D)監察院

2 關於司法院大法官組成憲法法庭審理政黨違憲解散案件，下列敘述何者錯誤？
(A)得向司法院聲請解散違憲政黨者為立法院
(B)憲法法庭認為聲請無理由者，應以判決駁回
(C)憲法法庭之判決有協同意見書或不同意見書者，應一併公告
(D)被宣告解散之政黨，不得成立目的相同之代替組織

3 依司法院大法官審理案件法之規定，司法院大法官作成下列何種決議所需法定人數要求最低？
(A)解釋憲法　(B)統一解釋法律及命令　(C)宣告法律牴觸憲法　(D)宣告命令牴觸憲法

4 依憲法增修條文規定，有關大法官之敘述，下列何者正確？
(A)大法官由總統提名，經監察院同意任命之
(B)司法院院長、副院長並非大法官，不納入大法官員額計算
(C)本為法學教授之大法官，不適用法官終身職待遇之規定
(D)大法官任期4年，得連任一次

5 下列立法院之委員會何者屬於特種委員會？
(A)外交及國防委員會 (B)經濟委員會 (C)修憲委員會 (D)司法及法制委員會

6 關於立法院之組織，下列敘述何者正確？
(A)立法院以院長為代表，為首長制機關
(B)立法院院長由立法委員互選產生，必須具備立法委員身分
(C)立法院院長應本公平中立原則，必須完全脫離政黨活動
(D)立法院院長得由監察院彈劾

7 依憲法本文及增修條文之規定，下列何者不屬於立法院之職權？
(A)聽取總統國情報告 (B)提出領土變更案 (C)追認緊急命令 (D)彈劾行政院院長

8 依司法院釋字第 585 號解釋，關於立法院調查權之敘述，下列何者錯誤？
(A)屬於國家機關獨立行使職權受憲法保障者，即非立法院所得調查之事物範圍
(B)可能干預行政部門有效運作之資訊，行政首長基於行政特權有決定不予公開之權力，立法院調查時應予適當尊重
(C)立法院調查權包括文件調閱權、要求相關人民或政府人員陳述證言，但不得施以強制手段
(D)即使有其必要，除非立法院制定特別法，否則不得委任非立法委員之人士就特定事項協助調查

9 下列何者並非隸屬行政院？
(A)國史館 (B)國立故宮博物院 (C)國家發展委員會 (D)中央銀行

10 總統於立法院解散後發布緊急命令，立法院應如何處理？
(A)因立法院已解散，故只能留待新任立法委員選出後加以處理
(B)立法院應由立法院院長決定是否追認
(C)立法院應於法定期限內自行集會、開議，以決定是否追認
(D)立法院應由委員連署聲請大法官解釋，以確定總統此種行為是否因違反誠信原則而違憲

11 關於總統、副總統罷免之敘述，下列何者錯誤？
(A)罷免案宣告成立之日起，任何人不得有罷免或阻止罷免之宣傳活動
(B)總統、副總統選舉、罷免訴訟，專屬中央政府所在地之高等行政法院管轄
(C)罷免案通過者，被罷免人 4 年內不得為總統、副總統候選人
(D)對於總統、副總統罷免案之提出，依法應予以被罷免人得提出答辯書之機會

12 年滿 40 歲之中華民國自由地區人民，擬向中央選舉委員會申請登記為總統、副總統參選人，下列何種方式不屬之？
(A)單一政黨單獨推薦方式 (B)二個以上政黨共同推薦方式
(C)選民連署方式 (D)繳納保證金自我推薦方式

13 關於國家安全會議以及國家安全有關大政方針之敘述，下列何者錯誤？
(A)國家安全會議為總統決定國家安全有關大政方針之諮詢機關
(B)國家安全會議以國家安全會議秘書長為會議主席
(C)國家安全會議所作成之決議，僅作為總統決策之參考
(D)總統得指定有關人員列席國家安全會議

14 依公職人員選舉罷免法之規定，下列敘述何者錯誤？
(A)現役軍人不得登記為候選人 (B)外國人不享有選舉權
(C)選舉無效之訴以選舉委員會為被告 (D)選舉無效之訴終審法院為高等行政法院

15 中華民國國民，原則上於年滿幾歲時，有依法被選舉之權？
(A)20 歲 (B)23 歲 (C)30 歲 (D)40 歲

16 依國家賠償法之規定，下列敘述何者正確？
(A)公務員於執行職務行使公權力時，因故意不法侵害人民自由或權利者，國家應負損害賠償責任，過失者不在此限
(B)公有公共設施因設置或管理有欠缺，致人民生命、身體、自由或財產受損害者，國家應負損害賠償責任
(C)國家賠償請求權，自請求權人知有損害時起，因 2 年間不行使而消滅；自損害發生時起，逾 5 年者亦同
(D)國家負損害賠償責任者，應以回復原狀為原則，例外以金錢賠償之

17 下列何人之任命，非屬行政院院長得獨立決定之人事權範圍？
(A)中央銀行總裁 (B)審計長 (C)經濟部部長 (D)內政部部長

18 行政院公民投票審議委員會委員，係由何人任命？
(A)行政院院長 (B)行政院副院長 (C)總統 (D)總統府秘書長

19 按憲法第 9 條規定：「人民除現役軍人外，不受軍事審判。」下列何者為大法官對軍事審判之主張？
(A)軍事審判機關對於軍人之犯罪應有專屬之審判權
(B)軍事審判之建制，憲法未設明文規定，得以法律定之
(C)軍人除非經終審軍事審判機關宣告無期徒刑以上之案件，否則不得向普通法院請求救濟
(D)軍事審判不須有審判獨立之保障

20 下列何種權利，應受憲法絕對之保障？
(A)居住自由 (B)財產自由 (C)內在信仰自由 (D)政治言論自由

21 依司法院大法官之解釋，個人之主體性及人格之自由發展，係基於下列何種理念，而應受憲法保障？
(A)人性尊嚴 (B)倫理道德 (C)幸福追求 (D)理性平等

22 下列何種情形，司法院大法官認為違反平等原則？
(A)祭祀公業條例施行前已存在之祭祀公業，以規約約定女子不得為派下員
(B)立法委員選舉政黨比例代表席次之分配，設有百分之五之門檻
(C)稅法規定，須扶養親屬未滿 20 歲或年滿 60 歲者始得減除免稅額
(D)稅法規定，未成立婚姻關係之異性伴侶間之相互贈與不得免徵贈與稅

23 依司法院釋字第 499 號解釋，下列何者非屬憲法修正時不得變更之基本原則？
(A)福利國原則 (B)民主共和國原則 (C)國民主權原則 (D)權力分立原則

24 依憲法增修條文第 12 條規定，憲法之修改應依據下列何種程序？
(A)監察院提案 (B)總統提案 (C)立法院複決 (D)公民投票複決

25 依據司法院大法官解釋所揭示之見解，下列何者非屬憲法第 19 條「租稅法律主義」適用之事項？
(A)納稅之稅目及稅率應以法律規定
(B)課稅原因事實之有無及有關證據之證明力
(C)不得對納稅義務人以行政命令增加稅法所無之義務
(D)租稅之優惠及減免應以法律規定

26 依地方制度法之規定，下列何種主管或首長，應依專屬人事管理法律任命？
(A)環保 (B)教育 (C)政風 (D)建築管理

27 下列何者為地方自治團體？
(A)臺灣省 (B)臺北市中正區 (C)新北市烏來區 (D)臺南市政府

28 依照憲法增修條文第 5 條之規定，司法院設置大法官幾人？
(A)9 人 (B)11 人 (C)13 人 (D)15 人

29 地方制度法第 2 條所規定之核定，其性質為何？
(A)為上級機關對地方自治團體之事後監督機制
(B)為一種觀念通知
(C)為上級政府機關對下級政府機關所陳報事項，進行實質審查之決定
(D)為下級機關依法完成法定效力後，陳報上級機關知悉

30 依據憲法規定，下列何者並非縣自治事項之範圍？
(A)銀行 (B)郵政 (C)公營事業 (D)租稅

31 我國憲法「前言」中明文提及下列何者？
(A)權力分立 (B)地方自治 (C)聯邦制度 (D)鞏固國權

32 有關法律保留原則之敘述，下列何者錯誤？
(A)法律保留原則為現代法治國原則之具體表現
(B)法律保留原則不僅規範國家與人民之關係
(C)行政與立法兩權之權限分配，不受法律保留原則之規範
(D)給付行政如涉及公共利益等重大事項，仍應有法律保留原則之適用

33 集會自由權是建立在憲法兩個原則上，一為自決原則，另一為何？
(A)民主政治原則 (B)行政權優位原則 (C)國家監督原則 (D)行政自我拘束原則

34 中央警察大學研究所碩士班入學考試簡章中，規定以有無色盲決定能否取得入學資格，下列何者與司法院大法官解釋意旨無關？
(A)該簡章規定與憲法第 7 條保障之平等權並無牴觸
(B)該簡章規定之目的係為達成重要公共利益
(C)該簡章規定與促進公益有實質關聯性
(D)該簡章規定違反比例原則

35 下列何種規定，因違反比例原則而遭司法院大法官宣告違憲？
(A)土壤及地下水污染整治法使污染行為人就該法施行前發生、施行後仍存在之污染狀況負整治義務
(B)藥師法規定藥師執業處所應以一處為限
(C)道路交通管理處罰條例於汽車駕駛人拒絕酒測時吊銷其駕駛執照、禁止其 3 年內考領駕駛執照，並吊銷其所持有各級車類駕駛執照
(D)社會秩序維護法處罰意圖得利而與人姦、宿者 3 日以下拘留或新臺幣 3 萬元以下之罰鍰

36 國軍老舊眷村改建條例第 22 條規定，針對不同意眷村改建之眷戶，主管機關得逕行註銷其眷舍居住憑證及原眷戶權益，收回房地，司法院釋字第 727 號解釋認為未違背人民下列何項權利？
(A)工作權 (B)居住遷徙自由 (C)隱私權 (D)平等權

37 依司法院釋字第 654 號解釋，關於律師接見受羈押被告之敘述，下列何者錯誤？
(A)律師接見受羈押被告時，監所一律予以監聽錄音，已逾越必要程度而侵害被告訴訟權
(B)刑事被告與律師在不受干預下充分自由溝通，才能獲得確實有效之防禦權
(C)受羈押被告與辯護人接見時，監所得予以監聽，所得之資訊並得作為審判上認定被告本案犯罪事實之證據
(D)監所為維持押所秩序必要，於律師接見受羈押被告時，予以監看而不與聞，尚未侵害訴訟權

38 依司法院大法官解釋，下列何者受勞動權之保障？
(A)組織聯誼會 (B)參加國家考試 (C)加入政黨之勞工代表 (D)組織工會

39 下列何者屬於訴訟權保障之內涵？
(A)聽審請求權 (B)證據自由順序原則 (C)三級三審級制度 (D)秘密審判請求權

40 教育部依法發布「普通高級中學課程綱要」作為編寫教科用書之標準，此不涉及憲法所保障之下列何種自由權利？
(A)思想自由 (B)教學自由 (C)受國民教育之權利 (D)人身自由

41 The name polygraph comes from the fact that the machine records several different body ____ simultaneously as the individual is questioned.
(A)responses (B)impulses (C)positions (D)organs

42 The police will need to capture demographic information to ____ crime trends.
(A)mention (B)monitor (C)mobilize (D)medicate

43 ____ is the act of a person who, on more than one occasion, follows, pursues or harasses another person, causing the victim to feel endangered or distressed.
(A)Stalking (B)Striking (C)Stealing (D)Spelling

44 All of the following are symptoms of post-traumatic stress syndrome except _____.
(A)headaches (B)nightmares (C)anxiety (D)euphoria

45 The use of science to answer legal questions is known as ____.
(A)toxicology (B)criminology (C)forensics (D)symbiosis

46 ____ is the condition of habitually using a narcotic drug having lost the power of self-control with respect to it.
(A)Addiction (B)Psychological screening
(C)Physical dependence (D)Tolerance

47 Police agencies across Michigan are going to be stepping _____ drunk driving enforcement in the coming months.
(A)of (B)for (C)to (D)up

48 Security and intelligence agencies that generally operate undercover have played an increasingly important role in combating _____, especially since the September 11 attacks in the United States in 2001.
(A)tournament (B)tourism (C)terrorism (D)territorialism

49 Many of the Pacific Ocean's island nations with only a few thousand citizens and no major industries are limited in preventing their economies from becoming staging grounds for _____ crime syndicates.
(A)transcultural (B)intercultural (C)institutional (D)transnational

50 A person can waive constitutionally provided protections against unreasonable searches and seizures and allow an officer to search home, person, and property. Such a search is known as _____.
(A)consent search (B)plain view search
(C)stop and frisk (D)search incident to an arrest

51 Policing is most often performed by the public _____ forces that patrol public spaces, often in marked cars, and whose members wear a uniform.
(A)congressional (B)constabulary (C)constitutional (D)continental

52 Methods to prevent workplace harassment include all but _____.
(A)policy development (B)negative discipline (C)training (D)supervision

請依下文回答第 53 題至第 57 題：

We take all personal crimes very seriously and will record and investigate this __53__ even if you do not want to give your details. However, you must know that the investigation and ability to __54__ the suspect(s) is severely limited if the police cannot contact you. You may specify how you are contacted and if contacting you would cause you any difficulties. We will not pass on your details without your consent and would ask you to consider giving your details __55__. Once submitted, our Contact Handlers will review the form's contents within 24 hours, __56__ the risk and take appropriate action. Please be assured that we will __57__ contact you if you have given us permission to do so.

53 (A)defense (B)detention (C)offence (D)offer

54 (A)project (B)produce (C)protect (D)prosecute

55 (A)contently (B)confidentially (C)conversely (D)consistently

56 (A)assess (B)allow (C)appoint (D)approach

57 (A)simply (B)only (C)naturally (D)barely

請依下文回答第 58 題至第 60 題：

When the New York Police Department (NYPD) was established in 1845, Mayor Isaac Varian expressed the hope that the city's peace officers would be "but a part of the citizens" rather than outsiders. To that end, each ward had its own police station, while policemen were required to live in the precinct. Local control was a political necessity of the time, but with the department established, localism began a long decline. The residency requirement was never strictly enforced, but at first, two-thirds to three-fourths of the police lived in the ward in which they worked. After the requirement was abolished in 1857, the number of local residents dropped to less than half. Regardless of the rules, practical considerations dictated living near the workplace since mass transit was limited and expensive.

58 What would be the most appropriate title for the passage？

(A)At the Heart of the Insistence (B)The Political Necessity

(C)New York City's Peace Officers (D)The Patrolman's Own Neighborhood

59 According to the passage, which of the following is **NOT** true？

(A)NYPD was established more than 170 years ago.

(B)Local control was a political necessity in the middle of 19th century.

(C)Since the residency requirement was enforced, two-thirds to three-fourths of the police lived in the ward in which they worked.

(D)The cost of transportation was one of the reasons why the police would like to live near their workplace.

60 According to the passage, what is **the most likely percentage** of the NYPD officers living in the precinct they worked in the second half of the 19th century？

(A)3/4 (B)1/4 (C)3/5 (D)4/5

107年公務人員特種考試警察人員、一般警察人員考試及
107年特種考試交通事業鐵路人員考試試題

代號：50110-50510
50710-51110
51310-51410
頁次：6－1

考 試 別：警察人員考試
等　　別：三等考試
類 科 別：行政警察人員、外事警察人員（選試英語）、刑事警察人員、公共安全人員、犯罪防治人員預防組、交通警察人員交通組、交通警察人員電訊組、警察資訊管理人員、刑事鑑識人員、國境警察人員、警察法制人員、行政管理人員
科　　目：中華民國憲法與警察專業英文
考試時間：2小時　　座號：_____

※注意：禁止使用電子計算器。

甲、申論題部分：（25分）
㈠不必抄題，作答時請將試題題號及答案依照順序寫在申論試卷上，於本試題上作答者，不予計分。
㈡請以藍、黑色鋼筆或原子筆在申論試卷上作答。

一、中翻英：（10分）

有經驗的警員都知道有效溝通的重要性，所以警員都必須知道如何溝通以達成幫民眾解決問題的目標。

二、英文作文：（15分）

當一個人進入警察人員這個體制後，常會面臨家庭和社會所帶來的壓力。請以一篇長150-200字的短文，敘述你若當了警察以後，會如何面對家庭或社會（含一般民眾）可能帶來的壓力。

乙、測驗題部分：（75分）　　代號：1501
㈠本試題為單一選擇題，請選出一個正確或最適當的答案，複選作答者，該題不予計分。
㈡共60題，每題1.25分，須用2B鉛筆在試卡上依題號清楚劃記，於本試題或申論試卷上作答者，不予計分。

1 依憲法本文之規定，下列何者為專屬「中央立法並執行」之事項？
(A)教育制度　(B)警察制度　(C)公共衛生　(D)度量衡

2 依憲法增修條文第9條之規定，有關省之規定，下列何者正確？
(A)省主席由省民選舉之
(B)「省諮議會議員」暨「省政府委員」皆由行政院院長提請總統任命之
(C)省政府委員由省主席任命之
(D)省主席任期6年

3 臺北市政府訂定臺北市產業發展獎勵補助辦法，並發布之。此辦法之性質為何？
(A)法律　(B)行政規則　(C)自治條例　(D)自治規則

4 地方自治團體立法機關議決事項無效者，下列敘述何者有誤？
(A)直轄市議會議決事項由立法院予以函告
(B)縣議會議決事項由中央各該主管機關予以函告
(C)鄉民代表會議決事項由縣政府予以函告
(D)議決自治事項與憲法、法律等規章有無牴觸發生疑義時，得聲請司法院解釋

5 依憲法增修條文第 10 條之規定，下列經費支出，何者無須優先編列？
(A)社會救助之救濟性支出 (B)國民就業之救濟性支出
(C)國民教育之經費 (D)中小型經濟事業之補助經費

6 依憲法規定，行政機關發布之行政命令，若與憲法牴觸時，其效果為何？
(A)無效 (B)得撤銷 (C)效力未定 (D)得補正

7 關於人身自由之敘述，下列何者正確？
(A)非經司法或警察機關依法定程序，不得逮捕拘禁
(B)非經司法或警察機關依法定程序，不得審問處罰
(C)人民受合法逮捕時，不得聲請法院向逮捕之機關提審
(D)人民被非法逮捕拘禁時，法院應即主動追究，不得拖延

8 銓敘部發函各機關，要求組考績委員會時，委員之任一性別比例原則上不得低於三分之一，此一函釋最直接涉及人民之何種基本權利？
(A)參政權 (B)平等權 (C)言論自由 (D)結社自由

9 依司法院釋字第 436 號解釋意旨，對現役軍人之犯罪行為得設軍事審判之特別訴訟程序，主要係基於下列何項理由？
(A)避免軍人專政 (B)強化軍人服從觀念 (C)反恐與國土安全 (D)國家安全與軍事需要

10 依司法院釋字第 535 號解釋之意旨，大法官認為警察機關執行臨檢所影響人民之權利，不包含下列何種權利？
(A)言論自由 (B)行動自由 (C)財產權 (D)隱私權

11 依司法院大法官解釋之意旨，有關人民居住遷徙自由，下列敘述何者錯誤？
(A)居住遷徙自由不包括出國之自由 (B)居住遷徙自由保障本國人入國之權利
(C)國家不得將國民驅逐出境 (D)人民之居住遷徙自由得以法律限制之

12 依司法院釋字第 490 號解釋意旨，宗教行為自由與宗教結社自由，在必要之最小限度內，仍應受下列何者之約束？
(A)地方議會決議 (B)行政命令 (C)國家相關法律 (D)習慣

13 依司法院釋字第 573 號解釋，有關宗教自由之敘述，下列何者錯誤？
(A)宗教自由係指人民有信仰與不信仰任何宗教之自由
(B)宗教自由之保障範圍包含內在信仰之自由、宗教行為之自由與宗教結社之自由
(C)國家基於保護特定宗教之發展，得對於特定宗教加以獎勵或給予優待
(D)宗教團體之內部組織結構、人事及財政管理應有自主權

14 依現行法規及大法官解釋意旨，關於集會遊行自由之敘述，下列何者正確？
(A)集會自由不分舉行之場地，都必須向警察主管機關申請或報備
(B)集會遊行應以和平方式為之
(C)集會自由權是基於自決原則與共和原則而成立
(D)多數人佇立於街頭欣賞街頭藝人表演，亦屬於集會，因此街頭藝人表演必須得到許可

15 關於徵收人民之財產，下列敘述何者錯誤？
(A)此為被徵收人為公共利益所受之特別犧牲
(B)國家如對被徵收人給予補償即不違憲
(C)立法機關對徵收補償之方法，有一定之自由形成空間
(D)徵收補償與國家賠償之依據不同

16 依司法院大法官相關解釋，對服公職權或職業自由之限制，下列何者係屬違憲？
(A)曾犯搶奪強盜罪經判決確定，不得為營業小客車駕駛
(B)公務員離職後 3 年內，不得任與先前職務直接相關之營利事業董事
(C)行為不檢有損師道之教師，得予以解聘或不續聘
(D)非視覺功能障礙之人，不得從事按摩業

17 依司法院大法官解釋意旨，關於平等原則之敘述，下列何者錯誤？
(A)平等原則強調國家權力作用之恣意禁止 (B)平等原則皆禁止優惠性差別待遇
(C)平等原則強調等則等之、不等則不等之 (D)平等原則涉及法律對於體系正義之要求

18 下列有關契約自由之敘述，何者錯誤？
(A)契約自由是民事法之基本法理，屬法律上權利
(B)契約自由是憲法第 22 條所規定的非列舉權利，亦受憲法之保障
(C)契約自由也可能涉及結社自由
(D)契約自由也可能與職業自由有關

19 「國防部國軍志願役專業預備軍士官班考選簡章」曾規定，受刑之宣告者不得報考。司法院釋字第 715 號解釋宣告此規定違憲，其理由為何？
(A)侵害人民職業自由 (B)違反法律保留原則 (C)違反平等原則 (D)違反比例原則

20 依國家賠償法第 12 條規定，損害賠償之訴除依本法規定外，適用下列何者之規定？
(A)行政訴訟法 (B)行政執行法 (C)刑事訴訟法 (D)民事訴訟法

21 憲法第 23 條規定「以上各條列舉之自由權利，除為防止妨礙他人自由，避免緊急危難，維持社會秩序或增進公共利益所必要者外，不得以法律限制之」，條文中所謂之「…必要者外，…」，依司法院大法官解釋，此所指為何？
(A)平等原則 (B)比例原則 (C)法律保留原則 (D)法律明確性原則

22 依司法院釋字第 517 號解釋意旨，關於兵役制度及其相關之兵員召集、徵集如何實施，下列敘述何者正確？
(A)行政機關得以職權命令訂定之 (B)由立法機關以法律定之
(C)行政機關得以行政規則訂定之 (D)憲法已明文規定

23 下列何者，我國憲法明定其兼具有人民「基本權利與基本義務」之雙重性質：
(A)服公職 (B)納稅 (C)服兵役 (D)受國民教育

24 關於公職人員之罷免，下列敘述何者錯誤？
(A)公職人員不論就職多久均得對其提出罷免
(B)全國不分區立法委員選舉之當選人不得罷免
(C)公職人員之罷免，得由原選舉區選舉人向選舉委員會提出罷免案
(D)公職人員罷免，由原選舉區之選舉人以無記名投票決定

25 下列關於國家安全會議之敘述，何者正確？
(A)國家安全會議設於行政院下，為總統之諮詢機關
(B)國家安全會議秘書長為國家安全會議之列席人員
(C)國家安全會議之決議，僅作為總統決策之參考
(D)國家安全會議及其所屬國家安全局，不受立法院之監督

26 下列何人發生缺位時，應由總統提名候選人，並由立法院補選產生，繼任至原任期屆滿為止？
(A)副總統 (B)行政院院長 (C)立法院院長 (D)司法院院長

27 有關總統刑事豁免權之敘述，下列何者正確？
(A)現職總統競選連任時，其競選活動受總統副總統選舉罷免法有關規定之規範，無法主張憲法第 52 條之刑事豁免權
(B)副總統為總統之備位，憲法有關總統刑事豁免權之規定於副總統亦有適用
(C)基於憲法第 52 條刑事豁免權之規定，法院對於以總統為被告之刑事案件，仍得受理起訴，但停止審判
(D)檢察機關因他人刑事案件之偵查，發現總統有犯罪嫌疑者，為避免證據湮滅，得為必要之證據保全程序，但不得限制總統之人身自由或妨礙其職權之行使

28 下列何者非屬憲法所賦予總統之職權？
(A)國家安全大政方針決定權
(B)緊急命令權
(C)核駁行政院院長向立法院所提法律案覆議之權
(D)核駁行政院院會決議之權

29 依現行憲法增修條文之規定，應以下列何種方式，對行政院院長提出不信任案？
(A)立法院院長之提議 (B)立法院全體立法委員三分之一以上連署
(C)立法院委員會之決議 (D)監察院之移送

30 依司法院釋字第 613 號解釋意旨，關於獨立機關之敘述，下列何者錯誤？
(A)獨立機關依據法律獨立行使職權，自主運作，對於責任政治毫無減損
(B)立法院得經由立法設置獨立機關，將原行政院所掌理特定領域之行政事務劃歸獨立機關行使
(C)獨立機關設立的目的係在法律規定範圍內，排除上級機關對具體個案決定之指揮與監督
(D)對於獨立機關之委員有違法情事，而情節重大，行政院院長得行使最低限度人事監督權

31 行政院得經總統之核可，將下列何者移請立法院覆議？
(A)戒嚴案 (B)大赦案 (C)條約案 (D)宣戰案

32 依據憲法本文規定，下列何者有法律案提案權？
(A)總統 (B)考試院 (C)司法院 (D)監察院

33 關於立法委員之敘述，下列何者錯誤？
(A)立法委員不得擔任行政機關首長
(B)立法委員所為之一切言論，對院外不負責任
(C)立法委員為現行犯時，不須經立法院許可，得逮捕之
(D)對立法委員之拘禁，會期中應經立法院許可

34 依憲法增修條文及立法院職權行使法相關規定，下列敘述何者正確？
(A)司法院大法官審理並提出總統彈劾案，經立法院決議通過後彈劾成立
(B)立法院提出領土變更案，經自由地區選舉人投票複決通過後生效
(C)自由地區選舉人投票提出總統罷免案，經立法院決議通過後罷免成立
(D)總統經行政院會議決議發布緊急命令，經立法院追認後生效

35 依憲法增修條文第 4 條之規定，下列敘述何者正確？
(A)立法院立法委員自第 7 屆起 113 人，任期 3 年，連選得連任
(B)立法院於每年集會時，得聽取總統國情報告
(C)立法院經總統解散後，在新選出之立法委員就職前，視同未休會
(D)全國不分區及僑居國外國民共 34 人，由政黨名單投票選舉之，由獲得 3%以上政黨選舉票之政黨依得票比率選出之

36 關於大法官之敘述，下列何者正確？
(A)司法院組織法第 4 條第 1 項設定不同資格，該資格之認定，以任命之日為準
(B)司法院之院長、副院長並為大法官，但不受任期 8 年之保障
(C)大法官之組成應考量性別平等，單一性別不得超過三分之二
(D)民國 92 年總統提名之大法官，任期均為 8 年

37 原藥師法第 11 條規定，藥師經登記領照執業者，其執業處所應以一處為限，未設任何例外規定，被司法院大法官宣告違反下列何種原則？
(A)明確性原則 (B)比例原則 (C)平等原則 (D)法律保留原則

38 依司法院大法官審理案件法第 5 條之規定，關於聲請解釋憲法之事由，下列敘述何者正確？
(A)中央或地方機關，於其行使職權，適用憲法發生疑義，或因行使職權與其他機關之職權，發生適用憲法之爭議，或適用法律與命令發生有牴觸憲法之疑義者
(B)人民或法人於其憲法上所保障之權利，遭受不法侵害，經依法定程序提起訴訟，對於確定終局裁判發生有牴觸憲法之疑義者
(C)依立法委員現有總額 1/4 以上之聲請，就其行使職權，適用憲法發生疑義，或適用法律發生有牴觸憲法之疑義者
(D)各級法院就其受理之案件，對所適用之法律或命令，確信有牴觸憲法之疑義時，得以判決停止訴訟程序，聲請大法官解釋

39 下列有關大法官解釋案件程序之敘述，何者錯誤？
(A)大法官解釋案件，應參考制憲、修憲及立法資料
(B)得依請求或逕行通知聲請人、關係人及有關機關說明
(C)得行言詞辯論
(D)應有強制代理制度

40 依司法院釋字第 547 號解釋，醫師屬於下列何種資格之人員？
(A)公職人員 (B)軍職人員 (C)技術人員 (D)專門職業人員

41 Officers shall not consume any intoxicating beverage while on _____ unless authorized by a supervisor.
(A)responsibility (B)accountability (C)capability (D)duty

42 A car driver who causes a car accident may face civil and criminal _____, depending on the circumstances.
(A)assaults (B)licenses (C)penalties (D)opposites

43 The exception derives from the interests in officer safety and evidence _____ that are typically implicated in arrest situation.
(A)preservation (B)prevention (C)distraction (D)distribution

44 _____ is a formal written accusation of a crime, which is presented to a court for prosecution against the accused person.
(A)Indictment (B)Conviction (C)Subpoena (D)Summon

45 A new form of identification relies on DNA, which carries the _____ information of each person.
(A)electric (B)genetic (C)psychological (D)mental

46 Officials said that diplomats do not enjoy _____ from criminal prosecution on charges of visa fraud.
(A)immobility (B)impediment (C)imminence (D)immunity

47 The mission of the prison is to protect society by _____ offenders in the controlled environments of prisons.
(A)confusing (B)confining (C)combining (D)combating

48 During the execution of the warrant, officer must prepare an inventory and verify the property _____, and may retain a copy.
(A)arrested (B)terminated (C)seized (D)decoded

49 After the 911 _____ attacks in the U.S., the homeland security studies have been initiated.
(A)terrorist (B)scooterist (C)psychiatrist (D)tourist

50 It is dangerous. Do not _____ the fire scene.
(A)exhibit (B)approve (C)prohibit (D)approach

51 The police officer in that case stopped a _____ car. The limit over there is 60MPH.
(A)steering (B)driving (C)boarding (D)speeding

請依下文回答第 52 題至第 55 題：

The legal doctrine of **false light** addresses people's right to not have false or misleading information, which puts them in a **false light**, made public. In other words, **it** deals with the invasion of a person's privacy by disseminating false or misleading information, rather than the gathering of information through invasion of privacy.

Walter leaves his position on the City Council to care for his wife, who has serious health problems. The small town's local newspaper prints a story about Walter's resignation, alluding to "anonymous sources" reporting Walter was a little too friendly with the administrative assistants and other women at the office. This led to talk about whether Walter had an affair. Walter, who is certainly friendly with *everyone* at the office, never had an affair, and is terribly embarrassed and indignant over the incident, and the damage to his reputation.

Because the newspaper disclosed information that painted Walter in a **false light**, he may choose to file a civil lawsuit under the tort of **false light**. In this case, the misleading information was published in the town newspaper, intentionally, with reckless disregard for the falsity of the information, in exchange for higher readership.

52 What is the purpose of the passage?
(A)To demonstrate the power of mass media. (B)To describe the personality of the victim.
(C)To analyze how an affair may happen. (D)To explain a legal concept.

53 What does **false light** mean?
(A)Publication of incorrect information. (B)Reporting news without permission.
(C)Collection of erotic photos. (D)Protecting personal privacy.

54 What does **it** in the second sentence refer to?
(A)Misleading information. (B)The legal doctrine.
(C)People's right. (D)The public.

55 According to the passage, which is true about Walter?
(A)He is a caring husband. (B)He loves to share information.
(C)He is the most popular person in the office. (D)He has been fighting against the newspaper.

請依下文回答第 56 題至第 60 題：

Juvenile delinquents are often defined as children between the ages of 10 and 17 who have committed a criminal act. There are two main types of offenders: repeat offenders and age-specific offenders. Repeat offenders are also known as "life-course __56__ offenders." These juvenile delinquents begin offending or showing other signs of antisocial behavior during adolescence. Repeat offenders continue to engage in criminal activities or aggressive behaviors __57__ after they enter adulthood. The other type of juvenile delinquent behavior, age-specific offenders, begins during adolescence. __58__ the repeat offenders, however, the behaviors of the age-specific offender ends before the minor becomes an adult. The behaviors that a juvenile shows during adolescence are often a good __59__ of the type of offender he will become. While age-specific offenders leave their delinquent behavior behind __60__ they enter adulthood, they often have more mental health problems, engage in substance abuse, and have greater financial problems than adults who were never delinquent as juveniles.

56 (A)imminent (B)persistent (C)civilian (D)humble
57 (A)quite (B)never (C)even (D)over
58 (A)To (B)For (C)Beside (D)Unlike
59 (A)indicator (B)example (C)decision (D)principle
60 (A)because (B)unless (C)when (D)or

108年公務人員特種考試警察人員、一般警察人員考試及108年特種考試交通事業鐵路人員、退除役軍人轉任公務人員考試試題

代號：50110-50510
50710-51010
51210-51310
頁次：6－1

考 試 別：警察人員考試
等　　別：三等考試
類 科 別：行政警察人員、外事警察人員（選試英語）、刑事警察人員、公共安全人員、犯罪防治人員預防組、交通警察人員交通組、警察資訊管理人員、刑事鑑識人員、國境警察人員、警察法制人員、行政管理人員
科　　目：中華民國憲法與警察專業英文
考試時間：2小時　　座號：_____

※注意：禁止使用電子計算器。

甲、申論題部分：（25分）

㈠不必抄題，作答時請將試題題號及答案依照順序寫在申論試卷上，於本試題上作答者，不予計分。
㈡請以藍、黑色鋼筆或原子筆在申論試卷上作答。

一、英譯中：請將下列英文譯為中文（10分）

The prevalence of social media has triggered many new, often anonymous, forms of violence that take place exclusively online. Cyber-bullying generally involves using the Internet to threaten, harm, or socially exclude others. The most frequent form of bullying is writing a mean comment on someone's photo or posts on social media sites.

二、中譯英：請將下列中文譯為英文（15分）

盜用身分指的是藉由盜取個資進行詐欺行為，例如申請信用卡、報稅、或是獲得醫療服務。小孩和老年人是這種詐欺行為最容易下手的受害者。要是發生在小孩身上，受害者可能在多年之後，已經成年要申請貸款時才發現身分被盜用。至於老年人，因為他們常常把個資告知醫師或照護者，結果讓自己擔著身分被盜用的風險。

乙、測驗題部分：（75分）　　代號：1501

㈠本測驗試題為單一選擇題，請選出一個正確或最適當的答案，複選作答者，該題不予計分。
㈡共60題，每題1.25分，須用2B鉛筆在試卡上依題號清楚劃記，於本試題或申論試卷上作答者，不予計分。

1 關於地方自治團體之財政，依司法院大法官解釋意旨，下列敘述何者錯誤？
(A)地方自治團體受憲法保障，其施政所需之經費負擔涉及財政自主權事項，並無法律保留原則之適用
(B)基於國家整體施政之需要，對地方負有協力義務之事項，中央得依據法律使地方分擔相關經費
(C)法律之實施須由地方負擔經費者，於立法過程中，應給予地方政府充分之參與
(D)中央對地方為補助時，立法院不得逕因地方自治團體行政機關之公務員未到會備詢，而據以為刪減或擱置中央機關對地方自治團體補助款預算之理由

2 依憲法規定，由中央立法並執行之，或交由省縣執行之事項，下列何者不屬之？
(A)警政　(B)公用徵收　(C)郵政、電信　(D)失業救濟

3 依現行制度，得聲請司法院大法官釋憲之主體，不包括下列何者？
(A)最高法院　(B)總統府
(C)臺中高等行政法院法官　(D)考試院

4 關於法官之身分保障，下列敘述何者正確？
(A)憲法上的法官，皆享有終身職保障
(B)憲法上的法官，皆享有免於停職、轉任或減俸之保障
(C)各級法院庭長職務之任免，屬於憲法上法官身分保障之範圍
(D)有關庭長之遴選及任免等相關人事行政事項，涉及法院組織，應以法律規定為宜

5 依憲法增修條文規定，關於考試院院長與考試委員，下列敘述何者錯誤？
(A)考試院院長與考試委員，由總統提名，經立法院同意任命之
(B)考試院院長由考試委員擔任
(C)考試委員之人數與任期屬法律保留事項
(D)考試委員應超出黨派，依據法律獨立行使職權

6 依司法院大法官解釋，有關憲法隱私權之敘述，下列何者錯誤？
(A)個人在公共場合之言行也受到隱私權保障
(B)個人資料之自主控制受隱私權保障
(C)檢察官若認為某人有犯罪嫌疑，且情況急迫，即得核發通訊監察書，監控其通訊
(D)受刑人對外發受之書信，仍受憲法隱私權及秘密通訊自由之保障

7 所得稅法規定，納稅義務人之子女年滿 20 歲以上，因在學校就學，受納稅義務人扶養者，於計算個人綜合所得淨額時，得減除此項扶養親屬免稅額。財政部函釋則認為：臺灣地區人民年滿 20 歲，就讀學歷未經教育部認可之大陸地區學校者，不得依上述規定列報扶養親屬免稅額。此一函釋違反下列何項原則？
(A)租稅法定主義 (B)實質課稅原則 (C)比例原則 (D)明確性原則

8 依司法院大法官解釋，關於人民應考試權，下列敘述何者正確？
(A)包括人民參加考試，取得專門職業及技術人員執業資格之權利
(B)包括人民參加國立大學研究所入學考試之權利
(C)對於應考試權之限制，應以法律為之，並不得授權行政機關另訂行政命令
(D)要求以外國學歷應牙醫師考試者，須在主管機關認可之醫療機構完成臨床實作訓練的規定，違憲

9 依司法院大法官解釋，關於工作權限制規定之審查，下列敘述何者錯誤？
(A)對於營業之方式、時間、地點所為之管制，須係為追求「公共利益」所必要者，始得為之
(B)人民選擇職業應具備之主觀條件，例如年齡、道德標準等條件，須係為追求「公共利益」所必要者，始得為之
(C)要求人民從事職業應具備一定之技能、訓練、體能等條件，須係為追求「重要之公共利益」所必要者，始得為之
(D)設定進入市場之數量限制條件，與申請執業之個人特質無關，且該條件之成就與否非該個人所能左右者，須係為追求「特別重要之公共利益」所必要者，始得為之

10 依司法院釋字第 719 號解釋意旨，政府採購得標廠商員工總人數逾 100 人者應進用一定比例原住民，未進用者令繳代金之規定未違憲。下列敘述，何者正確？
(A)相關規定涉及雇主財產權及營業自由之限制，另有保障原住民工作權之給付請求權性質
(B)得標廠商僱用員工之自由，因保障原住民權益之重要公益而應受合理之限制
(C)未獲政府採購得標廠商僱用之原住民，得請求國家提供至另一廠商工作之機會
(D)得標廠商應繳納之代金金額，其額度應達到使其未來有意願僱用原住民之程度

11 依司法院大法官解釋，關於憲法第 7 條之平等保障，下列敘述何者錯誤？
(A)於選舉制度中，保障婦女或原住民族之當選名額，與憲法第 7 條平等原則並不當然牴觸
(B)無正當理由而對相同事物為差別待遇，或對於不同事物未為合理之差別待遇，均屬違反平等原則
(C)依公營事業移轉民營條例，就原具公務人員身分之留用人員原有年資辦理結算，與平等原則尚無牴觸
(D)道路交通管理處罰條例不准曾犯特定罪名且經判決罪刑確定者，辦理營業小客車駕駛人執業登記，與平等原則不符

12 下列何者不涉及憲法保障之結社自由？
(A)法律規定審計長不得加入政黨 (B)人民團體理事長之選任產生方式
(C)法律強制律師須加入律師公會始能執業 (D)一群人於同一時間在電影院觀看電影

13 依司法院大法官解釋意旨，下列何者不受憲法第 13 條宗教自由之保障？
(A)公職人員擔任特定宗教法人之義工 (B)公立小學與宗教團體合作實施宗教課程
(C)人民向主管機關申請設立新興宗教團體 (D)公立大學宗教性學生社團向校方申請經費補助

14 依司法院大法官解釋，下列何者並不適用嚴格審查標準？
(A)對一般人民言論之「事前審查」 (B)對「新聞媒體」採訪行為之干預
(C)對言論「內容或觀點」之限制 (D)對「非視障者從事按摩業之職業自由」之限制

15 依司法院大法官解釋，國家得限制下列何種身分人民之入境自由？
(A)曾協助他人非法入出境之有戶籍人民 (B)於境內出生而僑居國外之無戶籍人民
(C)實際居住地與戶籍登記地不同之人民 (D)設籍國內但具有雙重國籍之人民

16 依司法院大法官解釋，關於憲法第 8 條人身自由之保障，下列敘述何者正確？
(A)以行政法作為限制人身自由之法律依據時，雖非刑事上之逮捕拘禁，亦僅得由具組織法上之形式「警察」為之
(B)以行政法作為限制人身自由之法律依據時，非屬刑事上之逮捕拘禁，因未涉人身自由之核心，不受比例原則之拘束
(C)以行政法作為限制人身自由之法律依據時，雖非刑事上之逮捕拘禁，仍受憲法正當法律程序之保障
(D)以行政法作為限制人身自由之法律依據時，因非屬刑事上之逮捕拘禁，均毋須法院之事前許可

17 有關憲法增修條文第 10 條第 8 項社會救助、社會福利之規定，下列敘述何者錯誤？
(A)具有憲法委託的性質
(B)立法者對如何立法實現社會福利工作，具有裁量權
(C)立法者如未立法保障社會弱勢族群之就業，可能構成違憲之立法怠惰
(D)國家對於各項社會福利工作之支出均應優先編列

18 依憲法增修條文有關基本國策之規定，下列敘述何者正確？
(A)經濟發展與環境保護應兼籌並顧，當二者衝突時，以環境保護為優先
(B)國家應扶助並保護大型經濟事業
(C)國家應促進產業升級，推動農漁業現代化，重視水資源開發利用
(D)為求市場自由化，國家對於公營金融機構之管理，不得以法律特別規定

19 依司法院大法官解釋，有關法官依據法律獨立審判，下列敘述何者正確？
(A)法官在個案審理中，得逕行拒絕適用其認為牴觸憲法之法律
(B)法官如認判例違憲，得聲請大法官解釋
(C)法官在個案審理中，得逕行拒絕適用其認為牴觸法律之法規命令
(D)法官縱認判例違憲，於審判時仍不得拒絕適用之

20 某甲因拒繳所得稅，國稅局命甲補稅，甲用盡通常救濟程序後，向司法院大法官聲請解釋。依司法院大法官解釋，以下敘述何者正確？
(A)如大法官宣告所得稅法相關規定違憲且立即失效，甲仍不得依大法官解釋而提起再審
(B)如大法官宣告所得稅法相關規定違憲且定期失效，甲仍可依大法官解釋而提起再審
(C)於大法官作成解釋前，甲就因同一法律規定而生之另一補稅事件，再聲請大法官解釋，如大法官未併案審理，後案即無從提起再審
(D)於大法官作成解釋前，甲因同一法律規定又收到另一補稅處分，得逕行向司法院大法官聲請解釋併案審理

21 依憲法增修條文規定，有關行政院，下列敘述何者錯誤？
(A)行政院院長由總統任命之
(B)行政院院長辭職或出缺時，在總統未任命行政院院長前，由行政院副院長暫行代理
(C)行政院有向立法院提出施政報告之責
(D)行政院對於立法院決議之法律案認為窒礙難行時，得移請立法院覆議，毋需經總統核可

22 下列何者應經行政院院長之副署？
(A)任免依憲法經立法院同意任命人員之命令 (B)宣告解散立法院
(C)發布大赦令 (D)召開國家安全會議

23 依憲法增修條文規定，關於監察院組織與職權，下列敘述何者錯誤？
(A)監察委員不具有言論免責權與不逮捕特權 (B)監察委員對總統無彈劾權
(C)監察委員本身不受彈劾 (D)監察院無人事同意權

24 依憲法增修條文規定，關於總統、副總統之選舉與罷免，下列敘述何者錯誤？
(A)總統、副總統候選人應聯名登記
(B)總統、副總統之當選，採相對多數
(C)總統、副總統之罷免案，經全體立法委員四分之一之提議，全體立法委員三分之二之同意後提出
(D)總統、副總統之罷免案，經中華民國自由地區全體選舉人總額三分之二以上之投票，有效票過半數同意罷免時，即為通過

25 依司法院大法官解釋，下列何者與藥害救濟制度之設置無關？
(A)生存權之保障 (B)健康權之保障
(C)社會福利救濟措施之實現 (D)財產權之保障

26 關於為新聞採訪之目的所實施之跟追行為，依司法院大法官解釋，下列敘述何者錯誤？
(A)受憲法第 22 條之一般行為自由保障 (B)受憲法第 8 條之人身自由保障
(C)受憲法第 15 條之工作權保障 (D)受憲法第 11 條之新聞採訪自由保障

27 依司法院大法官解釋，下列何者屬於人格權直接保障之範圍？
(A)更改姓名 (B)免於因罹患傳染病而受強制隔離
(C)就讀研究所 (D)表達政治意見

28 依司法院大法官解釋，國家遭遇重大變故，在夫妻隔離，相聚無期之情況下所發生之重婚事件，若仍適用民法規定予以撤銷，牴觸憲法何項權利？
(A)平等權 (B)人身自由權 (C)訴訟權 (D)婚姻自由

29 依司法院大法官解釋，下列何種權利非受憲法第 22 條之保障？
(A)相同性別之二人無法依據民法親屬篇婚姻章結婚，主張婚姻自由受侵害
(B)人民欲更改姓名未獲准許，主張其姓名權受侵害
(C)未辦理營利事業登記而經營電子遊戲場業者遭受處罰，主張營業自由受侵害
(D)經常逃學或逃家之虞犯少年，被少年法院命收容於少年觀護所，主張少年人格權受侵害

30 「高級中等以下教育階段非學校型態實驗教育實施條例」之制定，係爲保障人民下列何種權利？
(A)家長之教育選擇權 (B)結社自由 (C)工作權 (D)平等權

31 依司法院大法官解釋，有關人民納稅義務之規定，下列敘述何者正確？
(A)租稅主管機關得頒訂解釋課稅構成要件之行政規則
(B)特別公課課徵之目的與用途與租稅相同
(C)地方得制定自治法規課徵租稅，無須法律之授權
(D)無論人民所得多寡一律課徵相同金額之租稅，不違反公平課稅原則

32 依憲法及相關法律規定，下列何者不是公民投票得適用之事項？
(A)法律之創制 (B)重大政策之創制 (C)修憲案之複決 (D)領土變更案之複決

33 司法院大法官解釋曾明文承認受表意自由保障者，不包括下列何者？
(A)經營通訊傳播網路等設施 (B)要求傳播媒體提供版面或時間以表達意見
(C)為獲取利潤而對大眾散播描繪性行為之影像 (D)為抗議拆遷而躺臥於挖土機前方

34 依司法院大法官解釋，關於憲法第 8 條所要求之法官保留，下列敘述何者正確？
(A)對於人身自由加諸任何限制時，皆須事前經由法官裁定，方得為之
(B)法官保留係屬憲法要求之法定程序內涵，但僅適用於具有刑事被告身分之人
(C)人民因犯罪嫌疑遭逮捕拘禁時，逮捕拘禁之機關至遲應於 24 小時內移送至該管法院
(D)人民遭到無權責機關之逮捕拘禁，得向法院聲請追究，法院應先命逮捕拘禁機關查覆後，再依法處理

35 依憲法增修條文規定，下列何者並非國家應優先編列之支出經費?
(A)醫療健保 (B)社會救助 (C)國民就業 (D)國民教育

36 依司法院大法官解釋，關於最高司法機關發布規則之權，下列敘述何者錯誤？
(A)最高司法機關得發布命令，但不得牴觸審判獨立
(B)最高司法機關得發布規則，就審理程序有關之細節性、技術性事項為規定
(C)最高司法機關得提供司法實務上之見解，作為所屬司法機關人員執行職務之依據
(D)最高司法機關發布之命令有涉及審判上之法律見解者，法官於審判案件時受其拘束

37 以下何者非屬立法委員依法對行政權所得行使之監督範圍？
(A)個別立法委員召開公聽會揭露有毒食品，指責衛生主管機關未進行有效監督
(B)個別立法委員調閱行政院性別平等處執行性別平等之文件資料
(C)個別立法委員提出質詢
(D)個別立法委員於委員會詢問參謀總長

38 依司法院大法官解釋，關於我國獨立機關之權限運作，下列敘述何者正確？
(A)行政院基於行政一體，對所有行政院所屬機關之整體施政表現負責，但不包括獨立機關
(B)基於權力分立原則，立法院對行政院有關獨立機關之人事決定權得為一定限制，以為制衡
(C)獨立機關之首長不得由其成員互相選任產生之
(D)行政院必要時得依職權設置相當於部會層級之獨立機關

39 關於監察院之職權，下列敘述何者正確？
(A)彈劾與糾舉行使之對象與事由相同
(B)彈劾案提出後，應由被彈劾者所屬公務機關追究其法律與政治責任
(C)糾舉案通過後，若違法行為涉及刑事者，應將案件移送被糾舉人之主管長官
(D)糾正案由監察委員 1 人以上之提議，9 人以上之審查及決定

40 依憲法增修條文規定及司法院大法官解釋，有關不信任案及解散立法院，以下敘述何者正確？
(A)於立法院提出不信任案時，行政院院長即得解散立法院
(B)不信任案不得於立法院常會以外之期間提出
(C)立法院除得對行政院院長提出不信任案外，亦得罷免之
(D)總統經行政院院長之呈請，並諮詢立法院院長後，得解散立法院

41 *Chicago P. D.*, an American TV drama, shows how the uniformed cops and the Intelligence Unit work together to combat _____ crime, drug trafficking, high profile murders and beyond.
(A)organized (B)modernized (C)coordinated (D)cooperated

42 Policewomen are often found to be more capable of talking their way through difficult situations or listening to _____ of domestic violence.
(A)victims (B)criminals (C)colleagues (D)inflictors

43 Although prosecutors and judges regard criminals' confessions as important, police investigators should also search for _____ by resorting to scientific methods.
(A)verdict (B)evidence (C)sentence (D)penalty

44 The police cannot arrest someone just because they highly _____ someone might be a criminal.
(A)praise (B)pretend (C)suspect (D)evaluate

45 Surveillance camera databases are becoming _____ tools for the police to solve criminal problems.
(A)useless (B)crucial (C)disturbing (D)controversial

46 Helen, a 16-year-old girl, was walking her dog at 6 in the morning in a park when she was _____. Someone called to threaten to kill her if the ransom was not paid.
(A)identified (B)kidnapped (C)mugged (D)robbed

47 At his second trial, Syed, then 19, was _____ of first-degree murder, and sentenced to life in prison plus 30 years.
(A)announced (B)assumed (C)convicted (D)decided

48 Some police officers have suffered post-_____ stress disorder symptoms after a disaster rescue operation and seeing too many corpses.
(A)modern (B)frontier (C)deadline (D)traumatic

49 Generally, police officers take an _____ at the beginning of their careers, which affirms their standards of integrity, bravery and honor.
(A)oath (B)elevator (C)usher (D)adventure

50 Becoming a police officer doesn't rely heavily on formal education; in fact, a high school _____ is often the minimum formal education required.
(A)transcript (B)resume (C)diploma (D)autobiography

請依下文回答第 51 題至第 55 題

(CNN Business) Tesla is selling its cars with the option of "full self-driving capability," a feature that's drawing criticism from experts on self-driving technology. Experts say Tesla's full self-driving feature is really a "partial" self-driving feature that handles minor driving tasks such as keeping pace with other cars on a highway and still requires diligent ___51___oversight. To most autonomous vehicle experts, "full self-driving" means a car in which a person could safely fall asleep ___52___ the wheel and the steering wheel and pedals aren't even needed. They say the general public doesn't understand this, and misperceptions abound. A 2018 study found that 71% of drivers believed they could purchase a self-driving car today, despite no fully autonomous vehicles being available for sale. Experts warn that this lack of understanding could be deadly as humans may put too much ___53___ in systems like Tesla's, leading to crashes. Part of the problem, according to experts, is that governing bodies haven't ___54___ a definition for self-driving vehicles. Some experts tell CNN Business that the government needs to step in to prevent businesses from misleading and confusing ___55___. One says, "Tesla's use of this term is totally irresponsible."

51 (A)human (B)animal (C)mechanical (D)computer

52 (A)upon (B)beneath (C)behind (D)against
53 (A)need (B)trust (C)effort (D)obligation
54 (A)operated (B)dissolved (C)overthrown (D)standardized
55 (A)mechanics (B)pedestrians (C)consumers (D)passengers

請依下文回答第 56 題至第 60 題

"Forensic science" means applying scientific methods and processes to solving crimes. Forensic science has become an integral part of many criminal cases and convictions. The extraordinary innovations and advancements in forensic science have allowed it to become a highly developed science that involves a number of disciplines. The field of forensic science draws from a number of scientific branches, including physics, chemistry, and biology, with its focus being on the recognition, identification, and evaluation of physical evidence. These scientific experts use microscopic examining techniques, complex instruments, mathematical principles, scientific principles, and reference literature to analyze evidence as to identify both class and individual characteristics. In the past decade, they have started using laser scanners, drones and photogrammetry to obtain 3D point clouds of accidents or crime scenes. Reconstruction of an accident scene on a highway using drones involves data acquisition time of only 10-20 minutes and can be performed without shutting down traffic. The majority of forensic scientists perform their jobs within the confines of the forensic laboratory or morgue; their work may also take them outside of the laboratory and to the crime scenes, where they observe the scene and collect evidence. Forensic scientists may work for local, state and federal law enforcement agencies and government, private laboratories, and hospitals. They may also serve as independent forensic science consultants.

56 Which of the following evaluations best shows the standing of forensic science?
(A)It is a technology too complicated for the police to employ.
(B)It is the only technology the police use to solve crimes.
(C)It is nowadays helping the police a lot in solving crimes.
(D)It is used to observe criminals' behavior.

57 Which of the following best describes forensic science?
(A)It is an outdated study of science.
(B)It is a new field of study not yet well-developed.
(C)It is an old science just newly innovated.
(D)It is a science that integrates many fields of study.

58 According to the passage, which of the following statements is true?
(A)Reconstruction of an accident scene on a highway has to shut down traffic.
(B)Using drones to reconstruct an accident scene takes too much time.
(C)Reconstruction of an accident scene on a highway uses drones.
(D)Using drones to reconstruct an accident scene may frighten drivers on a highway.

59 Which of the following statements is true about forensic scientists?
(A)They only work in the laboratories to analyze evidence.
(B)They do not need to visit the crime scenes to collect evidence.
(C)They are not confined to laboratories to examine evidence.
(D)They use high technology to play 3-D computer games.

60 According to the passage, which of the following statements is NOT true?
(A)The contribution of forensic science is becoming much greater.
(B)Forensic scientists only work for government agencies.
(C)The contribution of forensic science exceeds scientific research.
(D)One possible career path for a forensic scientist is to become an independent consultant.

109年公務人員特種考試警察人員、一般警察人員考試及109年特種考試交通事業鐵路人員考試試題

代號：50110-50510
50710-51110
51310-51410
頁次：7－1

考 試 別：警察人員考試
等　　別：三等考試
類 科 別：行政警察人員、外事警察人員（選試英語）、刑事警察人員、公共安全人員、犯罪防治人員預防組、交通警察人員交通組、交通警察人員電訊組、警察資訊管理人員、刑事鑑識人員、國境警察人員、警察法制人員、行政管理人員
科　　目：中華民國憲法與警察專業英文
考試時間：2小時　　座號：_____

※注意：禁止使用電子計算器。

甲、申論題部分：(25分)
㈠不必抄題，作答時請將試題題號及答案依照順序寫在申論試卷上，於本試題上作答者，不予計分。
㈡請以藍、黑色鋼筆或原子筆在申論試卷上作答。

一、英譯中：（10分）

If the police caught the perpetrator red-handed, they will still collect evidence at the scene of the crime to support a criminal sentence. This evidence collection will include interviewing all of the potential witnesses at the scene. A site investigation will also be conducted, which may include taking pictures, measurements, taking forensic evidence, making general observations, and taking objects that may be connected to the crime.

二、中譯英：（15分）

騷擾電話是指一個人帶著惡意，透過電子通訊設備，不斷打電話或試圖接觸某人的行為。例如，接通電話後立即掛斷、講猥褻的話語，或傳送不當的電子郵件或簡訊。打騷擾電話是一種不法行為。

乙、測驗題部分：(75分)　　代號：1501
㈠本測驗試題為單一選擇題，請選出一個正確或最適當的答案，複選作答者，該題不予計分。
㈡共60題，每題1.25分，須用2B鉛筆在試卡上依題號清楚劃記，於本試題或申論試卷上作答者，不予計分。

1 下列基本權，何者受憲法絕對保障，不容國家以任何理由加以侵犯？
(A)生命權　(B)人身自由　(C)思想自由　(D)傳教自由

2 依憲法增修條文規定，國家肯定多元文化，應積極維護發展下列何者之語言及文化？
(A)新住民　(B)邊疆地區各民族　(C)少數族群　(D)原住民族

3 依司法院大法官解釋，關於人格權，下列敘述何者錯誤？
(A)人格權受憲法之保障　(B)性行為自由無涉人格權之保護
(C)姓名權為人格權之一種　(D)刑事羈押涉及人格權之侵害

4 依司法院大法官解釋，國家吊銷人民之駕駛執照，係侵害其何種基本權？
(A)憲法第8條所保障之人身自由　(B)憲法第10條所保障之遷徙自由
(C)憲法第22條所保障之一般行為自由　(D)憲法第22條所保障之人格權

5 依司法院大法官解釋，以判決命誹謗之加害人登報向被害人道歉，涉及當事人間何種基本權利之衝突？
(A)人身自由與人格權 (B)不表意自由與名譽權 (C)言論自由與訴訟權 (D)行為自由與人格權

6 依司法院大法官解釋，下列何者並非憲法保障隱私權之目的？
(A)維護人性尊嚴 (B)尊重人格自由發展 (C)個人主體性之維護 (D)個人身體自由之維護

7 依照憲法增修條文規定，副總統缺位時，應如何處理？
(A)總統應提名候選人，由公民補選 (B)由總統逕行任命新的副總統
(C)立法院應推舉副總統人選，由公民補選 (D)總統應提名候選人，由立法院補選

8 依憲法及增修條文規定，下列何者非由總統提名？
(A)司法院院長 (B)考試院院長 (C)審計長 (D)外交部部長

9 依憲法及增修條文規定，下列何者應經行政院院長副署？
(A)總統發布行政院院長之任免命令
(B)總統發布依憲法經立法院同意任命人員之任免命令
(C)總統發布解散立法院之命令
(D)總統依法公布法律

10 下列何者之任期，未因憲法增修條文而變更？
(A)正、副總統 (B)司法院大法官 (C)監察委員 (D)立法委員

11 依司法院釋字第 541 號解釋意旨及現行釋憲實務，就涉及總統職權之憲法爭議，總統府或其秘書長得否聲請司法院解釋？
(A)可以，總統府為總統行使職權之機關，得聲請司法院解釋
(B)不可以，總統府非最高行政機關，應層轉行政院向司法院聲請解釋
(C)不可以，總統府秘書長為總統幕僚長，不得以自己名義聲請司法院解釋
(D)可以，總統府秘書長為機關首長，得聲請司法院解釋

12 依據憲法及增修條文規定，立法委員之同意權，下列敘述何者錯誤？
(A)立法委員同意權之行使對象不包括行政院各部會首長
(B)立法委員同意權之行使對象不包括審計長
(C)立法委員行使同意權係憲法機關忠誠履行憲法賦予之權責
(D)立法委員同意權之行使係基於權力分立與制衡之考量所為之設計

13 關於審計長之敘述，下列何者錯誤？
(A)審計長完成決算審核後應向總統提出報告
(B)審計長由總統提名，立法院同意任命之
(C)審計長應於行政院提出決算後 3 個月內依法完成審核
(D)審計長應獨立行使職權

14 依憲法規定，關於行政院會議，下列敘述何者正確？
(A)組織成員僅限於行政院院長、副院長及各部會首長
(B)只有行政院院長有權將應行提出於立法院之法律案提出於行政院會議議決之
(C)以行政院院長為主席
(D)會議方式以法律定之

15 依憲法增修條文及司法院釋字第 443 號解釋，下列有關法律保留原則之敘述，何者錯誤？
(A)國家機關之職權與設立程序，應以法律為明確規定
(B)涉及人民生命之剝奪者，應以法律為具體明確之規定
(C)限制人民身體自由者，不得授權主管機關發布命令為補充規定
(D)給付行政措施涉及公共利益之重大事項者，應以法律或法律授權之命令為依據

16 依憲法增修條文規定，有關憲法之修改，下列敘述何者正確？
(A)公民得經連署向立法院提出憲法修正案，經立法院三分之二同意後通過
(B)立法院得提出憲法修正案，公告半年後，再經公民複決後通過
(C)公民得經連署向中央選舉委員會提出憲法修正案，經全體公民過半數同意後通過
(D)總統得向立法院提出憲法修正案，經立法院四分之三之決議後通過

17 有關基本國策之規定，下列敘述何者正確？
(A)國家維護發展原住民族語言文化，有違實質平等原則
(B)對於離島與外島地區人民提供經濟土地與社會福利事業之保障，有違平等保護
(C)促進兩性實質平等，女性應同樣有服兵役之義務
(D)國家應尊重軍人對社會貢獻，對於其退役後之就學與就業，應予以保障

18 憲法增修條文明文規定國家應提供特別保護的對象，不包括下列何者？
(A)身心障礙者 (B)退休教師 (C)退役軍人 (D)原住民族

19 依司法院大法官解釋，關於憲法第 9 條現役軍人受軍事審判之規定，下列敘述何者錯誤？
(A)基於憲法第 140 條文武分治原則，軍事審判之設置不受憲法第 80 條司法權建置之原則拘束
(B)曾在平時（非戰時）經終審軍事審判機關宣告有期徒刑以上之案件，被告應可直接向普通法院以判決違背法令為理由，請求救濟
(C)現役軍人若因軍事審判遭受冤獄，亦應得依冤獄賠償法向國家行使賠償請求權
(D)軍事審判官應享有優於一般軍官之法定身分保障

20 依司法院大法官解釋，關於居住與遷徙自由，下列敘述何者正確？
(A)受刑人在監禁期間亦附帶造成其居住與遷徙自由受到限制且無法主張該權利
(B)居住與遷徙自由屬憲法第 22 條所保障之基本權利
(C)居住與遷徙自由乃保障人民依其自由意志設定住居所、移居、遷徙、旅行之權利，但不當然及於入出國之自由
(D)憲法第 20 條規定，人民有依法律服兵役之義務，故得以法律明定，一概限制役男不得出境

21 依司法院大法官解釋，有關憲法保障之學術自由及大學自治，下列敘述何者錯誤？
(A)憲法第 11 條關於講學自由之規定，係對學術自由之制度性保障
(B)大學為考核學生學業與品行訂定有關章則，使成績未符一定標準或品行有重大偏差之學生予以退學處分，亦屬大學自治之範疇
(C)大學就研究生入學資格訂定之碩士班入學考試招生簡章，為法規命令，不得違反憲法第 23 條法律保留原則
(D)學術自由應包含研究自由、教學自由及學習自由

22 依司法院大法官解釋，關於憲法第 8 條限制人身自由之正當法律程序，下列敘述何者錯誤？
(A)凡限制人民身體自由之處置，不問其是否屬刑事被告之身分，均須踐行正當法律程序
(B)非由司法或警察機關依法定程序不得逮捕拘禁，此司法機關包含檢察機關
(C)人民被逮捕拘禁後，24 小時內必須移送法院審問，所稱法院僅指刑事法院
(D)非由司法或警察機關依法定程序不得逮捕拘禁，此警察機關包含行政執行處

23 依司法院大法官解釋意旨，有關人民集會遊行之限制，下列何者違憲？
(A)要求所有室外集會遊行應於兩日前申請許可
(B)禁止於行政院門口舉行集會
(C)因同一時間、處所、路線已有他人申請並經許可，而不許可集會之申請
(D)對於不遵從解散命令之集會負責人，依法處以罰鍰

24 依司法院大法官解釋，關於憲法第 7 條之平等保障，下列敘述何者錯誤？
(A)立法者僅課予菸商標示之義務，卻未針對其他對人體健康亦有負面影響之產品，為相同之規定，尚與平等原則無涉
(B)平等原則僅拘束立法及行政權，司法權並不受其拘束，以藉此確保其獨立性
(C)憲法第 7 條規定之「男女、宗教、種族、階級、黨派」5 種禁止歧視事由，僅屬例示，並不以此為限
(D)未使相同性別二人成立具有親密性及排他性之永久結合關係，與憲法第 7 條保障平等權之意旨不符

25 依司法院大法官解釋，下列何者非屬憲法財產權之保障範圍？
(A)徵收補償 (B)繼承遺產 (C)藥物廣告 (D)考領職業駕照

26 有關訴願權及訴訟權之敘述，下列何者錯誤？
(A)人民權利受侵害，非經訴願不得提起行政訴訟
(B)訴願為人民對行政機關之違法或不當行政處分不服之權利救濟途徑
(C)依現行制度，訴願程序為特定類型行政訴訟之前置程序
(D)訴願程序作為行使訴訟權之要件，係屬對人民訴訟權之限制

27 公務員服務法第 14 條第 1 項規定「公務員除法令所規定外，不得兼任他項公職或業務。」此一規定所限制之基本權利，不包括下列何者？
(A)結社自由 (B)行動自由 (C)服公職權 (D)工作權

28 依司法院大法官解釋，原所得稅法規定，不許薪資所得者於該年度之必要費用超過法定扣除額時，以列舉或其他方式扣除之，違反下列何項憲法原則？
(A)比例原則 (B)明確性原則 (C)平等原則 (D)合目的性原則

29 依司法院大法官解釋，有關人民之納稅義務，下列法律規定何者違憲？
(A)逾期繳納稅捐加徵滯納金 (B)滯納金不得列為費用或損失自所得額扣減
(C)就滯納金部分加徵利息 (D)就應納稅款部分加徵利息

30 依司法院釋字第 748 號解釋，下列有關同性婚姻之敘述，何者錯誤？
(A)民法未使相同性別二人得成立永久結合關係，違憲
(B)立法院必須修改民法使相同性別之兩人可以結婚
(C)立法院如未於解釋所定期限內完成修法，相同性別二人得依民法規定，持二人以上證人簽名之書面，向戶政機關辦理結婚登記
(D)以性傾向為分類所為之差別待遇，應接受較為嚴格之審查

31 依憲法增修條文規定，下列何者不屬於考試院之職權？
(A)公務人員考試之執行事項 (B)公務人員任免之執行事項
(C)公務人員銓敘之執行事項 (D)公務人員退休之執行事項

32 依司法院大法官解釋，下列有關商業性言論之管制，何者違憲？
(A)化妝品廣告之刊播，應事前申請許可
(B)對以電腦網路散布、刊登足以引誘兒童為性交易之訊息者，得科處刑罰
(C)強制於菸品容器標示尼古丁含量
(D)藥物廣告之刊播，應事前申請核准

33 依現行制度，下列何者不能直接聲請大法官解釋？
(A)行政院 (B)屏東縣議會 (C)檢察總長 (D)考試院

34 依憲法增修條文規定，關於立法委員選舉制度，下列敘述何者錯誤？
(A)直轄市、縣市立法委員之選舉採單一選舉區制
(B)平地原住民及山地原住民立法委員之選舉採單一選舉區制
(C)全國不分區及僑居國外國民代表之選舉採比例代表制
(D)區域立委選票與政黨名單選票互不影響，稱為並立式兩票制

35 依憲法增修條文規定及司法院大法官解釋，下列敘述何者正確？
(A)司法院設大法官 17 人 (B)司法院大法官為憲法上法官
(C)司法院大法官任期 9 年 (D)並為院長、副院長之大法官，亦受任期之保障

36 依司法院大法官解釋，直轄市政府辦理自治事項違背憲法時，依法應如何處理？
(A)中央各該主管機關得停止其執行
(B)中央各該主管機關得報行政院予以停止其執行
(C)由行政院逕行下命停止其執行
(D)中央各該主管機關應即聲請司法院大法官解釋

37 下列何者非地方自治權之核心？
(A)地方審計權 (B)地方組織權 (C)地方立法權 (D)地方財政權

38 依司法院釋字第 738 號解釋，各地方自治團體得依其自治條例之規定，限定電子遊戲場業之營業場所，與國中、小學、高中職學校、醫院等間，應有之距離。上述解釋，與下列何項憲法原則無關？
(A)信賴保護原則 (B)中央與地方之權限劃分原則
(C)法律保留原則 (D)比例原則

39 憲法增修條文第 10 條第 8 項規定，國家對於社會救助和國民就業等救濟性支出應優先編列預算。依司法院大法官解釋意旨，下列敘述何者正確？
(A)本條規定使用國家一詞，係要求應由中央優先編列相關支出之預算
(B)中央與地方應協力實施社會救助制度，並由中央政府負擔財政支出
(C)關於預算之數額、所占比例、編列方式等，並無立法形成自由
(D)中央得立法規定地方應分擔相關經費，但不得侵害地方財政自主權

40 關於憲法第 24 條之規定，下列敘述何者錯誤？
(A)係國家賠償之憲法依據
(B)國家賠償責任與公務員之行政責任並存
(C)憲法第 24 條之規定，具有補充基本權保障之性質
(D)得逕依憲法第 24 條規定作為國家賠償的法律基礎

41 _____ the previous email message. It was sent to you by mistake.
(A) Ignore (B) Admire (C) Enclose (D) Organize

42 It is human nature that people tend to feel _____ of lottery winners.
(A) jealous (B) backward (C) helpful (D) naughty

43 Homicide _____ are investigating the crime scene where two bodies were found.
(A) detectives (B) firefighters (C) managers (D) jewelers

44 Wheels _____ when a vehicle speeds up on a slippery road surface.
(A) spin (B) merge (C) rust (D) crack

請依下文回答第 45 題至第 49 題：

When interviewing children, interpreters can be used in many different ways, depending on the needs and the __45__ capabilities of the child. The appropriate use of an interpreter requires the __46__ that you are interviewing the child, not the interpreter. The interview should be conducted in a way that does not isolate the child at any time. Further, you should always address the child in the __47__ person when you ask a question, like Tommy, rather than Tom Peterson. In other words, do not ask the interpreter about the child, phrase your question __48__ the child can understand you. Even when asking for clarification about a response, you should always __49__ the child, not the interpreter.

45 (A) linguistic (B) dramatic (C) chaotic (D) fantastic

46 (A) recognition (B) adoration (C) imitation (D) classification

47 (A) first (B) second (C) third (D) fourth

48 (A) as if (B) even though (C) except for (D) or else

49 (A) address (B) identify (C) order (D) evaluate

50 Police: Please put your carry-on bag on the conveyor belt.
Mr. Jackson: Do I also need to put my personal electronic devices into the bin?
Police: Yes, please do. _____
(A) Put your luggage on the scale. And give me your passport and ticket.
(B) What is the purpose of your visit? Do you have anything to declare?
(C) Passengers on Flight BA910 to Seoul, please proceed to Gate 13 for boarding.
(D) Now take off your shoes and any metal accessories. And then walk through the metal detector, please.

51 Nigel Nelson, a 33-year-old naturalized American citizen, married with two sons living in Manhattan, New York, was arrested because he was found setting up a car bomb near bustling Time Square with an attempt to kill dozens of his fellow countrymen. The capture of Mr. Nelson has indicated the emergence of _____, one that worries the police.
(A) drug trafficking (B) armed robbery (C) domestic violence (D) home-grown terrorism

52 _____ has been a rampant crime occurring transnationally. Many young women in distress from East Europe have been taken abroad to more affluent countries in West Europe and forced into prostitution.
(A) Human trafficking (B) Smuggling (C) Vandalism (D) Hijacking

53 Since prison is not the solution to reducing crime rates, researchers have developed _____ to assist justice agencies to identify and manage likely offenders who might be violent toward others.
(A) social reintegration schemes (B) risk management tools
(C) community corrections (D) drug treatment programs

54 In order to increase the efficiency of the police force, many _____ systems have been employed. One of these systems involves efficient handling of the database of driver's licenses. This system can issue driver's licenses daily, prevent the false acquisition of the licenses and enforce administrative punishment of those who have traffic violations and so on.
(A) forensic engineering (B) information management
(C) copyright infringement (D) restraining order

55 A _____ system combining wireless, database, and applications technologies has been set up to assist the police in decreasing paperwork, increasing data accuracy, sharing knowledge and information and even providing a problem solving kit.
(A) police cruiser (B) handgun holster (C) camouflage uniform (D) mobile information

56 In recent years, people have paid much attention to the high frequency of _____. This involves the use of the Internet to create public turmoil and death threat, some of which even lead to the demolishment of a nation's economic and technological infrastructure.
(A) email hacking (B) internet fraud (C) cyberterrorism (D) child pornography

57 The National Immigration Agency has utilized information technology such as Advanced Passenger Information System (APIS) and Advanced Passenger Processing System (APPS) to monitor the likely appearance of suspected travelers and other restricted passengers in order to safeguard our national territory and _____.
(A) border security (B) crime scene (C) emergency management (D) secret service

58 The gangsters have been _____ money from Mr. Johnson, threatening to reveal to the press video-tape of his adultery.
(A) abducting (B) corrupting (C) extorting (D) hijacking

59 When the police started shooting at some of the student protestors out of their misintepretation of students' behaviors, they have been strongly criticized as enacting _____.
(A) domestic abuse (B) restorative justice (C) uniformed presence (D) excessive enforcement

60 Mr. Thompson:I feel I have been overcharged when I purchased an online game. What can I do to get my money back?
Police: _____
(A) You should think before you post any message online. Everything you do through the Internet is irretrievable.
(B) I will contact our Netsafe unit to help deal with this case about the Internet scam. Tell me exactly what happened.
(C) If you consider yourself a victim of cyberbullying, please dial immediately our hotline for help.
(D) Send us any obscene images or photos you see online so that we are able to trace the occurrence of cybercrimes.

測驗式試題標準答案

考試名稱：１００年公務人員特種考試一般警察人員考試、公務人員特種考試警察人員考試及特種考試交通事業鐵路人員考試

類科名稱：行政警察人員、外事警察人員(選試英語)、刑事警察人員、公共安全人員、犯罪防治人員預防組、交通警察人員交通組、交通警察人員電訊組、警察資訊管理人員、刑事鑑識人員、國境警察人員、警察法制人員、行政管理人員

科目名稱：中華民國憲法與警察專業英文（試題代號：2501）

題　　數：60題

標準答案：

題號	01	02	03	04	05	06	07	08	09	10	11	12	13	14	15	16	17	18	19	20
答案	B	B	C	C	D	B	A	C	A	D	B	D	B	D	B	B	A	D	D	A

題號	21	22	23	24	25	26	27	28	29	30	31	32	33	34	35	36	37	38	39	40
答案	C	A	D	D	B	A	A	C	A	A	B	A	C	C	D	A	C	A	D	B

題號	41	42	43	44	45	46	47	48	49	50	51	52	53	54	55	56	57	58	59	60
答案	A	A	B	A	A	D	C	C	B	D	B	C	A	B	D	A	B	C	D	A

題號																				
答案																				

題號																				
答案																				

備　　註：

測驗題標準答案更正

考試名稱： 101年公務人員特種考試警察人員考試、101年公務人員特種考試一般警察人員考試、101年特種考試交通事業鐵路人員考試

類科名稱： 行政警察人員、外事警察人員(選試英語)、外事警察人員(選試日語)、刑事警察人員、公共安全人員、犯罪防治人員預防組、交通警察人員交通組、交通警察人員電訊組、警察資訊管理人員、刑事鑑識人員、國境警察人員、警察法制人員、行政管理人員

科目名稱： 中華民國憲法與警察專業英文(試題代號：2501)

題　　數： 60題

標準答案：答案標註#者，表該題有更正答案，其更正內容詳見備註。

題號	01	02	03	04	05	06	07	08	09	10	11	12	13	14	15	16	17	18	19	20
答案	B	A	D	A	A	D	B	C	A	D	A	D	A	C	A	D	B	A	D	A

題號	21	22	23	24	25	26	27	28	29	30	31	32	33	34	35	36	37	38	39	40
答案	B	A	B	#	B	B	A	C	D	D	C	A	C	A	C	A	B	A	C	A

題號	41	42	43	44	45	46	47	48	49	50	51	52	53	54	55	56	57	58	59	60
答案	C	A	B	C	A	D	B	D	D	C	B	D	C	B	D	A	D	C	C	A

題號																				
答案																				

題號																				
答案																				

備　　註： 第24題答A給分。

測驗式試題標準答案

考試名稱：102年公務人員特種考試警察人員考試、102年公務人員特種考試一般警察人員考試、102年特種考試交通事業鐵路人員考試

類科名稱：刑事鑑識人員、行政警察人員、刑事警察人員、公共安全人員、國境警察人員、外事警察人員(選試英語)、交通警察人員電訊組、交通警察人員交通組、外事警察人員(選試日語)、犯罪防治人員預防組、警察資訊管理人員、警察法制人員、行政管理人員

科目名稱：中華民國憲法與警察專業英文（試題代號：2501）

題　　數：60題

標準答案：

題號	01	02	03	04	05	06	07	08	09	10	11	12	13	14	15	16	17	18	19	20
答案	B	B	A	B	D	D	C	D	C	D	C	A	C	D	C	C	A	D	A	D

題號	21	22	23	24	25	26	27	28	29	30	31	32	33	34	35	36	37	38	39	40
答案	A	B	D	A	A	B	A	B	A	C	C	A	C	D	D	B	D	A	D	B

題號	41	42	43	44	45	46	47	48	49	50	51	52	53	54	55	56	57	58	59	60
答案	D	C	C	C	A	A	D	B	C	D	D	C	B	C	D	A	A	C	B	D

題號																				
答案																				

題號																				
答案																				

備　　註：

測驗式試題標準答案

考試名稱：103年公務人員特種考試警察人員考試、103年公務人員特種考試一般警察人員考試及103年特種考試交通事業鐵路人員考試

類科名稱：公共安全人員、行政管理人員、刑事鑑識人員、交通警察人員電訊組、警察法制人員、刑事警察人員、行政警察人員、國境警察人員、外事警察人員(選試英語)、警察資訊管理人員、犯罪防治人員預防組、交通警察人員交通組

科目名稱：中華民國憲法與警察專業英文（試題代號：2501）

單選題數：60題　　單選每題配分：1.25分

複選題數：　　複選每題配分：

標準答案：

題號	第1題	第2題	第3題	第4題	第5題	第6題	第7題	第8題	第9題	第10題
答案	C	C	D	D	B	A	D	C	C	D

題號	第11題	第12題	第13題	第14題	第15題	第16題	第17題	第18題	第19題	第20題
答案	B	C	B	A	D	A	B	B	D	D

題號	第21題	第22題	第23題	第24題	第25題	第26題	第27題	第28題	第29題	第30題
答案	D	A	D	B	C	B	D	D	D	C

題號	第31題	第32題	第33題	第34題	第35題	第36題	第37題	第38題	第39題	第40題
答案	B	D	D	B	C	A	C	C	B	B

題號	第41題	第42題	第43題	第44題	第45題	第46題	第47題	第48題	第49題	第50題
答案	D	B	D	B	A	B	C	A	A	C

題號	第51題	第52題	第53題	第54題	第55題	第56題	第57題	第58題	第59題	第60題
答案	D	D	C	A	C	B	C	A	C	D

題號	第61題	第62題	第63題	第64題	第65題	第66題	第67題	第68題	第69題	第70題
答案										

題號	第71題	第72題	第73題	第74題	第75題	第76題	第77題	第78題	第79題	第80題
答案										

題號	第81題	第82題	第83題	第84題	第85題	第86題	第87題	第88題	第89題	第90題
答案										

題號	第91題	第92題	第93題	第94題	第95題	第96題	第97題	第98題	第99題	第100題
答案										

備　　註：

測驗式試題標準答案

考試名稱：104年公務人員特種考試警察人員考試、104年公務人員特種考試一般警察人員考試、104年特種考試交通事業鐵路人員考試及104年特種考試退除役軍人轉任公務人員考試

類科名稱：警察法制人員、外事警察人員(選試英語)、交通警察人員交通組、犯罪防治人員預防組、刑事鑑識人員、警察資訊管理人員、國境警察人員、公共安全人員、行政警察人員、行政管理人員、刑事警察人員

科目名稱：中華民國憲法與警察專業英文（試題代號：2501）

單選題數：60題　　單選每題配分：1.25分

複選題數：　　複選每題配分：

標準答案：

題號	第1題	第2題	第3題	第4題	第5題	第6題	第7題	第8題	第9題	第10題
答案	C	A	A	C	C	A	D	D	D	C

題號	第11題	第12題	第13題	第14題	第15題	第16題	第17題	第18題	第19題	第20題
答案	C	D	B	C	D	B	B	B	B	B

題號	第21題	第22題	第23題	第24題	第25題	第26題	第27題	第28題	第29題	第30題
答案	D	A	A	C	D	B	C	C	C	D

題號	第31題	第32題	第33題	第34題	第35題	第36題	第37題	第38題	第39題	第40題
答案	C	A	C	B	B	A	C	D	A	C

題號	第41題	第42題	第43題	第44題	第45題	第46題	第47題	第48題	第49題	第50題
答案	D	B	D	B	D	D	C	D	B	D

題號	第51題	第52題	第53題	第54題	第55題	第56題	第57題	第58題	第59題	第60題
答案	C	D	C	D	A	D	C	D	C	A

題號	第61題	第62題	第63題	第64題	第65題	第66題	第67題	第68題	第69題	第70題
答案										

題號	第71題	第72題	第73題	第74題	第75題	第76題	第77題	第78題	第79題	第80題
答案										

題號	第81題	第82題	第83題	第84題	第85題	第86題	第87題	第88題	第89題	第90題
答案										

題號	第91題	第92題	第93題	第94題	第95題	第96題	第97題	第98題	第99題	第100題
答案										

備　　註：

測驗式試題標準答案

考試名稱：105年公務人員特種考試警察人員考試、105年公務人員特種考試一般警察人員考試及105年特種考試交通事業鐵路人員考試

類科名稱：行政警察人員、警察法制人員、外事警察人員(選試英語)、警察資訊管理人員、行政管理人員、公共安全人員、刑事警察人員、刑事鑑識人員、犯罪防治人員預防組、交通警察人員交通組、國境警察人員

科目名稱：中華民國憲法與警察專業英文（試題代號：2501）

單選題數：60題　　單選每題配分：1.25分

複選題數：　　複選每題配分：

標準答案：

題號	第1題	第2題	第3題	第4題	第5題	第6題	第7題	第8題	第9題	第10題
答案	C	A	D	C	A	B	D	D	B	D

題號	第11題	第12題	第13題	第14題	第15題	第16題	第17題	第18題	第19題	第20題
答案	D	B	A	C	B	A	C	D	B	D

題號	第21題	第22題	第23題	第24題	第25題	第26題	第27題	第28題	第29題	第30題
答案	C	B	C	B	A	D	C	A	A	D

題號	第31題	第32題	第33題	第34題	第35題	第36題	第37題	第38題	第39題	第40題
答案	A	B	A	C	B	A	A	D	D	A

題號	第41題	第42題	第43題	第44題	第45題	第46題	第47題	第48題	第49題	第50題
答案	B	B	A	D	A	B	C	A	B	B

題號	第51題	第52題	第53題	第54題	第55題	第56題	第57題	第58題	第59題	第60題
答案	A	A	D	B	C	A	C	B	A	D

題號	第61題	第62題	第63題	第64題	第65題	第66題	第67題	第68題	第69題	第70題
答案										

題號	第71題	第72題	第73題	第74題	第75題	第76題	第77題	第78題	第79題	第80題
答案										

題號	第81題	第82題	第83題	第84題	第85題	第86題	第87題	第88題	第89題	第90題
答案										

題號	第91題	第92題	第93題	第94題	第95題	第96題	第97題	第98題	第99題	第100題
答案										

備　　註：

測驗式試題標準答案

考試名稱：１０６年公務人員特種考試警察人員、一般警察人員考試及１０６年特種考試交通事業鐵路人員、退除役軍人轉任公務人員考試

類科名稱：警察資訊管理人員、公共安全人員、國境警察人員、行政管理人員、刑事警察人員、犯罪防治人員預防組、刑事鑑識人員、交通警察人員交通組、行政警察人員、警察法制人員、外事警察人員（選試英語）

科目名稱：中華民國憲法與警察專業英文（試題代號：2501）

單選題數：60題　　單選每題配分：1.25分

複選題數：　　複選每題配分：

標準答案：

題號	第1題	第2題	第3題	第4題	第5題	第6題	第7題	第8題	第9題	第10題
答案	B	A	B	C	C	B	D	C	A	C

題號	第11題	第12題	第13題	第14題	第15題	第16題	第17題	第18題	第19題	第20題
答案	B	D	B	D	B	C	B	C	B	C

題號	第21題	第22題	第23題	第24題	第25題	第26題	第27題	第28題	第29題	第30題
答案	A	C	A	D	B	C	C	D	C	B

題號	第31題	第32題	第33題	第34題	第35題	第36題	第37題	第38題	第39題	第40題
答案	D	C	A	D	B	D	C	D	A	D

題號	第41題	第42題	第43題	第44題	第45題	第46題	第47題	第48題	第49題	第50題
答案	A	B	A	D	C	A	D	C	D	A

題號	第51題	第52題	第53題	第54題	第55題	第56題	第57題	第58題	第59題	第60題
答案	B	B	C	D	B	A	B	D	C	B

題號	第61題	第62題	第63題	第64題	第65題	第66題	第67題	第68題	第69題	第70題
答案										

題號	第71題	第72題	第73題	第74題	第75題	第76題	第77題	第78題	第79題	第80題
答案										

題號	第81題	第82題	第83題	第84題	第85題	第86題	第87題	第88題	第89題	第90題
答案										

題號	第91題	第92題	第93題	第94題	第95題	第96題	第97題	第98題	第99題	第100題
答案										

備　　註：

測驗式試題標準答案

考試名稱：１０７年公務人員特種考試警察人員、一般警察人員考試及１０７年特種考試交通事業鐵路人員考試

類科名稱：公共安全人員、交通警察人員電訊組、刑事警察人員、外事警察人員（選試英語）、警察法制人員、交通警察人員交通組、刑事鑑識人員、犯罪防治人員預防組、行政管理人員、行政警察人員、警察資訊管理人員、國境警察人員

科目名稱：中華民國憲法與警察專業英文（試題代號：1501）

單選題數：60題　　單選每題配分：1.25分

複選題數：　　複選每題配分：

標準答案：

題號	第1題	第2題	第3題	第4題	第5題	第6題	第7題	第8題	第9題	第10題
答案	D	B	D	A	D	A	A	B	D	A

題號	第11題	第12題	第13題	第14題	第15題	第16題	第17題	第18題	第19題	第20題
答案	A	C	C	B	B	D	B	A	D	D

題號	第21題	第22題	第23題	第24題	第25題	第26題	第27題	第28題	第29題	第30題
答案	B	B	D	A	C	A	D	D	B	A

題號	第31題	第32題	第33題	第34題	第35題	第36題	第37題	第38題	第39題	第40題
答案	C	B	B	B	B	B	B	A	D	D

題號	第41題	第42題	第43題	第44題	第45題	第46題	第47題	第48題	第49題	第50題
答案	D	C	A	A	B	D	B	C	A	D

題號	第51題	第52題	第53題	第54題	第55題	第56題	第57題	第58題	第59題	第60題
答案	D	D	A	B	A	B	C	D	A	C

題號	第61題	第62題	第63題	第64題	第65題	第66題	第67題	第68題	第69題	第70題
答案										

題號	第71題	第72題	第73題	第74題	第75題	第76題	第77題	第78題	第79題	第80題
答案										

題號	第81題	第82題	第83題	第84題	第85題	第86題	第87題	第88題	第89題	第90題
答案										

題號	第91題	第92題	第93題	第94題	第95題	第96題	第97題	第98題	第99題	第100題
答案										

備　　註：

測驗題標準答案更正

考試名稱：108年公務人員特種考試警察人員、一般警察人員考試及108年特種考試交通事業鐵路人員、退除役軍人轉任公務人員考試

類科名稱：行政警察人員、外事警察人員（選試英語）、刑事警察人員、公共安全人員、犯罪防治人員預防組、交通警察人員交通組、警察資訊管理人員、刑事鑑識人員、國境警察人員、警察法制人員、行政管理人員

科目名稱：中華民國憲法與警察專業英文

單選題數：60題　　單選每題配分：1.25分

複選題數：　　複選每題配分：

標準答案：答案標註#者，表該題有更正答案，其更正內容詳見備註。

題號	第1題	第2題	第3題	第4題	第5題	第6題	第7題	第8題	第9題	第10題
答案	A	C	B	D	B	C	A	A	B	B

題號	第11題	第12題	第13題	第14題	第15題	第16題	第17題	第18題	第19題	第20題
答案	D	D	B	B	B	C	D	C	C	B

題號	第21題	第22題	第23題	第24題	第25題	第26題	第27題	第28題	第29題	第30題
答案	D	C	C	D	D	B	A	D	C	A

題號	第31題	第32題	第33題	第34題	第35題	第36題	第37題	第38題	第39題	第40題
答案	A	A	D	C	A	D	B	B	A	D

題號	第41題	第42題	第43題	第44題	第45題	第46題	第47題	第48題	第49題	第50題
答案	A	A	B	C	B	B	C	D	A	C

題號	第51題	第52題	第53題	第54題	第55題	第56題	第57題	第58題	第59題	第60題
答案	A	C	B	D	C	C	D	C	C	#

題號	第61題	第62題	第63題	第64題	第65題	第66題	第67題	第68題	第69題	第70題
答案										

題號	第71題	第72題	第73題	第74題	第75題	第76題	第77題	第78題	第79題	第80題
答案										

題號	第81題	第82題	第83題	第84題	第85題	第86題	第87題	第88題	第89題	第90題
答案										

題號	第91題	第92題	第93題	第94題	第95題	第96題	第97題	第98題	第99題	第100題
答案										

備　　註：第60題答Ｂ給分。

測驗式試題標準答案

考試名稱：109年公務人員特種考試警察人員、一般警察人員考試及109年特種考試交通事業鐵路人員考試

類科名稱：外事警察人員（選試英語）、刑事警察人員、公共安全人員、刑事鑑識人員、犯罪防治人員預防組、行政警察人員、行政管理人員、國境警察人員、警察資訊管理人員、交通警察人員交通組、交通警察人員電訊組、警察法制人員

科目名稱：中華民國憲法與警察專業英文（試題代號：1501）

單選題數：60題　　單選每題配分：1.25分

複選題數：　　複選每題配分：

標準答案：

題號	第1題	第2題	第3題	第4題	第5題	第6題	第7題	第8題	第9題	第10題
答案	C	D	B	C	B	D	D	D	D	C

題號	第11題	第12題	第13題	第14題	第15題	第16題	第17題	第18題	第19題	第20題
答案	C	B	A	C	A	B	D	B	A	A

題號	第21題	第22題	第23題	第24題	第25題	第26題	第27題	第28題	第29題	第30題
答案	C	C	A	B	D	A	B	C	C	B

題號	第31題	第32題	第33題	第34題	第35題	第36題	第37題	第38題	第39題	第40題
答案	B	A	C	B	B	B	A	A	D	D

題號	第41題	第42題	第43題	第44題	第45題	第46題	第47題	第48題	第49題	第50題
答案	A	A	A	A	A	A	A	A	A	D

題號	第51題	第52題	第53題	第54題	第55題	第56題	第57題	第58題	第59題	第60題
答案	D	A	B	B	D	C	A	C	D	B

題號	第61題	第62題	第63題	第64題	第65題	第66題	第67題	第68題	第69題	第70題
答案										

題號	第71題	第72題	第73題	第74題	第75題	第76題	第77題	第78題	第79題	第80題
答案										

題號	第81題	第82題	第83題	第84題	第85題	第86題	第87題	第88題	第89題	第90題
答案										

題號	第91題	第92題	第93題	第94題	第95題	第96題	第97題	第98題	第99題	第100題
答案										

備　　註：

代號：50140-50540
50740-50940
51140
51340-51440
頁次：4－1

100年公務人員特種考試一般警察人員考試、100年公務人員特種考試警察人員考試及100年特種考試交通事業鐵路人員考試試題

等　　別：三等警察人員考試
類　　科：行政警察人員、外事警察人員（選試英語）、刑事警察人員、公共安全人員、犯罪防治人員預防組、交通警察人員交通組、交通警察人員電訊組、警察資訊管理人員、國境警察人員、警察法制人員、行政管理人員
科　　目：警察法規（包括警察法、行政執行法、社會秩序維護法、警械使用條例、集會遊行法、警察職權行使法、公務人員行政中立法）
考試時間：2 小時　　座號：＿＿＿＿＿＿

※注意： 禁止使用電子計算器。

甲、申論題部分：（50 分）

㈠不必抄題，作答時請將試題題號及答案依照順序寫在申論試卷上，於本試題上作答者，不予計分。
㈡請以藍、黑色鋼筆或原子筆在申論試卷上作答。

一、即時強制之管束，其要件於學理上可分為那幾類？請依警察職權行使法之規定，說明警察得為管束之要件為何？職權內容為何？（25 分）

二、依據警械使用條例規定，請說明警械的具體使用時機為何？應注意事項為何？並請說明警察人員執行職務合法及違法使用警械後之法律效果為何？（25 分）

乙、測驗題部分：（50 分）　　**代號：4501**

㈠本測驗試題為單一選擇題，請選出一個正確或最適當的答案，複選作答者，該題不予計分。
㈡共 25 題，每題 2 分，須用2B鉛筆在試卡上依題號清楚劃記，於本試題或申論試卷上作答者，不予計分。

1 有關警察任務之敘述，下列何者最正確？
(A)警察任務條款屬不確定法律概念，得作爲警察行使干預權之發動依據
(B)行政危害防止任務適用法定原則
(C)行政危害防止與刑事犯行追緝任務競合時，適用法益衡量原則
(D)警察協助檢察官偵查犯罪之任務，屬職務協助之性質

2 有關警察法規屬性之敘述，下列何者最正確？
(A)警察教育條例兼具組織法與行爲法之性質
(B)警察人員人事條例屬行爲法之性質
(C)警察職權行使法屬單純之組織法，並無行爲法之性質
(D)警察人員使用警械致人傷亡之費用支給標準屬救濟法之性質

3 有關警察預算之規定，下列敘述何者最正確？
(A)警察協助檢察官偵查犯罪之經費，由法務部統一編列預算
(B)直轄市警察機關經費不足時，報由內政部警政署轉請內政部核定補助
(C)警用武器彈藥之保養及修理，由使用機關自行編列預算辦理
(D)各級警察機關之武器彈藥經費，由各級政府分別編列預算辦理購置

4 依警察職權行使法相關規定，下列敘述何者最正確？
(A)其所稱警察，係指實質意義之警察
(B)其所稱警察職權，係屬具體性之措施
(C)依本法所發動之類型化職權，均須經警察機關主管長官同意後方得行使之
(D)警察合法行使職權，致人民財產遭受損失時，受損人不得請求補償

5 有關警察職權行使法之立法目的或原因，下列敘述何者最正確？
(A)本法補充警察法等警察法規於警察權限未曾明確規範之不足
(B)本法使警察職權行使之程序，符合法律優位原則
(C)本法擴大警察權限
(D)本法使警察職權行使之程序，符合法律明確性及法律保留原則

6 警察機關對違反社會秩序維護法案件之權責，下列敘述何者最正確？
(A)在地域遼闊交通不便地區，得由上級警察機關授權該管警察所、警察分駐所或警察派出所行使其管轄權
(B)專業警察機關，不得管轄違反社會秩序維護法之案件
(C)因警察人員之發現，知有違反社會秩序維護法行為之嫌疑者，應即開始調查
(D)警察機關對於違反社會秩序維護法之案件得為拘留之裁定

7 根據集會遊行法，下列有關集會、遊行時警察之作為的敘述，何者錯誤？
(A)警察人員得到場維持秩序
(B)主管機關依負責人之請求，應到場疏導交通及維持秩序
(C)主管機關對利用婚、喪、喜、慶活動集會、遊行而有違反法令之行為者，得予警告、制止或命令解散，必要時得強制驅散
(D)主管機關對經許可之集會、遊行，而有違反許可事項、許可限制事項者，應即強制驅散之

8 中央警察大學與其學生間之法律關係，下列何者屬行政契約之性質？
(A)招生簡章 (B)入學通知書 (C)入學切結書 (D)畢業證書

9 有關警察人員行政中立之規定，下列敘述何者最正確？
(A)警政署署長為政務官，故無公務人員行政中立法之適用
(B)警察人員得加入政黨，亦得兼任政黨之職務
(C)配偶參選民意代表，警察人員得為之站台，但不得助講
(D)於法定上班時間，即使請事假亦不得參加特定政黨所發起之遊行活動

10 警察人員違反行政中立，應按情節輕重予以懲戒或懲處，下列何者並非其處分之法律依據？
(A)公務人員保障法 (B)公務員懲戒法 (C)公務人員考績法 (D)警察人員人事條例

11 行政執行法第 27 條規定：「依法令或本於法令之行政處分，負有行為或不行為義務，經於處分書或另以書面限定相當期間履行，逾期仍不履行者，由執行機關依間接強制或直接強制方法執行之。」其所稱之間接強制方法，包括下列何者？
(A)代履行 (B)收取交付
(C)斷絕營業所必須之自來水、電力 (D)進入、封閉、拆除住宅

12 下列有關警察行政命令之敘述，何者最正確？

(A)爲具體性規範，屬警察行政立法行爲　(B)法規命令無須法律授權

(C)解釋性行政規則須對外發布之　(D)沒入物品處分規則屬行政規則

13 警察職權行使法第 29 條規定：「義務人或利害關係人對警察依本法行使職權之方法、應遵守之程序或其他侵害利益之情事，得於警察行使職權時，當場陳述理由，表示異議。」有關本條人民得「表示異議」之規定，下列敘述何者錯誤？

(A)強化警察即時反省及反應之能力，爲其立法目的之一

(B)保障義務人或利害關係人表示不同意見之自由權利，並具有得以即時合法排除或抗拒警察行使職權之法律效果

(C)警察認爲該異議有理由者，應立即停止或更正執行行爲；認爲無理由者，得繼續執行

(D)經義務人或利害關係人請求時，警察應將異議之理由製作紀錄交付之

14 新竹縣政府警察局竹東分局警備隊員警，於執行勤務時將民眾帶返隊部查證身分，依警察職權行使法下列敘述何者最正確？

(A)應事先經竹東分局警備隊隊長之同意，始可爲之

(B)應立即向竹東分局勤務指揮中心報告及通知該民眾指定之親友或律師

(C)應於自攔停起 5 小時內，完成查證並停止留置該民眾

(D)遇抗拒時所使用之強制力措施，不得包含對該民眾使用警銬

15 依警械使用條例暨其相關子法之規定，有關警械之定製、售賣或持有，下列敘述何者最正確？

(A)人民得依警械許可定製售賣持有管理辦法規定，申請售賣警槍

(B)警械之許可，內政部得委任警政署或地方政府辦理

(C)未經許可持有警械者，由警察機關沒入之

(D)經註銷警械執照者，其持有之警械應由地方政府給價收購

16 依警械使用條例之規定，下列有關使用警械之敘述，何者錯誤？

(A)使用警械時，如情況急迫無須出示身分證件

(B)教唆駕駛人衝撞員警之乘客，屬本條例第 11 條所稱之第三人

(C)合法使用警械致歹徒死亡，無須賠償之

(D)使用警棍指揮後，無須將經過情形，即時報告該管長官

17 依集會遊行法所爲之決定或處罰，下列敘述何者錯誤？

(A)主管機關不予許可集會之通知書，屬秩序罰

(B)對妨害合法集會遊行者處以拘役，屬行政刑罰

(C)對未親自在場主持集會之負責人處以罰鍰，屬秩序罰

(D)對不遵從解散命令之群眾予以噴水驅離，屬直接強制措施

18 下列有關公務人員行政中立規範之敘述，何者正確？
(A)依公務人員行政中立法之規定，該法未規定或其他法律另有寬鬆規定者，適用其他有關之法律
(B)公務人員行政中立法規範之對象，包括國立臺灣大學校長
(C)公務人員不得加入政黨或其他政治團體
(D)公務人員得兼任政黨或其他政治團體之職務

19 有關違反社會秩序維護法行爲之處罰，下列敘述何者最正確？
(A)行爲逾 1 個月者，不罰
(B)行爲出於過失者，不罰
(C) 12 歲以上未滿 18 歲人之行爲，得減輕處罰
(D)瘖啞人之行爲，得減輕處罰

20 警察機關依據社會秩序維護法對人民所爲之留置，下列敘述何者最正確？
(A)應在警察機關之適當辦公處所爲之；如無適當留置處所者，得改在警察機關之拘留所內執行之
(B)嫌疑人被留置後，經執行拘留者，應按已留置時數折抵拘留之期間，經執行罰鍰者，以 1 小時新臺幣 60 元折抵之
(C)對於現行違反社會秩序維護法之行爲人，得逕行通知到場；其不服通知者，得強制其到場。其留置期間之計算，應自對其訊問開始時起算之
(D)對案件情節重大，有繼續調查必要，而嫌疑人身分不明或無固定之住、居所者，得令覓保；其不能覓保者，得暫予留置，但不得逾 12 小時

21 依行政執行法所爲之管收與管束，兩者相較，下列敘述何者最正確？
(A)兩者之決定均採法官保留原則
(B)執行期限，前者不得逾 2 個月，必要時得延長之；後者不得逾 24 小時
(C)不服決定，前者得提起抗告；後者得於執行程序終結前聲明異議
(D)執行處所，前者於拘留所；後者則於留置室爲之

22 張三因涉嫌違反社會秩序維護法遭警察機關違法留置 20 小時，嗣後經裁處確定不罰，則張三得依下列何法律請求救濟？
(A)社會秩序維護法
(B)國家賠償法
(C)冤獄賠償法
(D)訴願法

23 集會遊行法與社會秩序維護法均有處以罰鍰之規定，兩者相較，下列敘述何者最正確？
(A)裁處權時效，前者爲 3 年；後者爲 2 個月
(B)執行時效均適用行政執行法之規定
(C)罰鍰逾期不繳納時，前者移送行政執行處執行；後者移送法院執行
(D)不服罰鍰之處分，均得提起訴願及行政訴訟

24 下列何種警察處分或決定，不得提起行政訴訟？
(A)中央警察大學警佐班學員遭退訓之處分
(B)依集會遊行法所爲之申復決定
(C)依社會秩序維護法單獨宣告沒入之處分
(D)依警察職權行使法所爲之損失補償決定

25 警察分局巡官遭免職處分，乃向公務人員保障暨培訓委員會提起復審，此屬下列何種行政救濟程序之性質？
(A)訴願先行程序
(B)相當訴願程序
(C)相當行政訴訟程序
(D)相當申訴程序

代號：50140-50640
50840-51040
51240
51440-51540
頁次：4－1

101年公務人員特種考試警察人員考試、101年公務人員特種考試一般警察人員考試及101年特種考試交通事業鐵路人員考試試題

等　　別：三等警察人員考試
類　　科：行政警察人員、外事警察人員（選試英語）、外事警察人員（選試日語）、刑事警察人員、公共安全人員、犯罪防治人員預防組、交通警察人員交通組、交通警察人員電訊組、警察資訊管理人員、國境警察人員、警察法制人員、行政管理人員
科　　目：警察法規（包括警察法、行政執行法、社會秩序維護法、警械使用條例、集會遊行法、警察職權行使法、公務人員行政中立法）
考試時間：2小時　　座號：＿＿＿＿＿＿

※注意：禁止使用電子計算器。

甲、申論題部分：（50分）

㈠不必抄題，作答時請將試題題號及答案依照順序寫在申論試卷上，於本試題上作答者，不予計分。
㈡請以藍、黑色鋼筆或原子筆在申論試卷上作答。

一、請依警察法及警察職權行使法規定，分別說明警察之職權為何？警察法第9條警察職權之「警察命令」為何？並請舉例說明。（25分）

二、舊社會秩序維護法第80條第1項第1款規定：「意圖營利與人姦、宿者」，「處3日以下拘留或新臺幣3萬元以下罰鍰」，此規定被大法官以何種理由宣告違憲？新法修正為「從事性交易者」，「處新臺幣3萬元以下罰鍰」，與舊法相比新法處罰之行為範圍有無變化？新法所謂「性交易」是否包含未遂？（25分）

乙、測驗題部分：（50分）　　**代號：4501**

㈠本測驗試題為單一選擇題，請選出一個正確或最適當的答案，複選作答者，該題不予計分。
㈡共25題，每題2分，須用2B鉛筆在試卡上依題號清楚劃記，於本試題或申論試卷上作答者，不予計分。

1　關於警察行爲之法律救濟，下列敘述何者最正確？

(A)交通違規人對警察機關之處罰不服時，依民國100年11月修正規定，應向地方法院行政訴訟庭提起行政訴訟

(B)不服行政執行斷水斷電措施，得向法院聲明異議

(C)人民權益因警察機關依法實施即時強制遭受損失，應於知有損失後5年內提出補償請求

(D)警察人員因過失違法行使職權致侵害人民之權利，賠償機關得向該警察人員求償

2　下列何者非屬警察機關之職權管轄業務範圍？

(A)對施用毒品者爲強制戒治　　(B)犯罪預防與犯罪調查

(C)行人交通違規之舉發與處罰　　(D)空襲防護、演習

3 依社會秩序維護法規定，地方政府得立法規劃從事性交易之區域及管理。該法制內容不包含下列何者？
(A)性交易專區之距離限制
(B)性交易服務者證照制度
(C)性交易媒合廣告經營證照制度
(D)性交易場所負責人資格限制

4 有關社會秩序維護法之處罰、救濟與執行規定，下列敘述何者最正確？
(A)沒入罰之執行，由警察機關依行政執行法規定辦理
(B)被處罰人逾期未完納罰鍰，經聲請法院易以拘留裁定前死亡，警察機關仍得依行政執行法相關規定強制執行
(C)乙於甲家中賭博，警察應將乙移由法院簡易庭依社會秩序維護法規定處罰
(D)妨害公務非屬社會秩序維護法分則編之違序種類

5 社會秩序維護法第 89 條第 2 款規定，無正當理由，跟追他人，經勸阻不聽者，處新臺幣 3 千元以下罰鍰或申誡。依司法院大法官解釋，下列敘述何者最正確？
(A)該條旨在保護個人免於身心受傷害之身體權、個人資料自主權等多種權利
(B)對記者跟追採訪行為之處罰，違反新聞自由權及比例原則
(C)對於大眾所關切之名人八卦新聞，即使不具公益性，仍屬新聞採訪者跟追採訪之正當理由
(D)該條應改以法院為裁罰機關，方符合正當法律程序原則

6 有關集會遊行活動之警察作為，下列敘述何者最正確？
(A)主管機關受理偶發性人民集會遊行之申請，其法定處理期限為 24 小時
(B)在桃園機場出境大廳聚眾遊行，應由大園警察分局受理許可申請
(C)集會不遵從解散及制止命令繼續舉行者，應處首謀者行政罰
(D)聚眾活動未經許可，主管機關應先舉牌警告，不聽從警告者，得處以罰鍰

7 對於警察准駁集會遊行之救濟規定，下列敘述何者最正確？
(A)申請集會遊行遭核駁，負責人不服，應依集會遊行法之規定，經核駁機關向其上級機關申復
(B)警察分局於許可書上記明活動舉行前須至本分局繳驗集會場所使用同意書正本，負責人對此註記不服，得單獨提起救濟
(C)負責人不服分局廢止遊行許可，得依集會遊行法之規定，向其上級機關提起訴願
(D)負責人不服分局以違反集會遊行法為由之罰鍰處分，應向該管地方政府提起訴願

8 有關行政強制執行制度之內容，下列敘述何者最正確？
(A)行政執行法關於「行政執行處」之權責事項，自民國 101 年起改由「行政執行分署」管轄
(B)行政執行官認義務人有管收必要者，應自拘提時起 24 小時內自行裁定管收
(C)因管收而致一家生計有難以維持之虞者，義務人得向法院聲請停止管收
(D)拘提、管收之聲請，應向行政法院為之

9 依據警械使用條例規定，警察人員依本條例規定合法使用警械，因致下列何者受傷、死亡或財產損失者，應由各該級政府支付醫療費、慰撫金、補償金或喪葬費？

(A)相對人 (B)責任人 (C)第三人 (D)代理人

10 有關警械使用管理法制之規定，下列敘述何者最正確？

(A)未經許可持有警銬者，應處罰鍰

(B)警槍之使用時機，屬於法律保留之事項

(C)警察合法使用警械致歹徒傷亡，政府應主動支付被害人慰撫金

(D)人民經內政部許可即得使用警械

11 有關警械持有與使用之規定，下列敘述何者最正確？

(A)私人大樓保全員依自衛槍枝管理條例規定得申請持有防暴網

(B)警察盤查遭拒，即得使用槍械

(C)警察取締違規如遭抗拒，而有受到突襲之虞時，得依規定使用警械

(D)警察人員使用警銬後，依規定不須向長官報告

12 甲經營視聽歌唱業，經警察查獲其僱用之店長乙於深夜凌晨 1 時放任 12 歲少年丙、丁、戊、己 4 人在包廂內唱歌慶生。依社會秩序維護法規定，得處罰何者？

(A)只罰甲 (B)只罰乙

(C)併罰甲及乙 (D)共同處罰甲、乙、丙、丁、戊、己

13 依據公務人員行政中立法之規定，公務人員參與政治活動的限制，下列敘述何者錯誤？

(A)不得介入黨政派系紛爭 (B)不得加入政黨

(C)不得兼任政治團體職務 (D)不得兼任公職候選人競選辦事處之職務

14 依據警察職權行使法規定，警察詢問姓名、出生資料等或令出示身分證明文件，依此顯然無法查證身分時，警察得採取許多必要措施並應符合法定程序，下列何者並非此必要措施或法定程序？

(A)得將人民移由地方法院檢察署審理 (B)得將人民帶往警察勤務處所查證

(C)帶往時非遇抗拒不得使用強制力 (D)查證時間自攔停起，不得逾 3 小時

15 依據警察職權行使法規定，警察對於已發生危害或依客觀合理判斷易生危害之交通工具，得予以攔停並採取必要措施。請問下列何者並非此法定措施之一？

(A)要求駕駛人出示相關證件 (B)開啓後車箱並進行檢查

(C)檢查引擎、車身號碼 (D)要求駕駛人接受酒測

16 依據警察職權行使法規定，警察爲下列何項任務，認對公共安全、公共秩序或個人生命、身體、自由、名譽或財產，將有危害行爲，或有觸犯刑事法律之虞者，得遴選第三人秘密蒐集其相關資料？

(A)外事案件處理 (B)交通整理 (C)防止危害或犯罪 (D)執行搜索與扣押

17 依據集會遊行法規定，室外集會、遊行之負責人，於收受主管機關不予許可之通知後，其有不服者，應於收受通知書之日起 2 日內以書面附具理由提出於原主管機關向其上級警察機關爲何救濟程序？

(A)請願 (B)訴願 (C)申訴 (D)申復

18 警察人員基於急迫需要，合理使用警械，應不得逾越必要程度，係下列何項原則之規定？

(A)信賴保護原則 (B)不當聯結禁止原則

(C)平等原則 (D)比例原則

19 依據警察職權行使法之規定，下列警察取得之資料何者原則上應於製作完成時起 1 年內銷毀？

(A)參與遊行者之現場活動資料 (B)遴選第三人秘密蒐集所得之資料

(C)治安顧慮人口之查訪資料 (D)公共場所監視錄影器所蒐集之資料

20 依據警察法規定，警察所爲之命令或處分，如有違法或不當時，人民得依法訴請下列何種救濟？

(A)民事訴訟 (B)司法院大法官解釋 (C)行政救濟 (D)立法院調查

21 依據行政執行法，義務人或利害關係人對執行命令、執行方法、應遵守之程序或其他侵害利益之情事，得於執行程序終結前，向執行機關爲下列何項救濟程序？

(A)聲明異議 (B)請願 (C)陳述意見 (D)聲請停止執行

22 依據行政執行法規定，義務人在符合一定要件下，行政執行處（或分署）得命其提供相當擔保，限期履行，並得限制其住居。請問下列何者並非屬於此種法定要件？

(A)顯有履行義務之可能，故不履行 (B)雖據實報告其財產狀況，然而財產儲存於國外

(C)顯有逃匿之虞 (D)於調查執行標的物時，對於執行人員拒絕陳述

23 甲男與乙女爲夫妻，平日住在市區 10 層樓之一公寓，某日甲發現乙有婚外情，遂與乙發生嚴重爭吵。甲表示要與乙離婚，惟乙不從，威脅要跳樓自殺，並已走到窗戶陽台，作狀要跳樓。甲遂打電話報警，當地派出所警員丙隨即趕到現場，並好言相勸乙退回屋內以策安全。從上述情節，以警察法規觀點對警察職權之論述，何者正確？

(A)基於警察公共原則，警員丙無權處理私人事務

(B)基於危害防止任務分配，只有消防人員有權處理意圖自殺事件

(C)基於警察即時強制原理，警察有權得對乙女採取管束措施

(D)基於警察保護私權任務，警察有權勸阻夫妻離婚

24 某甲商店因違反相關營業法規，經乙主管機關勒令其歇業，惟甲並不從，仍繼續營業，之後遭乙機關斷絕營業所必須之自來水與電力，此種措施之性質屬於：

(A)即時強制 (B)間接強制 (C)強制制裁 (D)直接強制

25 依據社會秩序維護法規定，下列何者非屬得減輕處罰之人？

(A)14 歲以上未滿 18 歲人 (B)滿 70 歲人

(C)低收入戶者 (D)瘖啞人

代號：50140-50640
50840-51040
51240
51440-51540
頁次：4－1

102年公務人員特種考試警察人員考試、102年公務人員特種考試一般警察人員考試及102年特種考試交通事業鐵路人員考試試題

等　　別：三等警察人員考試
類　　科：行政警察人員、外事警察人員（選試英語）、外事警察人員（選試日語）、刑事警察人員、公共安全人員、犯罪防治人員預防組、交通警察人員交通組、交通警察人員電訊組、警察資訊管理人員、國境警察人員、警察法制人員、行政管理人員
科　　目：警察法規（包括警察法、行政執行法、社會秩序維護法、警械使用條例、集會遊行法、警察職權行使法、公務人員行政中立法）
考試時間：2小時　　座號：_____

※注意：禁止使用電子計算器。

甲、申論題部分：（50分）

㈠不必抄題，作答時請將試題題號及答案依照順序寫在申論試卷上，於本試題上作答者，不予計分。
㈡請以藍、黑色鋼筆或原子筆在申論試卷上作答。

一、某校園遭醉漢A闖入，造成師生恐慌，該校所屬駐衛警察隊隊員B，依校長指示，持用學校配發之警棍制服A，並通報警方處理。請依警械使用條例及相關規定分析，B持有警棍之法律依據為何？又若其使用警棍致A受傷，法律責任如何？（25分）

二、甲警員接獲A銀行報案，稱乙於該銀行二樓因故大聲與行員爭吵，涉滋擾並妨礙該分行營業，因事態未明，甲遂荷槍實彈攜帶警械前往處理，並查證乙身分。甲考量銀行為公眾得出入場所及其他民眾之權益，A與乙尚有爭執情形下，請乙下樓離開該分行，至警局依法處理。但乙於下樓時，不慎由樓梯摔落，經救護車送至醫院治療，所幸僅局部皮肉擦傷。乙不服甲上述處理程序侵害其自由，並造成其損害，提起國家賠償。試分析其主張是否有理由。（25分）

乙、測驗題部分：（50分）　　**代號：4501**

㈠本測驗試題為單一選擇題，請選出一個正確或最適當的答案，複選作答者，該題不予計分。
㈡共25題，每題2分，須用2B鉛筆在試卡上依題號清楚劃記，於本試題或申論試卷上作答者，不予計分。

1　依違反社會秩序維護法案件處理辦法規定，下列何者正確？
(A)本法第26條所稱再有違反本法行為者，係以前後兩次行為均違反本法同一條款之規定而言
(B)本法所稱深夜，係指凌晨0時至5時而言
(C)本法第72條第3款所稱噪音，係指噪音管制法令規定之管制標準以外，具有持續性而足以妨害他人生活安寧之聲音
(D)依本法第8條第2項、第3項或第9條第2項、第3項規定責由法定代理人、監護人或其他相當之人加以管教或監護者，得以口頭或書面通知之

2　下列所稱「警察」，何者係屬學理上所謂廣義或實質之警察概念？
(A)警察法第3條第1項：「警察官制、官規、教育、服制、勤務制度及其他全國性警察法制，由中央立法並執行之，或交由直轄市、縣（市）執行之。」
(B)警察職權行使法第6條：「警察於公共場所或合法進入之場所，得對於下列各款之人查證身分：…」
(C)憲法第8條第1項：「…除現行犯之逮捕由法律另定外，非經司法或警察機關依法定程序，不得逮捕拘禁。…」
(D)警械使用條例第1條第1項：「警察人員執行職務時，所使用之警械為棍、刀、槍或其他經核定之器械。」

3 有關違反社會秩序維護法之處罰加重減輕規定，下列敘述何者錯誤？
(A)過失行為不得處以拘留，並得減輕其處罰
(B)經依本法處罰執行完畢，3 個月內再有違反本法行為者，加重其處罰
(C)違反本法之行為人，於其行為未被發覺以前自首而受裁處者，減輕或免除其處罰
(D)一行為而發生二以上之結果者，從一重處罰；其違反同條款之規定者，從重處罰

4 警察人員使用警械時，下列敘述何者正確？
(A)事先應報告主管長官，但使用警棍指揮者，不在此限
(B)使用警械時，依規定須先對空鳴槍示警
(C)基於急迫需要，合理使用槍械，得逾越必要程度
(D)警察人員使用警械時，如情況急迫，得傷及歹徒致命之部位

5 有關違反社會秩序維護法行為之裁處與執行，下列敘述，何者錯誤？
(A)警察機關對於情節輕微而事實明確之違反本法案件，得不經通知、訊問逕行處分。但其處罰以新臺幣 1500 元以下罰鍰或申誡為限
(B)於非公共場所或非公眾得出入之職業賭博場所，賭博財物之案件，警察機關於訊問後，應即移送該管簡易庭裁定
(C)拘留之執行，即時起算，並以 24 小時為一日。前項執行，期滿釋放。但於 0 時至 8 時間期滿者，得經本人同意於當日 8 時釋放之
(D)裁定停止營業確定之案件，警察機關應於確定後即以執行通知單，命被處罰人於通知送達之翌日起，停止其營業。被處罰人經通知後未停止其營業者，得製作公告張貼於營業場所之明顯處或以其他適當方法強制其停業。

6 有關管束之論述，下列敘述何者錯誤？
(A)對於超過管束期間仍不能預防危害者，得經法官之許可延長保護之時間
(B)管束屬於行政執行法規定之一種即時強制方法
(C)行政機關對於實施管束時，不須先經告戒程序
(D)管束並非以促使履行義務為目的

7 有關社會秩序維護法責任之規定，下列敘述何者錯誤？
(A)違反社會秩序維護法行為，不問出於故意或過失，均應處罰
(B)滿 70 歲人違反社會秩序維護法行為，得減輕處罰
(C) 14 歲以上人違反社會秩序維護法行為，不罰
(D)瘖啞人違反社會秩序維護法行為，得減輕處罰

8 有關集會遊行法之論述，下列敘述何者錯誤？
(A)其他法律有集會遊行之規定者，優先適用之，故本法為普通法兼補充法
(B)司法院、各級法院禁制區週邊範圍，由內政部劃定公告，但不得逾 300 公尺
(C)室外集會、遊行不予許可之通知書，應載明理由及不服之救濟程序，該通知書之性質為行政處分
(D)經許可遊行之負責人，對遊行路線於使用後遺有廢棄物或污染者，應負責清理，違反者處以罰鍰

9 有關警察官制、官規之論述，下列敘述何者錯誤？
(A)有關中央與地方各級警察機關之組織編制等事項屬警察官制
(B)警監官等分為一、二、三、四階，以第一階為最高階
(C)警察官、職分立，官受保障，職得調任
(D)保安警察派駐地方執行職務時，兼受直轄市、縣（市）長指揮監督

10 依警察職權行使法之規定，下列敘述何者錯誤？
(A)警察對於經常發生犯罪案件之公共場所，應裝設監視器蒐集資料
(B)警察執行管束時，得檢查受管束人之身體及所攜帶之物
(C)本法所稱警察機關主管長官，包含警察局婦幼隊隊長
(D)警察行使職權時若未著制服，應出示證件表明身分並應告知事由

11 下列何者屬警察職權行使法第 2 條所規定之類型化具體措施？①鑑識身分 ②直接強制 ③物之扣押 ④進入住宅
(A)①②③④ (B)①②③ (C)①②④ (D)①③④

12 依警察職權行使法及警械使用條例之規定，關於警銬之使用時機，下列敘述，何者最正確？
(A)疏導群眾時 (B)違規者不聽從勸導時
(C)逮捕通緝犯時 (D)抗拒管束措施時

13 有關警察法內容之論述，下列敘述何者正確？
(A)其內容為警察職權之詳細規定
(B)警察基層人員得採警員制，其施行程序，由內政部警政署定之
(C)中央設警察大學、警察專科學校，辦理警察教育
(D)內政部執行全國警察行政，並指導監督各直轄市警政、警衛及縣（市）警衛之實施

14 依警察職權行使法及治安顧慮人口查訪辦法，下列有關治安顧慮人口查訪之敘述，何者錯誤？
(A)曾犯槍砲彈藥刀械管制條例所定製造、運輸、販賣、持有槍砲彈藥刀械之罪，經執行完畢或假釋出獄者，屬於治安顧慮人口
(B)治安顧慮人口之查訪期間，以刑執行完畢或假釋出獄後 3 年內為限。但經假釋撤銷者，其假釋期間，不列入計算
(C)警察實施查訪，應於日間為之。但與查訪對象約定者，不在此限
(D)警察查訪治安顧慮人口之行為性質上係屬於事實行為

15 依警械使用條例及相關規定，下列何者不得使用警械？
(A)經核准設置之駐衛警察 (B)服警察役之役男
(C)檢察官 (D)執行軍法警察職務之憲兵

16 依社會秩序維護法之規定，下列有關到場與留置之敘述，何者正確？
(A)對於現行違反本法之行為人，警察人員得即時制止其行為，並得逕行通知到場
(B)違反本法案件情節重大，有繼續調查必要，而嫌疑人身分不明或無固定之住、居所者，得令覓保；其不能覓保者，得暫時留置。但不得逾 24 小時
(C)違反本法嫌疑人被留置後，經執行拘留者，應按已留置時數折抵拘留之期間，經執行罰鍰者，以 1 小時新臺幣 60 元折抵之
(D)現行違反本法之行為人，經逕行通知到場或強制到場者，警察機關留置期間之計算，應自其抵達警察機關時起算

17 下列何種警察作為屬於直接強制？
(A)對於攜帶開山刀準備械鬥者，予以扣留該開山刀
(B)為了追捕飛車強盜之現行犯，攔用私人重型機車
(C)對於違規停車的車輛，駕駛人不在現場時，逕行將該車輛移置到保管場
(D)對於肇事而未經扣留之車輛，命其駕駛人即時移置車輛而不移置，致妨礙交通者，逕行移置該車輛

18 警察人員執行職務時，下列何種情形不得使用槍械？
(A)依法應逮捕、拘禁之人拒捕、脫逃時
(B)持有兇器有滋事之虞者，已受警察人員告誡拋棄，仍不聽從時
(C)執行搜索、扣押時
(D)騷動行為足以擾亂社會治安時

19 有關行政執行法規定之救濟制度，下列敘述何者錯誤？
(A)對於執行機關所為損失補償之決定不服者，得訴願及行政訴訟
(B)不服管收之裁定者，得提起抗告
(C)利害關係人對執行方法，得於執行程序終結前，向執行機關聲明異議
(D)即時強制致人民自由或財產受有特別損失時，得請求損失補償，其補償應以金錢為之

20 下列何人可擔任應經許可之室外集會、遊行之負責人？
(A)就讀臺大政治系之 19 歲大學生　(B)無中華民國國籍之留學生
(C)假釋期滿者　(D)受強制工作處分裁判確定尚未執行者

21 下列有關怠金之敘述，何者錯誤？
(A)依法令或本於法令之行政處分，負有行為義務而不為，其行為不能由他人代為履行者，依其情節輕重處新臺幣 5 千元以上 30 萬元以下怠金
(B)承上，經依前條規定處以怠金，仍不履行其義務者，執行機關得連續處以怠金
(C)依消防法第 42 條之 1 規定，使用燃氣之熱水器及配管之承裝業，未僱用領有合格證照者從事熱水器及配管之安裝者，處負責人及行為人新臺幣 1 萬元以上 5 萬元以下罰鍰，並得命其限期改善，屆期未改善者，得連續處罰或逕予停業處分。此等所謂連續處罰，其性質上係屬怠金
(D)依道路交通管理處罰條例第 24 條第 3 項規定，汽車駕駛人經測試檢定酒精濃度超過規定標準，應接受道路交通安全講習者，無正當理由，不依規定接受道路交通安全講習者，處新臺幣 1 千 8 百元。此等 1 千 8 百元之科處，其性質上係屬怠金

22 下列有關各種案件之救濟，何者敘述為正確？
(A)違反社會秩序維護法之案件經警察機關裁處者，如被處罰人不服警察機關之處分，得於處分書送達之翌日起 5 日內聲明異議。聲明異議，應以書狀敘明理由，逕向該管簡易庭為之
(B)違反社會秩序維護法第 45 條所指之案件經該管簡易庭裁處者，如受裁定人或原移送之警察機關對於簡易庭所為之裁定有所不服，得向同法院普通庭提起抗告；對於普通庭之裁定，得再行抗告
(C)對於行政強制執行之案件，義務人對執行命令、執行方法、應遵守之程序或其他侵害利益之情事，得於執行程序終結前，向執行機關聲明異議。前項聲明異議，執行機關認其有理由者，應即停止執行，並撤銷或更正已為之執行行為；認其無理由者，應於 10 日內加具意見，送直接上級主管機關於 30 日內決定之
(D)對於集會遊行法之案件，室外集會、遊行之負責人，於收受主管機關不予許可之通知後，其有不服者，應於收受通知書之日起 3 日內以書面附具理由提出於原主管機關向其上級警察機關申復。但第 12 條第 2 項情形，應於收受通知書之時起 24 小時內提出。原主管機關認為申復有理由者，應即撤銷或變更原通知；認為無理由者，應於收受申復書之日起 3 日內連同卷證檢送其上級警察機關。但第 12 條第 2 項情形，應於收受申復書之時起 12 小時內檢送。上級警察機關應於收受卷證之日起 3 日內決定，並以書面通知負責人。但第 12 條第 2 項情形，應於收受卷證之時起 12 小時內決定，並通知負責人

23 警察對於已發生危害或依客觀合理判斷易生危害之車輛，依警察職權行使法之規定，可為下列那些行為：
①攔停該車輛　②檢查車身號碼　③要求乘客出示相關證件　④要求乘客接受酒測
(A)①②③④　(B)①②③　(C)①②　(D)①③

24 依社會秩序維護法之規定，下列有關罰鍰之完納與易以拘留之敘述，何者錯誤？
(A)罰鍰應於裁處確定之翌日起 10 日內完納
(B)被處罰人依其經濟狀況不能即時完納者，得准許其於 3 個月內分期完納。但遲誤 1 期不繳納者，以遲誤當期之到期日為餘額之完納期限
(C)在罰鍰應完納期內，警察機關得聲請易以拘留
(D)在罰鍰應完納期內，被處罰人得請求易以拘留

25 下列何者並非警察職權行使法所稱須實施查訪「治安顧慮人口」之範圍？
(A)曾犯刑法第 227 條準強制性交及猥褻罪
(B)曾犯刑法第 320 條普通竊盜罪
(C)曾犯轉讓毒品罪
(D)受毒品戒治人

代號：50140-50540
50740-50940
51140、51340
51440
頁次：4－1

103年公務人員特種考試警察人員考試
103年公務人員特種考試一般警察人員考試
103年特種考試交通事業鐵路人員考試試題

等　　別：三等警察人員考試
類　　科：行政警察人員、外事警察人員（選試英語）、刑事警察人員、公共安全人員、犯罪防治人員預防組、交通警察人員交通組、交通警察人員電訊組、警察資訊管理人員、國境警察人員、警察法制人員、行政管理人員
科　　目：警察法規（包括警察法、行政執行法、社會秩序維護法、警械使用條例、集會遊行法、警察職權行使法、公務人員行政中立法）

考試時間：2小時　　座號：＿＿＿＿＿＿

※注意：禁止使用電子計算器。

甲、申論題部分：（50分）

㈠不必抄題，作答時請將試題題號及答案依照順序寫在申論試卷上，於本試題上作答者，不予計分。
㈡請以藍、黑色鋼筆或原子筆在申論試卷上作答。

一、警察法第2條規定：「警察任務為依法維持公共秩序，保護社會安全，防止一切危害，促進人民福利。」試問警察執行職務如無法律依據與法律授權時，可否依警察法第2條實施相關作為？請就學說及實務申論之。（25分）

二、司法院釋字第718號理由書揭示：「……主管機關為兼顧集會自由保障與社會秩序維持，應盱衡社會整體狀況，就集會、遊行利用公共場所或路面之時間、地點與進行方式為妥善之規劃，並就執法相關人力物力妥為配置，以協助集會、遊行得順利舉行，並使社會秩序受到影響降到最低程度。在此範圍內，立法者有形成自由，得採行事前許可或報備程序，使主管機關能取得執法必要資訊，並妥為因應。……。」試說明許可制及報備制之內涵及其區別為何？（25分）

乙、測驗題部分：（50分）　　**代號：4501**

㈠本試題為單一選擇題，請選出一個正確或最適當的答案，複選作答者，該題不予計分。
㈡共25題，每題2分，須用2B鉛筆在試卡上依題號清楚劃記，於本試題或申論試卷上作答者，不予計分。

1 依據公務人員行政中立法規定，下列何者非屬公務人員行政中立法適用或準用之對象？
(A)公立學校教師　(B)法官
(C)公營事業機構人員　(D)公立學術研究機構研究人員

2 警察於集會遊行活動期間，為防止參與者之不法行為，造成公共安全或社會秩序危害，得有資料蒐集之行為，依據警察職權行使法規定，下列敘述何者錯誤？
(A)得予攝影、錄音或以其他科技工具，蒐集現場活動資料
(B)蒐集資料之客體，限為參與者，不得及於第三人
(C)所蒐集之資料，於集會遊行活動結束後，原則上應即銷毀
(D)為調查犯罪或其他違法行為，而有保存所蒐集資料之必要者，得保存之，惟至遲應於資料製作完成時起1年內銷毀之

3 依據行政執行法規定，下列有關管收之敘述，何者正確？
(A)義務人所負之公法上金錢給付義務，因管收而免除
(B)管收期限，自管收之日起算，不得逾 2 個月
(C)行政執行分署應隨時提詢被管收人，每月不得少於 3 次
(D)管收，應由行政執行分署聲請檢察署裁定為之

4 依據行政執行法規定，下列有關即時強制補償之敘述，何者正確？
(A)損失補償，以給予金錢或同類之物為之，但以金錢補償者，以實際所受之特別損失為限
(B)損失補償，應於知有損失後，2 年內向執行機關請求之。但自損失發生後，經過 5 年者，不得為之
(C)對於執行機關所為損失補償之決定不服者，得向上級機關聲明異議，不得提起行政訴訟
(D)人民因執行機關依法實施即時強制，致其權利遭受損失時，縱使因該人民之重大過失所致，亦得請求補償

5 下列有關行政執行之敘述，何者正確？
(A)行政執行關於公法上金錢給付義務逾期不履行者，由法院執行之
(B)行政執行之時效為 3 年。行政執行之時效規定，法律有特別規定者，不適用之
(C)怠金處罰，依其情節輕重，其法定最低額為新臺幣 1 萬元，最高額為新臺幣 30 萬元
(D)行政執行應作成執行筆錄。但即時強制，有急迫情形，得以報告書代之

6 依集會遊行法規定及司法院釋字第 445、718 號解釋意旨，下列有關緊急（偶發）性集會遊行之敘述，何者錯誤？
(A)緊急性集會、遊行，實難期待俟取得許可後舉行；另偶發性集會、遊行，亦無法事先申請許可或報備
(B)緊急性集會、遊行，須事先申請許可，係法律課予人民事實上難以遵守之義務，致人民不克申請而舉行集會、遊行時，立即附隨主管機關有強制制止、命令解散之法律效果
(C)為維持社會秩序之目的，應以法律明確規範緊急性及偶發性集會、遊行，改採許可制以外相同能達成目的之其他侵害較小手段
(D)集會遊行法關於緊急性集會、遊行之申請許可規定，已屬對人民集會自由之不必要限制，有違憲之虞，應自民國 103 年 1 月 1 日失效

7 有關行政執行拍賣、鑑價、估價所支出之必要費用，移送機關應如何處理？
(A)應請義務人先行繳交
(B)應代為預納，並向義務人取償
(C)此屬原則上不收費範圍
(D)由原處分機關負擔

8 公法上金錢給付義務執行機關對義務人核發禁奢命令之項目，不包括下列何者？
(A)禁止進入特種營業場所
(B)禁止搭乘特定之交通工具
(C)禁止贈與他人一定金額以上之財物
(D)禁止每月生活費用超過一定金額

9 下列對治安顧慮人口之查訪敘述，何者正確？
(A)治安顧慮人口由戶籍地警察機關每個月實施查訪 2 次
(B)戶籍地警察機關發現查訪對象不在戶籍地時，即應列為行方不明者
(C)警察實施查訪，應約定時間、地點，要求受查訪人配合
(D)查訪項目包括查訪對象之工作、交往及生活情形

10 下列對警察進入處所救護職權之敘述，何者正確？
(A)因人民之生命、身體或隱私法益有迫切危害，非進入不能救護時
(B)得逕行進入住宅、建築物或其他處所
(C)屬於間接強制之性質
(D)依法須向法院報告及申請許可

11 下列對警察查證人民身分，得採取必要措施之敘述，何者正確？
(A)限詢問姓名、出生年月日、出生地
(B)得以實力取出其身分證明文件
(C)得搜索人、車、船及其他交通工具
(D)有明顯事實足認其有攜帶足以自殺之物，可檢查其身體

12 下列對主管機關許可室外集會、遊行，得為必要限制之敘述，何者錯誤？
(A)限制屬於行政處分之附款
(B)可對防止妨礙政府機關公務之事項為限制
(C)可對集會之訴求對象、發表議題為限制
(D)可對集會、遊行之人數、時間、處所、路線事項為限制

13 下列何者並非警察人員執行職務，得使用警刀或槍械之原因？
(A)依法令戒備意外時
(B)騷動行為足以擾亂社會治安時
(C)警察人員之身體遭受強暴時
(D)依法應拘禁之人脫逃時

14 經許可製造警銬、電氣警棍（棒）（電擊器）、防暴網之廠商，如歇業或解散，警政署應如何處理？
(A)保留其資格
(B)撤銷其許可
(C)廢止其許可
(D)附條件展延

15 下列有關警察人員人事事項之敘述，何者正確？
(A)警察官、職合一，官職得調任
(B)主要依公務人員陞遷法之規定適用，警察人員人事條例作為補充
(C)警監官等分為特、一、二、三、四階，以特階為最高階
(D)警正及警佐官等各分一、二、三、四、五階，均以第一階為最高階

16 依據社會秩序維護法規定，下列有關性交易之敘述，何者錯誤？
(A)原社會秩序維護法第 80 條第 2 項收容、習藝規定，業已刪除
(B)民國 100 年 11 月 4 日修正後之社會秩序維護法第 80 條第 1 款規定，從事性交易行為，原則上交易雙方均予處罰，但符合自治條例規定之區域及管理者，例外免罰
(C)性交易原有處罰 3 日以下拘留規定，民國 100 年 11 月 4 日修正為專處罰鍰新臺幣 3 萬元以下
(D)民國 100 年 11 月 4 日修正施行前，已依各地方政府娼妓管理自治條例管理之性交易場所，於修正施行後，不得於原地址依原自治條例之規定繼續經營

17 依據社會秩序維護法規定，下列有關拘留執行之敘述，何者錯誤？
(A)女性被拘留人，請求攜帶 3 歲子女入拘留所，得准許之。但男性被拘留人，不得請求攜帶 3 歲子女入所
(B)拘留處罰之執行，由警察機關為之。期滿釋放。但於零時至八時間期滿者，得經本人同意於當日八時釋放之
(C)拘留由該管簡易庭法官裁定。裁定拘留確定，經通知執行，無正當理由不到場者，強制其到場
(D)拘留之執行，即時起算，並以 24 小時為 1 日

18 社會秩序維護法所稱情節重大之法定審酌認定事項，不包括下列何者？
(A)犯意與企圖之程度 (B)手段與實施之程度
(C)行為破壞社會秩序之程度 (D)違反義務之程度

19 社會秩序維護法所稱裁處確定，包括下列何者？
(A)經警察機關處分之案件，受處分人未依法聲明異議，其處分自處分書送達之翌日起，至第七日期滿時確定
(B)地方法院簡易庭關於聲明異議案件之裁定，於裁定作成時確定
(C)捨棄抗告權之案件，其裁處於捨棄書狀到達受理機關或原裁處機關時確定
(D)裁處確定後，尚得提起行政訴訟

20 下列何者屬於妨害善良風俗之違序行為？
(A)於公共場所任意叫賣物品，妨礙交通，不聽禁止
(B)虐待動物，不聽勸阻
(C)於公共場所，乞討叫化不聽勸阻
(D)強買、強賣物品

21 下列何者並非屬於「特種工商業範圍表」之營業？
(A)汽機車販售業 (B)爆竹煙火業 (C)旅宿業 (D)理髮業

22 下列對於社會秩序維護法總則法例之敘述，何者正確？
(A)違反社會秩序行為之處罰，以裁處時社會秩序維護法有明文規定為限
(B)行為後社會秩序維護法有變更者，適用裁處時之規定。但裁處前之規定有利於行為人，適用最有利於行為人之規定。稱為從舊從輕原則
(C)本法規定之解散命令、檢查命令、禁止或勸阻，原則上應以書面為之
(D)稱以上、以下、以內者，不包括本數計算

23 下列對於駐衛警察之敘述，何者正確？
(A)保安警察第六總隊派駐立法院之員警，屬駐衛警察
(B)當地警察局必要時得協調駐在單位，指定駐衛警察在其鄰近地區，協助維護治安
(C)駐衛警察於其駐在單位區域內得調查、裁處違序行為
(D)駐衛警察執行勤務時，其服式、配備，由警政署定之

24 有關中央與地方警察權限之劃分，下列何者非屬由直轄市立法事項？
(A)關於警察常年訓練之實施事項 (B)關於警察機關設置、裁併之實施事項
(C)關於直轄市警察業務之實施事項 (D)關於直轄市義勇警察之組設等事項

25 下列對於各級警察機關武器彈藥事項之敘述，何者正確？
(A)各級警察機關之武器彈藥購置，由中央與地方各自編列預算
(B)各級警察機關應視員額增減情形，依據配賦基準，繕造清冊，報請內政部核配警用武器彈藥
(C)各級警察機關應每半年將警用武器彈藥使用狀況列表，報請警政署備查
(D)各級警察機關發給所屬警察人員槍枝時，應併同發給警槍執照，由使用人隨槍攜帶

代號：50140-50540
50740-50840
51040
51240-51340
頁次：4－1

104 年公務人員特種考試警察人員、一般警察人員考試及 104 年特種考試交通事業鐵路人員、退除役軍人轉任公務人員考試試題

等　　別：三等警察人員考試
類 科 別：行政警察人員、外事警察人員（選試英語）、刑事警察人員、公共安全人員、犯罪防治人員預防組、交通警察人員交通組、警察資訊管理人員、國境警察人員、警察法制人員、行政管理人員
科　　目：警察法規（包括警察法、行政執行法、社會秩序維護法、警械使用條例、集會遊行法、警察職權行使法、公務人員行政中立法）
考試時間：2 小時　　座號：＿＿＿＿＿＿

※注意：禁止使用電子計算器。

甲、申論題部分：（50 分）

㈠不必抄題，作答時請將試題題號及答案依照順序寫在申論試卷上，於本試題上作答者，不予計分。
㈡請以藍、黑色鋼筆或原子筆在申論試卷上作答。

一、甲為面容姣好、活潑外向、已滿 20 歲之大學女生。他校男生 A 於某次校際交誼時認識甲，對甲頗有好感，決心追求，乃屢次跟隨甲，想探知甲所住之地方。但甲卻無意於 A，因此幾次勸告 A 不可跟蹤。某日 A 又跟蹤甲，恰巧甲與同班同學乙男併行，乙男得知上情後，遂與 A 理論並在拉扯中將 A 推倒，但未致 A 受傷，路人見狀速報警局。警察趕到後，將 3 人帶回警局，依法處理。問：

㈠警察可依何法將甲、乙、A 帶回警局？（7 分）
㈡警察可依何法處理 A？（7 分）
㈢警察應如何處理乙男？乙男可如何抗辯？（11 分）

二、警察於週六夜間設點，對行經之車輛「逐車」攔停，經簡單詢問後發現駕駛人有酒味者，即行要求酒測。該攔停點於警察法規上的名稱為何？有何法律規定之要件？攔停酒測究係犯罪偵查或行政調查之行為？認定之理由為何？（25 分）

乙、測驗題部分：（50 分）　　代號：4501

㈠本試題為單一選擇題，請選出一個正確或最適當的答案，複選作答者，該題不予計分。
㈡共 25 題，每題 2 分，須用 2B 鉛筆在試卡上依題號清楚劃記，於本試題或申論試卷上作答者，不予計分。

1　下列何種警察行政行為屬一般處分之性質？

(A)查訪治安顧慮人口　　(B)公告特定路段禁止設攤
(C)管束酗酒泥醉者　　(D)撤銷集會、遊行之許可

2　有關行政執行法管收之規定，下列敘述何者正確？

(A)管收為公法上金錢給付義務執行方法之一
(B)管收由移送機關聲請行政執行署裁定之
(C)不服管收之裁定，向地方法院行政訴訟庭提起聲明異議
(D)管收期限不得逾 30 日

3 現行有關警察機關組織與權限之敘述，下列何者正確？

(A)警察廣播電臺屬機構之性質

(B)內政部警政署各保安警察總隊之組織，以組織通則定之

(C)警察派出所經上級警察機關授權得准駁集會、遊行之申請

(D)內政部警政署其內部單位之分工職掌，以辦事細則定之

4 依據司法院釋字第 666 號解釋理由書認為：國家為避免性交易活動侵害其他重要公益，而有限制性交易行為之必要時，得採何種法規範層級之保留，為合理明確之管制？

(A)憲法保留 (B)絕對法律保留 (C)相對法律保留 (D)非屬法律保留

5 公法上金錢給付義務之執行事件，第三人就執行標的物認有足以排除執行之權利時，得於執行程序終結前，依法向管轄法院提起下列何種訴訟？

(A)民事訴訟 (B)行政訴訟 (C)刑事訴訟 (D)國家賠償訴訟

6 有關社會秩序維護法處罰之規定，下列敘述何者錯誤？

(A)查禁物得單獨宣告沒入

(B)營業罰均由地方法院簡易庭負責裁罰

(C)違反分則各條款之行為，不論故意或過失均應相同處罰

(D)滿 70 歲人違序，得減輕處罰

7 有關拘留之規定，下列敘述何者正確？

(A)不服拘留之裁定者，應向地方法院簡易庭提起聲明異議

(B)拘留裁定一經宣示或送達，應即時執行之

(C)拘留之執行時效為 3 個月

(D)在罰鍰應完納期限內，警察機關不得聲請地方法院易以拘留

8 有關警察人員使用警械之規定，下列敘述何者正確？

(A)使用警械前，均須穿著制服或出示身分證件，表明身分，並告知事由

(B)使用警棍指揮後，應將經過情形，即時報告該管長官

(C)合法使用警械致第三人死亡，應由行為人自行負責賠償

(D)因重大過失違法使用警械，賠償義務機關仍不得向行為人求償

9 違反社會秩序維護法案件處罰之執行，下列敘述何者錯誤？

(A)拘留之執行，即時起算，其始日不計時刻以 1 日論

(B)分期繳納罰鍰，以 15 日為 1 期，並以罰鍰總額平均分 2 至 6 期繳納之

(C)處罰之執行，由警察機關為之

(D)執行前之數確定裁處，由繫屬在先之警察機關製作合併執行書定其應執行之處罰，交付被處罰人，並執行之

10 司法院釋字第 718 號解釋文及理由書關於集會、遊行之敘述，下列何者錯誤？

(A)憲法第 14 條規定人民有集會之自由，旨在保障人民以集體行動之方式和平表達意見，以形成或改變公共意見

(B)為保障人民集會自由，國家應提供適當集會場所

(C)關於緊急性集會、遊行之申請許可規定，已屬對人民集會自由之不必要限制

(D)以法律限制人民之集會自由，須遵守憲法第 8 條之保障行動自由權利規定

11 下列何者得為室外集會、遊行之負責人？

(A)經判處有期徒刑以上之刑確定，經宣告緩刑者

(B)19 歲之大學生

(C)尚未歸化為我國國民之外籍配偶

(D)經法院為監護之宣告者

12 警察機關對違反社會秩序維護法之管轄案件有爭議者，應如何處理？

(A)由共同直接上級警察機關指定其管轄　(B)由受理在先之警察機關管轄

(C)由受理在後之警察機關管轄　(D)由地方法院簡易庭裁定管轄

13 下列何者非屬公務人員行政中立法準用之對象？

(A)公立學校駐衛警察　(B)國家運動訓練中心執行長

(C)臺北大眾捷運股份有限公司總經理　(D)中央研究院未兼任行政職務之研究員

14 警察人員下列何種行為，並未違反公務人員行政中立法之規定？

(A)配偶之外祖父參選民意代表，公開為之站台並助講

(B)於選舉期間請公假參選直轄市議員

(C)下班後為特定政黨主持集會

(D)在大眾傳播媒體廣告，只具名不具銜支持特定政治團體

15 依據警察法暨其施行細則之規定，中央與地方各級警察人員之官等俸給及官職之遷調、服務，係屬於下列何種中央立法事項？

(A)警察官制　(B)警察官規　(C)警察服制　(D)警察勤務

16 下列有關行政執行法中之即時強制而致損失請求補償之敘述，何者錯誤？

(A)人民因執行機關依法實施即時強制，致其生命、身體或財產遭受特別損失時，原則上得請求補償

(B)損失補償，應以金錢為之，並以補償實際所受之特別損失為限

(C)對於執行機關所為損失補償之決定不服者，得依法提起訴願及行政訴訟

(D)損失補償，應於知有損失後，5 年內向執行機關請求之

17 有關行政執行法管收之規定，下列敘述何者錯誤？
(A)提詢或送返被管收人時，應以書面通知管收所
(B)義務人所負公法上金錢給付義務，不因管收而免除
(C)因管收而其一家生計有難以維持之虞者，必要時仍得管收
(D)行政執行處（分署）應隨時提詢被管收人，每月不得少於 3 次

18 依行政執行法施行細則第 41 條之規定，執行機關對於特別損失補償之請求，至遲應於收到請求書後幾日內決定之？
(A)10 日 (B)20 日 (C)30 日 (D)60 日

19 警察機關處理違反社會秩序維護法案件，有關文書送達之程序，準用下列何者之規定？
(A)行政程序法 (B)行政訴訟法 (C)民事訴訟法 (D)刑事訴訟法

20 集會遊行法第 8 條第 1 項規定，室外集會、遊行應向主管機關申請許可，未排除緊急性及偶發性集會、遊行部分，有違下列何種原則？
(A)誠信原則 (B)平等原則 (C)比例原則 (D)裁量原則

21 下列有關警械許可定製售賣持有管理辦法之敘述，何者錯誤？
(A)警械許可定製售賣持有管理辦法所稱廠商以公司為限
(B)警械許可定製售賣持有管理辦法之性質為法規命令
(C)電氣警棍不得轉讓或借與他人使用，並專由內政部警政署核發警械執照
(D)警械執照應每 2 年換領 1 次，持有人應隨身攜帶，並不得轉讓或借與他人使用

22 警械許可定製售賣持有管理辦法所規定得申請許可定製、售賣、持有之警械，下列何者不屬之？
(A)警棍 (B)警刀 (C)電擊器 (D)防暴網

23 依集會遊行法第 25 條之規定，警察主管機關得予警告、制止或命令解散之情形，下列何者不屬之？
(A)應經許可之集會、遊行未經許可或其許可經撤銷、廢止而擅自舉行者
(B)經中央或地方政府行政首長之指示者
(C)利用宗教活動之集會、遊行，而有違反法令之行為者
(D)經許可之集會、遊行而有違反許可事項、許可限制事項者

24 下列有關治安顧慮人口查訪辦法之敘述，何者正確？
(A)曾犯組織犯罪防制條例之罪者，有關治安顧慮人口查訪期間，以刑執行完畢或假釋出獄後 1 年內為限
(B)治安顧慮人口由戶籍地警察機關每 3 個月實施查訪 1 次。必要時，得增加查訪次數
(C)警察發現查訪對象有違法之虞時，應以勸告或其他適當方法，促其不再犯
(D)查訪對象及其家庭成員之工作、交往及生活情形為治安顧慮人口查訪項目之一

25 依警察遴選第三人蒐集資料辦法第 3 條之規定，警察遴選第三人，應查核有關事項，下列何者不屬之？
(A)工作及生活背景 (B)合作意願及動機 (C)忠誠度及信賴度 (D)前科素行及性別

代號：50140-50540
50740-50840
51040、51240
51340
頁次：4－1

105年公務人員特種考試警察人員、一般警察人員考試及105年特種考試交通事業鐵路人員考試試題

考 試 別：警察人員考試
等　　別：三等考試
類 科 別：行政警察人員、外事警察人員（選試英語）、刑事警察人員、公共安全人員、犯罪防治人員預防組、交通警察人員交通組、警察資訊管理人員、國境警察人員、警察法制人員、行政管理人員
科　　目：警察法規（包括警察法、行政執行法、社會秩序維護法、警械使用條例、集會遊行法、警察職權行使法、公務人員行政中立法）
考試時間：2小時　　座號：＿＿＿＿＿＿

※注意：禁止使用電子計算器。

甲、申論題部分：（50分）
㈠不必抄題，作答時請將試題題號及答案依照順序寫在申論試卷上，於本試題上作答者，不予計分。
㈡請以藍、黑色鋼筆或原子筆在申論試卷上作答。

一、失業男子張三因有詐欺、背信等前科，長期無工作致心生怨懟，乃思前往市政府鬧事，表達不滿。某日自家中取出自有水果刀一把，藏於褲袋中，準備前往市政府找市長理論。於進入市政府擬潛入市長室時，遭秘書阻擋詢問來由，張三支吾其詞只一再說要找市長。不久隔鄰警察局兩名警察迅速到達現場，對張三進行盤查，並見其褲袋鼓鼓，進行拍搜，確認帶有器械，乃要求張三將器械交出，發現是水果刀後，將張三帶回警察局依法處理。請問：
㈠警察盤查、拍搜並將張三帶回警局，是否合法？理由為何？（12分）
㈡警察應依何法處理本案件？本案件應由何機關，如何處理？（13分）

二、李四租用大樓內一間民宅經營夜春護膚美容店，並經商業登記完竣，但該護膚店卻暗藏春色，經常媒介店內從業人員與客人為猥褻之行為。某日，又遭客人檢舉，轄區警察分局乃派遣警察人員偽裝客人前往消費，並於營業時間內進入，見有客人在場疑似進行猥褻行為，店家藉此以營利時，乃通知店外制服警察入內進行臨檢及盤查，並獲客人合作，指證李四確有媒介猥褻以營利之行為。請問：
㈠警察入內臨檢是否合法？理由為何？依社會秩序維護法新增規定，得否將李四之夜春護膚美容店勒令歇業？理由為何？（12分）
㈡勒令歇業後，可依何種法令，如何進行強制執行？理由為何？（13分）

乙、測驗題部分：（50分）　　代號：4501
㈠本試題為單一選擇題，請選出一個正確或最適當的答案，複選作答者，該題不予計分。
㈡共25題，每題2分，須用2B鉛筆在試卡上依題號清楚劃記，於本試題或申論試卷上作答者，不予計分。

1　違反社會秩序維護法之行為，在何種情形下，處罰之？
(A)不問出於故意或過失，均應處罰　(B)只有出於故意，始處罰
(C)只有出於過失，始處罰　(D)出於無故意過失，始處罰

2　依據警察職權行使法第15條第1項有關治安顧慮人口定期實施查訪之規定，下列何者非屬治安顧慮人口定期實施查訪之對象？
(A)犯詐欺罪經假釋出獄者　(B)犯偽造通用貨幣罪經假釋出獄者
(C)犯竊盜罪經執行完畢者　(D)受毒品戒治經執行完畢者

3 依據警察法第 3 條第 1 項與警察法施行細則第 3 條第 1 款、第 2 款有關警察官制、警察官規之規定，下列敘述何者錯誤？
(A)中央各級警察人員之官等事項係屬警察官規
(B)中央各級警察人員之俸給事項係屬警察官規
(C)地方各級警察人員之職務等階事項係屬警察官制
(D)地方各級警察機關之組織事項係屬警察官制

4 依據公務人員行政中立法第 9 條第 1 項第 6 款之規定，公務人員不得公開為特定之公職候選人站台、助講、遊行或拜票，但公務人員與特定之公職候選人具有下列何種身分關係時不在此限？
(A)三親等之直系血親 (B)二親等之姻親 (C)四親等之血親 (D)三親等之姻親

5 憲法第 8 條第 1 項中所稱「非經司法或警察機關依法定程序，不得逮捕、拘禁」之「警察機關」，其意義為何？
(A)僅指組織法上之形式警察
(B)以維護國家利益為目的之警察機關
(C)不以法律規定為必要，但能使用干預、取締之手段者
(D)除組織法上之形式警察外，凡法律規定，以維持社會秩序或增進公共利益為目的，賦予其機關或人員得使用干預、取締之手段者

6 依據警械使用條例第 2 條、第 3 條、第 4 條有關使用警棍、警刀、槍械之規定，下列敘述何者錯誤？
(A)警察人員依法令執行職務，戒備意外時，得使用警棍制止
(B)警察人員依法令執行職務，遭受脅迫時，得使用警棍制止
(C)警察人員依法令執行職務，依法應拘禁之人脫逃時，得使用槍械
(D)警察人員依法令執行職務，協助偵查犯罪，須以強制力執行時，得使用警棍制止

7 警察人員於執行夜間攔檢勤務時，其中一位受攔檢人自懷中掏出手槍，經執勤人員制止無效，該人並朝執勤人員射擊，警察人員依警械使用條例規定進行射擊，因而致該人死亡，下列敘述何者正確？
(A)應由各該級政府支付喪葬費 (B)應由警察人員所屬警察分局支付喪葬費
(C)應由射擊之警察人員支付喪葬費 (D)無須支付喪葬費

8 承上題，如果檢察官起訴該名警察人員而法院進行審理，該名執勤人員可以主張射擊行為為下列何者？
(A)上級公務員命令之職務上行為 (B)緊急避難
(C)依法令之行為 (D)業務正當行為

9 依據警察職權行使法第 26 條有關警察因人民有迫切之危害，非進入不能救護時，得進入住宅、建築物或其他處所之規定，下列敘述何者錯誤？
(A)因人民生命法益有迫切之危害，警察得行使本項職權
(B)因人民身體法益有迫切之危害，警察得行使本項職權
(C)因人民自由法益有迫切之危害，警察得行使本項職權
(D)因人民財產法益有迫切之危害，警察得行使本項職權

10 有關集會遊行之許可，下列敘述何者錯誤？
(A)偶發性集會遊行仍應適用集會遊行法第 8 條第 1 項為申請
(B)憲法第 14 條規定人民有集會之自由，旨在保障人民以集體行動之方式和平表達意見，與社會各界進行溝通對話，以形成或改變公共意見，並影響、監督政策或法律之制定
(C)為保障人民之集會遊行自由，國家除應提供適當集會場所，採取有效保護集會之安全措施外，並應在法律規定與制度設計上使參與集會、遊行者在毫無恐懼的情況下行使集會自由
(D)以法律限制人民之集會自由，須遵守憲法第 23 條之比例原則，方符合憲法保障集會自由之本旨

11 集會遊行因不可預見之重大緊急事故，且非即刻舉行，無法達到目的者，於負責人收受到主管機關之通知書時起多久時間之內，可提起申復？

(A)十二小時 (B)二十四小時 (C)二日 (D)六日

12 承上題，原主管機關認為該申復無理由者，應於收受申復書之時起多久時間之內，連同卷證檢送其上級警察機關？

(A)十二小時 (B)二十四小時 (C)二日 (D)六日

13 依據行政執行法第 9 條第 1 項之規定，義務人對於執行命令，得於執行程序終結前，依下列何種程序向執行機關尋求救濟？

(A)申復 (B)訴願 (C)準抗告 (D)聲明異議

14 依據行政執行法第 17 條之規定，下列何者係屬行政執行處得將義務人限制住居、聲請法院裁定拘提、聲請法院裁定管收之共同事由？

(A)顯有逃匿之虞 (B)顯有履行義務之可能，故不履行

(C)經合法通知，無正當理由而不到場 (D)就應供強制執行之財產有隱匿或處分之情事

15 依據社會秩序維護法第 92 條之規定，法院受理違反社會秩序維護法案件，除社會秩序維護法有規定者外，準用下列何種法律之規定？

(A)行政執行法 (B)行政訴訟法 (C)民事訴訟法 (D)刑事訴訟法

16 依槍砲彈藥刀械管制條例第 20 條之 1 規定，警察機關為查察經公告查禁之模擬槍，下列敘述何者正確？

(A)依法須向法院申請搜索票後，始得派員進入模擬槍製造、儲存或販賣場所進行搜索

(B)無須會同目的事業主管機關就其零組件、成品、半成品、各種簿冊及其他必要之物件實施檢查

(C)不得詢問關係人

(D)對於規避、妨礙或拒絕第 6 項之檢查或提供資料者，除課處罰鍰外，並得按次處罰及強制執行檢查

17 依據社會秩序維護法第 42 條有關對於現行違反社會秩序維護法的行為人之規定，下列敘述何者錯誤？

(A)警察人員得逕行通知其到場

(B)不服通知者，得強制其到場

(C)未能強制到場者，得逕行裁處

(D)確悉行為人之姓名、住居所而無逃亡之虞者，得以通知書通知其到場

18 有關行政執行，下列敘述何者正確？

(A)人民因執行機關依法實施即時強制，致其生命、身體或財產遭受特別損失時，即使可歸責於該人民之事由者，亦得請求補償

(B)人民因執行機關依法實施即時強制，致其生命、身體或財產遭受特別損失時，應以回復原狀為之

(C)對於住宅、建築物或其他處所之進入，不以人民之生命、身體、財產有迫切之危害，非進入不能救護者為限

(D)人民得請求損失補償之情形，應於知有損失後，二年內向執行機關請求之。但自損失發生後，經過五年者，不得為之

19 依據社會秩序維護法第 46 條第 2 項之規定，不服地方法院簡易庭關於違反社會秩序維護法案件之裁處者，下列敘述何者正確？
(A)得向原裁處之地方法院簡易庭提起聲明異議救濟之
(B)得向原裁處之地方法院簡易庭提起準抗告救濟之
(C)得經原裁處之地方法院簡易庭向同法院之普通庭提起抗告救濟之
(D)得經原裁處之地方法院簡易庭向直接上級法院普通庭提起抗告救濟之

20 某縣市警察局為防止犯罪，必要時於轄區內進行警察職權行使法中所規定之資料蒐集，下列敘述何者錯誤？
(A)應由警察局長以書面同意為之
(B)對於有事實足認其有觸犯最輕本刑一年以上有期徒刑之罪之虞者，可進行資料蒐集
(C)每次不得逾一年，如有必要得延長之，並以一次為限
(D)於達成目的後，除為調查犯罪行為，而有保存之必要者外，應即銷毀之

21 警察對於依警察職權行使法所取得之資料，下列敘述何者正確？
(A)對警察之完成任務雖不再有幫助者，仍得予以保存
(B)資料之註銷或銷毀將危及被蒐集對象值得保護之利益者，得予以保存
(C)應註銷或銷毀之資料，雖不得傳遞，但得為不利於被蒐集對象之利用
(D)除法律另有特別規定者外，所蒐集之資料，至遲應於資料製作完成時起一年內註銷或銷毀之

22 有關警察人員使用警械，下列敘述何者正確？
(A)警察人員依警械使用條例使用警械時，雖遇急迫情況，仍須依規定出示足資識別之警徽或身分證件
(B)警械之種類及規格，由內政部定之
(C)除法律另有規定外，警械非經內政部許可，不得定製、售賣或持有，違者由內政部沒入
(D)警察人員使用警棍指揮後，無須將經過情形，即時報告該管長官

23 義務人對於警察依警察職權行使法行使職權之方法、應遵守之程序或其他侵害利益之情事，下列敘述何者正確？
(A)僅能事後以書面表示異議
(B)警察對於義務人所提異議，認為無理由者，得繼續執行，並應依職權主動將異議之理由製作紀錄交付之
(C)義務人或利害關係人因警察行使職權有違法或不當情事，致損害其權益者，得依法提起申復
(D)警察認為異議有理由者，應立即停止或更正執行行為

24 依據社會秩序維護法第 43 條、第 44 條、第 45 條、第 89 條之規定，行為人無正當理由跟追他人，經勸阻不聽，情節輕微而事實明確，警察機關經審酌後認為應裁罰行為人新臺幣 1,800 元者，下列敘述何者正確？
(A)得不經通知、訊問而逕行處分
(B)於訊問後，除有繼續調查必要者外，應即做成處分書
(C)於訊問後，應即移送該管簡易庭裁處
(D)於訊問後，按其情節顯可憫恕，得移送該管簡易庭為減輕罰鍰之裁處

25 依據社會秩序維護法第 60 條、第 61 條有關聲明異議與抗告之規定，下列敘述何者錯誤？
(A)聲明異議權得捨棄　(B)聲明異議得撤回　(C)抗告權得捨棄　(D)抗告得撤回

106年公務人員特種考試警察人員、一般警察人員考試及106年特種考試交通事業鐵路人員、退除役軍人轉任公務人員考試試題

代號：50140-50540、50740-50840、51040、51240-51340

全一張（正面）

考 試 別：警察人員考試
等　　別：三等考試
類 科 別：行政警察人員、外事警察人員（選試英語）、刑事警察人員、公共安全人員、犯罪防治人員預防組、交通警察人員交通組、警察資訊管理人員、國境警察人員、警察法制人員、行政管理人員
科　　目：警察法規（包括警察法、行政執行法、社會秩序維護法、警械使用條例、集會遊行法、警察職權行使法、公務人員行政中立法）
考試時間：2小時　　座號：＿＿＿＿＿＿

※注意：禁止使用電子計算器。

甲、申論題部分：（50分）

㈠不必抄題，作答時請將試題題號及答案依照順序寫在申論試卷上，於本試題上作答者，不予計分。
㈡請以藍、黑色鋼筆或原子筆在申論試卷上作答。

一、警方獲報A所駕駛的車輛肇事逃逸，員警甲即騎乘警車超前並停放於A的車輛正前方，A往左閃避拒絕攔檢，並衝撞甲致其受傷，員警乙見狀追至下一個路口攔查時，又遭衝撞受傷；員警丙再度接獲通報，獲令查扣上開人車，丙看到A因會車暫停，隨即下車持槍快跑至該車右方，拍打車輛並喝令下車，A反而突然將車輛朝丙站立之位置衝撞，因現場騎樓高出平面約15公分，丙往後跳開閃避時開槍，過程中因地面不平，重心無法平衡，且車窗處貼上隔熱紙、車內未開燈，致擊中乘坐於副駕駛座的B，B因而受重傷。試問：

㈠警械使用條例歸類在行政法領域中，請說明警察為何針對刑事追訴之犯罪行為，亦可使用警槍？（10分）

㈡本案警察使用槍械是否合法？又警察用槍之法律性質為行政處分或行政事實行為？試論述之。（15分）

二、行政執行法第4章即時強制，與警察職權行使法第3章即時強制，兩者之間的關係為何？並闡述警察職權行使法第20條第2項：「警察對人民實施查證身分或其他詢問，不得依管束之規定，令其供述。」宜如何解讀之？（25分）

乙、測驗題部分：（50分）　　代號：4501

㈠本試題為單一選擇題，請選出一個正確或最適當的答案，複選作答者，該題不予計分。
㈡共25題，每題2分，須用2B鉛筆在試卡上依題號清楚劃記，於本試題或申論試卷上作答者，不予計分。

1 依據司法院釋字第718號解釋文，集會遊行法規定，室外集會、遊行應向主管機關申請許可，未排除緊急性及偶發性集會、遊行部分，係違反下列何種憲法原則？
(A)平等原則　(B)比例原則　(C)明確性原則　(D)誠實信用原則

2 下列何者不屬於警察職權行使法第2條所稱之警察職權？
(A)進入住宅　(B)物之扣留　(C)查證身分　(D)警械使用

3 下列有關治安顧慮人口查訪之相關法令規定，何者之位階最高？
(A)內政部警政署強化警勤區治安顧慮人口查訪實施計畫　(B)治安顧慮人口查訪作業規定
(C)治安顧慮人口查訪辦法　(D)警察職權行使法第15條

4 下列何者係由行政院單獨訂定？
(A)違反社會秩序維護法案件處理辦法
(B)法院辦理社會秩序維護法案件應行注意事項
(C)拘留所設置管理辦法
(D)地方法院與警察機關處理違反社會秩序維護法案件聯繫辦法

5 警察機關處理違反社會秩序維護法案件之書表格式，由下列何者訂之？
(A)各警察機關　(B)內政部警政署　(C)內政部　(D)行政院

6 依據違反社會秩序維護法案件處理辦法之規定，下列敘述何者正確？
(A)沒入物品之處理，依行政罰法之規定
(B)警察機關處理違反社會秩序維護法案件，有關文書送達之程序，準用行政程序法之規定
(C)查獲行為人逃逸而遺留現場之物，均應予以沒入，並移作公用
(D)聲請易以拘留案件，被處罰人欲完納罰鍰者，應予准許

7 下列何者不屬於社會秩序維護法授權訂定之法規命令？
(A)拘留所設置基準　(B)沒入物品處分規則
(C)拘留所設置管理辦法　(D)違反社會秩序維護法案件處理辦法

（請接背面）

106年公務人員特種考試警察人員、一般警察人員考試及106年特種考試交通事業鐵路人員、退除役軍人轉任公務人員考試試題

代號：50140-50540、50740-50840、51040、51240-51340

全一張（背面）

考 試 別：警察人員考試
等　　別：三等考試
類 科 別：行政警察人員、外事警察人員（選試英語）、刑事警察人員、公共安全人員、犯罪防治人員預防組、交通警察人員交通組、警察資訊管理人員、國境警察人員、警察法制人員、行政管理人員
科　　目：警察法規（包括警察法、行政執行法、社會秩序維護法、警械使用條例、集會遊行法、警察職權行使法、公務人員行政中立法）

8 公法上金錢給付義務逾期不履行，經移送行政執行分署執行者，其執行筆錄應記載之事項，準用下列何者之有關規定？
(A)刑事訴訟法 (B)民事訴訟法 (C)行政訴訟法 (D)強制執行法

9 依行政執行法第 25 條之規定，因強制執行所支出之必要費用，由下列何者負擔之？
(A)行政執行署 (B)法務部 (C)義務人 (D)內政部

10 依據警察法施行細則第 10 條之規定，協助偵查犯罪與執行搜索、扣押、拘提及逮捕，依刑事訴訟法及下列那一法律之規定行之？
(A)警察法 (B)警察勤務條例 (C)警察職權行使法 (D)調度司法警察條例

11 「各級警察機關學校武器彈藥統籌調配辦法」係由下列那一法律所授權訂定？
(A)警察法 (B)警械使用條例 (C)警察職權行使法 (D)槍砲彈藥刀械管制條例

12 下列何者不適用或準用公務人員行政中立法之規定？
(A)公立學校之工友
(B)行政法人有給專任人員
(C)公立學術研究機構兼任行政職務之研究人員
(D)公立學校依法任用之職員

13 依據警察職權行使法規定，有關警察資訊作用，下列敘述何者正確？
(A)警察於其行使職權之目的範圍內，不得依其他機關之請求，傳遞與個人有關之資料
(B)警察對於依本法規定所蒐集資料之利用，應於法令職掌之必要範圍內為之，並須與蒐集之特定目的相符
(C)警察依法取得之資料對警察之完成任務不再有幫助者，可再提供相關機關運用
(D)應註銷或銷毀之資料，得傳遞並可基於公益為不利於被蒐集對象之利用

14 依據警察職權行使法規定，警察於公共場所或合法進入之場所，得對於合理懷疑其有犯罪之嫌疑或有犯罪之虞者，實施下列何項措施？
(A)逮捕並移送法院 (B)查證其身分 (C)搜索或扣押物品 (D)測謊

15 依據集會遊行法規定，室外集會、遊行不予許可之通知書，應載明理由及下列何事項？
(A)申請程序之費用 (B)不服之救濟程序 (C)審查人之姓名 (D)法律諮詢處所

16 依據集會遊行法規定，有關申請室外集會遊行之許可，下列敘述何者錯誤？
(A)應由負責人填具申請書，於 6 日前向主管機關申請許可
(B)申請之許可或不許可，主管機關應於收受申請書之日起 3 日內以書面通知負責人
(C)因不可預見之重大緊急事故，且非即刻舉行，無法達到目的者，不受 6 日前申請之限制
(D)主管機關未在規定期限內通知負責人者，視為不許可

17 警察人員執行職務時，遇有疏導群眾之情形者，得使用下列何項警械指揮？
(A)警棍 (B)警刀 (C)警槍 (D)信號彈

18 警察人員依警械使用條例使用警械之行為，係屬下列何項性質之行為？
(A)緊急避難之行為 (B)正當防衛之行為 (C)依法令之行為 (D)超阻卻違法事由之行為

19 依據社會秩序維護法規定，直轄市、縣（市）政府得因地制宜，制定下列何項法規，規劃得從事性交易之區域及其管理？
(A)自治條例 (B)自治規則 (C)法規命令 (D)行政規則

20 依據社會秩序維護法規定，處罰之執行，由下列何者為之？
(A)法院強制執行處 (B)行政執行分署 (C)警察機關 (D)縣（市）政府

21 對於現行違反社會秩序維護法之行為人，警察人員得即時制止其行為，並得為下列何項措施？
(A)移送地方法院檢察署 (B)逕行通知到場 (C)逕送地方法院簡易庭 (D)舉辦聽證會

22 依據社會秩序維護法，有關罰鍰之規定，下列敘述何者正確？
(A)罰鍰應於裁處確定之翌日起 15 日內完納
(B)被處罰人依其經濟狀況不能即時完納者，得准許其於 4 個月內分期完納
(C)罰鍰逾期不完納者，警察機關得聲請法院管收
(D)在罰鍰應完納期內，被處罰人得請求易以拘留

23 依據行政執行法之規定，下列何者係屬於間接強制之方法？
(A)扣留不動產 (B)註銷證照 (C)怠金 (D)斷絕營業所必須之自來水

24 「偶發性及緊急性集會遊行處理原則」之法律性質為何？
(A)行政計畫 (B)行政規則 (C)法規命令 (D)行政指導

25 依據警察法規定，地方警察機關預算標準，應依下列何者規劃之？
(A)由立法院按各該地區情形分別規劃之 (B)由各該地區地方議會各自規劃之
(C)由中央按各該地區情形分別規劃之 (D)由縣（市）長召開協調會按各該地區情形規劃之

代號：50160-50560
50760-50960
51160
51360-51460
頁次：4－1

107年公務人員特種考試警察人員、一般警察人員考試及 107年特種考試交通事業鐵路人員考試試題

考 試 別：警察人員考試
等　　別：三等考試
類 科 別：行政警察人員、外事警察人員（選試英語）、刑事警察人員、公共安全人員、犯罪防治人員預防組、交通警察人員交通組、交通警察人員電訊組、警察資訊管理人員、國境警察人員、警察法制人員、行政管理人員
科　　目：警察法規（包括警察法、行政執行法、社會秩序維護法、警械使用條例、集會遊行法、警察職權行使法、公務人員行政中立法）
考試時間：2小時　　座號：＿＿＿＿＿＿

※注意：禁止使用電子計算器。

甲、申論題部分：（50分）

㈠不必抄題，作答時請將試題題號及答案依照順序寫在申論試卷上，於本試題上作答者，不予計分。
㈡請以藍、黑色鋼筆或原子筆在申論試卷上作答。
㈢本科目除專門名詞或數理公式外，應使用本國文字作答。

一、甲於某日白天在街上行走時，因持有狹長布袋，遭警察攔查詢問身分，並經警察要求後自行打開一線布袋拉鍊，露出布袋內藏有鐵製品，警察再要求甲自行拿出後，始發現係一把西瓜刀及一支信號彈，但甲堅不說明持有該二項物品作何用途，警察乃決定將甲依法處理。

請問：

㈠警察依社會秩序維護法，在程序上應移送簡易庭或可自行裁處？理由為何？（9分）
㈡依社會秩序維護法，甲可能受何處分？理由為何？（8分）
㈢依社會秩序維護法，甲持有西瓜刀及信號彈可能遭受何種處分？理由為何？（8分）

二、警員A於某日夜晚的巷內道路上，發現機車騎士甲，走走停停不斷觀望來回徘徊，感覺可疑，乃騎警用機車超前將其攔停，查證身分。查證後發現甲係有前科紀錄的濫用藥物人，且剛出獄不足二個月。警員 A 乃要求甲讓其看其所攜帶之手提包，甲不肯，詢問：「為何可以看我的手提包？」警員 A 見甲不肯打開手提包，愈發懷疑甲手提包內藏有可疑物品，因此不讓甲離開，雙方在現場僵持達三小時之久。

請問：

㈠警員A所為之攔停與查證身分行為，是否合法？理由為何？（8分）
㈡警員A攔停並經查證身分後，若甲不願出示手提包內之物，警員A應該如何處理？理由為何？（9分）
㈢警察是否得依社會秩序維護法或其他法律，將甲強制到案？理由為何？（8分）

乙、測驗題部分：（50 分）　　代號：6501

㈠本測驗試題為單一選擇題，請選出一個正確或最適當的答案，複選作答者，該題不予計分。

㈡共 25 題，每題 2 分，須用 2B 鉛筆在試卡上依題號清楚劃記，於本試題或申論試卷上作答者，不予計分。

1 社會秩序維護法有關妨害公務之違序行為，下列何者不包括在內？

(A)於公務員依法執行職務時，以不當之行動相加，尚未達強暴程度者

(B)於公務員依法執行職務時，以不當之言詞相加，尚未達脅迫程度者

(C)於公務員依法執行職務時，聚眾喧嘩，致礙公務進行者

(D)因過失向消防隊誤報火災者

2 依社會秩序維護法之規定，得採取「強制到場」之情形為：

(A)證人經通知，無正當理由不到場時　(B)逕行通知現行違序之人到場，其不服通知時

(C)對裁定拘留確定之人執行時　(D)違序嫌疑人經通知，無正當理由不到場時

3 有關違反社會秩序維護法之處罰及加重、減輕之規定，下列敘述何者錯誤？

(A)一行為而發生二以上之結果者，從一重處罰

(B)違反本法之行為人，於其行為未被發覺前自首而受裁處者，必減輕或免除其處罰

(C)經依本法處罰執行完畢，3 個月內再有違反本法行為者，必加重其處罰

(D)過失行為不得處以拘留

4 甲因涉嫌違反社會秩序維護法遭警察機關留置 24 小時，嗣後經法院裁處確定不罰，甲若不服，得依下列何法請求救濟？

(A)社會秩序維護法　(B)行政訴訟法　(C)刑事補償法　(D)國家賠償法

5 警察機關對於違反社會秩序維護法之案件，下列敘述何者最為正確？

(A)警察機關對於違反社會秩序維護法之案件得逕為拘留之裁定

(B)警察人員對於現行違反社會秩序維護法之行為人，得逕行通知到場

(C)專業警察機關，不得管轄違反社會秩序維護法之案件

(D)教唆他人實施違反社會秩序維護法之行為者，必加重其處罰至二分之一

6 依警察職權行使法之相關規定，下列敘述何者最為正確？

(A)本法所稱警察，係指實質意義之警察

(B)本法所稱警察職權，係屬抽象性之措施

(C)查證身分經常是犯罪偵查的初階工作

(D)取得犯罪集團首腦之通聯紀錄非屬其有隱私或秘密合理期待之生活情形

7 有關警察法規之法律屬性問題，下列敘述何者最為正確？

(A)警察人員使用警械致人傷亡之費用支給標準，屬救濟法性質

(B)警察教育條例兼具組織法與行為法之性質

(C)警察人員人事條例屬行為法之性質

(D)警察服制條例兼具組織法與行為法之性質

8 下列有關警察人員人事事項之敘述，何者正確？
(A)警察官、職合一
(B)警察人員升遷，主要依公務人員陞遷法之規定，警察人員人事條例乃補充規定
(C)警監官等分為特、一、二、三、四階
(D)初任警佐官等人員，其年齡不得超過 35 歲

9 下列有關警察官制之敘述，何者錯誤？
(A)警察官制，包括警槍之配置
(B)警察官制，包括警察機關員額之編制標準
(C)警察官制，包括警察人員之任免、遷調
(D)警察官制，由中央立法並執行之，或交由直轄市、縣（市）執行之

10 下列何者不得擔任應經許可之室外集會遊行的負責人？
(A)19 歲之大學生
(B)經判處有期徒刑 1 年確定並宣告緩刑者
(C)受保護管束處分之裁判確定並執行完畢者
(D)執行有期徒刑 3 年後獲假釋者

11 下列何種室外集會、遊行，依集會遊行法之規定，應向主管機關申請許可？
(A)世界大學運動會優勝遊行
(B)市政府舉辦之踩街活動
(C)大甲媽祖遶境活動
(D)市議員候選人之政見說明會

12 警械之種類及規格，由行政院定之。但許可訂製、售賣或持有之警械種類規格，則由下列何機關定之？
(A)內政部
(B)法務部
(C)經濟部
(D)國防部

13 下列何者適用社會秩序維護法總則之規定裁罰？
(A)某公司負責人甲因執行業務而犯刑法妨害風化罪，經判決有期徒刑以上之刑，處該公司勒令歇業
(B)沒入某乙未經許可持有之電擊器
(C)某丙飲酒騎乘機車，拒絕警察攔停，反加速駛離，處某丙罰鍰
(D)某丁召集群眾走上街頭抗議，經警察機關命令解散而不解散，處某丁罰鍰

14 下列何種器械，非屬警察機關配備警械種類及規格表中明列之警械？
(A)辣椒水噴霧器
(B)戰防砲
(C)防暴網
(D)高壓噴水噴瓦斯車

15 行政執行法與警察職權行使法都有扣留危險物品之規定，下列何者是警察行使扣留職權應遵守之規定？
(A)物之特性不適於由警察保管者，得委託其他機關保管
(B)保管所費過鉅，應返還所有人
(C)扣留期間逾 3 個月，無法返還所有人者，得予變賣
(D)有腐壞之虞，應銷毀之

16 下列何者不是我國集會遊行法規定之內容？
(A)集會遊行中侮辱執行職務之公務員，依據集會遊行法科處刑罰
(B)集會遊行未經報備者，依據集會遊行法處負責人罰鍰
(C)警察機關具有指導權、處分權、救濟權、處罰權與執行權
(D)總統府週邊禁制區之劃定公告，屬內政部之權責

17 公民與政治權利國際公約保障人民和平集會之權利，但有危害國家安全、公共安寧、衛生、風化或他人權利自由，仍得以法律為必要之限制，我國集會遊行法亦有限制與課責之規定，下列敘述何者錯誤？
(A)在各級法院及檢察機關週邊，不得舉行集會遊行
(B)集會遊行參加人禁止攜帶危險物品
(C)集會遊行結束後，現場遺有廢棄物者，負責人應負清理之責
(D)集會遊行時糾察員不法侵害他人權利者，負責人與行為人連帶負賠償責任

18 行政執行法規定各種強制執行方法及程序，下列敘述何者正確？
(A)訊問及暫予留置時間合計不得逾 24 小時
(B)代履行，得以報告書取代執行筆錄
(C)收容為確保公法上債務履行之手段
(D)代履行費用逾期不繳納者移送法院強制執行

19 警察機關辦理社會秩序維護法案件之調查，下列敘述何者錯誤？
(A)調查程序細節，應遵守警察機關辦理社會秩序維護法案件應注意事項之規定
(B)分局收受違序報告單後，應於 2 日內簽發到場通知書
(C)行為人或嫌疑人應親自到場受訊
(D)被調查人拒絕陳述，不得強制為之

20 下列何種行為，警察機關應移送法院簡易庭裁罰？
(A)無故撥打 119 火警專線，經勸阻不聽
(B)無正當理由跟追他人，經勸阻不聽
(C)意圖與人性交易而在街道上拉客
(D)無正當理由攜帶類似真槍的玩具槍進入銀行，引起騷動

21 依公務人員行政中立法之規定，下列敘述何者正確？
(A)警察機關不可安排警察人員在上班時間從事政黨活動之蒐證勤務
(B)公務人員不可加入政黨或擔任政治團體之職務
(C)公務人員為支持長官參選公職，得具名刊登媒體廣告
(D)公務人員得於下班後，參加政黨募款餐會

22 警察法第 2 條規定警察依法防止一切危害，下列何種危害非屬警察法定任務範圍？
(A)違反交通規則
(B)暴行鬥毆
(C)圍堵政府機關潑漆抗議
(D)亂丟垃圾污染環境

23 依警察法第 3 條制定之警察官規與教育制度的相關規定，下列敘述何者正確？
(A)初任各官等警察官，均應呈請總統任官
(B)警察官之任用應經警察教育機關畢業或訓練合格。所指訓練，包含晉升警正官等訓練班
(C)警佐班、專業班屬於警察進修教育
(D)警察養成教育各班別在教育期間皆享有公費待遇及津貼

24 司法院大法官會議有多號解釋涉及警察事務。下列敘述何者正確？
(A)釋字第 588 號解釋，認為憲法第 8 條之警察機關是組織法上狹義的警察概念
(B)釋字第 760 號解釋，認為警察人員人事條例第 11 條使未具警察教育學歷者不得擔任警察之規定違憲
(C)釋字第 718 號解釋，認為集會遊行法第 8 條未排除緊急性及偶發性集會遊行，違反憲法比例原則
(D)釋字第 666 號解釋，認為社會秩序維護法第 80 條罰娼不罰嫖之規定違反憲法比例原則

25 下列有關警察管轄事權分配之敘述何者正確？
(A)內政部警政署執行全國警察行政事務
(B)航空警察局掌理入出國境之證照核發審驗業務
(C)直轄市政府警察局組織規程，由內政部發布
(D)警察常年訓練之實施，屬於中央立法事項

代號：50160-50560
50760-50860
51060
51260-51360
頁次：3－1

108年公務人員特種考試警察人員、一般警察人員考試及108年特種考試交通事業鐵路人員、退除役軍人轉任公務人員考試試題

考 試 別：警察人員考試
等　　別：三等考試
類 科 別：行政警察人員、外事警察人員（選試英語）、刑事警察人員、公共安全人員、犯罪防治人員預防組、交通警察人員交通組、警察資訊管理人員、國境警察人員、警察法制人員、行政管理人員
科　　目：警察法規（包括警察法、行政執行法、社會秩序維護法、警械使用條例、集會遊行法、警察職權行使法、公務人員行政中立法）
考試時間：2小時　　座號：＿＿＿＿＿＿

※注意：禁止使用電子計算器。

甲、申論題部分：（50分）
㈠不必抄題，作答時請將試題題號及答案依照順序寫在申論試卷上，於本試題上作答者，不予計分。
㈡請以藍、黑色鋼筆或原子筆在申論試卷上作答。
㈢本科目除專門名詞或數理公式外，應使用本國文字作答。

一、某宗教團體甲，主張極端宗教言論，認為世界末日即將到來，舉辦各項活動討論並發表言論，強調其真實性，造成人心惶惶，該團體並計劃舉辦世界末日大遊行，向該轄集會遊行之主管機關警察分局乙，申請於某日在某地舉辦室外集會遊行，在此乙若認為甲舉辦之集會遊行，應不予許可或者即使許可，亦應有所限制。㈠請問室外集會遊行不予許可之情形以及許可限制事項為何？請綜合論述之。（15分）㈡另主管機關乙在適用法規之涵攝過程，針對不確定法律概念，係採取何項法理，其概念為何，請論述之。（10分）

二、甲市政府近幾年來工商業發達，人口增加迅速，生活富裕，然而貧富差距加大卻治安日漸敗壞，尤其甲市所轄各大公園廁所以及涼亭常成為群眾聚集之處所，並常有犯罪案件發生，故為預防犯罪，甲市政府要求警察局乙，能在各大公園廣設監視錄影器，警察局乙承接市府指令，擬在各大公園廁所與涼亭實施設置，並擬派人在附近蒐集資料。㈠請問警察局乙設置與蒐集資料之法律依據為何，並論述其內容為何？（15分）㈡然而在此公園活動人民，包括廣大市民等，其是否可主張生活隱私受到公權力之監視，請以司法院大法官解釋之基本人權等觀點論述，此公權力措施與基本人權之衝突與關係。（10分）

乙、測驗題部分：（50分）　　代號：6501
㈠本測驗試題為單一選擇題，請選出一個正確或最適當的答案，複選作答者，該題不予計分。
㈡共25題，每題2分，須用2B鉛筆在試卡上依題號清楚劃記，於本試題或申論試卷上作答者，不予計分。

1　依行政執行法第13條規定，移送機關於移送行政執行處執行時，應檢附法定相關文件，下列何者非必然應檢附之文件？
(A)移送書
(B)義務人之財產目錄
(C)義務人經限期履行而逾期仍不履行之證明文件
(D)處分文書、裁定書或義務人依法令負有義務之證明文件

2 行政執行處或義務人不服法院關於拘提、管收之裁定者，得至遲於幾日內提起抗告？
(A) 5 日　(B) 10 日　(C) 20 日　(D) 30 日

3 下列有關公務人員行政中立法及其施行細則之敘述，何者正確？
(A)所稱政黨，指依政黨法規定經許可設立之政治團體
(B)所稱公開為公職候選人遊行，指參與公職候選人所帶領之遊行
(C)所稱政治團體，指依人民團體法規定經許可設立之政治團體
(D)所稱擬參選人，依人民團體法第 2 條規定認定之

4 行政執行法施行細則由下列何者定之？
(A)法務部　(B)內政部　(C)行政執行署　(D)行政院

5 「駐衛警察使用警械管理辦法」係依據下列何種法律所制定？
(A)警察勤務條例　(B)警械使用條例　(C)警察職權行使法　(D)警察人員人事條例

6 下列各相關警察法規，何者屬於行政規則之性質？
(A)警察人員使用槍械規範　(B)沒入物品處分規則
(C)治安顧慮人口查訪辦法　(D)警械許可定製售賣持有管理辦法

7 警察職權行使法之立法目的，下列何者不屬之？
(A)維持公共秩序　(B)保護社會安全　(C)防止一切危害　(D)保障人民權益

8 下列何者屬於警察職權行使法第 2 條所稱之警察職權？
(A)進入住宅　(B)物之扣押　(C)人之管收　(D)警銬使用

9 下列司法院大法官釋字內容有關警察法規之敘述，何者正確？
(A)司法院釋字第 445 號指出人身自由為實施民主政治最重要的基本人權
(B)司法院釋字第 588 號指出憲法第 8 條所稱之「警察機關」，係僅指組織法上之形式「警察」之意
(C)司法院釋字第 626 號指出「中央警察大學九十一學年度研究所碩士班入學考試招生簡章」為警大招生事項之行政處分
(D)司法院釋字第 760 號指出「公務人員特種考試警察人員考試錄取人員訓練計畫」係針對考試筆試錄取之特定人所為之行政處分

10 司法院釋字第 718 號解釋文指出，集會遊行法第 8 條第 1 項規定，室外集會、遊行應向主管機關申請許可，未排除緊急性及偶發性集會、遊行部分，及同法第 9 條第 1 項但書與第 12 條第 2 項關於緊急性集會、遊行之申請許可規定，違反下列何種憲法原則？
(A)憲法第 7 條平等原則
(B)憲法第 23 條比例原則
(C)憲法第 22 條人格權保障原則
(D)憲法第 11 條表現自由保障原則

11 下列有關「偶發性及緊急性集會遊行處理原則」之敘述，何者正確？
(A)「偶發性及緊急性集會遊行處理原則」屬於法規命令之性質
(B)偶發性集會、遊行之申請，主管機關應於收受申請書即時核定
(C)偶發性集會、遊行係指因特殊原因未經召集而自發聚集，且事實上無發起人或負責人之集會、遊行
(D)偶發性集會、遊行係指因事起倉卒，且非即刻舉行無法達其目的之集會、遊行

12 現行社會秩序維護法授權訂定之相關法規命令，下列何者不屬之？
(A)沒入物品處分規則
(B)拘留所設置管理辦法
(C)違反社會秩序維護法案件處理辦法
(D)留置室設置管理辦法

13 依據社會秩序維護法之規定，無正當理由，跟追他人，經勸阻不聽者，處新臺幣 3000 元以下罰鍰或申誡。司法院釋字第 689 號解釋文指出：系爭規定以警察機關為裁罰機關，亦難謂與下列法律何種原則有違？
(A)正當法律程序原則　(B)比例原則　(C)明確性原則　(D)誠信原則

14 依據社會秩序維護法之規定，下列有關妨害善良風俗處罰之敘述，何者錯誤？
(A)從事性交易，處以罰鍰。但符合該法定之自治條例規定者，不適用之
(B)在公共場所或公眾得出入之場所，意圖與人性交易而拉客，處以罰鍰
(C)媒合性交易，處以拘留，併處罰鍰。但符合該法定之自治條例規定者，不適用之
(D)在公共場所或公眾得出入之場所，意圖媒合性交易而拉客，僅處以罰鍰

15 警察或執行機關對場所之進入，依據警察職權行使法與行政執行法規定，下列敘述何者錯誤？
(A)警察於合法進入之場所得實施查證身分
(B)警察得隨時進入公眾得出入之場所查證身分
(C)執行機關徵得義務人同意者，得於夜間執行之
(D)日間已開始執行者，得繼續至夜間

16 依警察職權行使法有關扣留之規定，下列敘述何者錯誤？
(A)期間原則上不得逾 30 日
(B)扣留物得變賣處理
(C)扣留及保管費用，由物之所有人、持有人或保管人負擔
(D)扣留物不得委託其他機關或私人保管

17 下列何者不符合現行「拘留所設置管理辦法」之規定？
(A)拘留所應有該管警察機關主管長官出具之入所通知單始得收容被拘留人
(B)欲攜帶未滿 3 歲之子女入所者，僅被拘留之婦女始得請求之
(C)被拘留人入、出所應通報勤務指揮中心
(D)被拘留人身分資料簿應按日陳報主管長官核閱

18 下列何種法律未明定其係依據「警察法」制定之？
(A)警察服制條例 (B)警察勤務條例 (C)警察教育條例 (D)警察人員人事條例

19 下列何者不屬警察法所稱之官規？
(A)獎懲與考績 (B)警察機關員額設置 (C)官職之任免 (D)職務等階

20 依據社會秩序維護法之規定，公司、有限合夥或商業之負責人、代表人、受雇人或其他從業人員，因執行業務而犯刑法上某些罪，經判決有期徒刑以上之刑者，得處該公司、有限合夥或商業勒令歇業，下列何者不屬之？
(A)妨害性自主罪 (B)妨害風化罪 (C)妨害自由罪 (D)妨害秘密罪

21 於非公共場所或非公眾得出入之職業賭博場所，賭博財物者，下列有關沒入事由何者錯誤？
(A)參賭者被查獲現場之賭資，沒入
(B)現場遺有衣物不問何人所有，沒入
(C)現場遺有電動賭具一台（查禁物），沒入
(D)屬於行為人所有者供違反本法行為所用之物，沒入

22 下列何者不屬於警械許可定製售賣持有管理辦法第 7 條向直轄市、縣（市）政府警察局申請許可購置之項目：
(A)電氣警棍（棒）（電擊器） (B)警棍
(C)警銬 (D)防暴網

23 某縣市警察分局，針對某一已經核可的集會遊行活動之廢止，下列何者不得作為廢止之理由：
(A)因天然災變
(B)有明顯事實足認為有危害國家安全、社會秩序或公共利益者
(C)為維持機關、學校等公共場所安寧
(D)重大事故

24 甲為網咖負責人，容留若干少年於深夜聚集其內，下列敘述何者錯誤？
(A)負責人不即時報告警察機關者，警察機關得裁處罰鍰
(B)負責人多次違反本條規定，得移請法院裁處勒令歇業
(C)本案因有多名少年聚集，負責人違規情節重大，得移請法院裁處停止營業
(D)負責人經營本店有賭博前科，不得作為本條勒令歇業的要件

25 某甲在公共場所或公眾得出入之場所，意圖媒合性交易而拉客，被警乙查獲移送簡易庭，該庭作成不處罰之裁定，對該裁定警乙得如何處置？
(A)訴願 (B)抗告 (C)不得不服 (D)聲明異議

代號：50160-50560
50760-50960
51160
51360-51460
頁次：4－1

109年公務人員特種考試警察人員、一般警察人員考試及109年特種考試交通事業鐵路人員考試試題

考 試 別：警察人員考試
等　　別：三等考試
類 科 別：行政警察人員、外事警察人員（選試英語）、刑事警察人員、公共安全人員、犯罪防治人員預防組、交通警察人員交通組、交通警察人員電訊組、警察資訊管理人員、國境警察人員、警察法制人員、行政管理人員
科　　目：警察法規（包括警察法、行政執行法、社會秩序維護法、警械使用條例、集會遊行法、警察職權行使法、公務人員行政中立法）
考試時間：2 小時　　座號：＿＿＿＿＿＿

※注意： 禁止使用電子計算器。

甲、申論題部分：（50 分）
㈠不必抄題，作答時請將試題題號及答案依照順序寫在申論試卷上，於本試題上作答者，不予計分。
㈡請以藍、黑色鋼筆或原子筆在申論試卷上作答。
㈢本科目除專門名詞或數理公式外，應使用本國文字作答。

一、員警某甲認其勤務時間每日 12 小時，超時服勤不合理，向所屬機關申請調整勤務時間為每日 8 小時（請求一）並請求給付加班費或准許補休假（請求二），均遭否准。請回答下列問題：
㈠某甲不服，依公務人員保障法之規定，應如何尋求救濟？如未獲救濟，得否向行政法院提起行政訴訟？（12 分）
㈡司法院釋字第 785 號解釋就公務員之勤務時間及給付加班費作成如何之解釋？（13 分）

二、依國家賠償法及行政訴訟法之規定，人民提起國家賠償之訴，究應向普通法院為之，抑或向行政法院為之？請說明之。（25 分）

乙、測驗題部分：（50 分）　　代號：6501
㈠本測驗試題為單一選擇題，請選出一個正確或最適當的答案，複選作答者，該題不予計分。
㈡共 25 題，每題 2 分，須用 2B 鉛筆在試卡上依題號清楚劃記，於本試題或申論試卷上作答者，不予計分。

1 行政執行法第四章與警察職權行使法第三章各自規定即時強制。相對於行政執行法之即時強制，警察職權行使法與之屬於何種關係？
(A)特別關係　(B)補充關係　(C)吸收關係　(D)從屬關係

2 關於合法集會遊行之必備條件，下列何者屬之？
(A)和平　(B)申請許可　(C)負責人　(D)糾察員

3 依警察法第 2 條及刑事訴訟法第 231 條規定，警察任務分屬防止一切危害及協助偵查犯罪之不同範疇。關於警察用槍之歸類，下列敘述何者正確？
(A)警察用槍既可歸類在防止一切危害，亦可歸類在協助偵查犯罪的範疇中
(B)警察用槍僅歸類在防止一切危害，而非協助偵查犯罪的範疇中
(C)警察用槍僅歸類在協助偵查犯罪，而非防止一切危害的範疇中
(D)警察用槍既非歸類在防止一切危害，亦非歸類在協助偵查犯罪的範疇中

4 警察職權行使法第 7 條第 2 項、第 8 條第 2 項分別規定，警察將人民帶往勤務處所查證時，得使用強制力；以及警察因交通工具駕駛人或乘客有異常舉動，而合理懷疑其將有危害行為時，得強制其離車。關於使用強制力及強制其離車，下列敘述何者正確？
(A)使用強制力為間接強制；強制其離車為直接強制
(B)使用強制力為直接強制；強制其離車為間接強制
(C)兩者均為間接強制
(D)兩者均為直接強制

5 關於即時強制之要件，下列敘述何者錯誤？
(A)須具有法定之職權
(B)須行使強制方法之告戒
(C)須有應即為處置之緊急事態
(D)須符合比例原則

6 關於警察使用槍械適法性之敘述，下列何者係最重要的判斷準則？
(A)警察用槍時，有無進行警告射擊
(B)警察用槍時，面對行為人人數的多寡
(C)警察用槍時，面臨的情況是否急迫
(D)警察用槍後，行為人傷亡是否嚴重

7 依警械使用條例之規定，警察於執勤現場使用槍械，屬於行政行為中的那一種類型？
(A)警察職權之發布警察命令
(B)警察職權之違警處分
(C)警察罰之其他種類警察罰
(D)警察強制之直接強制

8 關於司法院大法官會議解釋文涉及警察法規者，下列敘述何者正確？
(A)司法院釋字第 166 號解釋，認為警察官署裁決之拘留、罰役，應改由法院以法定程序為之，宣告違警罰法有關規定違憲
(B)司法院釋字第 251 號解釋，認定警察勤務條例違憲，催生了警察職權行使法
(C)司法院釋字第 666 號解釋，諭示社會秩序維護法第 89 條第 2 款之規定，與法律明確性原則尚無牴觸
(D)司法院釋字第 689 號解釋，指出社會秩序維護法第 80 條第 1 項第 1 款，與憲法第 7 條平等原則有違

9 有關社會秩序維護法中之救濟，下列敘述何者正確？
(A)對警察機關依社會秩序維護法所為之罰鍰處分，其救濟係由行政法院管轄
(B)對警察機關依社會秩序維護法所為之罰鍰處分，其救濟得不經原處分之警察機關而直接向管轄法院提起救濟
(C)對警察機關依社會秩序維護法移送簡易庭裁定之勒令歇業案件，有不服者，應先向原處分警察機關提起抗告
(D)對警察機關依社會秩序維護法移送簡易庭裁定之勒令歇業案件，有不服者，得向同法院普通庭提起抗告

10 下列何者並非社會秩序維護法中所稱「情節重大」者？
(A)手段與實施之程序
(B)被害人之人數與受害之程度
(C)行為人之到案與否
(D)違反義務之程度

11 關於警察罰之敘述，下列何者正確？
(A)警察罰係警察行政罰之簡稱，屬於行政執行罰的一種
(B)警察罰之處分，非僅限於社會秩序維護法，集會遊行法亦有警察罰之規定
(C)警察罰之種類區分為罰鍰、管收及其他種類行政罰等三種
(D) 2019 年立法院修正社會秩序維護法，廢除易以拘留制度，整部社會秩序維護法不復存在拘留裁罰的規定

12 警械使用條例第 4 條所規定「警察人員之生命、身體、自由、裝備遭受強暴或脅迫…」，為消除「強暴或脅迫」內容在適用上之疑義及保持行政決定之一致性，內政部警政署對之函頒下達解釋。下列敘述何者正確？
(A)此解釋函為法規命令
(B)此解釋函為對外直接發生法律效果之高權行為
(C)此解釋函無須以正式法律授權為必要
(D)此解釋函屬行政處分

13 警察職權行使法第 28 條第 1 項規定「警察為制止或排除現行危害…得行使本法規定之職權或採取其他必要之措施」，其中對「其他必要措施」之敘述，下列何者錯誤？
(A)此係警察職權之概括條款
(B)可作為警察於採取措施中選取「最適當」作用對象之依據
(C)在適用此種規定前須優先適用有特別授權之類型化處分，以避免被濫用
(D)此種規定違背法律保留原則

14 關於集會遊行法第 25 條命令解散之規定，下列敘述何者正確？
(A)命令解散的法律性質為事實行為
(B)命令解散兼具義務違反與義務未履行之法律效果
(C)偶發性集會之命令解散，係因義務違反之故
(D)緊急性集會之命令解散，係因義務未履行之故

15 甲、乙兩人偷車後由甲駕駛贓車載乙離開，途中經警方盤查而乙催促甲儘速逃逸，甲亦意圖衝撞執勤員警逃逸，警察丙依照警械使用條例第 4 條規定使用警械進行射擊，因迴避甲之衝撞而使得子彈彈道偏差而射傷坐於副駕駛座之乙。依實務見解，下列敘述何者正確？
(A)警察丙應先使用警棍制止甲之駕駛行為，不得直接使用槍械
(B)警察丙之射擊違反比例原則
(C)乙係單純的乘客，故丙應成立傷害罪
(D)乙非警械使用條例第 11 條第 1 項中所規定之「第三人」，故不得請求補償

16 居住於新北市永和區與中和區的甲與乙於臺北市萬華區的快炒店中酗酒鬧事，店主打電話報警。萬華分局的警方到場處理。下列敘述何者正確？
(A)案件應由甲居住地的永和分局警方處理
(B)案件應由乙居住地的中和分局警方處理
(C)案件應由快炒店所在地的萬華分局處理
(D)案件應由新北市警察局指定特定分局處理

17 警械使用條例第 4 條有關得使用警械之情況中「為避免非常變故，維持社會治安時」。下列有關「社會治安」之說明何者正確？
(A)社會治安係確定法律概念之一種
(B)社會治安可包括由公法所保護之個人主觀公權及法益
(C)社會治安僅針對社會之安全而不及於個人生命、身體之安全
(D)社會治安與社會安全於概念內容上相同

18 有關我國警察法之敘述，下列何者正確？
(A)警察法主要規範警察事務相關之管轄、任務分配等事項，故有基準（本）法性質
(B)警察法第 9 條規定「警察依法行使左列職權…」，此處之依「法」係指警察法本身
(C)警察法具有針對具體警察職權要件程序為規定之作用法性質
(D)警察在職權行使上可以僅援用警察法中之警察任務為依據

19 下列何者並非警察官之任官資格？
(A)警察人員考試及格者
(B)曾任警察官，經依法升官等任用者
(C)警察人員人事條例施行前曾任警察官，依法銓敘合格者
(D)司法三等考試及格者

20 下列何者並非公務人員行政中立法所禁止之行為？
(A)公務人員兼任某公職候選人競選辦公室之主任
(B)公務人員於辦公室穿戴某公職候選人之徽章
(C)公務人員出差時間從事政黨之活動
(D)公務人員加入政治團體

21 關於警察職權行使法第 10 條規定，對可能發生犯罪公共場所，得協調裝設監視器等工具蒐集資料，下列敘述何者錯誤？
(A)以監視器蒐集資料須於符合法定要件下進行
(B)以監視器蒐集資料須以具體危害發生為前提
(C)以監視器蒐集資料有干預基本權之疑慮
(D)監視器蒐集資料之利用，適用目的拘束原則

22 甲因深夜大聲喧嘩妨礙公眾安寧而被該管警方依照社會秩序維護法規定裁罰。甲對此裁罰不服。下列敘述何者錯誤？
(A)甲之聲明異議可逕向該管簡易庭為之
(B)甲之聲明異議須以書狀敘明理由為之
(C)甲得於處分書送達之翌日起 5 日內聲明異議
(D)簡易庭若認為甲之聲明異議不符合法定程序但可補正時，應定期先命補正

23 某 17 歲少年無正當理由，攜帶用於開啟門窗等安全設備之工具，受到社會秩序維護法之裁罰。該處罰執行完畢後，得責由下列何者對少年加以管教？
(A)法定代理人 (B)教誨師 (C)公設辯護人 (D)檢察官

24 甲父以其所有之汽車載其成年兒子乙驅車赴宴。席間甲、乙兩人皆有飲酒。由於乙另有朋友來電邀約去 KTV 唱歌，甲便將車交由乙駕駛前往赴約。途中乙被警方攔檢進行酒測，酒測值雖非達刑法公共危險罪標準，但仍超過道路交通管理處罰條例所規定之標準。下列有關裁罰之敘述何者正確？
(A)甲非駕駛行為人，故不罰 (B)乙係受邀約，情有可原，得不罰
(C)依規定僅乙因酒駕行為違反規定而須受罰 (D)依規定甲與乙皆須處罰

25 關於社會秩序維護法之敘述，下列何者正確？
(A)於法律體系上被歸類為刑事法 (B)與刑法之間形成競合關係
(C)目的在於預防犯罪，填補刑法之不足 (D)僅以公共領域之秩序為保護對象

測驗題標準答案更正

考試名稱： １００年公務人員特種考試一般警察人員考試、公務人員特種考試警察人員考試及特種考試交通事業鐵路人員考試

類科名稱： 行政警察人員、外事警察人員(選試英語)、刑事警察人員、公共安全人員、犯罪防治人員預防組、交通警察人員交通組、交通警察人員電訊組、警察資訊管理人員、國境警察人員、警察法制人員、行政管理人員

科目名稱： 警察法規(包括警察法、行政執行法、社會秩序維護法、警械使用條例、集會遊行法、警察職權行使法、公務人員行政中立法)(試題代號：4501)

題　　數： 25題

標準答案：答案標註#者，表該題有更正答案，其更正內容詳見備註。

題號	01	02	03	04	05	06	07	08	09	10	11	12	13	14	15	16	17	18	19	20
答案	C	D	C	B	D	C	D	C	C	A	A	C	#	B	C	B	A	B	D	B

題號	21	22	23	24	25															
答案	C	B	A	C	B															

題號																				
答案																				

題號																				
答案																				

題號																				
答案																				

備　　註： 第13題答Ｂ或Ｄ或BD者均給分。

測驗式試題標準答案

考試名稱：101年公務人員特種考試警察人員考試、101年公務人員特種考試一般警察人員考試、101年特種考試交通事業鐵路人員考試

類科名稱：交通警察人員交通組、警察資訊管理人員、外事警察人員(選試英語)、行政警察人員、行政管理人員、公共安全人員、外事警察人員(選試日語)、警察法制人員、交通警察人員電訊組、國境警察人員、犯罪防治人員預防組、刑事警察人員

科目名稱：警察法規(包括警察法、行政執行法、社會秩序維護法、警械使用條例、集會遊行法、警察職權行使法、公務人員行政中立法)(試題代號：4501)

題　　數：25題

標準答案：

題號	01	02	03	04	05	06	07	08	09	10	11	12	13	14	15	16	17	18	19	20
答案	A	A	C	B	A	A	D	A	C	B	C	C	B	A	B	C	D	D	D	C

題號	21	22	23	24	25															
答案	A	B	C	D	C															

題號																				
答案																				

題號																				
答案																				

題號																				
答案																				

備　　註：

測驗式試題標準答案

考試名稱：102年公務人員特種考試警察人員考試、102年公務人員特種考試一般警察人員考試、102年特種考試交通事業鐵路人員考試

類科名稱：交通警察人員電訊組、外事警察人員(選試英語)、犯罪防治人員預防組、交通警察人員交通組、行政警察人員、刑事警察人員、警察資訊管理人員、警察法制人員、外事警察人員(選試日語)、行政管理人員、國境警察人員、公共安全人員

科目名稱：警察法規（試題代號：4501）

題　　數：25題

標準答案：

題號	01	02	03	04	05	06	07	08	09	10	11	12	13	14	15	16	17	18	19	20
答案	B	C	B	D	B	A	C	A	B	A	C	D	C	A	C	A	D	C	D	C

題號	21	22	23	24	25															
答案	D	C	B	C	C															

題號																				
答案																				

題號																				
答案																				

題號																				
答案																				

備　　註：

測驗式試題標準答案

考試名稱：104年公務人員特種考試警察人員考試、104年公務人員特種考試一般警察人員考試、104年特種考試交通事業鐵路人員考試及104年特種考試退除役軍人轉任公務人員考試

類科名稱：刑事警察人員、行政警察人員、行政管理人員、警察法制人員、犯罪防治人員預防組、警察資訊管理人員、外事警察人員(選試英語)、國境警察人員、交通警察人員交通組、公共安全人員

科目名稱：警察法規(包括警察法、行政執行法、社會秩序維護法、警械使用條例、集會遊行法、警察職權行使法、公務人員行政中立法)(試題代號：4501)

單選題數：25題　　單選每題配分：2.00分

複選題數：　　複選每題配分：

標準答案：

題號	第1題	第2題	第3題	第4題	第5題	第6題	第7題	第8題	第9題	第10題
答案	B	A	A	C	A	C	D	D	A	D

題號	第11題	第12題	第13題	第14題	第15題	第16題	第17題	第18題	第19題	第20題
答案	A	A	D	A	B	D	C	C	D	C

題號	第21題	第22題	第23題	第24題	第25題	第26題	第27題	第28題	第29題	第30題
答案	C	B	B	C	D					

題號	第31題	第32題	第33題	第34題	第35題	第36題	第37題	第38題	第39題	第40題
答案										

題號	第41題	第42題	第43題	第44題	第45題	第46題	第47題	第48題	第49題	第50題
答案										

題號	第51題	第52題	第53題	第54題	第55題	第56題	第57題	第58題	第59題	第60題
答案										

題號	第61題	第62題	第63題	第64題	第65題	第66題	第67題	第68題	第69題	第70題
答案										

題號	第71題	第72題	第73題	第74題	第75題	第76題	第77題	第78題	第79題	第80題
答案										

題號	第81題	第82題	第83題	第84題	第85題	第86題	第87題	第88題	第89題	第90題
答案										

題號	第91題	第92題	第93題	第94題	第95題	第96題	第97題	第98題	第99題	第100題
答案										

備　　註：

測驗題標準答案更正

考試名稱：105年公務人員特種考試警察人員考試、105年公務人員特種考試一般警察人員考試及105年特種考試交通事業鐵路人員考試

類科名稱：行政警察人員、外事警察人員(選試英語)、刑事警察人員、公共安全人員、犯罪防治人員預防組、交通警察人員交通組、警察資訊管理人員、國境警察人員、警察法制人員、行政管理人員

科目名稱：警察法規(包括警察法、行政執行法、社會秩序維護法、警械使用條例、集會遊行法、警察職權行使法、公務人員行政中立法)

單選題數：25題　　單選每題配分：2.00分

複選題數：　　複選每題配分：

標準答案：答案標註#者，表該題有更正答案，其更正內容詳見備註。

題號	第1題	第2題	第3題	第4題	第5題	第6題	第7題	第8題	第9題	第10題
答案	A	B	C	B	D	A	D	C	C	A

題號	第11題	第12題	第13題	第14題	第15題	第16題	第17題	第18題	第19題	第20題
答案	B	A	D	A	D	#	C	D	C	B

題號	第21題	第22題	第23題	第24題	第25題	第26題	第27題	第28題	第29題	第30題
答案	B	D	D	B	A					

題號	第31題	第32題	第33題	第34題	第35題	第36題	第37題	第38題	第39題	第40題
答案										

題號	第41題	第42題	第43題	第44題	第45題	第46題	第47題	第48題	第49題	第50題
答案										

題號	第51題	第52題	第53題	第54題	第55題	第56題	第57題	第58題	第59題	第60題
答案										

題號	第61題	第62題	第63題	第64題	第65題	第66題	第67題	第68題	第69題	第70題
答案										

題號	第71題	第72題	第73題	第74題	第75題	第76題	第77題	第78題	第79題	第80題
答案										

題號	第81題	第82題	第83題	第84題	第85題	第86題	第87題	第88題	第89題	第90題
答案										

題號	第91題	第92題	第93題	第94題	第95題	第96題	第97題	第98題	第99題	第100題
答案										

備　　註：第16題一律給分。

測驗式試題標準答案

考試名稱：１０６年公務人員特種考試警察人員、一般警察人員考試及１０６年特種考試交通事業鐵路人員、退除役軍人轉任公務人員考試

類科名稱：警察資訊管理人員、警察法制人員、行政管理人員、犯罪防治人員預防組、刑事警察人員、行政警察人員、交通警察人員交通組、國境警察人員、外事警察人員（選試英語）、公共安全人員

科目名稱：警察法規（包括警察法、行政執行法、社會秩序維護法、警械使用條例、集會遊行法、警察職權行使法、公務人員行政中立法）（試題代號：4501）

單選題數：25題　　單選每題配分：2.00分

複選題數：　　複選每題配分：

標準答案：

題號	第1題	第2題	第3題	第4題	第5題	第6題	第7題	第8題	第9題	第10題
答案	B	D	D	C	B	D	A	D	C	D

題號	第11題	第12題	第13題	第14題	第15題	第16題	第17題	第18題	第19題	第20題
答案	A	A	B	B	B	D	A	C	A	C

題號	第21題	第22題	第23題	第24題	第25題	第26題	第27題	第28題	第29題	第30題
答案	B	D	C	B	C					

題號	第31題	第32題	第33題	第34題	第35題	第36題	第37題	第38題	第39題	第40題
答案										

題號	第41題	第42題	第43題	第44題	第45題	第46題	第47題	第48題	第49題	第50題
答案										

題號	第51題	第52題	第53題	第54題	第55題	第56題	第57題	第58題	第59題	第60題
答案										

題號	第61題	第62題	第63題	第64題	第65題	第66題	第67題	第68題	第69題	第70題
答案										

題號	第71題	第72題	第73題	第74題	第75題	第76題	第77題	第78題	第79題	第80題
答案										

題號	第81題	第82題	第83題	第84題	第85題	第86題	第87題	第88題	第89題	第90題
答案										

題號	第91題	第92題	第93題	第94題	第95題	第96題	第97題	第98題	第99題	第100題
答案										

備　　註：

測驗式試題標準答案

考試名稱：１０７年公務人員特種考試警察人員、一般警察人員考試及１０７年特種考試交通事業鐵路人員考試

類科名稱：刑事警察人員、行政警察人員、國境警察人員、警察法制人員、公共安全人員、警察資訊管理人員、犯罪防治人員預防組、交通警察人員電訊組、交通警察人員交通組、行政管理人員、外事警察人員（選試英語）

科目名稱：警察法規(包括警察法、行政執行法、社會秩序維護法、警械使用條例、集會遊行法、警察職權行使法、公務人員行政中立法)（試題代號：6501）

單選題數：25題　　單選每題配分：2.00分

複選題數：　　複選每題配分：

標準答案：

題號	第1題	第2題	第3題	第4題	第5題	第6題	第7題	第8題	第9題	第10題
答案	D	B	C	D	B	C	A	C	A	A

題號	第11題	第12題	第13題	第14題	第15題	第16題	第17題	第18題	第19題	第20題
答案	D	A	A	A	A	B	A	A	C	D

題號	第21題	第22題	第23題	第24題	第25題	第26題	第27題	第28題	第29題	第30題
答案	D	D	C	C	A					

題號	第31題	第32題	第33題	第34題	第35題	第36題	第37題	第38題	第39題	第40題
答案										

題號	第41題	第42題	第43題	第44題	第45題	第46題	第47題	第48題	第49題	第50題
答案										

題號	第51題	第52題	第53題	第54題	第55題	第56題	第57題	第58題	第59題	第60題
答案										

題號	第61題	第62題	第63題	第64題	第65題	第66題	第67題	第68題	第69題	第70題
答案										

題號	第71題	第72題	第73題	第74題	第75題	第76題	第77題	第78題	第79題	第80題
答案										

題號	第81題	第82題	第83題	第84題	第85題	第86題	第87題	第88題	第89題	第90題
答案										

題號	第91題	第92題	第93題	第94題	第95題	第96題	第97題	第98題	第99題	第100題
答案										

備　　註：

測驗題標準答案更正

考試名稱：108年公務人員特種考試警察人員、一般警察人員考試及108年特種考試交通事業鐵路人員、退除役軍人轉任公務人員考試

類科名稱：行政警察人員、外事警察人員（選試英語）、刑事警察人員、公共安全人員、犯罪防治人員預防組、交通警察人員交通組、警察資訊管理人員、國境警察人員、警察法制人員、行政管理人員

科目名稱：警察法規(包括警察法、行政執行法、社會秩序維護法、警械使用條例、集會遊行法、警察職權行使法、公務人員行政中立法)

單選題數：25題　　單選每題配分：2.00分

複選題數：　　複選每題配分：

標準答案：答案標註#者，表該題有更正答案，其更正內容詳見備註。

題號	第1題	第2題	第3題	第4題	第5題	第6題	第7題	第8題	第9題	第10題
答案	B	B	C	D	B	A	C	A	D	B

題號	第11題	第12題	第13題	第14題	第15題	第16題	第17題	第18題	第19題	第20題
答案	C	D	A	D	B	D	B	A	B	A

題號	第21題	第22題	第23題	第24題	第25題	第26題	第27題	第28題	第29題	第30題
答案	B	C	C	#	B					

題號	第31題	第32題	第33題	第34題	第35題	第36題	第37題	第38題	第39題	第40題
答案										

題號	第41題	第42題	第43題	第44題	第45題	第46題	第47題	第48題	第49題	第50題
答案										

題號	第51題	第52題	第53題	第54題	第55題	第56題	第57題	第58題	第59題	第60題
答案										

題號	第61題	第62題	第63題	第64題	第65題	第66題	第67題	第68題	第69題	第70題
答案										

題號	第71題	第72題	第73題	第74題	第75題	第76題	第77題	第78題	第79題	第80題
答案										

題號	第81題	第82題	第83題	第84題	第85題	第86題	第87題	第88題	第89題	第90題
答案										

題號	第91題	第92題	第93題	第94題	第95題	第96題	第97題	第98題	第99題	第100題
答案										

備　　註：第24題一律給分。

測驗式試題標準答案

考試名稱：109年公務人員特種考試警察人員、一般警察人員考試及109年特種考試交通事業鐵路人員考試

類科名稱：行政警察人員、警察資訊管理人員、交通警察人員交通組、交通警察人員電訊組、刑事警察人員、犯罪防治人員預防組、公共安全人員、行政管理人員、外事警察人員（選試英語）、國境警察人員、警察法制人員

科目名稱：警察法規(包括警察法、行政執行法、社會秩序維護法、警械使用條例、集會遊行法、警察職權行使法、公務人員行政中立法)（試題代號：6501）

單選題數：25題　　單選每題配分：2.00分

複選題數：　　複選每題配分：

標準答案：

題號	第1題	第2題	第3題	第4題	第5題	第6題	第7題	第8題	第9題	第10題
答案	B	A	A	D	B	C	D	A	D	C

題號	第11題	第12題	第13題	第14題	第15題	第16題	第17題	第18題	第19題	第20題
答案	B	C	D	B	D	C	B	A	D	D

題號	第21題	第22題	第23題	第24題	第25題	第26題	第27題	第28題	第29題	第30題
答案	B	A	A	D	C					

題號	第31題	第32題	第33題	第34題	第35題	第36題	第37題	第38題	第39題	第40題
答案										

題號	第41題	第42題	第43題	第44題	第45題	第46題	第47題	第48題	第49題	第50題
答案										

題號	第51題	第52題	第53題	第54題	第55題	第56題	第57題	第58題	第59題	第60題
答案										

題號	第61題	第62題	第63題	第64題	第65題	第66題	第67題	第68題	第69題	第70題
答案										

題號	第71題	第72題	第73題	第74題	第75題	第76題	第77題	第78題	第79題	第80題
答案										

題號	第81題	第82題	第83題	第84題	第85題	第86題	第87題	第88題	第89題	第90題
答案										

題號	第91題	第92題	第93題	第94題	第95題	第96題	第97題	第98題	第99題	第100題
答案										

備　　註：

代號：50130-50530
50730-51130
51330-51430
頁次：4－1

100年公務人員特種考試一般警察人員考試、100年公務人員特種考試警察人員考試及100年特種考試交通事業鐵路人員考試試題

等　　別：三等警察人員考試
類　　科：行政警察人員、外事警察人員（選試英語）、刑事警察人員、公共安全人員、犯罪防治人員預防組、交通警察人員交通組、交通警察人員電訊組、警察資訊管理人員、刑事鑑識人員、國境警察人員、警察法制人員、行政管理人員
科　　目：警察情境實務（包括警察法規、實務操作標準作業程序、人權保障與正當法律程序）
考試時間：2小時　　座號：_____

※注意： 禁止使用電子計算器。

甲、申論題部分：（60分）

㈠不必抄題，作答時請將試題題號及答案依照順序寫在申論試卷上，於本試題上作答者，不予計分。
㈡請以藍、黑色鋼筆或原子筆在申論試卷上作答。

一、某日下午2時許，民眾甲與朋友外出至便利超商購買物品，甲著短褲、拖鞋獨自坐於商店外長椅等朋友，當時警員乙、丙巡邏經過見甲獨自坐於店外，便前往盤查身分，甲稱：「我沒犯法為何盤查我？」乙、丙表示係依照警察職權行使法第6條第1項第1款規定，甲便提供姓名與身分證字號，復經甲朋友出示自己證件並證實甲所說無誤，惟警察欲以甲無攜帶證件帶往派出所進行盤查。試分析本案警察盤查及帶甲回派出所的適法性為何？（20分）

二、你是派出所所長，某日接獲線報轄區內一家KTV歌城內可能有販賣、施用大麻的情況，你率同員警前往臨檢，到達現場後出現如下之狀況，請問你會如何處理？（20分）

㈠業者及現場之消費者質疑你及執勤員警的身分。
㈡現場的消費者有的同意接受身分查證，有的不同意。
㈢同意接受身分查證者，有的有帶身分證明文件，有的沒有帶任何身分證明文件，有的身分可疑。

三、一名戴墨鏡、口罩男子，趁銀行打烊前10分鐘持槍進入，朝保全員腿部開一槍後，跳入櫃檯搶走現金新臺幣300萬元後逃逸，前後只停留50秒。保全員腿部僅被子彈射穿褲管，趕緊記下搶匪所駕駛的車號、顏色與型號。派出所接獲銀行電話報案，該如何進行圍捕搶犯？（20分）

乙、測驗題部分：（40分）　　**代號：3501**

㈠本測驗試題為單一選擇題，請選出一個正確或最適當的答案，複選作答者，該題不予計分。
㈡共20題，每題2分，須用2B鉛筆在試卡上依題號清楚劃記，於本試題或申論試卷上作答者，不予計分。

1　警察偵辦槍擊殺人案件，認爲特定人犯涉嫌重大，警察獲得情資掌握人犯所在，有關攻堅行動進行緊急逮捕過程，下列敘述何者該當刑事訴訟法第88條之1之急迫情況？

(A)重大犯罪危害社會秩序嚴重　　(B)不及報請檢察官核發拘票
(C)人犯有逃亡或湮滅證據之虞　　(D)人犯持槍，警察人員人身安全受到威脅

2 你是偵查隊分隊長，率隊依法逮捕槍擊要犯，與嫌犯正面遭遇時，嫌犯持槍指向你的同仁，你立即拔槍並命令嫌犯放下武器，嫌犯槍口仍指向偵查人員，並隨即拉滑套上膛，此時你如何處理最恰當？
(A)先對空鳴槍警告，隨即開槍以制止危害
(B)先對空鳴槍警告，隨即開槍射擊其致命部位
(C)直接開槍射擊以制止危害
(D)直接開槍射擊其致命部位

3 派出所接獲報案稱，甲正對其妻子拳打腳踢，你奉派前往處理，你在現場見甲對其妻施暴，對於甲應如何處理？
(A)認爲甲犯家庭暴力罪嫌疑重大時，逕行拘提之
(B)發現甲爲家庭暴力罪之現行犯時，不論其妻子有無告訴，皆逕行逮捕之
(C)認爲甲違反保護令罪嫌疑重大時，逕行拘提之
(D)認爲甲有繼續侵害家庭成員生命、身體或自由之危險時，逕行拘提之

4 你於勤前教育時，有一位剛從警專畢業之員警發問：「我於交通尖峰時間在路口執行交通指揮勤務，該路口機車必須依兩段式左轉，但在綠燈啓亮時經常會有 5、6 部機車搶先違規左轉，而我當時又必須執行交通指揮，無法對該些違規左轉之機車加以舉發；主管，我該怎麼辦？」下列回答何者最爲適當？
(A)停止交通指揮，予以攔停舉發
(B)停止交通指揮，隨即追趕逕行舉發
(C)暫停交通指揮，登記違規機車車牌號碼
(D)繼續交通指揮，當成沒看見違規之機車

5 你是派出所主管爲彌補警力不足，可運用之民力包含義警、義交、社區守望相助隊等，而當你發現某社區竊盜案有增加趨勢，爲發揮社區集體力量共同預防犯罪，運用轄內社區之守望相助隊時，下列何項作爲最爲不妥？
(A)輔導各社區守望相助隊持續運作
(B)鼓勵守望相助隊隊員穿著與警察制服相似度高之服裝，以增加見警率
(C)經宣導，如守望相助隊無意願，則不必要求協助巡邏勤務
(D)守望相助隊隊員於巡邏必要時，其巡邏車輛可使用警示閃光燈

6 某輛汽車停放於路邊停車格內，深夜突有飆車族經過，致該車防盜器啓動，徹夜響不停，干擾附近居民安寧。你於接獲民眾報案後趕赴現場處理，並依車牌號碼設法聯絡車主未果，則下列何種處置作爲較適當？
(A)逕行拖吊移置保管
(B)耐心等待車主出現
(C)逕行擊破車窗，並設法切斷防盜器電源
(D)找鎖匠開啓車門，並設法切斷防盜器電源

7 王里長向轄區派出所報案，表示轄內某工廠僱用多名外國人違法打工，派出所前往臨檢並認案情需要聲請搜索票執行，下列何者不是適當的作爲？
(A)詳細查明有無逾期停（居）留、非法工作情事
(B)因屬涉外案件，不需製作臨檢紀錄表
(C)深入追查雇主與仲介之不法事證
(D)發現通緝犯時，帶所偵詢

8 你是派出所所長，警員甲執行巡邏勤務時，依據警察職權行使法第 7 條規定，將民眾乙帶回派出所查證身分後，未發現任何違法行為即任乙離去，乙當場未表明異議，而於翌日前來索取異議紀錄表時，你應如何處置？

(A)應告知乙關於異議紀錄表係以當場製作，無事後再作之情形

(B)請警員甲依當時查證情形製作異議紀錄表交付予乙，並填寫於工作紀錄簿

(C)報告分局後，再依當時查證情形製作異議紀錄表交付予乙

(D)由乙先填寫申請書，再依申請書製作當時之異議紀錄表交付予乙

9 星期六清晨五點，有民眾報案，學校運動場前教學大樓一樓發現一具女性屍體，疑為墜樓死亡。你是派出所所長，當你率領一名員警抵達現場時，現場群眾正在屍體旁圍觀，並有二名民眾結伴上樓，此時你最優先應做的處置為何？

(A)要求民眾立即下樓 (B)封鎖屍體所在現場 (C)確認死者身分 (D)訪問目擊證人

10 你是偵查隊分隊長，率隊抵達室內槍擊命案現場，制服員警已將現場封鎖，你從門口封鎖線外看到，死者身邊有一支半自動手槍，彈匣在握把內，槍機閉鎖，擊錘呈待擊發狀態，且手動保險已經開啓，你應如何處置？

(A)將槍枝保險關上，槍支歸位，不做其他處理

(B)關保險、卸彈匣、清槍，再將槍枝歸回原位

(C)在封鎖線外進行筆記或照相之初步記錄，不對槍枝做任何處理

(D)保持槍枝之原始狀態，小心將槍枝移置到安全處所

11 你接獲線報，某公寓疑似毒品交易處所，當抵達現場時，發現空無一人，但在現場發現可能有毒品殘餘物，許多喝過的玻璃杯子放在桌上，杯中殘留少許的啤酒，你應該如何處理這些杯子？

(A)將它們放置在紙袋或布袋中 (B)使用厚且乾淨的牛皮紙袋包裝所有杯子

(C)將杯子放入鋪有乾淨木屑的盒子中 (D)將杯子固定在厚紙板上

12 你是現場勘察人員，當你白天在室外勘察一輛汽車內發生性暴力攻擊事件現場時，你要如何勘察車內遺留精液斑的位置最合適？

(A)將該車輛移至太陽光照射的明亮環境下，直接勘察精液斑的位置

(B)將該車輛移至太陽光照射的明亮環境下，再使用多波域光源勘察精液斑的位置

(C)將該車輛移至地下室的光線昏暗環境下，再使用多波域光源勘察精液斑的位置

(D)將該車輛移至地下室的光線昏暗環境下，再使用紅外光源勘察精液斑的位置

13 成功路、勝利街皆為雙向兩車道，路口無號誌管制，甲車在成功路由南向北行駛，至路口欲右轉勝利路，與由勝利路東向西駛出左轉成功路的乙車在路口內發生碰撞，下列何者最可能為其事故發生主要原因？

(A)乙車支道車未讓幹道車先行 (B)甲車左方車未讓右方車先行

(C)乙車提前左轉彎 (D)甲車提前右轉彎

14 你經通報前往事故現場處理交通事故，發現事故現場道路筆直，車道標線明確，展開事故現場跡證測繪記錄，應採取何種方法最為便捷快速？

(A)直角坐標定位法 (B)三點定位法 (C)平行四邊形定位法 (D)極坐標定位法

15 你是值班員警於某日深夜 1 時 50 分接獲民眾檢舉其住家附近公園旁多部車輛違規停車，下列何種違規行爲可施以勸導，免予舉發？

(A)消防栓前停車　(B)交岔路口 10 公尺內停車

(C)併排停車　(D)占用身心障礙專用停車位

16 你在執行取締酒駕勤務中，發現疑似酒醉駕車之車輛，經你攔停後，接下來你會怎麼處理？

(A)要求駕駛人以吐氣方式判別有無飲酒

(B)立即請求駕駛人下車檢測酒精濃度

(C)告知稽查事由，並觀察駕駛人有無飲酒徵兆，如有，則進一步檢測

(D)當場禁止駕駛，並移置保管車輛

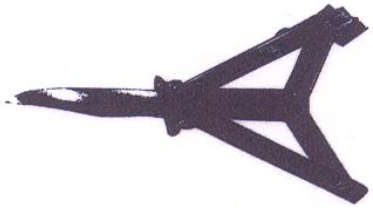

17 你擔任申請許可之遊行活動分區指揮官，於該活動中發現參加民眾攜帶鋼質銳利刀器（如圖示），下列後續處置方式何者錯誤？

(A)因違法持有刀械，以觸犯槍砲彈藥刀械管制條例移送

(B)因違反集會遊行法不得攜帶足以危害他人安全物品之規定，將該物扣留

(C)如無正當理由攜帶具殺傷力之器械，依社會秩序維護法移送裁處

(D)如在活動中因衝突以該刀器傷及他人，依刑法傷害或殺人等罪嫌偵處

18 你是派出所所長，轄區某選舉投開票所發生選舉人意圖強行攜帶選票離開投開票所，因而與選務人員發生衝突，投開票所警衛人員向你請示處置作爲，你應如何指導？

(A)應不待指示，迅速進入投開票所將滋事分子逮捕並帶離，以維秩序

(B)經投開票所主任管理員請求後，立即進入投開票所協助處理並通報監察人員與檢察官

(C)暫時等待，俟支援警力到達後再做周延之判斷，以策萬全

(D)投開票所內由選務人員負責，警察人員之職責在維護投開票所外之秩序，不得進入投開票所，以免遭質疑違反行政中立

19 你是警察分局集會遊行承辦人，獲知轄內有舉行具違法傾向之集會遊行跡象時，不宜向警察分局長建議何種處置？

(A)警察機關主動接觸溝通，使之不舉行

(B)立刻實施現地履勘，加強預警情蒐，以做爲策訂防處計畫之參考

(C)積極進行警力整備，完成各項治安維護計畫

(D)警察機關派員宣示「保障合法、取締非法、制裁暴力」之堅定立場

20 某社團未經警察分局許可，即擅自舉行遊行活動，警察機關主管長官到現場初期應採取何種處置？

(A)警告　(B)制止　(C)命令解散　(D)強制驅離

代號：50130-50630
50830-51230
51430-51530
頁次：4－1

101年公務人員特種考試警察人員考試、101年公務人員特種考試一般警察人員考試及101年特種考試交通事業鐵路人員考試試題

等　　別：三等警察人員考試
類　　科：行政警察人員、外事警察人員（選試英語）、外事警察人員（選試日語）、刑事警察人員、公共安全人員、犯罪防治人員預防組、交通警察人員交通組、交通警察人員電訊組、警察資訊管理人員、刑事鑑識人員、國境警察人員、警察法制人員、行政管理人員
科　　目：警察情境實務（包括警察法規、實務操作標準作業程序、人權保障與正當法律程序）
考試時間：2小時　　座號：_____

※注意：禁止使用電子計算器。

甲、申論題部分：（60分）

㈠不必抄題，作答時請將試題題號及答案依照順序寫在申論試卷上，於本試題上作答者，不予計分。
㈡請以藍、黑色鋼筆或原子筆在申論試卷上作答。

一、你帶領一小隊警力前往某處執行搜索職棒簽賭案，現場供職棒簽賭的電腦及相關週邊設備有網路伺服器1台、個人電腦3套、液晶螢幕3台、雷射印表機1台、數據機1台、傳真機3台，及帳冊2本，請問你執行本案之搜索、扣押電腦及相關週邊設備時，應注意那些事項？（20分）

二、你是派出所所長，經派員探訪確認轄區內有一場所內裝設數十臺賭博電玩，現場有人員負責把風以及多處逃竄門。你應如何規劃取締勤務？請就準備階段、執行階段及結果處置三個階段敘述。（20分）

三、忠孝大樓6樓的經理辦公室遭人侵入，竊走辦公桌抽屜內3萬元現金以及1台MP3隨身聽；經調閱現場監視器，失竊當晚9點鐘左右，該大樓清潔工甲曾出現在6樓，但該時段他並未被安排到該樓層打掃；此外，案發隔天有證人曾看到甲帶著與失竊外形相似的MP3隨身聽。試問：
㈠你如何通知清潔工甲前來接受詢問？（2分）
㈡你在詢問甲之前，準備階段的工作為何？（5分）
㈢在詢問一開始，你應先詢問那些事項？（5分）
㈣詢問時你應告知那些事項？（8分）

乙、測驗題部分：（40分）　　**代號：3501**

㈠本測驗試題為單一選擇題，請選出一個正確或最適當的答案，複選作答者，該題不予計分。
㈡共20題，每題2分，須用2B鉛筆在試卡上依題號清楚劃記，於本試題或申論試卷上作答者，不予計分。

1　某公司工會為抗議公司不當裁員，影響員工生計，預定召集員工代表約百人於甲分局轄區之火車站前集結，遊行至同警察局乙分局轄區之勞工局抗議，要求政府出面解決；你身為甲分局集會遊行業務承辦人，活動負責人向你請教申請程序，請問下列何者正確？
(A)直接向火車站所轄派出所提出申請，復轉甲分局再陳報警察局核定
(B)分別向甲、乙分局提出申請，由甲、乙分局分別就轄區活動部分核定
(C)直接向甲或乙分局提出全程活動之申請，由受理分局會知另一分局後核定
(D)直接向甲、乙分局所隸屬之警察局提出申請，並由警察局核定

2 你執行家戶訪查時，經屋主同意進入屋內，發現另有 3 名男子在場泡茶聊天，其中 2 名腰際間藏有手槍，此時你應如何處置最為適當？
(A)依照刑事訴訟法之規定立即實施逮捕 (B)返所後立即依法定程序申請搜索票
(C)為避免危險立即結束訪查而迅速離開 (D)先行離開並立即通報請求支援後加以逮捕

3 你在人行道上徒步巡邏，突然有一位中年婦女非常焦急地向你報案，聲稱她的丈夫失蹤了，這時你該如何處置？
(A)立刻詢問她丈夫姓名，並打電話詢問附近醫院的急診處是否有此人
(B)告訴該婦女回家等待 8 小時，若尚未回家，再到派出所報案
(C)蒐集關於她丈夫的各項背景及特徵，以便緊急通報協尋
(D)安撫該婦女，受理報案並徵詢是否同意公開查尋

4 藝人甲駕駛自用小客車行經交叉路口不小心撞擊行人乙受傷，甲立即向警察機關報案，你接獲通報前往事故現場處理；你到達現場不宜採取下列那一種現場管制措施？
(A)將現場狀況回報值班員警及勤務指揮中心 (B)現場有死亡或生命危險者通知新聞媒體
(C)需救護時通知消防救護機關 (D)現場劃定管制區

5 派出所警員甲擔服交通稽查勤務，告發轄內檳榔攤違規設攤及勸導檳榔西施勿穿著火辣時，檳榔西施不服取締當場對警破口大罵三字經之行為，甲乃以過肩摔將該檳榔西施摔倒在地成傷，被媒體大肆報導，你是該所所長，下列何者處置作為不適當？
(A)主動與檳榔攤業者協商並賠償受傷費用，達成和解避免事態擴大
(B)提供資料給分局發言人，適時說明真相
(C)報告上級長官及請示處理原則
(D)澄清事實，協請媒體平衡報導，降低傷害

6 春節期間，民眾因不滿婆婆將住家作為打麻將場所，並由其負責提供麻將等器具及場地，藉以抽頭獲利，遂而向派出所報案，經巡邏員警前往盤查，婆婆承認每桌抽頭金 1 小時為 100 元，朋友打麻將方式為每底 300 元、每臺 100 元，你是當時巡邏員警應如何處置為宜？
(A)婆婆及其朋友均依違反社會秩序維護法予以移送
(B)婆婆依違反刑法，朋友依違反社會秩序維護法分別予以移送
(C)婆婆依違反社會秩序維護法移送，朋友不違法不予移送
(D)婆婆及其朋友均依違反刑法予以移送

7 你獲報有一涉嫌殺人案件之通緝犯在偶像團體簽唱會出現，你率領一組警力前往逮捕，請問下列逮捕程序何者正確？①搜身 ②帶回分駐（派出）所 ③確定身分 ④製作通緝犯調查筆錄
(A)①②③④ (B)①③②④ (C)②③①④ (D)③①②④

8 甲逛街看到一部賓士新型跑車停放路邊，覺得礙眼；因車內無人，便持鑰匙趁機於該車側門刮劃破壞；而這同時，路人乙與丙恰目睹甲的行為，二人遂合力抓住甲；乙另以行動電話撥打 110 報案，丙則搶下鑰匙不讓甲離去。如果你是派出所主管接到通報，率員抵達現場時，發現三個人拉扯在一起，現場處置何者錯誤？
(A)警戒現場安全，查詢案發經過
(B)丙提供之作案鑰匙，其黏附之油漆與被害車輛比對及拍照採證
(C)檢視乙之行動電話通聯紀錄，核對 110 報案時間，還原案發情況
(D)為免洩露乙丙之身分致遭報復，不需偵詢渠等筆錄

9 交通警察進行事故現場勘查時，發現甲車在事故現場遺留有一組輪胎痕跡，經測繪攝影記錄保全，此一輪胎痕跡證，最直接可以研判證明下列何種事件？

(A)甲車有煞車動作　(B)甲車有爆胎現象　(C)甲車行駛軌跡　(D)甲車行駛速度

10 深夜 12 時，你率員隨同妨害婚姻案件報案人甲女，至其夫乙男之女友丙女住處，在場徵信人員指稱乙丙二人尚在屋內嬉鬧。面對大門深鎖之情形，下列處理程序何者錯誤？

(A)按門鈴表明警察身分，說明案由請渠等配合辦案，及記錄開門時間並錄影音蒐證

(B)深夜關室獨處及嬉鬧聲，有事實足認係現行犯，為免湮滅證據，立即請鎖匠開門進入

(C)請甲女打電話給其夫乙男，僞稱家裡發生重大事件，速回家處理，待開門時，再處理

(D)因該址並非公共場所，為免有執法爭議，不宜強制進入，請渠等在外密候至開門，再通知前往處理

11 你是派出所所長，所屬員警在轄區實施家戶訪查時，遇到民宅有人在內，經敲門但未予回應，你應指導員警如何處理？

(A)應依規定列為記事二人口　(B)依刑法及刑事訴訟法相關規定辦理

(C)直接進行查訪　(D)應暫緩實施訪查改以間接訪查方式為之

12 你於尖峰時段在交岔路口擔任交通指揮疏導勤務，遇到路口附近路段發生交通事故，導致車流回堵至該交岔路口時，下列何種交通指揮疏導作為最恰當？

(A)依路口回堵車流狀況，並通報勤務指揮中心，請求支援警力

(B)於路口指揮往回堵方向之車流，管制其車輛並繼續保持前進

(C)於路口指揮車輛改道，確保路口淨空，以維行車安全與順暢

(D)以手操控號誌燈的方式，來控制回堵之車流，以利行車順暢

13 甲酒後躺臥在公園內，因保全人員乙驅趕，心生不悅竟對乙辱罵三字經，不願離去，乙遂報警處理。俟巡邏制服員警丙丁到場處理時，甲又對員警言詞挑釁，警丙即按下隨身攜帶之錄音機蒐證且予勸阻勿妨害公務，甲未理會仍持續對丙丁咆哮、辱罵三字經，員警丙丁遂合力逮捕甲回派出所。經通知甲之家人到所了解案情後，渠家人即道歉，甲亦表悔意，請求原諒，你是該所主管會如何處置本案？

(A)甲係酒後意識不清並無積極之故意，且亦有悔意，故尊重當事人丙丁意見，決定追訴或交家屬領回

(B)為能還原案發經過，指派丙丁偵訊甲，以免甲辯稱警未先告知渠已妨害公務

(C)報告分局長及指派非當事員警（丙丁除外）製作筆錄

(D)既有保全員乙之證人筆錄及警丙丁之職務報告書，蒐證錄音帶即可不必附件陳報

14 你是偵查隊分隊長，率隊依法搜索竊盜通緝犯藏匿處所，搜索過程中你發現天花板有一上鎖之鐵門，疑似可通向天花板之密室，屋主表示該門久未使用，鑰匙已遺失無法開啓，此時你應如何處理？

(A)請來鎖匠，開啓鐵門，執行搜索

(B)請示檢察官並經同意後，請鎖匠開門，執行搜索

(C)請示法官並經同意後，請鎖匠開門，執行搜索

(D)繼續搜索其他房間，不搜索天花板上之密室

15 值班警員甲受理民眾乙電話報案稱遭到鄰居恐嚇，甲通報巡邏員警查看，經初步查證回報，乙係與鄰居因停車發生口角，甲向乙解釋此尚不構成恐嚇罪，但乙堅持控告遭到恐嚇，甲應如何處理為宜？

(A)製作報案證明單，並詳載於工作紀錄簿即可

(B)製作報案證明單，陳報分局存檔備查

(C)依規定製作筆錄，陳報分局函送地方法院檢察署

(D)依規定製作筆錄，陳報分局存檔備查

16 警察局長於局務會報時，對近來員警執行巡邏簽章時之安全問題提出檢討，你是派出所所長，對於同仁巡邏勤務簽巡邏表之安全，於勤前教育時應作何種指示？

(A) 2 人巡邏簽章時，必須 2 人同時迅速的簽巡邏表

(B) 2 部機車巡邏簽章時，必須一直並行到達簽章處

(C) 1 人擔任警戒，另 1 人拿取巡邏表簽章

(D)夜間到達巡邏點時，必須馬上簽巡邏表

17 你是分局偵查隊分隊長，轄區發現疑為單純意外死亡之屍體，經人指認其身分，但家屬一時無法自外地趕回處理，檢察官指示先送殯儀館。經檢視死者身上有手錶及戒指各一，此時你應指示偵查佐如何處置最恰當？

(A)拍照後取下保存，列保管清冊　(B)留存在死者身上，供家屬指認

(C)裝在屍袋內，一併送殯儀館　(D)交縣市政府殯葬單位處理

18 有一機車駕駛人被不明車輛撞擊重傷送醫，肇事車輛逃逸，事故處理員警對此肇事逃逸案件之處理，除了設法尋找目擊證人及仔細勘查、蒐證肇事逃逸車輛遺留的痕跡及散落物外，應即通知下列那一單位人員協助？

(A)地區交通事故鑑定委員支援蒐證鑑定　(B)刑事或鑑識人員支援蒐證

(C)轄區分局長到場指揮蒐證　(D)轄區交通（大）隊長到場指揮蒐證

19 你逮捕搶奪現行犯甲帶回派出所詢問時，其供稱係受乙之教唆而行搶，並由乙負責開車接應逃逸，你乃依甲之供述於次日循線查獲乙及其車輛，此時你得對乙採取下列何種措施？

(A)逕行逮捕　(B)逕行拘提　(C)逕行傳喚　(D)逕行羈押

20 甲向媒體投訴，因送病患緊急就醫在路口闖紅燈被交通警察攔下，其向警察說明並請求協助送醫，但該員警仍予以告發；事經媒體報導，備受社會關注。你是交通分隊長，針對所屬員警發生此一事件，下列作為何者優先？

(A)撤銷甲闖紅燈之告發單　(B)要求媒體作平衡報導

(C)查明事件的事實經過　(D)立即向甲道歉並處分員警

代號：50130-50630
50830-51230
51430-51530
頁次：4－1

102年公務人員特種考試警察人員考試、102年公務人員特種考試一般警察人員考試及102年特種考試交通事業鐵路人員考試試題

等　　別：三等警察人員考試
類　　科：行政警察人員、外事警察人員（選試英語）、外事警察人員（選試日語）、刑事警察人員、公共安全人員、犯罪防治人員預防組、交通警察人員交通組、交通警察人員電訊組、警察資訊管理人員、刑事鑑識人員、國境警察人員、警察法制人員、行政管理人員
科　　目：警察情境實務（包括警察法規、實務操作標準作業程序、人權保障與正當法律程序）
考試時間：2小時　　座號：_____

※注意：禁止使用電子計算器。

甲、申論題部分：（60分）

㈠不必抄題，作答時請將試題題號及答案依照順序寫在申論試卷上，於本試題上作答者，不予計分。
㈡請以藍、黑色鋼筆或原子筆在申論試卷上作答。

一、你帶班執行取締酒駕路檢勤務時，發現甲女駕車身上帶有酒氣，當你查證身分時甲女不願配合，並請求不要酒測，且故意拖延時間長達20分鐘；經你告知拒絕接受酒測之處罰規定後，甲女始同意接受酒測，其酒測值達每公升0.50毫克，在員警製單之際，甲女質疑酒測器之準確性，稱員警於執行酒測前未給她漱口，而要求漱口及實施第二次酒測。此時，你應如何處理最為適當？（20分）

二、凌晨2點，民眾甲等3人與乙等8人發生口角，乙等人持木製球棒將甲等人毆傷並毀損其駕駛車輛，甲遂電召2車7名友人到場助勢，當時現場有多人圍觀。分局獲報後，立即通報線上所有巡邏員警趕赴現場處理，你是轄區派出所所長，到達現場後應如何處理，並敘明相關法律依據？（20分）

三、你是偵查隊的分隊長，於深夜時分率隊在轄區內一家KTV酒店內執行擴大臨檢，於檢查某間包廂內甲男乙女時，目視桌上有疑似安非他命數小包，經以毒品檢驗包測試確認為安非他命，試問：
㈠於現場應如何執行逮捕、搜索及扣押程序？（10分）
㈡詢問時，甲坦承持有及施用毒品，乙則否認，後續的處理程序為何？（10分）

乙、測驗題部分：（40分）　　**代號：3501**

㈠本測驗試題為單一選擇題，請選出一個正確或最適當的答案，複選作答者，該題不予計分。
㈡共20題，每題2分，須用2B鉛筆在試卡上依題號清楚劃記，於本試題或申論試卷上作答者，不予計分。

1　你是派出所所長，帶班執行巡邏勤務時，發現有男子甲身背女用皮包快速奔跑，有一婦女自後追趕，並大呼「搶劫！搶劫！」你見狀乃驅前迅速制伏甲並逮捕之，你在詢問甲時應告知其諸項法定權利，下列何者不屬之？
(A)得保持緘默　　(B)不得選任辯護人
(C)無須違背自己之意思而為陳述　　(D)得請求調查有利之證據

2 你是派出所所長，帶班執行巡邏勤務時，發現有男子甲身背女用皮包快速奔跑，有一婦女自後追趕，並大呼「搶劫！搶劫！」你見狀乃驅前迅速制伏甲並逮捕之，你在逮捕及詢問甲時，下列敘述何者正確？

(A)無須搜索票，即得逕行搜索甲之身體
(B)在警察調查詢問階段，甲不得選任辯護人到場
(C)一律不得於夜間詢問之
(D)詢問時僅須擇案件關鍵重點予以錄音

3 你是派出所所長，晚間至轄內山區跑步，聞到一股疑似 K 他命的異味，經觀察發現有 2 男 3 女在涼亭內吸毒，此時你應如何處理最適當？

(A)返回所內帶隊前往查緝
(B)隔日妥爲規劃再爲偵查
(C)立即通報巡邏人員前來逮捕
(D)向分局長報告等待後續指示

4 甲是你遴選的第三人（俗稱線民），爲求舉報績效，以撿到的機車鑰匙偷車後，騎到其住處附近停放，再向你謊稱其利用贓車查詢系統找到失竊機車，你通知員警前往尋獲該車。而後你發現實情，你應如何處理最爲適當？

(A)口頭告誡甲，不予追究
(B)依法追究甲，移送法辦
(C)要求甲駛回原處，並予告誡
(D)因甲謊報，依違序案件處理

5 有民眾前來派出所報案，因爲停電關係致使員警無法執行受理報案 e 化平臺作業，對於本案之受理程序，應如何處置？

(A)先以人工方式作業，並於 e 化系統恢復作業 12 小時內補輸入
(B)先以人工方式作業，並於 e 化系統恢復作業 24 小時內補輸入
(C)先不處理本件報案，並於 e 化系統恢復作業始受理民眾報案
(D)先以人工方式作業，並將人工作業表單陳報上級機關即可

6 派出所警員甲在執行家戶訪查時，發現轄區內 1 名租屋民眾乙爲通報協尋之失蹤人口，乙在隨甲回派出所辦理撤銷協尋時，表明其已成年，不願與報案人及親屬聯繫，並請警方保密租屋地址，除將乙意願記載於筆錄及工作紀錄簿備查外，下列處置何者爲宜？

(A)通知親屬或原報案人，待其前來才可辦理撤銷協尋
(B)通知親屬或原報案人後，徵其同意才可撤銷協尋
(C)當日內將尋獲撤銷情形通知親屬或原報案人
(D)加註撤銷協尋紀錄表上後，可不通知親屬或原報案人

7 你是派出所所長，深夜帶班巡邏時，行經某戶民宅見大門開啓，目視發現甲、乙、丙、丁等 4 人在客廳內聚賭，經入內盤查後，甲坦承爲屋主，提供自宅供人聚賭並抽頭，甲經調查詢問後應如何移送處罰？

(A)依違反賭博罪，移送該管檢察官辦理；並另依違反社會秩序維護法，陳報分局處罰
(B)僅得依違反賭博罪，移送該管檢察官辦理；不得再依違反社會秩序維護法，陳報分局處罰
(C)僅得依違反社會秩序維護法，移送地方法院簡易庭處罰
(D)僅得依違反社會秩序維護法，陳報分局處罰

8 你帶班執行取締夜市違規攤販，民眾看到員警對 70 多歲老夫婦攤販製單，且準備將攤車沒入，民眾攔阻警方沒入攤車，你最優先的處置方式為何？

(A)立即鳴槍，制止圍觀民眾攔阻
(B)暫緩取締、離開現場，避免激怒民眾
(C)錄影照相蒐證，立即請求警力支援
(D)逕行製單舉發，並強制沒入攤車

9 剛歸寧宴客的新人返回新居，發現門鎖被破壞，客廳及臥室櫥櫃被翻動，抽屜內裝金飾的包裝袋四散，新娘忙著清點損失，新郎立即打電話到派出所報案。惟員警剛好都外出處理事故而不在所內，派出所只剩所長你一人，你應採取下列何者處置較合宜？

(A)請被害人趕緊清點財物，記錄被竊物品，以利填報財損紀錄
(B)請被害人趕緊找鎖匠更換鎖具，以免二度被害
(C)安撫被害人並請自行整理現場，以免破壞新婚心情
(D)請被害人不要再翻動現場，並回想現場曾做過那些變動

10 嫌犯甲因涉及多起竊盜案，某日凌晨配合警方通知到派出所接受偵訊，並坦承犯下 3 件竊案，警方懷疑甲嫌還涉及多起住宅、汽車竊盜案，擬至分局繼續追查相關涉案情節。請問在解送過程中，下列敘述何者正確？

(A)甲不適用刑事人權之保護規定
(B)甲並非現行犯，不須加以戒護
(C)甲屬配合偵訊，亦應注意整個過程安全
(D)解送期間應對甲施以手銬及腳鐐

11 當你負責受理一件機車搶奪案件，在詢問被害人關於搶匪特徵時，下列那一問句必須避免？

(A)搶匪臉上或身體外表有任何特徵嗎
(B)搶匪外衣是黑色或藍色
(C)搶匪騎乘何種機車
(D)搶匪身高大約有多高

12 你在大同路與博愛路口疏導指揮交通，適有救護車響警報器從大同路駛來，而大同路臨近路口方向為紅燈，下列何者為最佳處置？

(A)救護車有優先通行權，故不必理會
(B)趕緊變換號誌，供救護車優先通行
(C)管制博愛路行車，疏導救護車優先通過
(D)先了解車上有無載運傷患再決定

13 你是鑑識巡官，率領鑑識小組人員在一重大竊案現場進行採證，結果並未採得指紋或鞋印，僅採得橡膠手套之潛伏印痕和一雙非現場原有之橡膠手套，此時你應如何處理？

(A)告知失主未採得足以辨識竊嫌之物證
(B)將橡膠手套之潛伏印痕輸入資料庫比對，以辨識嫌犯身分
(C)採取橡膠手套內側樣品，進行 DNA 鑑定，以辨識嫌犯身分
(D)分析橡膠手套化學組成，以辨識嫌犯身分

14 你於交岔路口執行交通指揮疏導勤務，當交通流量很大時，遇到大貨車有超高或超寬之違規情形，下列何種處理作為最恰當？

(A)持續執行交通疏導工作，不宜於現場舉發違規
(B)以手勢警告其違規行為，示意其停車開單舉發
(C)抄下該車相關資料，下勤務後，依法開單舉發
(D)攔下該車先停於路邊，等車流少時，開單舉發

15 甲、乙兩小客車發生事故，你在進行事故現場勘查時，發現甲車在路面留有一道 25 公尺長的清晰刮地痕跡，經採證後此一痕跡最能直接印證下列何種事實？

(A)甲車碰撞時行駛速度　(B)甲車碰撞後移動軌跡

(C)甲車與乙車碰撞地點　(D)甲車與乙車事故原因

16 你是派出所所長，帶班執行取締酒醉駕車專案勤務，遇到前來之機車後載乘客未戴安全帽，該機車騎士見警調頭駛離，下列何者爲最適當之處置？

(A)依規定示警指揮其停車受檢，立即以警鳴器警示其勿駛離

(B)立即以警鳴器示警，並調派警戒人員前往追緝攔截該機車

(C)立即前往調出路口監視器影帶，依畫面車號資料查緝該車

(D)依規定執行酒駕專案工作，不對該機車作追緝查捕之作爲

17 甲、乙兩小客車於開闊平直的多車道路段發生交通事故，你在進行事故現場測繪蒐證時，下列何者爲最佳的測量基準？

(A)路中的電燈桿　(B)路旁門牌號碼　(C)路面的車道線　(D)高大的行道樹

18 甲之機車與乙之貨車兩車疑似超車發生事故，現場並無錄影監視器，你在調查時，下列何種跡證最能證明該事故之關鍵原因？

(A)機車甲刮地痕起迄點及長度　(B)貨車乙煞車痕起迄點及方向

(C)甲乙兩車碰撞之車損部位及痕跡　(D)甲乙兩車散落物之終止位置及範圍

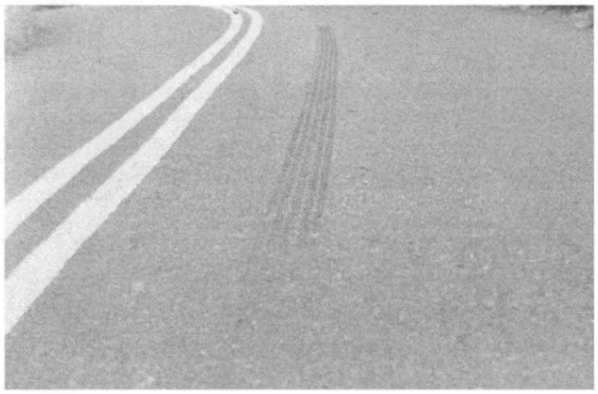

19 A 車於現場留下如照片所示之輪胎痕，你可依此判斷下列何種訊息？

(A)該痕是 A 車煞車滑痕　(B)該痕是 A 車失控側滑痕

(C) A 車跨越雙黃線行駛　(D)該痕顯示 A 車加速中

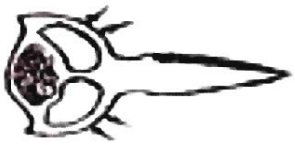

20 你帶班執行路檢勤務時，查獲甲駕駛之自小客後車廂置放圖示之刀械，此時你應優先採何種執法措施？

(A)查證有否向警察機關報備　(B)移送地方法院檢察署偵辦

(C)移由縣市政府警察局製作處分書裁罰　(D)查詢有否攜帶許可證

103年公務人員特種考試警察人員考試
103年公務人員特種考試一般警察人員考試　　代號：50150　　全一張（正面）
103年特種考試交通事業鐵路人員考試試題

等　　別：三等警察人員考試
類　　科：行政警察人員
科　　目：警察學與警察勤務
考試時間：2小時　　座號：＿＿＿＿＿＿

※注意：禁止使用電子計算器。

甲、申論題部分：（50分）

㈠不必抄題，作答時請將試題題號及答案依照順序寫在申論試卷上，於本試題上作答者，不予計分。
㈡請以藍、黑色鋼筆或原子筆在申論試卷上作答。

一、美國警政學者 James Q. Wilson 將警察之功能或角色分為「看守人」（Watchman Style）、「執法者」（Legalistic Style）與「服務者」（Service Style）三種型態，請說明其內涵為何？又請試述其與警察業務之相關性為何？（25分）

二、試依據國內、外警政學者所論述之警政發展可分為那幾個時期？其各時期之重要內涵為何？然有謂美國於西元2001年遭受911恐怖攻擊之後，乃有國土安全警政（Homeland Security Policing）之產生，而其中所謂之情資（報）導向之警政策略（Intelligence Led Policing）之意義以及與前述各時期之異同為何？（25分）

乙、測驗題部分：（50分）　　**代號：5501**

㈠本試題為單一選擇題，請選出一個正確或最適當的答案，複選作答者，該題不予計分。
㈡共25題，每題2分，須用2B鉛筆在試卡上依題號清楚劃記，於本試題或申論試卷上作答者，不予計分。

1 警察意義的內涵，與下列何種因素息息相關？①政治人物　②立國理念　③政策　④政治制度　⑤媒體傳播　⑥文化習俗
(A)①③⑤⑥　(B)①②④⑤　(C)②③④⑥　(D)③④⑤⑥

2 下列那兩個國家在第二次世界大戰後，警察權限受到限縮而有所謂「脫警察化」的情形？①美國　②英國　③德國　④日本
(A)①②　(B)①③　(C)②④　(D)③④

3 美國自2001年911恐怖份子攻擊紐約市的雙子星大樓之後，其國內之警政策略即演變成下列何者？
(A)情資導向的警政策略　(B)資訊統計的管理策略
(C)品質管理的警政策略　(D)警政民營化的警政策略

4 社區警政的理念，與建立警察組織之下列何項原則最為相通？
(A)單一性指揮　(B)統一性的體系　(C)全面性的分布　(D)深入性的生根

5 透過民選的議員或行政首長對警察機關的預算或人事作審查，來監督警察的施政是否偏離民意的作法，是屬於下列何種課責機制？
(A)官僚的課責機制　(B)法律的課責機制　(C)專業的課責機制　(D)政治的課責機制

6 當一個社會的警察使用強制的手段愈為頻繁，便愈接近反映下列何種功能？
(A)秩序維護　(B)國家安全　(C)執法　(D)服務

7 有關警察勤務組織的散在原理之敘述，下列何者正確？
(A)警察組織不是國家主權的象徵　(B)警察組織不隨同國家主權而進退
(C)警察組織及於國家領土的每一部分　(D)警察組織的存在與民眾的需要無關

8 警察勤務單位劃分巡邏區（線），應陳報所屬上級機關（分局或警察局）列管，並至少多久應定期檢討1次？
(A)每6個月　(B)每年　(C)每2年　(D)每3年

9 下列有關警察勤務執行程序之敘述，何者正確？
(A)逮捕現行犯時，先搜身後上手銬，查獲違禁或查禁物品應依刑法、刑事訴訟法及社會秩序維護法等相關規定處理
(B)對於單純交通違規攔檢不停之車輛，除有乘載重要案犯或顯有犯罪嫌疑，或為贓車者外，不可尾追
(C)緝獲嫌犯應回報勤務指揮中心請求支援，若無警力支援時，得以機車載送嫌犯返回勤務單位偵詢
(D)執勤人員攔檢車輛時，為觀察駕駛人外貌辨明有無飲酒徵兆，得將頭探入車窗內，惟應注意自身安全

10 下列有關刑案現場處理及道路交通事故處理之作業程序，何者正確？
(A)刑案現場處理之封鎖現場先於救護傷患　(B)刑案現場處理之訪查證人先於封鎖現場
(C)道路交通事故處理之現場蒐證先於臨場管制　(D)道路交通事故處理之現場警戒先於救護傷患

11 依警察勤務區家戶訪查作業規定，下列敘述何者正確？
(A)治安顧慮人口列管滿3年，需檢視最近5年是否曾犯其它刑案，若無則通報改列無記事人口；有則通報改列為記事二人口
(B)記事一人口經以治安顧慮人口列管3年期滿除名（由刑事單位認定），改列記事二人口訪查2年，訪查期滿後改列無記事人口
(C)記事二人口判決確定，執行徒刑完畢訪查2年，期滿後改列無記事人口
(D)記事二人口不起訴處分、無罪判決及不受理案件，訪查1年期滿後改列無記事人口

（請接背面）

等　　別：三等警察人員考試
類　　科：行政警察人員
科　　目：警察學與警察勤務

12 依警察勤務區家戶訪查作業規定，巡邏簽章表之保存年限為：
(A) 1 年　(B) 2 年　(C) 3 年　(D) 5 年

13 下列何者非屬治安顧慮人口查訪之對象？
(A)曾犯刑法第 221 條之妨害性自主罪者　(B)曾犯刑法第 339 條之詐欺罪者
(C)曾犯刑法第 231 條之 1 圖利強制使人為性交猥褻罪者　(D)曾犯組織犯罪防制條例之罪者

14 民主社會中，警察組織必須以「倫理」為核心理念，推動「倫理的警政」(Ethical Policing)，才能贏得民眾的信任，所採取的具體作法，不包括下列那一項？
(A)訓練員警作出合乎倫理的裁量決定　(B)制訂標準作業流程
(C)改善警察績效文化　(D)強化警政課責機制

15 依警察勤務條例規定，下列敘述何者錯誤？
(A)警察分駐所、派出所為勤務執行機構，負責警勤區之規劃、勤務執行及督導
(B)警察分局為勤務規劃監督及重點性勤務執行機構，負責規劃、指揮、管制、督導及考核轄區各勤務執行機構之勤務實施，並對重點性勤務得逕為執行
(C)警察局於必要時，得設警衛派出所，在特定地區執行守護任務
(D)偏遠警勤區不能與其他警勤區聯合實施共同勤務者，得設警察駐在所，由員警單獨執行勤務

16 依警察法第 5 條、第 6 條之規定，保安警察派往地方執行職務時，其指揮監督體系，下列敘述何者錯誤？
(A)應受當地行政首長之指揮監督
(B)如係執行特定警察任務，對當地警察機關居輔助地位
(C)協助配駐地方警察執行行政業務時，不受當地警察機關首長之指導
(D)與當地警察機關會商有關勤務之分配事宜

17 依警察職權行使法之規定，警察於必要時，得依法實施管束，下列敘述何者錯誤？
(A)警察對人實施管束，時間最長不得逾 24 小時
(B)被管束人抗拒警察依法實施之管束措施，於必要時，得對其使用警銬
(C)管束，應於拘留所為之，並應立即通知其家屬
(D)警察為管束時，得檢查受管束人之身體及所攜帶之物

18 日常生活理論（Routine activity theory），認為犯罪發生的三要件不包括下列那一項？
(A)有能力及動機的可能加害人　(B)物理環境惡化
(C)合適的標的物　(D)監控的缺乏

19 依警察法施行細則之規定，下列那些機關可以發布警察命令？①內政部　②內政部警政署　③新北市政府　④各縣（市）警察局
(A)①②③④　(B)①③　(C)①②④　(D)②④

20 學理上「廣義的警察」，舉凡以維持社會公共安寧秩序或公共利益為目的，並以命令強制為手段等特質之國家行政作用或國家行政主體屬之，下列何者非屬廣義警察範疇？
(A)具有實質警察作用之行政主體之總稱　(B)治安行政之情報、海巡、移民機關
(C)調查局人員、檢察事務官　(D)保全公司專業保全員

21 有關我國警察教育制度的特色，依據警察教育條例第 6 條與警察人員進修及深造教育實施辦法規定，關於警察教育制度的相關規定，下列敘述何者錯誤？
(A)警察大學設置之研究所，不屬於深造教育之一種　(B)巡佐班、警佐班及專業班屬於進修教育
(C)警正班、警監班及研究班屬於深造教育　(D)警察教育分成養成教育、進修教育與深造教育三種

22 警察人員具公務人員身分，在權益保障部分適用「公務人員保障法」，該法規定公務人員對於服務機關或人事主管機關所為之行政處分，認為違法或顯然不當，致損害其權利或利益者，其救濟程序下列敘述何者錯誤？
(A)得經由原處分機關向公務人員保障暨培訓委員會提起復審
(B)公務人員保障暨培訓委員會復審決定，依法得聲明不服者，得提請行政訴訟
(C)對於服務機關所為管理措施或有關工作條件之處置認為不當者，其救濟程序為復審、行政訴訟
(D)經復審決定案件，有某些情形者，原處分機關或復審人得向公務人員保障暨培訓委員會申請再審議

23 依現行警察職權及相關法律規定，警察分局分局長（警察機關主管長官）核准實施之警察職權項目，不包括下列何者？
(A)集會遊行申請許可之准駁
(B)社會秩序維護法裁處拘留之案件
(C)警察職權行使法關於公共場所、路段、管制站設置之指定
(D)刑事案件之移送權

24 司法院釋字第 535 號對警察勤務條例與警察實施臨檢、路檢的勤務執行方式，產生重大的改變，其主要的論據與解釋文的精神，下列敘述何者錯誤？
(A)警察勤務條例的本質，已非單純之組織法，兼有行為法之性質
(B)警察勤務條例有關臨檢之規定，並無相關法律之授權，因此警察人員得不顧時間、地點及對象任意臨檢、取締或隨機檢查、盤查之作為係違憲
(C)對人實施之臨檢須以有相當理由足認其行為已構成或即將發生危害者為限，且均應遵守比例原則，不得逾越必要程度
(D)警察勤務條例對於實施臨檢之要件、程序及對違法臨檢行為之救濟，規範尚屬明確

25 以分駐（派出）所而言，勤務的規劃與勤務表的編排，係攸關整體警察動能對應區域治安特性的實質策略成敗，其規劃係採例行式（routine）與預警式（proactive）勤務方式應用，以達成警察任務，試問若你擔任分駐（派出）所所長，下列何者非勤務規劃時所須考量的主要因素？
(A)治安要點、地區特性與警力多寡　(B)交通狀況、事故地點分布與交通違規特性
(C)地方民意代表與村里長反映之選民需求　(D)專案勤務與上級交付執行特殊勤務

104年公務人員特種考試警察人員、一般警察人員考試及104年特種考試交通事業鐵路人員、退除役軍人轉任公務人員考試試題　代號：50130-50530 50730-51030 51230-51330　全一張（正面）

等　　別：三等警察人員考試

類 科 別：行政警察人員、外事警察人員（選試英語）、刑事警察人員、公共安全人員、犯罪防治人員預防組、交通警察人員交通組、警察資訊管理人員、刑事鑑識人員、國境警察人員、警察法制人員、行政管理人員

科　　目：警察情境實務（包括警察法規、實務操作標準作業程序、人權保障與正當法律程序）

考試時間：2小時　　座號：＿＿＿＿＿＿＿＿

※注意：禁止使用電子計算器。

甲、申論題部分：（60分）

㈠不必抄題，作答時請將試題題號及答案依照順序寫在申論試卷上，於本試題上作答者，不予計分。

㈡請以藍、黑色鋼筆或原子筆在申論試卷上作答。

一、深夜你帶班巡邏，發現甲在某銀樓店外東張西望、來回走動，行跡可疑，你及同仁立即下車查證甲之身分，惟甲不願意配合，大聲叫囂並質疑你們憑什麼要查證其身分，你應如何處理？（20分）

二、警員甲於深夜執行巡邏勤務，盤查到通緝犯乙，甲立即呼叫請求支援，警員丙開車抵達現場。經甲確認乙身分無誤後，由丙開車，乙乘坐於後座並未上銬，甲騎乘警用機車跟隨在後；回分局途中，乙從隨身背包內取出一把兇刀，抵住丙的脖子，丙停車後仍被猛刺數十刀。甲見狀立即下機車，衝進車內奪取兇刀，但為時已晚，丙不幸殉職。請詳述本項勤務的嚴重疏失以及正確作法。（20分）

三、為維持交岔路口之交通秩序與安全，大部分路口均有設置自動號誌管制車輛運行。你率同員警擔任路口交通疏導崗勤務，請問在何種時機下可以將自動號誌調整為手控號誌？及手控號誌要領為何？（20分）

乙、測驗題部分：（40分）　　代號：3501

㈠本試題為單一選擇題，請選出一個正確或最適當的答案，複選作答者，該題不予計分。

㈡共20題，每題2分，須用2B鉛筆在試卡上依題號清楚劃記，於本試題或申論試卷上作答者，不予計分。

1 你執行取締酒駕勤務，有1輛小轎車蛇行接近，經攔停該車，車內有1位男性駕駛及3名女性乘客，你請該駕駛下車接受酒測，並查驗其身分，發現其證件上的性別記載為女性，此時你最優先的處置為何？
(A)報告直屬長官儘快指派1名女警協助處理　(B)請車上3名女士協助確認男士的真正性別
(C)直接詢問當事人為何身分證上性別是女性　(D)無須理會其性別而逕行酒測有無超過標準

2 你調查性侵害案件，如為確認犯罪嫌疑人，實施該女性被害人對犯嫌之指認，你應如何進行？
(A)應採用一對一方式，俾利清楚辨識，以降低錯誤　(B)指認前必須告知被害人，被指認人中有1位是犯嫌
(C)指認前應由被害人先陳述犯罪嫌疑人特徵　(D)照片指認之方式，特徵不夠，避免使用之

3 你帶班執行巡邏勤務，攔停1違規車輛，發現該車為外交車輛（「外」字車牌），應如何處理較為適當？
(A)駕駛人為車主時，可直接開具罰單，駕駛人不配合時，可直接扣留其駕照
(B)駕駛人為車主時，可直接開具罰單，駕駛人不配合時，可直接扣留該車
(C)駕駛人若為外國駐華機構官員，不得逮捕、扣留其駕照，應予適當禮遇，態度親切，開具罰單後立即電告外交部禮賓司
(D)駕駛人若為外國駐華機構官員，應予以適當禮遇，態度親切，雖不得逮捕，但可扣留其駕照，開具罰單後立即電告外交部禮賓司

4 你白天帶班於市郊執行路檢勤務時，發現2名約16歲之青少女未戴安全帽共同騎乘1部機車，經同仁示意攔車檢查，但該機車不但未停車受檢，並加速往市區方向逃逸，下列何種作為最不適當？
(A)立即以巡邏車尾追該逃逸之機車　(B)立即通報分局勤務指揮中心，請求鄰近警網注意攔檢
(C)登記機車車牌，循線訪查車主　(D)登記機車車牌，建立資料冊備用

5 派出所獲報有一涉嫌殺人案件之通緝犯甲在百貨公司週年慶活動現場出現，你奉派前往逮捕，經盤問甲，其態度配合，下列作為何者正確？
(A)因甲態度配合，可不搜身上銬　(B)先確定身分後，再予搜身上銬
(C)先搜身上銬後，再確定身分　(D)先帶回派出所，再予搜身上銬

6 警勤區員警甲於執行家戶訪查勤務時，遇有受訪查之民眾拒絕接受訪查，並經其善加勸導後仍不得其門而入，你身為派出所所長，甲向你請示應如何處置，你應給予甲何種指導為宜？
(A)婉言告知來意並逕行進入訪查　(B)不必再次訪查該家戶或作任何處理
(C)將詳情註記於警勤區手冊及警勤區員警聯繫卡備查　(D)將詳情註記於戶卡片副頁及勤區查察腹案日誌表備查

（請接背面）

等　　別：三等警察人員考試
類 科 別：行政警察人員、外事警察人員（選試英語）、刑事警察人員、公共安全人員、犯罪防治人員預防組、交通警察人員交通組、警察資訊管理人員、刑事鑑識人員、國境警察人員、警察法制人員、行政管理人員
科　　目：警察情境實務（包括警察法規、實務操作標準作業程序、人權保障與正當法律程序）

7 員警於學校附近暗巷步巡時，查獲甲與乙兩造性交易之情事，並將該全案陳報警察分局作進一步之處置，至於裁處之權責單位對於此類案件，依民國 100 年新修訂之社會秩序維護法意旨，下列何種處置最適當？
(A)於新修訂法規之後的宣導期間，將兩造予以勸導後飭回
(B)於該縣市相關之自治條例未規劃性交易專區之前，兩造均不裁處
(C)於該縣市相關之自治條例未規劃性交易專區之前，兩造均要裁處
(D)僅對意圖得利與人姦宿者予以裁處

8 你執行取締酒駕勤務時，發現甲駕車蛇行、亂按喇叭，你將車攔下，但甲停車後卻緊閉車窗及車門，拒絕接受稽查不願下車，你最優先的處置為何？
(A)表明身分告知事由請甲配合　(B)請甲熄火要求出示駕駛執照
(C)直接實施強制力令甲下車接受稽查　(D)逕以拒絕接受酒精濃度檢測製單舉發

9 甲酒醉擅自操縱某路口紅綠燈號誌，導致該號誌毀損不堪使用，經巡邏員警查獲，你是分局承辦巡官，針對甲之行為應如何處罰？
(A)由分局處分，並從重處罰之　(B)由分局處分，並加重處罰之
(C)移送地方法院簡易庭，並從一重處罰之　(D)移送地方法院簡易庭，並分別處罰之

10 甲設籍於桃園市，在臺北市士林區工作，甲某日上班時被詐騙，匯第一筆款至花蓮市民被詐騙集團在屏東市某信用合作社所開立之人頭帳戶，請問本案應由下列那一個警察機關主辦？
(A)桃園市政府警察局桃園分局　(B)花蓮縣政府警察局花蓮分局
(C)臺北市政府警察局士林分局　(D)屏東縣政府警察局屏東分局

11 深夜 1 點鐘左右，你巡邏到某處人煙罕至的小巷，發現有 1 人仰臥在路旁水溝蓋上，向前查看，見此人喉嚨被切開，身旁有一大灘血，不過血流已停止、確定死亡。此時你最優先處置為何？
(A)確認該灘血跡是否屬於此人　(B)將此人拖至巷道的路面中央
(C)呼叫救護人員到場　(D)通報勤務指揮中心

12 你是派出所所長，轄區發生一起滅門血案，你帶著員警封鎖現場，鑑識人員在室內勘察。不久，分局長抵達現場表示要進入室內瞭解狀況，而偵查隊長又不在場，下列何種處置最為妥適？
(A)你陪同分局長進入現場　(B)請勘察組長出來報告進度及協助穿戴保護裝置後進入
(C)告訴分局長，現場還在處理，目前不能進入　(D)拉開封鎖線，讓分局長進入現場

13 清晨運動民眾報案，公園旁有 1 名少年被圍毆，你接獲通報率員前往現場，發現該少年躺在地上奄奄一息，現場有民眾圍觀，此時你最優先之處置為何？
(A)通報 119 派車救護　(B)封鎖刑案現場　(C)採取犯罪跡證　(D)訪問目擊證人

14 轄區內天后宮預定辦理媽祖繞境活動，行文至警察分局請求協助交通管制，分局承辦人在擬訂交通管制計畫，限制車輛進入範圍或路線改道通行，主要有何法令依據？
(A)道路交通管理處罰條例　(B)市區道路條例　(C)警察職權行使法　(D)集會遊行法

15 某日晚間，有多輛小客車在高速公路北上路段發生追撞，國道員警甲、乙獲報前往處理，甲持指揮棒站在警車後方管制指揮後方來車，卻遭丙所駕駛的小客車高速撞擊，送醫不治。檢討本案例，下列何者是最適切的改進措施？
(A)提昇事故處理品質　(B)加強事故現場管制　(C)做好肇事原因分析　(D)強化事故蒐證能力

16 你在執行交通違規稽查勤務時，攔查 1 輛 35 噸傾卸式半聯結車滿載砂石，該砂石車經固定地磅過磅總重有 43 噸，除依法舉發違規超載外，尚應作何處置？
(A)責令其於 1 小時內改正之　(B)責令其於 2 小時內改正之
(C)責令其於 3 小時內改正之　(D)當場禁止其通行或卸貨分裝

17 你帶班執行取締酒駕勤務，發現疑似酒醉駕車之車輛，經你攔停後，發現駕駛人酒氣薰天，請其下車接受呼氣檢測酒精濃度時，其不但站立不穩，經酒測值為 0.86 mg/L，且拒絕在酒測單上簽名，就倒在地上睡著了，你該如何處理？
(A)依拒絕檢測之罰則處罰　(B)待其酒醒後再行補測、簽名
(C)將其以現行犯逮捕　(D)載至醫療機構對其實施血液之採樣及測試檢定

18 你是偵查隊分隊長，率隊執行逮捕毒品現行犯甲，甲正駕車載送女友，下列作為何者最不適當？
(A)可搜索甲正使用中的汽車　(B)可搜查甲隨手可觸及之處
(C)可拍搜甲之身體　(D)可翻動甲之女友隨身攜帶的皮包

19 某縣市警察局於深夜發生突發之重大治安事故，需運用機動保安警力時，你是該局值勤官，奉命申請機動保安警力，你應如何處置？
(A)逕向各負責支援之保安警察總隊申請　(B)向內政部警政署勤務指揮中心申請
(C)向內政部警政署保安組申請　(D)向內政部警政署行政組申請

20 臺北火車站發生乘客搭火車不慎跌落月台死亡案件，家屬為表達不滿，未經申請糾集親友 20 餘人及數名黑衣人抬棺至火車站前抗議，場面火爆，隨時有衝進火車站內妨礙旅客行進之可能，須依集會遊行法予舉牌警告、制止或命令解散，應以下列何單位之名義為之？
(A)鐵路警察局第一警務段　(B)鐵路警察局
(C)臺北市政府警察局中正一分局　(D)臺北市政府警察局

代號：50130－50530
50730－51030
51230、51330
頁次：4－1

105年公務人員特種考試警察人員、一般警察人員考試及105年特種考試交通事業鐵路人員考試試題

考 試 別：警察人員考試
等　　別：三等考試
類 科 別：行政警察人員、外事警察人員（選試英語）、刑事警察人員、公共安全人員、犯罪防治人員預防組、交通警察人員交通組、警察資訊管理人員、刑事鑑識人員、國境警察人員、警察法制人員、行政管理人員
科　　目：警察情境實務（包括警察法規、實務操作標準作業程序、人權保障與正當法律程序）
考試時間：2小時　　座號：＿＿＿＿＿＿

※注意：禁止使用電子計算器。

甲、申論題部分：（60分）
㈠不必抄題，作答時請將試題題號及答案依照順序寫在申論試卷上，於本試題上作答者，不予計分。
㈡請以藍、黑色鋼筆或原子筆在申論試卷上作答。

一、你是派出所所長，深夜1時許，據報在轄區一處公園入口，有數十名黑衣人聚集，疑似兩派人馬相約談判，有人帶球棒、西瓜刀、電擊棒及信號彈等到現場，經過路人都非常驚恐，依法你應如何處置？（20分）

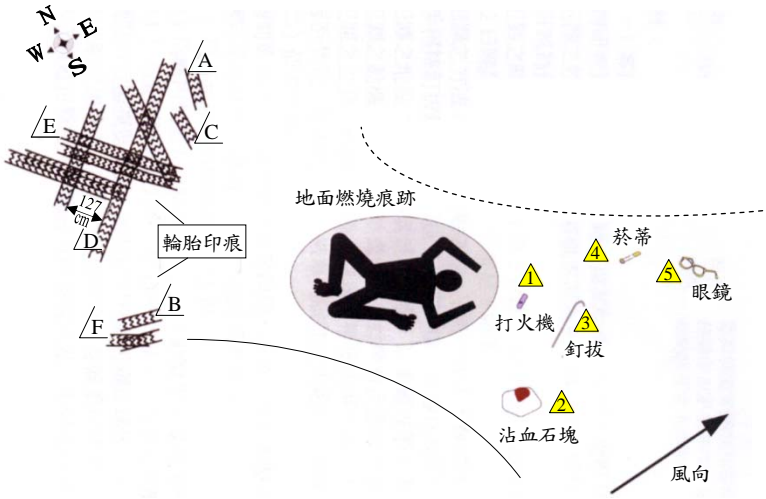

二、你是分局偵查員，1月4日早上接獲刑責區派出所通報，清晨6時許一名拾荒老人在某漁塭填補地撿拾資源回收物，發現一具男性焦屍。你到達時鑑識人員正在進行勘察採證，命案地點相當偏僻及空曠，平日少人前往。依鑑識人員初步勘察結果，死者為男性，全身約80%部分已燒焦碳化，面部無法辨識，肚皮燒穿而腸子外露，衣物全數燒失，赤腳，但現場未發現鞋子。死者身上無任何證件，僅左腳踝有一蜘蛛網狀刺青。現場有一副破損眼鏡鏡框及少量鏡片碎片與打火機等物品，以及一支沾有血跡之未生鏽「釘拔」（一般工地用來拔釘使用之工具）與一塊沾有血跡之大石塊，並有許多清楚輪胎印痕（現場圖如下）。經調閱當地天氣狀況，1月2日晚上10時至11時曾有降雨。請就所提供之資訊，回答下列問題：（每小題10分，共20分）
㈠你對本案初步案情研判為何？
㈡後續應展開那些偵查作為？

三、警察機關於執行取締危險駕車勤務中，經執勤人員現場錄影蒐證後，對於駕駛人違反道路交通管理處罰條例第 43 條及第 21 條第 1 項第 1 款者，該項違法（規）之駕駛人應如何處理？（10 分）對於現場之違規車輛又應如何處置？（10 分）請敘述之。

乙、測驗題部分：（40 分）　　代號：3501

㈠本試題為單一選擇題，請選出一個正確或最適當的答案，複選作答者，該題不予計分。
㈡共 20 題，每題 2 分，須用 2B 鉛筆在試卡上依題號清楚劃記，於本試題或申論試卷上作答者，不予計分。

1 你帶班執行 22～24 時汽車巡邏勤務，由員警甲擔任駕駛時，下列何項處置錯誤？
(A)路口臨時停車應注意左右有無可疑人、車或可疑人近身
(B)到達巡邏點時，你留在車內觀察周遭環境，指派甲下車簽巡邏表
(C)到達巡邏點時，不要馬上簽巡邏表，應持手電筒巡視周遭環境
(D)完成簽巡邏表後，甲先上車，你擔任警戒，不要同時上車

2 你帶班執行巡邏勤務，發現有人高喊搶劫，你立即將搶嫌以現行犯逮捕時，下列何項為最優先處置？
(A)上手銬　(B)搜身　(C)報告勤務指揮中心　(D)請求支援

3 你是派出所所長，據報甲男酒醉後，跑到住家附近的檳榔攤翻桌鬧事，並拿棍子當指揮棒站在路中央指揮交通，有駕駛人經過險遭甲砸車，你到場後應如何處置？
(A)依法偵訊調查犯罪　(B)待被害人提告後立案
(C)予以即時強制管束　(D)通知家屬前來勸離

4 你帶班執行取締酒駕勤務時，發現男子甲駕駛休旅車為逃避檢查，不慎逆向衝向分隔島，員警即上前查看，所幸甲男沒有受傷，因身上有酒氣，員警欲實施酒測遭甲拒絕，此時應如何處置？
(A)逕予強制抽血檢測　(B)聯絡其家屬前來安撫配合檢測
(C)告知拒測之處罰後實施舉發　(D)請示法官後，再行抽血檢測

5 性侵害犯罪加害人甲前往管轄分局報到後，你發現甲之戶籍所在地、居所地、工作地、就學地不同時，對於受理報到之管轄分局的權責歸屬，你應如何處理？
(A)得依被害人同意，變更受理報到之管轄分局　(B)得依職權或申請，變更受理報到之管轄分局
(C)不得依職權，變更受理報到之管轄分局　(D)不得依申請，變更受理報到之管轄分局

6 派出所執行擴大臨檢勤務，因暑氣逼人，遂有員警於勤前教育中，向所長你建議可否不必著防彈衣及不戴防彈頭盔，以便提升執勤效率，你應如何處置？
(A)得決定不著防彈衣，但必須戴防彈頭盔
(B)應著防彈衣，但得決定不戴防彈頭盔
(C)經報告分局長同意得不著防彈衣，但必須戴防彈頭盔
(D)應著防彈衣，經報告分局長同意得不戴防彈頭盔

7 派出所接獲分局勤務指揮中心通報，該轄區有疑似家庭暴力之案件發生，所長帶同所內員警趕赴現場時，發現夫妻大聲爭吵，該夫全身酒味且隨手拿起木棍追打其妻兒，完全不聽勸阻，認為有違反家庭暴力罪嫌疑重大，請問此時應如何處理較為適宜？
(A)得逕行拘提該夫　(B)將夫妻分開即可　(C)將妻兒帶離現場　(D)將木棍奪下即可

8 經民眾檢舉某「養生館」從事色情按摩服務，你帶班執行該處所臨檢勤務時，依規定應如何處理？

(A)發現僅違規僱用明眼人按摩，依身心障礙者權益保障法處罰

(B)發現僅違規僱用明眼人按摩，依社會秩序維護法之規定處罰

(C)發現有性交易行為，依刑法及社會秩序維護法之規定處罰

(D)發現有性交易行為，依就業服務法處罰

9 你偵辦轄內一起命案，死者為 23 歲甲女陳屍於住處，致命傷為頸部穿刺傷，臉部多處刀痕近乎毀容，下半身衣物遭褪去，但無遭到性侵害跡象。經你清查甲女財物損失，發現甲女身上配戴一條金項鍊遺失，偵查發現死者前男友乙涉嫌本案，經請刑事局測謊人員協助偵查，下列測謊題目何者不宜？

(A)你是否持刀刺殺甲女　(B)你是否知道何人殺害甲女

(C)你是否拿走甲女項鍊　(D)你是否意圖性侵害甲女

10 你是偵查隊分隊長，率隊依法搜索搶匪藏匿處所，搜索過程中你發現廚房內某牆壁為中空隔板，疑似藏有槍枝，但該搶匪堅持否認藏有槍枝，此時你應如何處理？

(A)請木工撬開隔板，執行搜索

(B)請示法官並經同意後，請木工撬開隔板，執行搜索

(C)請示檢察官並經同意後，請木工撬開隔板，執行搜索

(D)為避免被告毀損，不宜撬開隔板

11 你是派出所所長帶隊巡邏，接獲通報鄰近 KTV 有鬥毆事件，到達現場發現兩派人馬分別有 4 名及 6 名男子，多人受到輕傷，下列處理方式何者最適當？

(A)詢問傷者願意提出告訴後，始啟動偵查作為

(B)雙方在現場達成和解，不提告訴，故無調查必要

(C)無論是否提起告訴，本案可依社會秩序維護法第 87 條辦理移送簡易法庭

(D)無論是否提起告訴，現場助勢者均依刑法第 283 條聚眾鬥毆罪送辦

12 當接獲同仁報告轄內發生 A1 類交通事故，同仁已在現場處理，你抵達現場後，下列何者是最優先的處理作為？

(A)督促處理同仁要審慎蒐證詳細測繪與照相　(B)先慰問處理同仁之辛勞，給予鼓勵與肯定

(C)對留置於現場之死者屍體是否妥為保護　(D)先檢視事故現場警戒安全措施是否完善

13 你帶領同仁前往處理勤務指揮中心通報轄內發生的 A1 類交通事故，抵達現場後發現是肇事逃逸案件，下列何者是最優先的處理作為？

(A)回報勤務指揮中心，指派刑事或鑑識人員到場支援蒐證

(B)尋找現場目擊證人，以確認肇逃車輛特徵與逃逸方向

(C)詳細蒐集事故現場路面跡證，掌握輪跡跡證並測繪及照相

(D)派員前往調集路口監視器畫面等跡證以掌握肇逃車輛行蹤

14 你擔任交通分隊長，於處理移置保管之車輛時，擬通知車輛所有人限期領回，卻發現無法查明車輛所有人，下列處置作為何者正確？
(A)經公告 2 個月，仍無人認領者，由交通警察大隊拍賣之
(B)經公告 3 個月，仍無人認領者，由移置保管機關拍賣之
(C)經公告 2 個月，仍無人認領者，由法務部行政執行署拍賣之
(D)經公告 3 個月，仍無人認領者，視同廢棄物自行清除之

15 你於尖峰時間督導交通疏導勤務，發現員警以手控號誌代替手勢指揮疏導，請問下列何者是手控號誌之適當時機？
(A)特種警衛對象座車通過路口時
(B)在獨立號誌路口，當流量眾多尚未擁擠時
(C)在連鎖號誌路口，當車速、流量均普通時
(D)左轉車流影響行車順暢時

16 你帶班取締交通違規，發現有一車輛蛇行，經攔停查證後，發現該車輛過去曾因在道路上競駛經受吊扣牌照之處分，對於該車輛之處置，你應下達何種指示？
(A)當場扣留車輛
(B)當場移置保管車輛
(C)當場暫代保管車輛
(D)車輛限當日駛回

17 你帶班執行交通稽查，發現甲騎機車未依規定兩段式左轉，經攔停查證甲為 13 歲之國中生，該車為其父親所有，也是甲之監護人，你於現場處置，下列何者適當？
(A)僅對甲之父親舉發處罰
(B)同時對甲與其父親舉發處罰
(C)調查甲之父親是否允許騎機車
(D)查扣機車後將甲放行

18 你是派出所所長，在外執行交整勤務的員警甲以無線電向你報告：「○○路口全面交通飽和，各方向車輛均無法通行」，下列你的指示何者不恰當？
(A)請甲優先維持該路口之淨空
(B)請甲先指揮一方向之車輛通行
(C)立即通報分局長，並請求支援處理
(D)立即派員前往該路口，管制車輛勿繼續進入

19 網路動員集會遊行改變聚眾活動的樣態，各警察機關應加強集會、遊行聚眾應處能力，你正要擬定安全維護計畫，下列何者作為最不適當？
(A)不宜事先與集會、遊行團體接觸，避免困擾
(B)事中妥適處置，並有效複式蒐證，依事證嚴正依法處理
(C)對相關單位所提供情資，強化傳遞及通報，加強警力整備
(D)對於相關單位網路媒體情蒐，納入指揮所作業

20 依司法院釋字第 718 號解釋意旨，內政部於 103 年 12 月 29 日函頒「偶發性及緊急性集會遊行處理原則」以作為修法通過前，處理與認定偶發性及緊急性集會遊行之準據；你是分局承辦人員，下列敘述何者為正確處理？
(A)偶發性集會遊行無需申請許可；緊急性集會遊行提出申請，立即核辦
(B)偶發性集會遊行現地直接申請；緊急性集會遊行提出申請，立即核辦
(C)偶發性集會遊行無需申請許可；緊急性集會遊行不待申請，立即核辦
(D)偶發性集會遊行無需申請許可；緊急性集會遊行無須申請，立即核辦

代號：50130-50530
50730-51030
51230-51330
頁次：4－1

106年公務人員特種考試警察人員、一般警察人員考試及106年特種考試交通事業鐵路人員、退除役軍人轉任公務人員考試試題

考 試 別：警察人員考試
等　　別：三等考試
類 科 別：行政警察人員、外事警察人員（選試英語）、刑事警察人員、公共安全人員、犯罪防治人員預防組、交通警察人員交通組、警察資訊管理人員、刑事鑑識人員、國境警察人員、警察法制人員、行政管理人員
科　　目：警察情境實務（包括警察法規、實務操作標準作業程序、人權保障與正當法律程序）
考試時間：2小時　　座號：＿＿＿＿＿＿

※注意：禁止使用電子計算器。

甲、申論題部分：（60分）
㈠不必抄題，作答時請將試題題號及答案依照順序寫在申論試卷上，於本試題上作答者，不予計分。
㈡請以藍、黑色鋼筆或原子筆在申論試卷上作答。

一、你是派出所所長，依分局規劃地點帶班執行路檢勤務時，發現一部自小客車左右搖晃，看見駕駛人疑似使用手機通話，經員警攔停之後：
㈠你應指揮員警執行那些措施？（10分）
㈡若該駕駛不願下車並將車門上鎖拒絕受檢，將如何處置？（10分）

二、甲乙返家欲於門前路旁停車，因車流頗大，甲下車指揮乙倒車，乙停妥後發現甲被撞倒於車後底盤下方，甲經送醫急救不治，乙報警處理，你是交通分隊長前往處理。
㈠該事故是否為道路交通事故？理由為何？（10分）
㈡本事故現場調查蒐證程序與刑事案件處理有無差別？理由為何？（10分）

三、為防制飆車活動，警察局訂有「便衣偵防車錄影（照相）之隱性勤務」，可於非假日執行，以便查抄飆車族車牌建立資料。你是交通分隊長，帶領著警員、替代役男，三人著便衣執行定點守望勤務，將偵防車停於郊外路邊；晚上9時許，替代役男拿著相機朝經過之機車以閃光燈拍照，約15分鐘後，有一機車駕駛人甲帶領著5輛機車共10名年輕人，手拿棍棒來勢洶洶的到達執勤現場。此時，你會採取何種處置？（20分）

乙、測驗題部分：（40分）　　代號：3501
㈠本試題為單一選擇題，請選出一個正確或最適當的答案，複選作答者，該題不予計分。
㈡共20題，每題2分，須用2B鉛筆在試卡上依題號清楚劃記，於本試題或申論試卷上作答者，不予計分。

1　你擔任值班勤務時，受理某女遭手機簡訊方式之性騷擾報案，下列何者為正確處置方式？
(A)製作詢問紀錄時，不採用調查筆錄格式
(B)本案適用「減少被害人重複陳述作業要點」辦理
(C)製作詢問紀錄（筆錄）時，申訴人真實姓名須使用代碼
(D)依規定將調查結果函知該女戶籍地之警察機關

2 你是偵查隊分隊長，深夜於執行肅竊專案勤務時，經埋伏逮捕竊盜現行犯甲，後續你得採取之措施，下列何者正確？
(A)應於逮捕之時起 16 小時內，將甲解送檢察官訊問
(B)被害人若表示不願追究時，得於製作訊問筆錄後將甲釋放
(C)得視需要，對甲加戴有警徽標誌之安全帽
(D)應告知甲得拒絕陳述其人別資料

3 甲駕駛 35 公噸半聯結車載運鋼筋行駛在路上，發現前方有警察設站攔檢，乃將車暫停於路旁伺機而動，你帶班巡邏經過該車加以稽查，甲出示鋼筋出貨單記載重量 40 公噸，對於超載行為何種處置最適當？
(A)半聯結車無行駛行為不能舉發
(B)依法舉發半聯結車違規超載
(C)以規避攔檢拒絕稽查為由舉發
(D)帶回隊部調查超載屬實後再舉發

4 你帶領員警甲執行巡邏勤務時，接獲通報轄區捷運出口處攤販聚集，你們到達現場處理時，攤販皆拒絕出示證件並大吵大鬧，引起路人圍觀，場面難以控制，下列何項處置最不適當？
(A)嚴守分際，不隨之起舞
(B)立即請求支援，以優勢警力執法
(C)使用警械，嚴正執法
(D)適時運用各項器材蒐證

5 你接獲線報稱在某旅館房間內有人在施用毒品，經你查證可能性甚高，並聲請搜索票獲准，乃攜搜索票赴該旅館搜索，該房間有傳出交談聲但房門深鎖，為打開該房門並有效完成搜索，下列何項處置最適當？
(A)表明警察身分，說明來意，請其開門後，出示搜索票並實施搜索
(B)會同旅館服務員，並由服務員請其開門後，出示搜索票並實施搜索
(C)破門而入後，出示搜索票並實施搜索
(D)在門外守候，等待其外出後再入內實施搜索

6 你是派出所所長，對員警處理護送有傷害自己之虞的精神病患時，下列何項處置程序不適當？
(A)同時通知衛生、消防單位派員前往協助處理
(B)通知消防或衛生單位提供救護車護送就醫
(C)轉介衛生、消防單位人員直接護送醫療機構就醫
(D)查明精神病患身分

7 派出所在取締妨害風化（俗）案件時，對獲准居留外籍配偶於營業場所內單純從事坐檯陪酒，並收取坐檯費用者，若刑法或社會秩序維護法尚無處罰之規定，則該派出所應作何種程序之處理？
(A)將該等外籍配偶請回，無須處理
(B)具保後，將該等外籍配偶飭回
(C)函請內政部移民署依權責處理
(D)函請內政部警政署依權責處理

8 你是警察分局負責正俗業務巡官，某日至轄區內某汽車旅館臨檢稽查時，查獲私娼甲與嫖客乙姦宿於房間內，經詢乙已交付甲新臺幣 5,000 元，本案之交易金額 5,000 元應如何處理？
(A)宣告沒收
(B)宣告沒入
(C)發還給甲
(D)發還給乙

9 你與警員甲擔服 20 時至 22 時巡邏勤務，發現停於路旁可疑之自用小客車，懸掛疑似失竊車牌，然因該車貼有深黑色隔熱紙，當在進行查證時，該車發現警車時立即發動並加速駛離，甲見狀立即尾隨在後，並通報分局勤務指揮中心支援，下列有關處理程序何者錯誤？
(A)以麥克風告知該車靠路邊受檢
(B)通報勤務指揮中心該車車號、車種廠牌、顏色等
(C)實施攔截圍捕時對空鳴槍喝令停車
(D)支援人員應善用號誌引導該車至車陣中

10 你是分局偵查隊偵查員，接獲熟識的民眾電話報案，轄內某珠寶店剛發生搶案，搶匪疑似有兩人，均手持槍枝，並已駕車逃逸，請你趕過去，此時你的優先處置為何？

(A)盡速前往案發地點，以了解真實情況

(B)立即通報勤務指揮中心，進行攔截圍捕

(C)向該民眾盡量問清楚案件細節與案發地點，再前往現場處理

(D)立即趕至現場以緝捕現行犯

11 當接獲勤務指揮中心通報轄內發生 A2 類交通事故，你帶領同仁抵達現場，發現傷者坐在路中央，所幸傷勢不重，下列何者為最適當的處理作為？

(A)先檢視傷者，並將其迅速移動至路邊安全之處所等待送醫

(B)先進行事故現場之警戒安全措施後，再視傷者情況並做適當之通報

(C)先進行傷者之現場定位後，再將傷者移動至路邊安全處所等待救護送醫

(D)先進行事故現場之警戒措施，接著照相定位後，再移動傷者至路邊等待就醫

12 婦人甲委託徵信社蒐集其夫婚外情證據，某日凌晨 1 時許，甲與徵信社人員順利尾隨及拍攝到其夫與另一女子牽手進入該女之住處，甲除要徵信社人員密靜地守住前後門，並立即到該轄區派出所報案。你是派出所所長，該如何處理？

(A)關懷安撫甲情緒，通知渠長輩到場協助，勸和為主，不宜積極介入家庭糾紛，以備案處理

(B)因有時間急迫性，渠口頭報案即可逕行派員會同前往，待查獲妨害婚姻事實，視甲是否提出告訴，始製作筆錄

(C)先確定婚姻存續關係及告訴意願，填寫切結書後，派員隨同甲前往現場

(D)受理報案並開立報案三聯單，第 1 聯交甲收執後，第 2 聯通報分局勤務指揮中心，請求派遣警力會同甲前往處理

13 你前往處理甲、乙二車之 A2 類交通事故，抵達現場時，發現甲車駕駛已先行離開，甲車乘客 1 名留在現場，乙車駕駛陳述甲有酒駕之情形，下列處置，何者最優先？

(A)立即對甲車乘客實施酒精濃度檢測

(B)依法對乙實施酒測，並設法聯絡甲回到現場實施酒測

(C)勘查甲車內是否有酒味，以確認乙陳述之真實性

(D)詢問甲車乘客，以確認甲是否有酒駕之情形

14 你帶班執行巡邏勤務，接獲勤務指揮中心通報，有機車騎士甲逆向行駛影響用路人行車安全，你抵達現場攔停甲，發現疑似身上有酒氣，下列何種是錯誤的作法？

(A)要求甲出示駕照、行照，並舉發其逆向行駛之違規行為

(B)查證該車輛是否為失竊車輛

(C)避免執勤時發生危害，逕行對甲搜索

(D)要求甲出示駕照、行照並實施酒測

15 你偵辦一起工作職場性侵案件，甲女稱乙男在 2 個月前對她性侵，並提出乙男事後道歉及賠償的簡訊作為憑證，檢視簡訊內容未與性侵有關，而通知乙男到案說明，其矢口否認性侵，表示道歉及賠償係工作上的糾紛，另指曾拒絕甲女告白，其懷恨在心所以誣告他。因案件相隔已久，遂請測謊專家協助，經測謊結果，乙男對性侵甲女的問題上有不實反應。你如何解讀此測謊結果？

(A)不實反應表示乙男做人不實在，與本案無關連

(B)測謊之科學性薄弱，難以從此不實反應證實乙男涉案

(C)表示乙男對相關案情未完全說實話，仍需其他證據以連結犯罪行為

(D)不實反應顯示有說謊，可直接與犯罪行為進行連結

16 你帶班執行巡邏勤務，接獲勤務指揮中心通報，有群青少年騎機車在道路上飆車，且持球棒亂揮，你率員攔停該群青少年後，下列何者是最優先的處理作為？

(A)依規定舉發其飆車違規行為

(B)立即有效制止暴力，並衡量警力人數俟機逮捕

(C)如為未滿 14 歲者，立即通知家長帶回

(D)如為未滿 18 歲者，得公布其法定代理人姓名

17 民眾報案指稱有一自用小客車長期停於路邊停車格內未移動，你前往處理發現該車車體髒污、鏽蝕、破損，外觀上明顯失去原效用，並以電腦查詢車號，確認該車不是失竊、協尋車輛，你應採取下列何種處置？

(A)認定該車為違規停車，於擋風玻璃雨刷處夾放逾時違規停車通知書

(B)認定該車為廢棄車輛，於車體明顯處張貼清理通知書

(C)認定該車為廢棄車輛，逕行通知環境保護局辦理移置作業

(D)認定該車為道路障礙，通知拖吊車協助拖吊移置

18 你帶班執行巡邏勤務，發現一裝載散裝貨物（非定量包裝貨物）之大貨車疑似超載，經攔停檢查後，查該駕駛人未隨車攜帶出貨磅單，其出貨公司在 1 公里路程內，且 1 公里路程內有地磅處所。為確認並舉證該大貨車有無超載之情節，下列何種處置最適當？

(A)請駕駛人自陳裝載重量，並加以記錄

(B)陪同駕駛人至出貨公司，拿取出貨磅單作為證據

(C)令駕駛人駕車前往該地磅處所，強制過磅取得證據

(D)丈量貨物之體積，調查貨物之密度，據以核算貨物之重量

19 你帶班執行勤務，發現一輛計程車在禁止臨時停車路段違規停車載客，乃攔停該違規車輛以查驗證照，該計程車駕駛人有下列何種行為，你得以認定其不服稽查取締？

(A)拒絕出示駕照、行照　(B)拒絕於舉發單上簽名

(C)拒絕收受舉發單　(D)違反禁止臨時停車規定

20 你身為聚眾活動安全維護分區指揮官，授命執行驅離任務時，下列何者錯誤？

(A)採取之方法應有助於維安目的之達成

(B)有多種同樣能達成維安目的之方法時，應選擇對人民權益損害最少者

(C)採取驅離之方法所造成之損害，不得與欲達成維安目的之利益顯失均衡

(D)執行驅離時，為達成維安目的可採取最便利之手段，且可超越必要之程度

代號：50120-50520
50720-51120
51320-51420
頁次：4－1

107年公務人員特種考試警察人員、一般警察人員考試及107年特種考試交通事業鐵路人員考試試題

考 試 別：警察人員考試
等　　別：三等考試
類 科 別：行政警察人員、外事警察人員（選試英語）、刑事警察人員、公共安全人員、犯罪防治人員預防組、交通警察人員交通組、交通警察人員電訊組、警察資訊管理人員、刑事鑑識人員、國境警察人員、警察法制人員、行政管理人員
科　　目：警察情境實務（包括警察法規、實務操作標準作業程序、人權保障與正當法律程序）
考試時間：2小時　　座號：_____

※注意：禁止使用電子計算器。

甲、申論題部分：（60分）
㈠不必抄題，作答時請將試題題號及答案依照順序寫在申論試卷上，於本試題上作答者，不予計分。
㈡請以藍、黑色鋼筆或原子筆在申論試卷上作答。
㈢本科目除專門名詞或數理公式外，應使用本國文字作答。

一、你率領一小隊持拘票前往某出租套房大樓，拘提一名違反槍砲彈藥刀械管制條例之嫌疑人甲，上樓後正巧與甲在套房門口遭遇，甲開2槍後逃逸，並由頂樓跳入隔壁大樓，經陽台進入1間公寓挾持1名男大學生。請依此狀況，回答下列問題：
㈠你在現場應如何應變處置？（10分）
㈡若甲拒不投降並威脅殺害大學生，警方後續應採取何種作為？（10分）

二、最近使用社群媒體之聚眾活動，迅速動員大批群眾，當面對警察執行公權力時，群眾隨時隨地進行反蒐證，易曲解法律，傳播不實訊息而誣陷警察之執法。你是現場分區指揮官，主持勤前教育時，應如何提示強化勤務作為？（20分）

三、民眾甲違規停車，遭取締時與警方拉扯並出手攻擊執勤警員，被帶回派出所。甲質疑警方執法過當，打電話請市議員到場協助，市議員抵達派出所後，以監督市政身分關切，暗示警方將大事化小，一定得放人。你是該所所長，應如何回應市議員之關切及處理本案？（20分）

乙、測驗題部分：（40分）　　代號：2501
㈠本測驗試題為單一選擇題，請選出一個正確或最適當的答案，複選作答者，該題不予計分。
㈡共20題，每題2分，須用2B鉛筆在試卡上依題號清楚劃記，於本試題或申論試卷上作答者，不予計分。

1 犯罪嫌疑人甲到分局偵查隊接受詢問，一開始表明無須選聘辯護人，但在詢問期間卻又表示要聘請辯護人為他辯護，你面臨此狀況應如何回應？
(A)將情況報告分局長後，再報請檢察官核示
(B)應接受甲要求，暫停詢問並立即進行選聘作業程序
(C)可接受甲要求，但應將詢問調查筆錄告一段落後，再進行選聘
(D)不接受甲要求，並告知事前已表示不需辯護人，且詢問正進行中

2 你是派出所所長，有民眾舉家出國旅遊一週，申請加強住宅巡邏，下列何種處置最不適當？
(A)申請人舉家外出後，每 2 至 4 小時至少巡邏 1 班次
(B)告知申請人必須親自到派出所或分局申請
(C)受理員警查證後，於申請人住宅周邊隱密處設置臨時巡邏箱
(D)申請人返家後，收回臨時巡邏箱，並請申請人於巡邏簽章表簽章

3 你是分局偵查隊分隊長，著便衣執行正俗專案勤務時，於轄區公園內遇甲攔阻你的去路，但並未拉扯你的衣物或身體，表示可以介紹朋友給你到汽車旅館從事性交易。此時你表明身分，對甲應如何處置？
(A)甲之行為尚未違反社會秩序維護法，僅口頭告誡即可
(B)甲之行為雖已違反社會秩序維護法，但因性交易未遂，故乃不罰
(C)甲之行為已違反社會秩序維護法，應帶回訊問，由分局裁定處罰
(D)甲之行為已違反社會秩序維護法，應帶回訊問，移送地方法院簡易庭裁定之

4 你接獲民眾報案前往交通事故現場處理時，發現係屬於造成車頭損壞之 A3 事故，經事故當事人甲告知，另一事故車輛駕駛人乙未下車處理即駛離，甲僅記下乙車之車型及顏色，但未看清車牌號碼，下列何者非優先處理事項？
(A)測繪事故現場，並分析研判人車動態
(B)找尋事故現場目擊者，掌控逃逸車輛行蹤
(C)蒐集事故現場散落物、車體碎片等跡證
(D)立即通報勤務指揮中心，攔查該逃逸車輛

5 你是警察分局偵查隊分隊長，某日接獲勤務指揮中心通報某民宅發生命案，當你帶隊最先抵達現場時，發現有名男子倒臥於民宅內客廳血流如注，且已失去意識，你首要採取之措施為何？
(A)保全現場 (B)救護傷患 (C)保全證物 (D)確認犯嫌

6 你帶班執行取締酒駕勤務時，發現駕駛人甲臉色潮紅，要求甲配合檢測呼氣酒精濃度，甲檢測結果為酒精濃度 0.29MG/L，甲遂質疑酒精測定器不準確，要求再測一次，下列何項處置最適當？
(A)提供礦泉水給甲漱口後，以原酒測器再行檢測一次
(B)明確告知等 15 分鐘後，以原酒測器再行檢測一次
(C)出示酒測器年度檢驗合格證書，表明此檢測器符合標準
(D)為讓甲心服口服，以另一部酒測器再行實施檢測

7 甲意圖賣淫，拜託乙協助於某飯店大廳散發名片，甲則於飯店房間內等候客人上門。你是轄區派出所所長，於接獲該飯店經理通報後，前往處理查獲上情屬實。甲之行為，依社會秩序維護法相關條文規定，應如何處罰？
(A)不罰 (B)依教唆他人違序行為處罰
(C)依利用他人違序行為處罰 (D)依幫助他人違序行為處罰

8 你是偵查隊分隊長，接獲線報轄內一列管強盜通緝犯藏身於縣內其他分局轄區民宅，為恐該通緝犯再次逃逸，你即向隊長報告請其編排勤務，俾越區查緝，下列何項處置較為適當？

(A)填具越區通報單，請分局勤務指揮中心傳真管轄分局後，前往查緝

(B)依規定向隊長及勤務指揮中心報告後，前往查緝

(C)因未領用槍械，所以得不用通報，如有查獲人犯再補傳（送）越區通報單

(D)為防查緝行動曝光以不通報為宜，惟查緝結果應詳述於工作記錄簿備查

9 你帶班實施臨檢時，甲未攜帶身分證件，而員警現場能使用之所有查詢工具與方法，亦無從確定其身分，據當時狀況研判，決定帶回派出所查證，而於甲同意下，執勤應注意下列何事項？

(A)帶往派出所查證，並自攔停起不得逾 8 小時

(B)帶往派出所查證，並自攔停起不得逾 3 小時

(C)必須逕行現場逮捕並上手銬帶往派出所查證

(D)必須以強制力及優勢警力戒護並帶往派出所查證

10 你帶領派出所同仁處理 A3 交通事故，抵達時事故當事人均在現場，且雙方車輛均已移至路邊，而未作終止位置之定位時，下列處置何者最適當？

(A)先回報勤務指揮中心事故現場狀況　(B)詢問事故當事人是否已經達成和解

(C)詢問雙方車輛碰撞型態與終止位置　(D)無須通報交通分隊到現場處理

11 你於凌晨 2 時 10 分抵達一處命案現場，發現死者倒臥於地上，頸部有一連接兩耳的長刀傷，屍體旁有一把武士刀及數滴血跡，死者上半身赤裸，手表碎裂，時間停留在 9 時 5 分；根據以上資訊，你做出的最可能推論為何？

(A)死者可能在其他地方遇害　(B)可能為自殺案件

(C)死者可能認識兇手　(D)兇手可能為幫派分子

12 你於 1 月 1 日 21 時執行犯罪嫌疑人甲拘提作業，並於當日 23 時將甲拘提到案，應將逮捕拘禁之原因至遲於何時前，以書面告知甲及其指定之親友？

(A)1 月 1 日 23 時　(B)1 月 2 日 7 時　(C)1 月 2 日 15 時　(D)1 月 2 日 23 時

13 你帶班執行取締酒後駕車勤務時，自小客車駕駛甲行經該攔查地點未依指示停車受檢，經攔停甲後，下列處置，何者最優先？

(A)逕行對甲未依指示停車受檢行為，製單舉發，並當場移置保管其車輛

(B)出示證件表明身分，告知甲行經設有告示執行酒測勤務處所，未依指示停車接受酒測稽查

(C)先要求甲引擎熄火下車，並查證其身分後，依法製單舉發，並當場移置保管其車輛

(D)先觀察甲有無酒後駕車之徵兆，經詢問飲酒結束時間達 15 分鐘以上時，依規定對其實施酒測

14 你帶隊執行 A1 類肇事逃逸案件之現場採證工作，基於連結指向某特定肇事車輛之考慮，下列何項跡證之連結較薄弱？
(A)血液之噴濺痕 (B)散落之車頭燈碎片 (C)地面之輪胎痕跡 (D)掉落之保險桿破片

15 你持搜索票，帶隊前往甲處搜索，於搜索現場發現數十部燒錄器，然未查獲盜版光碟片。經詢問被搜索人盜版光碟片之去處，其答稱均置於離甲處 1 公里遠之乙處（為被搜索人所有）。下列作為何者正確？
(A)可逕赴乙處搜索，扣押盜版光碟片，搜索扣押筆錄之執行處所應載明於甲處
(B)可逕赴乙處搜索，扣押盜版光碟片，搜索扣押筆錄之執行處所應載明於甲處及乙處
(C)經被搜索人同意搜索乙處並製作筆錄後，再搜索乙處，扣押盜版光碟片
(D)不論被搜索人是否自願性同意，均不得前往乙處搜索，仍需使用搜索票執行搜索

16 你是分局偵查隊分隊長，近期轄區密集發生多起特定車型轎車音響、行車記錄器竊盜案，你由手法研判可能同一人所為，但無其他任何跡證可連結與證明，僅在其中一件案件在車上採取疑似竊嫌犯案時遭玻璃割傷遺留之血跡，比對出某一特定嫌疑人，下列作為何者最適當？
(A)跟監蒐證其犯案事實與銷贓地點，在其犯案既遂時點逮捕
(B)聲請通訊監察，以了解該竊車集團關係
(C)私下請託保全業者在犯嫌使用車輛裝設 GPS，掌握其車行動向及銷贓地點
(D)直接聲請拘票拘提犯嫌，並附帶搜索其住所

17 自小客車駕駛甲行駛內側車道，在前方行駛的小貨車上掉落了一個大車輪，緊急往外側車道閃避，被乙所駕駛的自小客車車頭攔腰撞上右前門，據蒐證調查結果發現該小貨車為丙所有，經通知前來接受調查，丙坦承事故現場大輪胎確為其行經時所掉落，下列何者為本案事故主要發生原因？
(A)甲任意變換車道 (B)丙駕駛小貨車裝載貨物捆紮不牢掉落
(C)甲未注意車前狀況 (D)丙駕駛小貨車肇事逃逸

18 你是交通分隊長，深夜有一名醉漢甲行走於快速公路，經通報巡邏員警將甲帶回隊部。甲因情緒激動，浮躁不安，你乃指示同仁對甲實施管束，下列處置何者錯誤？
(A)得檢查甲之身體 (B)得檢查甲攜帶之物品
(C)對甲實施酒精濃度檢測 (D)告知甲得依法聲請提審

19 中正、中山路口號誌正常運作，經查張三無照騎乘李四所有的機車，由東向西行駛在中正路闖紅燈，與南向北行駛在中山路由王五所駕駛的小客車在路口發生碰撞，造成張三人車倒地後撞及行人劉六，當你赴現場處理事故要填具「事故當事人登記聯單」時，何人應列為第一當事人？
(A)張三 (B)李四 (C)王五 (D)劉六

20 你執行各項專案勤務時，有關處理聚眾活動之蒐證作為，下列何者不適當？
(A)執勤同仁遇有狀況，務必立即全程且完整蒐證，以利事後查究責任及釐清真相
(B)充分配置蒐證小組，採多角度之複式全程蒐證，並運用 M-police、微波視訊及路口監視系統等設備
(C)刑事警察人員不足或尚未到達之前，針對已舉行之集會遊行或聚眾活動過程，可免執行蒐證
(D)蒐證編組人員均應具嫻熟之蒐證能力，並攜帶適當裝備，全程蒐證，以釐清真相

代號：50120-50520
50720-51020
51220-51320
頁次：4－1

108年公務人員特種考試警察人員、一般警察人員考試及108年特種考試交通事業鐵路人員、退除役軍人轉任公務人員考試試題

考 試 別：警察人員考試
等　　別：三等考試
類 科 別：行政警察人員、外事警察人員（選試英語）、刑事警察人員、公共安全人員、犯罪防治人員預防組、交通警察人員交通組、警察資訊管理人員、刑事鑑識人員、國境警察人員、警察法制人員、行政管理人員
科　　目：警察情境實務（包括警察法規、實務操作標準作業程序、人權保障與正當法律程序）
考試時間：2小時　　座號：＿＿＿＿＿＿

※注意：禁止使用電子計算器。

甲、申論題部分：（60分）
㈠不必抄題，作答時請將試題題號及答案依照順序寫在申論試卷上，於本試題上作答者，不予計分。
㈡請以藍、黑色鋼筆或原子筆在申論試卷上作答。
㈢本科目除專門名詞或數理公式外，應使用本國文字作答。

一、立委候選人甲舉辦問政說明會，台下聽眾約500人，突有支持乙候選人之群眾約 50 人在現場鼓噪，企圖擾亂會場秩序，場面甚為混亂且已有零星衝突發生；你是現場指揮官，應如何處置？（20分）

二、你持法官簽發之搜索票到甲家中搜索，搜索票記載應搜索之犯罪嫌疑人為甲，應扣押物為安非他命及其他毒品、分裝與施用器具，應加搜索之處所為甲之住屋全部。你抵達甲住屋執行搜索時，發生下列情況將如何處理？並說明理由。
㈠你尚未出示搜索票，甲見警到來即往屋內跑。（6分）
㈡搜索當中，甲的兒子乙表示要出門去上班，同時又有訪客丙到來。（7分）
㈢你發現甲的女兒丁右褲袋鼓起，懷疑其右褲袋內藏有應扣押物。（7分）

三、你帶班執行巡邏勤務時，於設有固定地磅處所1公里內路段，發現甲駕駛之砂石車，疑似有超載砂石，經指示甲停車接受稽查時：
㈠若甲不服從稽查停車而棄車逃逸，此時你應如何處置？（10分）
㈡若甲停車受檢，經查行車執照核定總重量為 35 公噸，於過磅後總載重量達41.5公噸，你應如何舉發違規行為？（10分）

乙、測驗題部分：（40分）　　代號：2501
㈠本測驗試題為單一選擇題，請選出一個正確或最適當的答案，複選作答者，該題不予計分。
㈡共20題，每題2分，須用2B鉛筆在試卡上依題號清楚劃記，於本試題或申論試卷上作答者，不予計分。

1 你是派出所所長，值班員警受理民眾報案，稱有一卡車在附近農地傾倒廢棄物，你應指示員警作何處置？
(A)告知報案人該案件警察機關無管轄權，請其向有管轄權之機關報案
(B)基於服務精神，應代為查明管轄機關後，請其向有管轄權之機關報案
(C)應即通報或移送有管轄權之機關處理，並告知報案人
(D)基於單一窗口作業，一律受理報案，俟函送地檢署後再由檢察官分案

2 警員甲值班時，民眾乙前來派出所報案，稱在家中遭配偶毆打，並出具遭毆打之驗傷單，乙表示僅要控告配偶傷害罪；你是所長，本案你指導甲除受理傷害部分外，尚應如何處置？
(A)須填寫「家庭暴力事件通報表」，但須徵求乙同意
(B)須填寫「家庭暴力事件通報表」，無須徵求乙同意
(C)無須填寫「家庭暴力事件通報表」，但須詳載筆錄
(D)無須填寫「家庭暴力事件通報表」，填註工作紀錄簿備查

3 警員甲實施警勤區訪查治安顧慮人口乙時，乙拒絕甲進入其住宅內訪查，甲詢問所長你，如何處置最適當？
(A)得依刑法妨害公務罪現行犯，將乙逮捕
(B)得經分局長核准後，逕行進入訪查
(C)得經警察局長核准後，逕行進入訪查
(D)委婉說明來意，但不得逕行進入訪查

4 甲因欠乙 3 萬元債務無力償還，乃與乙商議共赴飯店住一晚以免除債務，二人於飯店房間內完成性行為即遭警方查獲。你是分局承辦巡官，依社會秩序維護法現行規定，就甲、乙之行為應如何處罰？
(A)甲、乙二人係合意行為，均不罰
(B)甲、乙二人均由警察分局處新臺幣 3 萬元以下罰鍰
(C)甲由警察分局處新臺幣 3 萬元以下罰鍰，乙則不罰
(D)甲不罰，乙則由警察分局處新臺幣 3 萬元以下罰鍰

5 你是偵查隊分隊長，轄區發生了一輛自小客車撞擊多部摩托車，造成三死三傷，肇事車輛車前明顯受到重擊而受損，也造成安全氣囊開啟，車內三人均已下車。現場目擊證人指認的駕駛，與自稱是肇事車輛的駕駛人不符，疑有頂罪情事，另證人稱當時有聞到酒味。你處理本案最優先事項為何？
(A)立即採集車內的證物，以利釐清肇事責任
(B)可能形成重大新聞事件，立即處理新聞
(C)立即查明當時在車內的相關人員身分，並進行酒測
(D)立即派人到醫院詢問被害人

6 派出所接獲報案稱甲在轄區某路口鬧事，你立即率一名警員前往處理，抵達現場盤查甲時，他突然出拳襲擊你的同仁，並搶走警棍攻擊他的頭部，血流如注，甲仍有繼續攻擊之意，下列處置何項最不適當？
(A)因同仁遭受暴力攻擊，得使用警械制止
(B)依妨害公務或傷害罪之現行犯加以逮捕
(C)立即救護同仁，並呼叫救護車
(D)迅速將同仁帶離現場，減少傷害

7 警員甲開警車追捕逃犯乙，乙倉惶開車逃離約 50 公尺，撞到丙開的車致其車輛損壞，事後丙知道是甲追逐乙才會造成乙撞到丙車，乃到派出所要向所長討公道，你是所長，應如何告訴丙最為適當？
(A)向乙請求民事損害賠償，也可依法請求國家賠償或補償
(B)會責請警員甲賠償其損害
(C)可依犯罪被害人保護法請求國家補償
(D)乙才是直接加害人，所以其損害與警察無關

8 你是派出所所長，晚間巡邏時見路邊一輛轎車不斷冒出白煙，上前盤查後發現車上一男一女精神恍惚，女子說自己身體不舒服，此時，你最優先的處置為何？
(A)先通報救護車 (B)帶到勤務處所調查
(C)通知其家人到場協助處理 (D)查證其身分及檢視車內

9 你帶隊執行路檢勤務，對甲進行身分查證，甲不同意表明身分，並當場陳述理由，表示異議。你認為甲陳述無理由，並繼續執行身分查證；此時甲又強烈表示不服，並請求給予紀錄，下列何種處置最適當？
(A)向甲再次說明其陳述無理由，並繼續執行身分查證，不需理會其任何之請求
(B)雖認為甲陳述無理由，但經其再次強力表示不服，為保障人權，立即停止執行身分查證
(C)填具「警察行使職權民眾異議紀錄表」交甲收執，並繼續執行身分查證
(D)填具「警察行使職權民眾異議紀錄表」交甲收執，且停止執行身分查證

10 勤務指揮中心通報轄內發生 A1 交通事故，你帶領同仁抵達現場時，發現死者一名，並有多人正在爭吵鬥毆，下列處置何種最優先？
(A)立即查證現場爭吵鬥毆民眾身分 (B)通報快打警力支援，防止鬥毆民眾傷害擴大
(C)先做好現場警戒措施，以保全現場 (D)先查明死者身分，並防止死者身體被碰撞

11 你帶隊執行臨檢勤務，發現一輛自小客車行駛偏離常軌，時有加速、突停之情況，駕駛行為顯有不穩，將其攔停後，駕駛人甲吐氣酒測值為 0mg/L，且未在車內發現疑似毒品或施用毒品器具，下列處置方式何者不適當？
(A)如甲坦承駕車前有施用毒品，依準現行犯逮捕
(B)如甲否認駕車前有施用毒品，且不同意接受尿液採驗時，得依準現行犯逮捕
(C)如甲否認駕車前有施用毒品，且同意接受尿液採驗時，帶返駐地製作警詢筆錄及採集尿液後放行
(D)為保護甲的安全，必要時得依警察職權行使法規定管束之

12 甲女的臉書遭到不明人士傳送 100 多則示愛訊息，內容強調自己性能力驚人，並欲餽贈現金與其發生性關係等，甲女遂向派出所報案，下列處理何者最不適當？
(A)受理本案，符合性騷擾防治法第 2 條一般性騷擾案件
(B)在隱密安全處詢問甲女，且過程一律全程錄影（音）
(C)若本案加害人身分不明，應召開調查處理小組會議，審查性騷擾事件是否成立
(D)調查處理小組調查結果應副知婦幼警察隊

13 派出所同仁於事故現場，通知你前往協助處理甲駕車自撞路邊電線桿，該車輛已反彈至道路上，甲仍坐於車內，且從其身上聞到濃濃之酒氣，下列處置何者最優先？
(A)詢問甲飲酒結束時間，超過 15 分鐘以上，立即實施酒測
(B)查看該車輛受損情形，以判斷自撞原因
(C)確認事故現場安全警戒措施是否完備
(D)了解事故現場跡證之蒐證測繪及照相工作是否完整

14 民眾報案，果園旁發現一名下身赤裸女童，身上有多處血跡，意識不清，你是該轄區派出所所長，率員抵達現場時，該女童已被送往醫院急救。下列何種處置最不適當？
(A)通報分局勤務指揮中心及分局長 (B)詢問被害人身分，通知家屬
(C)通報分局偵查隊及性侵害專責人員 (D)逕行現場採證

15 甲、乙因超車不當險擦撞，雙方一言不和發生扭打，甲持木棍攻擊乙，致乙血流滿面，有明顯撕裂傷，甲遂拋下木棍駕車離去。你接獲通報趕赴現場處理，乙向你陳述事發經過，並提供甲駕駛之車號，下列何項處置最為優先？
(A)告知乙至派出所提傷害告訴，立即鳴警笛追捕甲
(B)先將乙送醫救治，再派員至醫院製作告訴筆錄
(C)現場受理報案、填寫紀錄表後，將乙護送至管轄派出所提起傷害告訴
(D)維持刑案現場完整，俟派出所及鑑識小組到場後，將乙移交處理

16 轄區內發生槍擊案件，在車內座椅中取出彈頭一顆，在彈頭上面發現微物。專案小組為了要重建彈道的順序，下列那一項最無關？
(A)玻璃粉末 (B)血跡 (C)彈頭上的來福線特徵 (D)衣物纖維

17 大貨車與機車於路口發生事故，你到達現場後發現機車騎士當場傷重不治，對於肇事大貨車應如何處置？
(A)請司機將車移至安全處所，自行保管 (B)將車暫移置保管場，通知車主逕行領回
(C)將車扣押，於司機製作筆錄後領回 (D)將車暫時扣留，依蒐證程序處理

18 你帶班執行路檢勤務，攔停甲駕駛之汽車，你聞到異味，並於右駕駛座發現一包塑膠袋裝之白色粉狀物，甲宣稱該包為太白粉，此時你如何處理最適當？
(A)以手指沾少許粉末放入口中，嘗試其味道，以辨別是否為毒品
(B)目視觀察粉末顏色、顆粒大小及形狀，以查明甲陳述之真偽
(C)使用毒品檢驗試劑，進行呈色試驗，以初步鑑定是否為毒品
(D)直接逮捕甲，並查扣白色粉末送鑑定

19 你擔任國道交通分隊長，於執行稽查載運危險物品車輛之勤前教育時，對員警說明執勤時注意事項，下列何者不適當？
(A)指揮受檢車輛停於路肩或避車彎內，車身萬不可延伸至車道上
(B)巡邏車停於受檢車輛後方，而非前方，並宜保持 10 公尺以上之距離
(C)檢查載運車輛時，應站在輪胎旁邊，並敲打確認胎壓充足
(D)人員不可站立於車道上，並參考布質三角紅旗之風向，站立於上風處

20 你是派出所所長，處理各項集會遊行專案勤務時，有關媒體處理狀況與安維處置，下列作為何者不適當？
(A)對於媒體的不實報導，各相關警察局應遵循主官、業務及勤指三線系統層報，經署長核定後予以澄清
(B)遇有因勤務作為可能影響民眾權益事項，應即透過各種傳播媒體管道，加強宣導，有效降低民怨，爭取支持
(C)配合被陳抗機關事先規劃適當採訪地點，並請媒體記者佩掛識別標誌，確保媒體採訪權益及安全
(D)如需執行強力排除時，應先隔離媒體，避免混雜抗爭團體之間，影響執行驅離成效或導致媒體人員受傷

代號：50120-50520
50720-51120
51320
51420
頁次：4－1

109年公務人員特種考試警察人員、一般警察人員考試及109年特種考試交通事業鐵路人員考試試題

考 試 別：警察人員考試
等　　別：三等考試
類 科 別：行政警察人員、外事警察人員（選試英語）、刑事警察人員、公共安全人員、犯罪防治人員預防組、交通警察人員交通組、交通警察人員電訊組、警察資訊管理人員、刑事鑑識人員、國境警察人員、警察法制人員、行政管理人員
科　　目：警察情境實務（包括警察法規、實務操作標準作業程序、人權保障與正當法律程序）
考試時間：2小時　　座號：＿＿＿＿＿＿

※注意：禁止使用電子計算器。

甲、申論題部分：（60分）
㈠不必抄題，作答時請將試題題號及答案依照順序寫在申論試卷上，於本試題上作答者，不予計分。
㈡請以藍、黑色鋼筆或原子筆在申論試卷上作答。
㈢本科目除專門名詞或數理公式外，應使用本國文字作答。

一、分局規劃路檢勤務，指定路檢點，你正帶班前往途中，發現前面車輛走走停停，搖晃、蛇行、忽快忽慢、隨意變換車道，甚為可疑。請說明：
㈠有何法律依據可資攔停檢查及應採取作為？（10分）
㈡在檢查車輛時，目視副駕駛座上發現有外型、構造、材質類似真槍之槍枝，後續法律行為你要如何處理？（10分）

二、你是派出所所長，某日值班警員甲接獲民眾乙女報案，指稱其同居人丙因接獲勤區警員送達乙女所申請的民事保護令通知，丙因心生不滿除再度毆打乙女外，並欲引爆瓦斯桶和乙女同歸於盡。甲因事態緊急，向你請示本案應作如何處置。請問：
㈠針對丙欲引爆瓦斯桶和乙女同歸於盡一節，處理流程為何？需要特別注意那些事項？（10分）
㈡針對丙違反保護令罪一節，處理流程為何？需要特別注意那些事項？（10分）

三、轄區內里長甲打電話報案，表示在該里某巷弄裡有輛汽車停放多時無人使用，懷疑可能是失竊的車輛，派出所經查確為失竊的車輛，你奉命到場應如何處理？（20分）

乙、測驗題部分：（40 分）　　代號：2501

㈠本測驗試題為單一選擇題，請選出一個正確或最適當的答案，複選作答者，該題不予計分。

㈡共 20 題，每題 2 分，須用 2B 鉛筆在試卡上依題號清楚劃記，於本試題或申論試卷上作答者，不予計分。

1 警察執法應基於人權保障與公益公序的衡平，司法院大法官有諸多解釋與警察執法密切相關，對於司法院大法官解釋有關警察職權的解釋既屬審查「抽象規範」的成果，屢屢帶動警察法制重大變革，下列敘述何者正確？

(A)釋字第 166、251 號解釋違警罰法違反憲法第 23 條，而將之轉型為社會秩序維護法

(B)檢肅流氓條例經釋字第 385、523、631 等號解釋後，終於將該條例廢止，而制定組織犯罪防制條例

(C)集會遊行法因釋字第 454、718 號解釋而完成修法，刪除偶發性與緊急性集會遊行之申請規定

(D)釋字第 535 號解釋審查警察勤務條例臨檢規定之合憲性，促成警察職權行使法制定的臨門一腳

2 你是分局偵查隊分隊長，處理一精神障礙無法完全陳述之某甲涉嫌竊盜案，下列處理程序何者錯誤？

(A)向甲進行權利告知後，經甲主動表明無須選任辯護人，且要求即時詢問，應即逕行詢問

(B)應通知甲之法定代理人、直系或三親等內旁系血親或家長、家屬為甲選任辯護人。但不能通知者，不在此限

(C)若甲未經選任辯護人，應通知法律扶助機構，指派律師到場並交付委任狀後開始詢問

(D)等候律師逾 4 小時仍未到場，得逕行詢問

3 A 工廠負責人甲為感謝轄區派出所員警維護治安、交通，主動表示欲捐贈 10 臺桌上型電腦供派出所汰換老舊電腦，更新警察裝備，下列敘述何者錯誤？

(A)應先查詢 A 工廠及甲從事營業項目，不得有與警察職務或業務上有往來、監督關係或為利害關係人

(B)受贈電腦係民間捐贈財物，仍應列入機關財產登記

(C) A 工廠負責人甲之捐贈活動後，應備具相關文件，向派出所所轄之直轄市、縣（市）主管機關核備

(D)因派出所電腦已足夠，且廳舍空間有限，為善用社會資源，經徵詢甲同意後，可將 3 臺電腦移轉分局偵查隊使用

4 你擔任備勤時，奉令前往某餐廳處理打架滋事，到場後得知甲因酒醉與乙發生口角後，以拳頭毆打乙成傷，嗣乙於警詢中表示不願對甲提出告訴，下列敘述何者錯誤？

(A)可將甲依法實施管束

(B)將甲帶回管束時，得檢查受管束人之身體及所攜帶之物

(C)因乙不提告訴，不得依照社會秩序維護法處罰

(D)將甲帶回管束者，應開立管束通知書，告知依法可以提審

5 轄區居民到派出所報案指稱，其就讀高中女兒甲（17 歲）與男網友乙外出已 2 天沒有回家，行動電話關機，音訊全無，疑被網友乙誘拐脅迫，你受理報案時，下列處置何者不適當？

(A)請報案人提供甲之照片，主動公開通報協尋

(B)甲有被誘拐脅迫之虞，受理時應實施緊急查尋

(C)過濾失蹤人甲的背景資料，以利查尋

(D)發現案件可能涉及刑案時，應立即通報刑事單位

6 你擔任備勤時，奉命處理交通事故，到場後發現事故地點在私人停車場內且沒有人受傷，下列何項處置最適當？

(A)繪製現場圖並拍攝現場照片，依 A3 類交通事故成案

(B)依據各造當事人意願，協助記錄交換聯絡方式，並指導自行拍照記錄

(C)為釐清肇事經過，主動調閱私人停車場監視器以保全證據

(D)向當事人說明事故地點非屬道路範圍，為單純民事案件，警方完全不介入處理

7 據報轄區內某養生館暗藏春色，經調查蒐證後聲請搜索票執行取締，當場查獲 1 名本國籍女子及 1 名以觀光名義來臺之外籍女子與男客從事性交易，下列處置何者錯誤？
(A)養生館負責人容留媒介性交易，除涉刑法妨害風化罪嫌外，另依違反就業服務法移送主管機關處理
(B)該外國女子與申請來臺目的不符，依法毋須經違反社會秩序維護法之裁處，逕送內政部移民署專勤隊處理
(C)本國女子及男客依社會秩序維護法處理
(D)該場所可運用第三方警政，報請目的事業主管機關廢止或撤銷營業登記，或斷水斷電

8 甲女前來派出所報案指稱：因欲與同居男友乙分手而遭乙男毆傷，乙男並持續對其與幼女有跟蹤騷擾行為，故前來派出所求助，你受命接辦協助被害人，下列處置何者正確？
(A)請其先去驗傷，待取得診斷證明再來報案
(B)本案屬親密關係，應填寫臺灣親密關係暴力危險評估表
(C)本案非配偶關係，無法適用家庭暴力防治法聲請保護令
(D)本案屬同居關係，家庭暴力防治法之保護不及於其未成年子女

9 你是派出所所長，在實施偵查犯罪時，指導所屬同仁有關通知犯罪嫌疑人到場接受詢問之處置，下列敘述何者錯誤？
(A)通知書指派員警送達者，原則上應於非例假日之日間行之
(B)通知書之送達，對於無急迫性或時效性之案件，以郵務送達方式為原則
(C)通知書應由地區警察派出所所長或其相當職務以上長官簽章，以派員或郵寄方式送達犯罪嫌疑人
(D)為調查犯罪情形及蒐集證據，得使用通知書，通知犯罪嫌疑人到場接受詢問

10 你是派出所所長，接獲報案於轄區 KTV 包廂內有發生槍擊案，現場有人槍擊受傷，你帶班抵達現場，該包廂內僅剩意識昏迷之傷者。你除了呼叫救護車之外，關於該槍擊現場的調查，下列何項不在你的考慮之內？
(A)開了幾槍　(B)現場人數　(C)開槍方向　(D)槍枝價值

11 你是偵查隊分隊長，率隊依法執行某公寓詐騙機房之數位證物的搜索與扣押，下列處置何者正確？
(A)要求犯罪嫌疑人說明數位證物之內容並示範操作方式
(B)複製執行程式及檔案於數位證物中，以免破壞原始資料
(C)不能整套電腦扣押，宜針對重要之設備機件實施扣押，以符合比例原則
(D)現場電腦為網路連線狀態時，擷取與案情相關之即時通訊對話紀錄、點對點分享資料

12 你是偵查隊分隊長，已取得法官核發之搜索票而帶隊前往甲的住所執行毒品搜索，執行時，甲的兒子乙表示要外出上班，且恰逢甲的毒品下線丙按門鈴要找甲。此時採取下列何種作為最適當？
(A)不得封鎖甲的住所　(B)乙並非搜索目標，不得禁止其外出
(C)禁止丙進入甲的住所，並命丙離開　(D)讓丙進入甲的住所，並對其身分查證

13 你執行交通稽查勤務時，發現懸掛「使」、「外」字車輛有違規行為時，下列處理程序何者錯誤？
(A)均應依法取締，與一般車輛違規處理方式相同
(B)經認定屬於嚴重危害道路交通安全者，得暫代保管車輛牌照或駕駛執照
(C)「使」、「外」字車輛享有不受侵犯之豁免權，應予適當禮遇，不宜逕行移置保管
(D)涉及肇事時，車輛應由檢警完成蒐證、勘驗後再予領回

14 你帶班執行取締酒後駕車勤務，有關勤務部署階段之作為，下列何者最不適當？
(A)在稽查地點前方設置告示牌、警示燈及交通錐等警示設施
(B)在稽查地點適當位置設置攝影機，針對受測者接受檢測過程取景攝影
(C)視現場道路條件及交通流量等狀況，得設置警示、導引設施，以「縮減車道方式」進行
(D)巡邏車應停放在受檢車輛後方適當位置，為勤務人員創造安全區域

15 暑假期間，轄內部分青少年駕駛汽、機車嚴重超速、闖紅燈等違規行為頻仍，因而發生多起交通事故，你是交通分隊長，奉令加強稽查取締，並對當場不能或不宜攔截舉發者，採用非固定式科學儀器採證舉發。有關非固定式科學儀器採證違規，下列敘述何者錯誤？
(A)非固定式科學儀器採證違規之執勤地點、項目，應由機關主官核定後執行
(B)採用非固定式科學儀器取締超速或低於最低速限時，於一般道路應於 100 公尺至 300 公尺間設立明顯警示牌
(C)員警拍照採證時應著制服，但經過機關主官核准，可穿著便衣執勤
(D)採用非固定式科學儀器於高速公路取締超速行為時，應於 100 公尺至 500 公尺間設立明顯警示牌

16 依憲法第 8 條第 1 項規定：「人民身體之自由應予保障。除現行犯之逮捕由法律另定外，非經司法或警察機關依法定程序，不得逮捕拘禁。非由法院依法定程序，不得審問處罰。非依法定程序之逮捕、拘禁、審問、處罰，得拒絕之。」其所稱「依法定程序」，係指凡限制人民身體自由之處置，國家機關所依據之程序，須以法律規定，其內容更須正當，始符下列何者之要求？
(A)依法行政原則　(B)正當法律程序　(C)正當行政程序　(D)一事不再理

17 甲於夜間攜帶開山刀 1 把在公園內閒逛，經巡邏員警盤查，甲無正當理由，隨即將甲帶回派出所接受調查，你是派出所所長，如何指示同仁處理本案？
(A)應逕行移送地方檢察署檢察官偵辦
(B)應以書面通知甲及其指定之親友，得依法聲請提審
(C)開山刀應予扣押
(D)訊問後應立即作成處分書

18 某日，派出所警員甲在值班時，有一名東南亞女子乙到派出所報案，指述其遭先生家暴，有關甲的處置，下列何者錯誤？
(A)由於乙的中文溝通能力不佳，因此評估須尋求通譯人員到派出所協助，甲除製作相關書面紀錄，並應記載協助之通譯人員姓名、聯絡電話等資料
(B)告知乙應於在臺灣地區居（停）留期限屆滿前 2 個月內檢具護照、外僑居留證、戶籍謄本及保護令等相關資料，親自或委託他人向內政部移民署各直轄市、縣（市）服務站申請延期
(C)告知外籍配偶在臺灣地區團聚及居留期間，如遭受保證人（配偶）家庭暴力，並取得法院核發保護令者，無須辦理換保手續
(D)由於乙表明相關身分證明文件無法取回，因此甲乃聯繫乙住（居）所地警察分駐（派出）所派員陪同乙取回相關資料

19 你是分局偵查隊分隊長，帶領偵查隊同仁處理重大刑案現場時，有關刑案現場處理，下列敘述何者錯誤？
(A)第一位抵達重大刑案現場之員警所採取的行為，攸關案件偵查能否成功
(B)刑案現場處理，如無法避免破壞跡證時，得對現場為最大的搬動，並應確實記錄細節及其最後位置
(C)救護傷患是最先被派抵現場人員的首要任務，然在實施救護時，應儘量避免破壞現場跡證
(D)現場依救護病患、保全現場、保全證據、確認被害人、確認犯罪嫌疑人等優先順序處理

20 公職人員競選活動期間，各候選人競爭劇烈，甲候選人指控乙透過夾報散發黑函，並以網際網路大量發送意圖使其不當選，下列處置何者不適宜？
(A)選舉文宣是否違法，應由選舉委員會選監小組及管轄地檢署檢察官認定
(B)發現疑似黑函文件，現場應先行蒐證，並另行查明發送人員身分
(C)在派報點發現疑似黑函夾報情事，立即查扣全部疑似黑函文件
(D)網路發送黑函，宜由甲候選人先行提告，再依網路犯罪案件偵辦

測驗題標準答案更正

考試名稱：１００年公務人員特種考試一般警察人員考試、公務人員特種考試警察人員考試及特種考試交通事業鐵路人員考試

類科名稱：行政警察人員、外事警察人員(選試英語)、刑事警察人員、公共安全人員、犯罪防治人員預防組、交通警察人員交通組、交通警察人員電訊組、警察資訊管理人員、刑事鑑識人員、國境警察人員、警察法制人員、行政管理人員

科目名稱：警察情境實務(包括警察法規、實務操作標準作業程序、人權保障與正當法律程序)(試題代號：3501)

題　　數：20題

標準答案：答案標註#者，表該題有更正答案，其更正內容詳見備註。

題號	01	02	03	04	05	06	07	08	09	10	11	12	13	14	15	16	17	18	19	20
答案	#	C	B	C	B	D	B	A	A	C	D	C	C	A	B	C	A	B	A	A

題號																				
答案																				

題號																				
答案																				

題號																				
答案																				

題號																				
答案																				

備　　註：第1題答Ｂ或Ｃ者均給分。

測驗式試題標準答案

考試名稱：101年公務人員特種考試警察人員考試、101年公務人員特種考試一般警察人員考試、101年特種考試交通事業鐵路人員考試

類科名稱：國境警察人員、刑事警察人員、警察法制人員、行政警察人員、犯罪防治人員預防組、警察資訊管理人員、外事警察人員(選試英語)、刑事鑑識人員、交通警察人員交通組、行政管理人員、交通警察人員電訊組、外事警察人員(選試日語)、公共安全人員

科目名稱：警察情境實務(包括警察法規、實務操作標準作業程序、人權保障與正當法律程序)(試題代號：3501)

題　　數：20題

標準答案：

題號	01	02	03	04	05		06	07	08	09	10		11	12	13	14	15		16	17	18	19	20
答案	D	D	D	B	A		B	D	D	C	B		D	C	C	A	C		C	A	B	B	C

題號																							
答案																							

題號																							
答案																							

題號																							
答案																							

題號																							
答案																							

備　　註：

測驗式試題標準答案

考試名稱：102年公務人員特種考試警察人員考試、102年公務人員特種考試一般警察人員考試、102年特種考試交通事業鐵路人員考試

類科名稱：交通警察人員交通組、外事警察人員(選試日語)、警察資訊管理人員、行政警察人員、公共安全人員、刑事鑑識人員、交通警察人員電訊組、行政管理人員、犯罪防治人員預防組、警察法制人員、刑事警察人員、國境警察人員、外事警察人員(選試英語)

科目名稱：警察情境實務（試題代號：3501）

題　　數：20題

標準答案：

題號	01	02	03	04	05	06	07	08	09	10	11	12	13	14	15	16	17	18	19	20
答案	B	A	C	B	B	C	A	C	D	C	B	C	C	A	B	A	C	C	A	D

題號																				
答案																				

題號																				
答案																				

題號																				
答案																				

題號																				
答案																				

備　　註：

測驗式試題標準答案

考試名稱：103年公務人員特種考試警察人員考試、103年公務人員特種考試一般警察人員考試及103年特種考試交通事業鐵路人員考試

類科名稱：行政警察人員

科目名稱：警察學與警察勤務（試題代號：5501）

單選題數：25題　　單選每題配分：2.00分

複選題數：　　複選每題配分：

標準答案：

題號	第1題	第2題	第3題	第4題	第5題	第6題	第7題	第8題	第9題	第10題
答案	C	D	A	D	D	C	C	A	B	D

題號	第11題	第12題	第13題	第14題	第15題	第16題	第17題	第18題	第19題	第20題
答案	B	A	C	B	B	C	C	B	B	D

題號	第21題	第22題	第23題	第24題	第25題	第26題	第27題	第28題	第29題	第30題
答案	A	C	B	D	C					

題號	第31題	第32題	第33題	第34題	第35題	第36題	第37題	第38題	第39題	第40題
答案										

題號	第41題	第42題	第43題	第44題	第45題	第46題	第47題	第48題	第49題	第50題
答案										

題號	第51題	第52題	第53題	第54題	第55題	第56題	第57題	第58題	第59題	第60題
答案										

題號	第61題	第62題	第63題	第64題	第65題	第66題	第67題	第68題	第69題	第70題
答案										

題號	第71題	第72題	第73題	第74題	第75題	第76題	第77題	第78題	第79題	第80題
答案										

題號	第81題	第82題	第83題	第84題	第85題	第86題	第87題	第88題	第89題	第90題
答案										

題號	第91題	第92題	第93題	第94題	第95題	第96題	第97題	第98題	第99題	第100題
答案										

備　　註：

測驗式試題標準答案

考試名稱：104年公務人員特種考試警察人員考試、104年公務人員特種考試一般警察人員考試、104年特種考試交通事業鐵路人員考試及104年特種考試退除役軍人轉任公務人員考試

類科名稱：行政警察人員、行政管理人員、國境警察人員、警察資訊管理人員、刑事警察人員、刑事鑑識人員、警察法制人員、交通警察人員交通組、公共安全人員、犯罪防治人員預防組、外事警察人員(選試英語)

科目名稱：警察情境實務(包括警察法規、實務操作標準作業程序、人權保障與正當法律程序)(試題代號：3501)

單選題數：20題　　單選每題配分：2.00分

複選題數：　　複選每題配分：

標準答案：

題號	第1題	第2題	第3題	第4題	第5題	第6題	第7題	第8題	第9題	第10題
答案	D	C	C	A	B	D	C	A	A	B

題號	第11題	第12題	第13題	第14題	第15題	第16題	第17題	第18題	第19題	第20題
答案	D	B	A	A	B	D	C	D	B	C

題號	第21題	第22題	第23題	第24題	第25題	第26題	第27題	第28題	第29題	第30題
答案										

題號	第31題	第32題	第33題	第34題	第35題	第36題	第37題	第38題	第39題	第40題
答案										

題號	第41題	第42題	第43題	第44題	第45題	第46題	第47題	第48題	第49題	第50題
答案										

題號	第51題	第52題	第53題	第54題	第55題	第56題	第57題	第58題	第59題	第60題
答案										

題號	第61題	第62題	第63題	第64題	第65題	第66題	第67題	第68題	第69題	第70題
答案										

題號	第71題	第72題	第73題	第74題	第75題	第76題	第77題	第78題	第79題	第80題
答案										

題號	第81題	第82題	第83題	第84題	第85題	第86題	第87題	第88題	第89題	第90題
答案										

題號	第91題	第92題	第93題	第94題	第95題	第96題	第97題	第98題	第99題	第100題
答案										

備　　註：

測驗式試題標準答案

考試名稱：105年公務人員特種考試警察人員考試、105年公務人員特種考試一般警察人員考試及105年特種考試交通事業鐵路人員考試

類科名稱：刑事鑑識人員、警察資訊管理人員、犯罪防治人員預防組、交通警察人員交通組、公共安全人員、行政管理人員、警察法制人員、行政警察人員、外事警察人員(選試英語)、刑事警察人員、國境警察人員

科目名稱：警察情境實務(包括警察法規、實務操作標準作業程序、人權保障與正當法律程序)(試題代號：3501)

單選題數：20題　　單選每題配分：2.00分

複選題數：　　複選每題配分：

標準答案：

題號	第1題	第2題	第3題	第4題	第5題	第6題	第7題	第8題	第9題	第10題
答案	B	A	C	C	B	D	A	C	D	A

題號	第11題	第12題	第13題	第14題	第15題	第16題	第17題	第18題	第19題	第20題
答案	C	D	B	B	A	C	A	C	A	A

題號	第21題	第22題	第23題	第24題	第25題	第26題	第27題	第28題	第29題	第30題
答案										

題號	第31題	第32題	第33題	第34題	第35題	第36題	第37題	第38題	第39題	第40題
答案										

題號	第41題	第42題	第43題	第44題	第45題	第46題	第47題	第48題	第49題	第50題
答案										

題號	第51題	第52題	第53題	第54題	第55題	第56題	第57題	第58題	第59題	第60題
答案										

題號	第61題	第62題	第63題	第64題	第65題	第66題	第67題	第68題	第69題	第70題
答案										

題號	第71題	第72題	第73題	第74題	第75題	第76題	第77題	第78題	第79題	第80題
答案										

題號	第81題	第82題	第83題	第84題	第85題	第86題	第87題	第88題	第89題	第90題
答案										

題號	第91題	第92題	第93題	第94題	第95題	第96題	第97題	第98題	第99題	第100題
答案										

備　　註：

測驗題標準答案更正

考試名稱：１０６年公務人員特種考試警察人員、一般警察人員考試及１０６年特種考試交通事業鐵路人員、退除役軍人轉任公務人員考試

類科名稱：行政警察人員、外事警察人員（選試英語）、刑事警察人員、公共安全人員、犯罪防治人員預防組、交通警察人員交通組、警察資訊管理人員、刑事鑑識人員、國境警察人員、警察法制人員、行政管理人員

科目名稱：警察情境實務（包括警察法規、實務操作標準作業程序、人權保障與正當法律程序）

單選題數：20題　　單選每題配分：2.00分

複選題數：　　複選每題配分：

標準答案：答案標註#者，表該題有更正答案，其更正內容詳見備註。

題號	第1題	第2題	第3題	第4題	第5題	第6題	第7題	第8題	第9題	第10題
答案	#	A	B	C	B	C	C	B	C	B

題號	第11題	第12題	第13題	第14題	第15題	第16題	第17題	第18題	第19題	第20題
答案	D	C	B	C	C	B	B	C	A	D

題號	第21題	第22題	第23題	第24題	第25題	第26題	第27題	第28題	第29題	第30題
答案										

題號	第31題	第32題	第33題	第34題	第35題	第36題	第37題	第38題	第39題	第40題
答案										

題號	第41題	第42題	第43題	第44題	第45題	第46題	第47題	第48題	第49題	第50題
答案										

題號	第51題	第52題	第53題	第54題	第55題	第56題	第57題	第58題	第59題	第60題
答案										

題號	第61題	第62題	第63題	第64題	第65題	第66題	第67題	第68題	第69題	第70題
答案										

題號	第71題	第72題	第73題	第74題	第75題	第76題	第77題	第78題	第79題	第80題
答案										

題號	第81題	第82題	第83題	第84題	第85題	第86題	第87題	第88題	第89題	第90題
答案										

題號	第91題	第92題	第93題	第94題	第95題	第96題	第97題	第98題	第99題	第100題
答案										

備　　註：第1題一律給分。

測驗式試題標準答案

考試名稱：１０７年公務人員特種考試警察人員、一般警察人員考試及１０７年特種考試交通事業鐵路人員考試

類科名稱：警察法制人員、外事警察人員（選試英語）、刑事鑑識人員、犯罪防治人員預防組、行政警察人員、公共安全人員、刑事警察人員、行政管理人員、警察資訊管理人員、交通警察人員交通組、國境警察人員、交通警察人員電訊組

科目名稱：警察情境實務(包括警察法規、實務操作標準作業程序、人權保障與正當法律程序)（試題代號：2501）

單選題數：20題　　單選每題配分：2.00分

複選題數：　　複選每題配分：

標準答案：

題號	第1題	第2題	第3題	第4題	第5題	第6題	第7題	第8題	第9題	第10題
答案	B	B	D	A	B	C	B	A	B	C

題號	第11題	第12題	第13題	第14題	第15題	第16題	第17題	第18題	第19題	第20題
答案	A	D	B	C	C	A	B	C	A	C

題號	第21題	第22題	第23題	第24題	第25題	第26題	第27題	第28題	第29題	第30題
答案										

題號	第31題	第32題	第33題	第34題	第35題	第36題	第37題	第38題	第39題	第40題
答案										

題號	第41題	第42題	第43題	第44題	第45題	第46題	第47題	第48題	第49題	第50題
答案										

題號	第51題	第52題	第53題	第54題	第55題	第56題	第57題	第58題	第59題	第60題
答案										

題號	第61題	第62題	第63題	第64題	第65題	第66題	第67題	第68題	第69題	第70題
答案										

題號	第71題	第72題	第73題	第74題	第75題	第76題	第77題	第78題	第79題	第80題
答案										

題號	第81題	第82題	第83題	第84題	第85題	第86題	第87題	第88題	第89題	第90題
答案										

題號	第91題	第92題	第93題	第94題	第95題	第96題	第97題	第98題	第99題	第100題
答案										

備　　註：

測驗式試題標準答案

考試名稱：108年公務人員特種考試警察人員、一般警察人員考試及108年特種考試交通事業鐵路人員、退除役軍人轉任公務人員考試

類科名稱：外事警察人員（選試英語）、警察資訊管理人員、刑事警察人員、警察法制人員、行政警察人員、國境警察人員、行政管理人員、刑事鑑識人員、公共安全人員、交通警察人員交通組、犯罪防治人員預防組

科目名稱：警察情境實務(包括警察法規、實務操作標準作業程序、人權保障與正當法律程序)（試題代號：2501）

單選題數：20題　　單選每題配分：2.00分

複選題數：　　複選每題配分：

標準答案：

題號	第1題	第2題	第3題	第4題	第5題	第6題	第7題	第8題	第9題	第10題
答案	C	B	D	B	C	D	A	D	C	C

題號	第11題	第12題	第13題	第14題	第15題	第16題	第17題	第18題	第19題	第20題
答案	B	B	C	D	B	C	D	C	C	A

題號	第21題	第22題	第23題	第24題	第25題	第26題	第27題	第28題	第29題	第30題
答案										

題號	第31題	第32題	第33題	第34題	第35題	第36題	第37題	第38題	第39題	第40題
答案										

題號	第41題	第42題	第43題	第44題	第45題	第46題	第47題	第48題	第49題	第50題
答案										

題號	第51題	第52題	第53題	第54題	第55題	第56題	第57題	第58題	第59題	第60題
答案										

題號	第61題	第62題	第63題	第64題	第65題	第66題	第67題	第68題	第69題	第70題
答案										

題號	第71題	第72題	第73題	第74題	第75題	第76題	第77題	第78題	第79題	第80題
答案										

題號	第81題	第82題	第83題	第84題	第85題	第86題	第87題	第88題	第89題	第90題
答案										

題號	第91題	第92題	第93題	第94題	第95題	第96題	第97題	第98題	第99題	第100題
答案										

備　　註：

測驗式試題標準答案

考試名稱：109年公務人員特種考試警察人員、一般警察人員考試及109年特種考試交通事業鐵路人員考試

類科名稱：行政管理人員、公共安全人員、警察資訊管理人員、刑事鑑識人員、國境警察人員、犯罪防治人員預防組、外事警察人員（選試英語）、行政警察人員、交通警察人員電訊組、刑事警察人員、交通警察人員交通組、警察法制人員

科目名稱：警察情境實務(包括警察法規、實務操作標準作業程序、人權保障與正當法律程序)（試題代號：2501）

單選題數：20題　　單選每題配分：2.00分

複選題數：　　複選每題配分：

標準答案：

題號	第1題	第2題	第3題	第4題	第5題	第6題	第7題	第8題	第9題	第10題
答案	D	A	C	C	A	B	B	B	C	D

題號	第11題	第12題	第13題	第14題	第15題	第16題	第17題	第18題	第19題	第20題
答案	D	D	C	B	D	B	B	B	B	C

題號	第21題	第22題	第23題	第24題	第25題	第26題	第27題	第28題	第29題	第30題
答案										

題號	第31題	第32題	第33題	第34題	第35題	第36題	第37題	第38題	第39題	第40題
答案										

題號	第41題	第42題	第43題	第44題	第45題	第46題	第47題	第48題	第49題	第50題
答案										

題號	第51題	第52題	第53題	第54題	第55題	第56題	第57題	第58題	第59題	第60題
答案										

題號	第61題	第62題	第63題	第64題	第65題	第66題	第67題	第68題	第69題	第70題
答案										

題號	第71題	第72題	第73題	第74題	第75題	第76題	第77題	第78題	第79題	第80題
答案										

題號	第81題	第82題	第83題	第84題	第85題	第86題	第87題	第88題	第89題	第90題
答案										

題號	第91題	第92題	第93題	第94題	第95題	第96題	第97題	第98題	第99題	第100題
答案										

備　　註：

100年公務人員特種考試一般警察人員考試、
100年公務人員特種考試警察人員考試及 代號：50750　　全一頁
100年特種考試交通事業鐵路人員考試試題

等　　別：三等警察人員考試
類　　科：交通警察人員交通組
科　　目：交通警察學（包括交通行政與組織、交通法規與執法、交通事故處理與偵查、交通安全策略與宣導）
考試時間：2 小時　　座號：＿＿＿＿＿＿＿＿

※注意：㈠禁止使用電子計算器。
㈡不必抄題，作答時請將試題題號及答案依照順序寫在試卷上，於本試題上作答者，不予計分。

一、如何以警察機關所擁有之資料來識別「易肇事地點」？其又與「多事故地點」有何差別？識別出「易肇事地點」或「多事故地點」後，可以有何作為？（25 分）

二、工程、教育、執法係一般熟知的交通安全 3E 手段，請從交通警察單位的角度就這三方面提出具有創新的具體作法。（25 分）

三、近來民眾以車裝錄影紀錄向警察機關檢舉違規案件逐漸增多，試問現行道路交通管理處罰條例對於「民眾檢舉違規」有何規定？依違反道路交通管理事件統一裁罰基準及處理細則受理機關應有那些作為？（25 分）

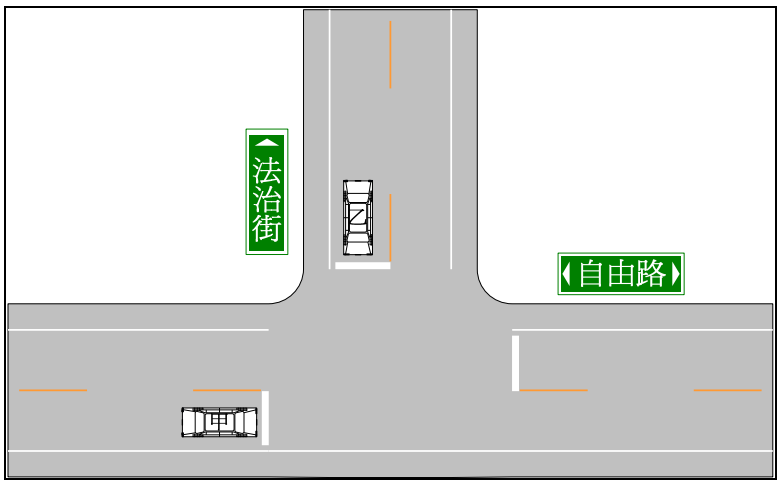

四、甲車由西向東行駛自由路，乙車由北向南行駛法治街，如下圖所示，試問何者具有優先通行權?當甲車左轉往北、乙車右轉往西行駛，兩車在交岔路口內發生交通事故，其事故原因與事故責任又如何？（25 分）

101年公務人員特種考試警察人員考試、
101年公務人員特種考試一般警察人員考試及 代號：50850 全一頁
101年特種考試交通事業鐵路人員考試試題

等　　別：三等警察人員考試
類　　科：交通警察人員交通組
科　　目：交通警察學（包括交通行政與組織、交通法規與執法、交通事故處理與偵查、交通安全策略與宣導）
考試時間：2 小時　　座號：＿＿＿＿＿＿＿＿

※注意：㈠禁止使用電子計算器。
㈡不必抄題，作答時請將試題題號及答案依照順序寫在試卷上，於本試題上作答者，不予計分。

一、請說明何謂一事數轄及一案數轄之道路交通事故？兩者之管轄權如何劃分？（25 分）

二、近 3 年來交通事故死亡人數大幅下降，但是每年在所有交通事故中，每 8 人就有 1 人是行人，故有必要加強其自我安全防禦觀念，並呼籲駕駛人禮讓行人。請問汽、機車於通過行人穿越道時，其禮讓行人的原則為何？（25 分）

三、如果在交通事故現場路面可以辨識並測量到某一部小客車煞停的完整煞車痕跡為 9 公尺，試問如何估算該肇事車輛煞車前之行駛速度？你需要那些假設？（25 分）

四、交通事故重建的最重要基本學理就是力學，試繪圖並用力學的向量概念評論以下敘述：「機車受汽車撞擊會因反作用力而往外彈退，即遠離兩車觸擊地點；且在若干距離後，機車才失控倒地，有可能在地面留下刮地痕跡。倘相對撞擊力量夠大，則刮地痕較長且其起點距離兩車觸擊地點較遠；倘相對撞擊力量輕微，則刮地痕較短且其起點距離兩車觸擊地點較近」。（25 分）

102年公務人員特種考試警察人員考試、
102年公務人員特種考試一般警察人員考試及　代號：50850　全一頁
102年特種考試交通事業鐵路人員考試試題

等　　別：三等警察人員考試
類　　科：交通警察人員交通組
科　　目：交通警察學（包括交通行政與組織、交通法規與執法、交通事故處理與偵查、交通安全策略與宣導）
考試時間：2小時　　座號：＿＿＿＿＿＿＿＿

※注意：㈠禁止使用電子計算器。
㈡不必抄題，作答時請將試題題號及答案依照順序寫在試卷上，於本試題上作答者，不予計分。

一、逕行舉發交通違規行為須以固定式科學儀器取得證據資料，但那些汽車駕駛人違規行為不在此限？原因何在？（25分）

二、國道五號高速公路雪山隧道內，於100年5月發生通車6年來最嚴重的火燒車事故；請簡述個人對該事件的認識，並詳細敘述交通警察應有之作為。（25分）

三、自中華民國102年1月1日起，「道路交通安全規則」與「道路交通管理處罰條例」對取締酒後駕車的標準與罰則有何變革？請詳細說明之。（25分）

四、依據道路交通事故處理辦法，試回答構成「道路交通事故」的要件以及何謂「重大道路交通事故」？（25分）

103年公務人員特種考試警察人員考試
103年公務人員特種考試一般警察人員考試　　代號：50750　全一頁
103年特種考試交通事業鐵路人員考試試題

等　　別：三等警察人員考試
類　　科：交通警察人員交通組
科　　目：交通警察學（包括交通行政與組織、交通法規與執法、交通事故處理與偵查、交通安全策略與宣導）
考試時間：2 小時　　座號：_____

※注意：㈠禁止使用電子計算器。
㈡不必抄題，作答時請將試題題號及答案依照順序寫在試卷上，於本試題上作答者，不予計分。

一、民國 103 年 1 月 8 日修正公布並於 3 月 31 日正式上路之新修「道路交通管理處罰條例」對慢車駕駛人罰鍰之新增規定為何？（25 分）

二、道路交通事故現場所遺留之煞車痕(skid marks)與因轉彎過急所留下之側向滑痕(yaw marks)，都有助於事故處理人員藉以推估事故發生當時相關車輛之行車速率，請問此二者之成因為何？又根據二者之特徵所求得的車速在本質上有何不同？（25 分）

三、請說明道路交通事故之定義，並論述「腳踏車在河濱公園的自行車道互撞，算不算道路交通事故」？（25 分）

四、道路交通管理處罰條例與道路交通安全規則中有關「禁止其駕駛」與「不得駕車」之規定為何？對於禁駛應如何執行之？（25 分）

104年公務人員特種考試警察人員、一般警察人員考試及104年特種考試交通事業鐵路人員、退除役軍人轉任公務人員考試試題　代號：50750　全一頁

等　　別：三等警察人員考試
類 科 別：交通警察人員交通組
科　　目：交通警察學（包括交通行政與組織、交通法規與執法、交通事故處理與偵查、交通安全策略與宣導）
考試時間：2小時　　座號：＿＿＿＿＿＿

※注意：㈠禁止使用電子計算器。
㈡不必抄題，作答時請將試題題號及答案依照順序寫在試卷上，於本試題上作答者，不予計分。

一、依據道路交通安全規則第 93 條第 2 項規定，消防車、救護車、警備車及工程救險車執行緊急任務時，得不受那些限制？另依道路交通管理處罰條例第 45 條規定，有那些妨害上述執行緊急任務之違規行為必須接受處罰？又依同條例第 7 條之 2 規定，如以逕行舉發時，應如何為之？（25 分）

二、依道路交通管理處罰條例第 35 條規定，汽車駕駛人酒後駕駛汽車未肇事，拒絕接受酒精濃度測試檢定之罰則為何？以及警察人員必須踐行的執法程序為何？（25 分）

三、依道路交通事故處理辦法規定，何謂重大交通事故？警察機關從獲知道路交通事故至到達現場，應視情況為那些處置？（25 分）

四、根據統計，機車傷亡事故以 18 至 25 歲的年輕人及 65 歲以上的老年人偏高，請就交通安全管理及教育宣導的方向提出改善建議？（25 分）

105年公務人員特種考試警察人員、一般警察人員考試及105年特種考試交通事業鐵路人員考試試題　代號：50750　全一頁

考 試 別：警察人員考試
等　　別：三等考試
類 科 別：交通警察人員交通組
科　　目：交通警察學（包括交通行政與組織、交通法規與執法、交通事故處理與偵查、交通安全策略與宣導）
考試時間：2小時　座號：＿＿＿＿＿＿＿＿

※注意：㈠禁止使用電子計算器。
㈡不必抄題，作答時請將試題題號及答案依照順序寫在試卷上，於本試題上作答者，不予計分。

一、請依據道路交通管理處罰條例之規定，分項說明交通警察之法定職權。（25分）

二、依據道路交通管理處罰條例相關規定，交通警察查獲違反道路交通管理事件之舉發方式及適用之法令規定為何？（25分）

三、依據道路交通管理處罰條例第35條第4項規定，汽車駕駛人行經警察機關設有告示執行測試檢定之處所，不依指示停車檢查，或拒絕測試檢定者，其罰則為何？又警察人員執行測試勤務時，應如何防範遭受危害？（25分）

四、國道於凌晨時段迭有車輛自撞護欄或追撞受傷事故。駕駛人依法規定需於現地標繪車輛位置，常遭後方來車追撞，造成更嚴重之死傷事故。為防制國道二次事故發生，你認為相關機關未來可以有那些策進作為（或創新作為）？（25分）

106年公務人員特種考試警察人員、一般警察人員考試及106年特種考試交通事業鐵路人員、退除役軍人轉任公務人員考試試題　代號：50750　全一頁

考 試 別：警察人員考試
等　　別：三等考試
類 科 別：交通警察人員交通組
科　　目：交通警察學（包括交通行政與組織、交通法規與執法、交通事故處理與偵查、交通安全策略與宣導）
考試時間：2小時　座號：＿＿＿＿＿＿

※注意：㈠可以使用電子計算器。
㈡不必抄題，作答時請將試題題號及答案依照順序寫在試卷上，於本試題上作答者，不予計分。

一、機車為閃避前方突發險境而緊急煞車並傾倒滑行，機車並未碰觸任何外物，在滑行至靜止前於路面留下長度 15 公尺的刮地痕；當前廣泛採用的柏油路面機車刮地阻力係數（drag factor）為 0.53 至 0.65，試估算機車於刮地痕起點的速度。（25 分）

二、除了肇事車輛的定位與照相外，請說明交通事故現場物證之蒐集主要還有那些項目？（25 分）

三、道路交通事故現場測繪是一項極具技術性及技巧性的工作，所繪製之現場圖是研判肇事原因的主要依據之一。請具體說明現場測繪的對象與注意事項。（25 分）

四、試比較雷達與雷射測速的原理及其差異。（25 分）

107年公務人員特種考試警察人員、一般警察人員考試及
107年特種考試交通事業鐵路人員考試試題　代號：50750　全一頁

考 試 別：警察人員考試
等　　別：三等考試
類 科 別：交通警察人員交通組
科　　目：交通警察學（包括交通行政與組織、交通法規與執法、交通事故處理與偵查、交通安全策略與宣導）
考試時間：2小時　座號：＿＿＿＿＿＿

※注意：㈠禁止使用電子計算器。
㈡不必抄題，作答時請將試題題號及答案依照順序寫在試卷上，於本試題上作答者，不予計分。
㈢本科目除專門名詞或數理公式外，應使用本國文字作答。

一、教育、工程、執行為交通三 E 政策，目的在維護交通安全，而三者以交通執法、防制事故發生為基礎，請說明交通執法之意涵以及研訂交通執法策略之具體作法為何？（25 分）

二、違反道路交通管理事件統一裁罰基準及處理細則第 6 條第 2 項規定：「公路主管及警察機關就其主管業務，查獲違反道路交通管理之行為者，應本於職權舉發或處理之。」請依道路交通管理處罰條例規定說明公路主管機關及警察機關之主管業務為何？（25 分）

三、請依道路交通事故處理規範說明何謂「交通事故」？並說明交通事故初步處理後之分析研判要領為何？（25 分）

四、國道車速快，常因瞬間疏忽釀成重大交通事故，國道警察執行勤務身處生死一線間，今年四月兩位國道警察盡忠職守，執行攔截製單舉發時，遭後車追撞因公殉職引起全國關注，學者專家提出應加強運用科技設備執法，您認為道路交通管理處罰條例之規定是否能維護國道執法人員之安全？請提出具體意見及加強運用科技設備執法之具體作為。（25 分）

108年公務人員特種考試警察人員、一般警察人員考試及108年特種考試交通事業鐵路人員、退除役軍人轉任公務人員考試試題

考 試 別：警察人員考試
等　　別：三等考試
類 科 別：交通警察人員交通組
科　　目：交通警察學（包括交通行政與組織、交通法規與執法、交通事故處理與偵查、交通安全策略與宣導）
考試時間：2小時　　座號：＿＿＿＿＿＿

※注意：㈠禁止使用電子計算器。
㈡不必抄題，作答時請將試題題號及答案依照順序寫在試卷上，於本試題上作答者，不予計分。
㈢本科目除專門名詞或數理公式外，應使用本國文字作答。

一、都會區交通壅塞，一直是世界各大都市所面臨棘手的問題，對每日通勤的上班族而言，無異是一場惡夢，也是身為交通警察每天必須疏導處理的工作。請問：
㈠道路交通壅塞可概分為那幾類？（10分）
㈡你身為一位交通警察人員，請分析以上交通壅塞形成的原因各為何？（15分）

二、「酒後駕車，害人害己」已是社會大眾琅琅上口的一句話，但對於少數酒駕者而言，認為「只要未發生交通事故，拒絕警察酒測便可不受刑法制裁，罰錢了事而已」。請問：
㈠依目前法規這種說法是否正確，理由為何？（10分）
㈡警察人員對於明顯酒後駕車之駕駛人，雖未肇事但拒絕接受酒精濃度測試檢定者，應踐行之執法程序（處置作為）為何？（15分）

三、交通事故發生時，很多人第一句話都會問「誰違規？」似乎違規的一方當事人便應負擔主要的肇事責任。請問：
㈠這種說法你是否同意，理由為何？（10分）
㈡又很多交通事故發生的地點是位於無號誌化路（巷）口，請說明行車至無號誌化路（巷）口且無交通指揮人員指揮時，其行進、轉彎的路權規定為何？（15分）

四、警察單位經常會執行許多「交通專案」的重點性工作，在該專案期間，針對某項違規行為就是嚴格執法，對其他的違規行為可能就是另一套標準，造成民眾經常會有「為什麼昨天可以，今天就不行？」的昨是今非錯覺，也打擊了警察交通執法威信。請問：
㈠如何利用科技智慧執法改善上述情形，達到「刑期於無刑」目標？（15分）
㈡而在運用科技執法之際，應有那些法律原則必須加以注意？（10分）

109年公務人員特種考試警察人員、一般警察人員考試及109年特種考試交通事業鐵路人員考試試題

考 試 別：警察人員考試
等　　別：三等考試
類 科 別：交通警察人員交通組
科　　目：交通警察學（包括交通行政與組織、交通法規與執法、交通事故處理與偵查、交通安全策略與宣導）
考試時間：2小時　　座號：＿＿＿＿＿＿

※注意：㈠禁止使用電子計算器。
㈡不必抄題，作答時請將試題題號及答案依照順序寫在試卷上，於本試題上作答者，不予計分。
㈢本科目除專門名詞或數理公式外，應使用本國文字作答。

一、交通部與內政部警政署正積極研用「科技執法」，以提高執法效率與節省警力，試舉例說明科技執法的應用。（25分）

二、交通事故肇事原因分析必須就當事人之「路權」加以研判，請說明汽車行經交叉路口之路權優先次序如何規範？（25分）

三、請試述下列高快速公路名詞之意涵：（每小題5分，共25分）
㈠減速車道
㈡輔助車道
㈢高乘載車道
㈣交流道
㈤匝道

四、交通執法單位每年接受督考的績效指標，最常用的即是轄區內事故件數、事故死亡人數、事故受傷人數等，惟前述數字具有極高的隨機性，且因受督考單位轄區範圍大小（土地面積、人口數、車輛數等）而有特定影響。試說明如何規劃設計，可以比較公平有效地設定交通執法單位的績效指標，以達到促進交通安全的目標？（25分）

100年公務人員特種考試一般警察人員考試、
100年公務人員特種考試警察人員考試及 代號：50770 全一頁
100年特種考試交通事業鐵路人員考試試題

等　　別：三等警察人員考試
類　　科：交通警察人員交通組
科　　目：交通工程與管制
考試時間：2小時　　座號：_____

※注意：㈠禁止使用電子計算器。
㈡不必抄題，作答時請將試題題號及答案依照順序寫在試卷上，於本試題上作答者，不予計分。

一、 試定義下列名詞，並說明其應用：（每小題5分，共25分）
㈠尖峰小時係數（Peak Hour Factor, PHF）
㈡K係數（K Factor）
㈢小客車當量（Passenger Car Equivalence, PCE）
㈣八十五百分位速率（85th Percentile Speed）
㈤平均車位小時轉換率（Average Turn-over Rate）

二、你是一位交通工程師，受命分析某地區之停車特性並據以研提改善措施。分析過程中之主要工作項目與所需蒐集之資料有那些？相關資料如何蒐集？使用什麼方法？試詳述之。（25分）

三、一般號誌化路口容量（signalized intersection capacity）受路口不同供需條件所影響，試說明號誌化路口容量的定義，並說明影響號誌化路口容量的因素；同時說明評估號誌化路口的服務水準（level-of-service, LOS）的指標，試至少列舉兩項。（20分）

四、都會區的交通旅次起訖矩陣資料（trip origin-destination data matrices）對於長期運輸規劃與短期交通管理扮演重要的角色。試說明傳統上如何進行旅次起訖矩陣資料的調查？隨著運輸科技與交通偵測設施的迅速發展，目前亦可透過若干偵測設施取得交通相關資料，試進一步說明如何透過先進交通偵測設施推估旅次起訖矩陣資料。（15分）

五、在道路的平面線形與橫斷面的設計上，為克服車輛在高速轉彎時的離心力與產生偏移現象，一般多以那些措施加以預防？為何要決定平曲線的最小轉彎半徑？平曲線的最小轉彎半徑受那些因素影響？（15分）

101年公務人員特種考試警察人員考試、
101年公務人員特種考試一般警察人員考試及 代號：50870 全一頁
101年特種考試交通事業鐵路人員考試試題

等　　別：三等警察人員考試
類　　科：交通警察人員交通組
科　　目：交通工程與管制
考試時間：2小時　　座號：_____

※注意：㈠禁止使用電子計算器。
㈡不必抄題，作答時請將試題題號及答案依照順序寫在試卷上，於本試題上作答者，不予計分。

一、事前與事後調查分析法（Before and After Study）為評估道路交通改善計畫實施成效的方法之一。請以都會地區某一幹線道路瓶頸路段的改善計畫為例，說明其應用的步驟與方法，包括資料的調查與分析、評估等。（25分）

二、飽和流率（Saturation Flow Rate）為評估號誌化路口容量與服務水準的重要依據之一。影響一個車道群（Lane Group）的飽和流率有那些因素？如何影響？請加以說明。（25分）

三、何謂巨觀（macroscopic）車流模式，其適用範圍為何？試舉 Greenshields 模式說明其內容與優劣點。（25分）

四、試述固定式車輛偵測器的類別及其原理。（25分）

102年公務人員特種考試警察人員考試、
102年公務人員特種考試一般警察人員考試及　代號：50870　全一頁
102年特種考試交通事業鐵路人員考試試題

等　　別：三等警察人員考試
類　　科：交通警察人員交通組
科　　目：交通工程與管制
考試時間：2小時　座號：＿＿＿＿＿＿＿＿

※注意：㈠禁止使用電子計算器。
㈡不必抄題，作答時請將試題題號及答案依照順序寫在試卷上，於本試題上作答者，不予計分。

一、交通工程分析常涉及相關資料調查，如流量、速度、密度等，請說明都會區內常用的交通工程相關資料調查的種類與內容，並請說明如何將調查的資料應用於交通工程與控制的分析中。（25分）

二、請說明反應性號誌控制（responsive signal control）與適應性號誌控制（adaptive signal control）的差異、兩者所需要的資料與相關的控制變數與演算法。（25分）

三、根據我國「道路交通標誌標線號誌設置規則」之規定，輔助標誌類之「告示牌」，係用於現有標誌無法充分說明或指示時，為維護行車安全與暢通之需要，得設置之。請問：
㈠「告示牌」之底色、字體與邊框顏色之設計原則。（15分）
㈡「告示牌」大小及牌面內容之設計原則。（10分）

四、依據「道路交通安全規則」第102條第1項第2款之規定：「支線道車應暫停讓幹線道車先行。」請說明如何利用交通管制設施來劃分幹道與支道。（25分）

103年公務人員特種考試警察人員考試
103年公務人員特種考試一般警察人員考試　　代號：50770　全一頁
103年特種考試交通事業鐵路人員考試試題

等　　別：三等警察人員考試
類　　科：交通警察人員交通組
科　　目：交通工程與管制
考試時間：2小時　　座號：_____

※注意：㈠禁止使用電子計算器。
㈡不必抄題，作答時請將試題題號及答案依照順序寫在試卷上，於本試題上作答者，不予計分。

一、請說明在交通工程領域中旅行時間分析的主要目的，以及旅行時間實務上的調查方式。（25分）

二、請解釋服務水準（Level of Service）之意義，並說明評估下列交通設施所採用之服務水準指標：高速公路（Freeway），號誌化路口（Signalized Intersection），大眾捷運（Transit），行人步道（Pedestrian），以及如何利用評估指標改善相關的交通設施。（25分）

三、智慧型運輸系統（Intelligent Transportation Systems）中的交通管理已逐漸朝向即時性交通管理與控制（Real-time Traffic Control and Management）發展，請說明即時性交通管理與控制中所常提供的管理措施為何？又其蒐集資料的方式為何？（25分）

四、為建立汽車停車收費制度與費率訂定，汽車停車供需分析為重要的一環。請說明如何擬定停車供需調查計畫，以及如何利用供需資料建立停車收費制度。（25分）

104年公務人員特種考試警察人員、一般警察人員考試及104年特種考試交通事業鐵路人員、退除役軍人轉任公務人員考試試題　代號：50770　全一頁

等　　別：三等警察人員考試
類 科 別：交通警察人員交通組
科　　目：交通工程與管制
考試時間：２小時　　座號：＿＿＿＿＿＿

※注意：㈠禁止使用電子計算器。
㈡不必抄題，作答時請將試題題號及答案依照順序寫在試卷上，於本試題上作答者，不予計分。

一、近年來智慧城市（Smart City）的概念受到各國的重視，在交通運輸的部分，交通管理中心（Traffic Management Center, TMC）一直以來扮演了重要的角色，請說明交通管理中心所應提供的服務與如何進行資料蒐集，並請說明如何與其他交通相關服務（如運輸資訊、公共運輸、停車、運輸規劃等）結合。（25 分）

二、行人專用時相可分離人車動線，提供安全、舒適及便利之行人步行環境，但亦將影響路口整體效率，請提出行人專用時相的設計與行人穿越道服務水準的評估方式。（25 分）

三、在路口號誌的時相設計中，左轉車流因為容易影響路口的績效，常需要特別的考慮，請說明左轉保護（protected left-turn）時相需考量那些因素？（25 分）

四、何謂永續運輸（sustainable transportation）？如何制定永續運輸政策？請提出永續運輸對交通工程的影響與重要的議題。（25 分）

105年公務人員特種考試警察人員、一般警察人員考試及105年特種考試交通事業鐵路人員考試試題　代號：50770　全一頁

考 試 別：警察人員考試
等　　別：三等考試
類 科 別：交通警察人員交通組
科　　目：交通工程與管制
考試時間：2小時　座號：_____

※注意：㈠可以使用電子計算器。
㈡不必抄題，作答時請將試題題號及答案依照順序寫在試卷上，於本試題上作答者，不予計分。

一、有一位駕駛被執法單位告發以 50 km/h（or 13.89 m/s）的速度闖紅燈穿越十字路口，但他否認這項指控，認為他闖紅燈的原因是因為黃燈時間設計不當形成兩難區（dilemma zone）所致。請根據以下路口號誌之資料計算兩難區是否存在？若存在，長度為何？並據以判定該駕駛之申訴說明是否有理？（請務必詳述分析步驟並計算所需之相關數據。）（25 分）

1. 黃燈時間 4.5 秒
2. 駕駛人感知反應時間 1.5 秒
3. 煞車減速度為 $3.5 m/s^2$（公尺每平方秒）
4. 車身長度 4.57 公尺
5. 十字路口寬度 15.24 公尺

二、試詳述公路容量運作分析之流程並舉例說明無阻斷車流公路容量分析之績效指標。（25 分）

三、請分別詳細說明下列四種交通衝擊評估方法之內容以及優劣點：*1.* 成本效能評估法；*2.* 多目標評估法；*3.* 目標達成矩陣法；*4.* 經濟效益取向之單目標評估方法。（25 分）

四、請說明自行車道之設計原則、設置條件及自行車系統規劃應考慮之因素。（25 分）

106年公務人員特種考試警察人員、一般警察人員考試及106年特種考試交通事業鐵路人員、退除役軍人轉任公務人員考試試題　代號：50770　全一頁

考 試 別：警察人員考試
等　　別：三等考試
類 科 別：交通警察人員交通組
科　　目：交通工程與管制
考試時間：2小時　座號：_____

※注意：㈠可以使用電子計算器。
㈡不必抄題，作答時請將試題題號及答案依照順序寫在試卷上，於本試題上作答者，不予計分。

一、速率為重要車流巨觀特性之一，常用者有時間平均速率（time mean speed）與空間平均速率（space mean speed）兩種。今假設由路側車輛偵測器測得 n 筆車輛現點速率（spot speed），試問如何由此些資料計算時間與空間兩種平均速率？又時間平均速率與空間平均速率兩者間之關係為何？試說明之。（25 分）

二、近年來隨先進科技與設備的運用及導入，已大幅提升路外停車場的經營管理效率與服務水準。試分別就車輛進出停車場、尋找停車空位以及取車時尋找車輛三部分，說明目前已有那些技術或方法可以應用？（25 分）

三、公路幾何設計時，進入彎道（圓曲線）後會有超高（superelevation）之設計，其主要目的是在防止何種行車危險發生？而在考慮防止不同行車危險時，分別有那些因素會影響到超高的決定？（25 分）

四、國道 5 號雪山隧道全長 12.9 公里，為一雙孔雙向，每孔雙車道之隧道。為保障行車的安全，目前採取隧道內禁止變換車道及限制最高行車速限等管制措施。為提高隧道之容量，國道高速公路局（高公局）自 99 年 11 月起，將行車最高速限由每小時 80 公里提高至 90 公里，且預估每一隧道孔之容量將由每小時 2400 輛增加至 2600 輛。依據高公局之建議，隧道內行車時請保持 50 公尺之間距跟車。在理想狀況下，若每一車輛均保持建議之 50 公尺跟車間距並以最高速限行駛，則隧道之容量可以達到最大。試問在此理想狀況下，最高速限由每小時 80 公里提高至 90 公里時，容量將會提升多少？結果為何會與高公局所預估者有不小的落差？試說明其原因。（25 分）

107年公務人員特種考試警察人員、一般警察人員考試及107年特種考試交通事業鐵路人員考試試題

考 試 別：警察人員考試
等別：三等考試
類 科 別：行政警察人員
科 目： 交通工程與管制
考試時間：2小時　　座號：_
※注意：禁止使用電子計算器。

甲、申論題部分：（50分）
(一)不必抄題，作答時請將試題題號及答案依照順序寫在申論試卷上，於本試題上作答者，不予計分。
(二)請以藍、黑色鋼筆或原子筆在申論試卷上作答。
(三)本科目除專門名詞或數理公式外，應使用本國文字作答。

一、道路施工之交通安全管制設施規劃與設計的注意事項有那些？並請說明道路施工之交通安全管制設施，在何種情形下應設置旗手？旗手的作用包括那些？（20 分）

二、槽化設計時應分析人、車在交叉路口之動線，以了解交叉路口交通之型態與特性，以便作最適當之設計，請說明槽化設計所應考慮人及交通等那六大項因素及其細項有那些？（20分）

三、請說明指示標線有那些種類？（20分）

四、請說明縱向標線有那十四種？其中的禁止變換車道線可能會設置於那些地點？（20分）

五、在經常發生同向左右轉彎車車禍的交叉口，有那些可能的改善措施？（20分）

108 年公務人員特種考試警察人員、一般警察人員考試及

108 年特種考試交通事業鐵路人員、退除役軍人轉任公務人員考試試題

考 試 別：警察人員考試

等　　別：三等考試

類 科 別：交通警察人員交通組

科　　目：交通工程與管制

考試時間： 2 小時座號：

※注意：　可使用電子計算器。

不必抄題，作答時請將試題題號及答案依照順序寫在試卷上，於本試題上作答者，不予計分。

本科目除專門名詞或數理公式外，應使用本國文字作答。

一、道路平面交叉路口提供穿越以及左右轉的交通需求，由於彼此互為干 擾，造成一些衝突，為了降低這些衝突，所以設置交通島的設施來分隔 動線，或導引車流動線，以期達到其功能。 請說明交通島的主要功能有那些？（15 分） 依照　陳述之功能，交通島可分為那幾種類別？（10 分）
二、交通標誌可分為警告、禁制及指示三大類標誌。 請說明禁制標誌的界定及功能。（10 分） 依照　陳述之功能，說明設計的規範以及案例。（15 分）
三、所謂安全停車視距（Safe Stopping Distance）是指駕駛人在道路

上以設計 速率行駛，發現在其車道前方有障礙物時，經反應以及煞車，最後能安 全地完全停止下來所需之距離長度。今在坡度+3%的道路上，摩擦係數 為 0.35，駕駛反應時間為 2.3 秒，該道路之設計速率為 80 km/hr，請問 該路段之安全停車視距為多少公尺？（25 分）
四、在微觀（Microscopic）的車流模型中以通用汽車（General Motors, GM） 公司所發展的跟車模式（Car-Following Models）為最常用。 請說明 GM 模式的發展理論基礎為何？（10 分） 請說明 GM 各模式中的敏感度參數的意義。（15 分）

109年公務人員特種考試警察人員、一般警察人員考試及109年特種考試交通事業鐵路人員考試試題

考 試 別：警察人員考試
等　　別：三等考試
類 科 別：交通警察人員交通組
科　　目：交通工程與管制
考試時間：2小時　　座號：_____

※注意：㈠禁止使用電子計算器。
㈡不必抄題，作答時請將試題題號及答案依照順序寫在試卷上，於本試題上作答者，不予計分。
㈢本科目除專門名詞或數理公式外，應使用本國文字作答。

一、試定義人行環境，闡述都市人行環境之規劃設計目標，並以交叉路口行人穿越為例，試擬服務水準評估指標。（25分）

二、交叉路口為何需要設計？試闡述交叉路口設計目標及其對應的設計策略。（25分）

三、試說明交通標線的功能分類。就各功能分類各舉一例說明其型態、顏色、尺寸與其在交通管制上的意義。（25分）

四、試詳述路邊停車場之管制原則、管制方式與所需之管制設施。因都市便利商店林立，物流快遞停車需求亦隨電商興起而日顯重要，請以貨物裝卸停靠站為例，說明其設置原則、設置條件，以及所需之管制設施。（25分）

100年公務人員特種考試一般警察人員考試、
100年公務人員特種考試警察人員考試及 代號：50760 全一頁
100年特種考試交通事業鐵路人員考試試題

等　　別：三等警察人員考試
類　　科：交通警察人員交通組
科　　目：交通統計與分析
考試時間：2 小時　　座號：_____

※注意：㈠可以使用電子計算器。
㈡不必抄題，作答時請將試題題號及答案依照順序寫在試卷上，於本試題上作答者，不予計分。

註：可能使用到的統計量
$t_{19,0.05}=1.729$，$t_{20,0.05}=1.725$，$t_{19,0.025}=2.093$，$t_{20,0.05}=2.086$，
$Z_{0.025}=1.96$，$Z_{0.05}=1.64$，
$\chi^2_{40,0.05}=55.7585$，$F_{40,40,0.025}=1.88$

一、請解釋下列名詞：（25 分）
㈠信賴區間（Confidence Intervals）
㈡隨機分配（Random Distribution）
㈢計數資料（Count Data）
㈣眾數（Mode）
㈤主成分分析（Principal Component Analysis）

二、今利用分層抽樣（stratified sampling）方法調查國道公路警察局九個隊部所屬之基層員警，詢問是否曾接受過雷射測速器（laser gun）4 個小時以上的學習課程，以了解員警接受過學習課程之母體比例（p）。結果顯示 100 名受訪者中，計有 35 名接受過訓練。請回答以下問題：
㈠請說明何謂分層抽樣。（5 分）
㈡請寫出本題之抽樣分配。（5 分）
㈢請估計母體比例（p）並計算估計誤差。（10 分）
㈣若加大樣本數至 200 名，對於母體比例（p）之估計與估計誤差有何影響？（5 分）

三、為了解某路側固定桿測速器是否對於車流產生影響，乃於固定桿之前 100 公尺以及固定桿之後 100 公尺處，分別蒐集內側車道之小車自由車流速率（free-flow speed），獲得以下速率資料：

編號	1	2	3	4	5	6	7	8	9	10
桿前	78	75	69	65	78	82	76	74	78	79
桿後	72	70	70	65	73	75	74	70	75	73
編號	11	12	13	14	15	16	17	18	19	20
桿前	83	81	68	63	72	76	73	68	69	70
桿後	80	79	70	65	69	71	72	70	72	72

若已知自由車流速率為常態分配且母體變異數已知（均為 4 公里/小時）。請回答以下問題：
㈠如果是追蹤並量測同一部小車於固定桿之前與之後的自由車流速率，請檢定固定桿是否有影響。（10 分）
㈡由於第㈠小題之調查不易追蹤同一小車，而分別在固定桿之前與之後取得上表之各 20 筆資料，請檢定固定桿是否有影響。（10 分）
㈢請比較與討論前兩小題之分析與結果。（5 分）

四、迴歸分析方法可以應用於構建公路路段之交通量與速率的關係模式。請說明其完整的執行步驟與內容。（25 分）

101年公務人員特種考試警察人員考試、
101年公務人員特種考試一般警察人員考試及
101年特種考試交通事業鐵路人員考試試題

代號：50860

全一張
（正面）

等　　別：三等警察人員考試
類　　科：交通警察人員交通組
科　　目：交通統計與分析
考試時間：2小時　　座號：＿＿＿＿＿＿＿＿

※注意：㈠可以使用電子計算器。
㈡不必抄題，作答時請將試題題號及答案依照順序寫在試卷上，於本試題上作答者，不予計分。

一、請回答下列名詞解釋，並各舉1交通資料為例：（每小題5分，共25分）
㈠間斷或離散資料（discrete data）
㈡調和平均數（harmonic mean）
㈢名目尺度（nominal scale）
㈣次級資料（secondary data）
㈤時間數列資料（time-series data）

二、有一個三時相號誌化路口，其時制計畫如下圖所示。假設時相 3 的左轉車流之到達型態服從卜瓦松機率分配（Poisson distribution）：$P(x)=\dfrac{m^x e^{-m}}{x!}$（$m$ 為某一段時間內的平均到達率，x 為某一段時間內的到達車輛數）。若要在鄰近路口道路上設計一個左轉專用車道，足以在 90%的機率下可容納左轉待轉車輛，其長度為何？（假設平均車長為5公尺，左轉車流平均到達率為80輛/小時）（25分）

時相1（東西向）	時相2（南北向）	時相3（左轉專用）
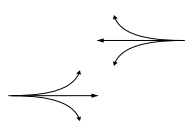	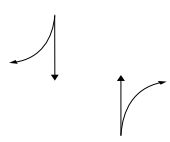	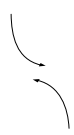
50秒	40秒	15秒

三、依據表1之交通資料，計算速率之平均值、標準差、中位數、變異係數（coefficient of variation）及95%信賴區間範圍。（25分）
資料說明：某一路段每5分鐘偵測器所偵測之交通資料如表1所示。其中，時段12剛好發生一件交通事故，但直到時段20均未能清除完畢。

表1 交通偵測資料及事故發生時段

時段	速率	流量	占有率	事故發生	時段	速率	流量	占有率	事故發生
1	78	58	5	0	11	53	74	7	0
2	70	65	6	0	12	51	83	8	1
3	80	44	4	0	13	52	71	7	1
4	55	58	5	0	14	52	79	8	1
5	54	54	5	0	15	35	90	9	1
6	79	45	4	0	16	54	77	7	1
7	52	56	5	0	17	40	74	7	1
8	53	64	6	0	18	45	71	7	1
9	53	63	6	0	19	44	89	8	1
10	52	69	6	0	20	45	105	10	1

註：事故發生＝1代表有事故發生，事故發生＝0代表沒有事故發生。

（請接背面）

101年公務人員特種考試警察人員考試、
101年公務人員特種考試一般警察人員考試及 代號：50860
101年特種考試交通事業鐵路人員考試試題

全一張
（背面）

等　　別：三等警察人員考試
類　　科：交通警察人員交通組
科　　目：交通統計與分析

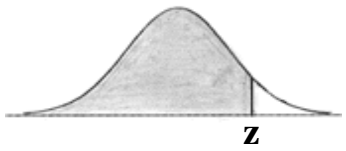

四、根據調查結果顯示，101 年第一季臺北都會區計程車每天營業時數在 10.5 小時左右。現隨機抽查 40 輛計程車，得其每天平均空車時數為 3.6 小時，標準差為 1.3 小時。在顯著水準為 5%下，請回答：

㈠檢定「計程車的平均空車時數是否小於 4 小時」？（8 分）

㈡在對立假設 $\mu = 3.2$ 之下，請計算型 II 誤差。（9 分）

㈢在現有資訊下，若要平均空車時數之估計誤差低於 0.2 小時，需要抽查多少輛計程車才能達成？（8 分）

（請參考表 2 常態分配表）

表 2 常態分配表

Probability Content from -∞ to Z

Z	0.00	0.01	0.02	0.03	0.04	0.05	0.06	0.07	0.08	0.09
0.0	0.5000	0.5040	0.5080	0.5120	0.5160	0.5199	0.5239	0.5279	0.5319	0.5359
0.1	0.5398	0.5438	0.5478	0.5517	0.5557	0.5596	0.5636	0.5675	0.5714	0.5753
0.2	0.5793	0.5832	0.5871	0.5910	0.5948	0.5987	0.6026	0.6064	0.6103	0.6141
0.3	0.6179	0.6217	0.6255	0.6293	0.6331	0.6368	0.6406	0.6443	0.6480	0.6517
0.4	0.6554	0.6591	0.6628	0.6664	0.6700	0.6736	0.6772	0.6808	0.6844	0.6879
0.5	0.6915	0.6950	0.6985	0.7019	0.7054	0.7088	0.7123	0.7157	0.7190	0.7224
0.6	0.7257	0.7291	0.7324	0.7357	0.7389	0.7422	0.7454	0.7486	0.7517	0.7549
0.7	0.7580	0.7611	0.7642	0.7673	0.7704	0.7734	0.7764	0.7794	0.7823	0.7852
0.8	0.7881	0.7910	0.7939	0.7967	0.7995	0.8023	0.8051	0.8078	0.8106	0.8133
0.9	0.8159	0.8186	0.8212	0.8238	0.8264	0.8289	0.8315	0.8340	0.8365	0.8389
1.0	0.8413	0.8438	0.8461	0.8485	0.8508	0.8531	0.8554	0.8577	0.8599	0.8621
1.1	0.8643	0.8665	0.8686	0.8708	0.8729	0.8749	0.8770	0.8790	0.8810	0.8830
1.2	0.8849	0.8869	0.8888	0.8907	0.8925	0.8944	0.8962	0.8980	0.8997	0.9015
1.3	0.9032	0.9049	0.9066	0.9082	0.9099	0.9115	0.9131	0.9147	0.9162	0.9177
1.4	0.9192	0.9207	0.9222	0.9236	0.9251	0.9265	0.9279	0.9292	0.9306	0.9319
1.5	0.9332	0.9345	0.9357	0.9370	0.9382	0.9394	0.9406	0.9418	0.9429	0.9441
1.6	0.9452	0.9463	0.9474	0.9484	0.9495	0.9505	0.9515	0.9525	0.9535	0.9545
1.7	0.9554	0.9564	0.9573	0.9582	0.9591	0.9599	0.9608	0.9616	0.9625	0.9633
1.8	0.9641	0.9649	0.9656	0.9664	0.9671	0.9678	0.9686	0.9693	0.9699	0.9706
1.9	0.9713	0.9719	0.9726	0.9732	0.9738	0.9744	0.9750	0.9756	0.9761	0.9767
2.0	0.9772	0.9778	0.9783	0.9788	0.9793	0.9798	0.9803	0.9808	0.9812	0.9817
2.1	0.9821	0.9826	0.9830	0.9834	0.9838	0.9842	0.9846	0.9850	0.9854	0.9857
2.2	0.9861	0.9864	0.9868	0.9871	0.9875	0.9878	0.9881	0.9884	0.9887	0.9890
2.3	0.9893	0.9896	0.9898	0.9901	0.9904	0.9906	0.9909	0.9911	0.9913	0.9916
2.4	0.9918	0.9920	0.9922	0.9925	0.9927	0.9929	0.9931	0.9932	0.9934	0.9936
2.5	0.9938	0.9940	0.9941	0.9943	0.9945	0.9946	0.9948	0.9949	0.9951	0.9952
2.6	0.9953	0.9955	0.9956	0.9957	0.9959	0.9960	0.9961	0.9962	0.9963	0.9964
2.7	0.9965	0.9966	0.9967	0.9968	0.9969	0.9970	0.9971	0.9972	0.9973	0.9974
2.8	0.9974	0.9975	0.9976	0.9977	0.9977	0.9978	0.9979	0.9979	0.9980	0.9981
2.9	0.9981	0.9982	0.9982	0.9983	0.9984	0.9984	0.9985	0.9985	0.9986	0.9986
3.0	0.9987	0.9987	0.9987	0.9988	0.9988	0.9989	0.9989	0.9989	0.9990	0.9990

等　　別：三等警察人員考試
類　　科：交通警察人員交通組
科　　目：交通統計與分析
考試時間：2小時　座號：＿＿＿＿＿＿＿＿

※注意：㈠可以使用電子計算器。
㈡不必抄題，作答時請將試題題號及答案依照順序寫在試卷上，於本試題上作答者，不予計分。
㈢相關附表請參閱第三頁至第七頁。

一、請詳細回答下列問題，並作必要之解釋：（每小題5分，共25分）

㈠何謂卡方分配（Chi-square distribution）？其參數為何？卡方分配之隨機變數的平均值與變異數各為何？

㈡何謂自由度（degree of freedom）？

㈢何謂無母數統計分析（nonparametric statistical analysis）？並舉出兩個無母數統計分析之檢定方法。

㈣在迴歸分析中，對殘差項作何假設？

㈤在假設檢定分析中，p值（p-value）所代表之意義為何？

二、為瞭解基層交通警察對A、B、C三種執法勤務之偏好是否相同，乃隨機抽取300位基層交通警察進行調查訪問，結果有75位喜歡A勤務、110位喜歡B勤務、其餘之115位喜歡C勤務，請問您該如何進行假設檢定：

㈠請問您的虛無假設（null hypothesis）及對立假設（alternative hypothesis）各為何？（5分）

㈡請問您的檢定統計量（statistic）為何？（5分）

㈢在顯著水準 $\alpha=0.01$ 下，檢定的決策法則（decision rule）為何？（5分）

㈣請完成所有計算過程，並對檢定結果作成結論。（10分）

（請接第二頁）

等　　別：三等警察人員考試
類　　科：交通警察人員交通組
科　　目：交通統計與分析

三、下表為隨機抽樣調查行人穿越某一號誌管制路口之步行速率（公尺/分）資料。

組距	50～59.9	60～69.9	70～79.9	80～89.9	90～100
人數	8	22	40	25	5

㈠請估算其平均步行速率與標準差。（10 分）
㈡行人步行速率為設計最短綠燈時間的參數之一。依據該項調查資料，您所選擇的數據為何？（10 分）
㈢該項資料最有可能符合何種分配型態？理由何在？（5 分）

四、隨機抽樣調查 n 家百貨公司週末之停車需求（單位為車位小時/日）$D_i, i=1\sim n$，及其營業樓地板面積（平方公尺）$F_i, i=1\sim n$。
㈠如果要探討這兩個變數之間是否有因果關係，宜選擇何者為獨立變數（independent variable）？何者為應變數（dependent variable）？（5 分）
㈡如欲構建其線性迴歸模式，請列出其數學式，並說明如何估計其參數以及參數的意義。（15 分）
㈢除了探討變數的關係之外，此種迴歸模式還有什麼其他用途？（5 分）

（請接第三頁）

等　　別：三等警察人員考試
類　　科：交通警察人員交通組
科　　目：交通統計與分析

附表 1：Cutoff Points for the Student's *t* Distribution

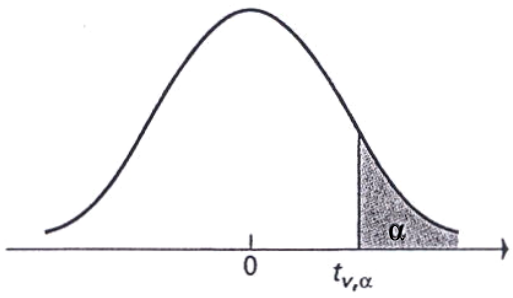

For selected probabilities, α, the table shows the values $t_{\nu,\alpha}$ such that $P(t_\nu > t_{\nu,\alpha}) = \alpha$, where t_ν is a Student's *t* random variable with ν degrees of freedom. For example, the probability is .10 that a Student's *t* random variable with 10 degrees of freedom exceeds 1.372.

ν	α				
	0.100	0.050	0.025	0.010	0.005
1	3.078	6.314	12.706	31.821	63.657
2	1.886	2.920	4.303	6.965	9.925
3	1.638	2.353	3.182	4.541	5.841
4	1.533	2.132	2.776	3.747	4.604
5	1.476	2.015	2.571	3.365	4.032
6	1.440	1.943	2.447	3.143	3.707
7	1.415	1.895	2.365	2.998	3.499
8	1.397	1.860	2.306	2.896	3.355
9	1.383	1.833	2.262	2.821	3.250
10	1.372	1.812	2.228	2.764	3.169
11	1.363	1.796	2.201	2.718	3.106
12	1.356	1.782	2.179	2.681	3.055
13	1.350	1.771	2.160	2.650	3.012
14	1.345	1.761	2.145	2.624	2.977
15	1.341	1.753	2.131	2.602	2.947
16	1.337	1.746	2.120	2.583	2.921
17	1.333	1.740	2.110	2.567	2.898
18	1.330	1.734	2.101	2.552	2.878
19	1.328	1.729	2.093	2.539	2.861
20	1.325	1.725	2.086	2.528	2.845
21	1.323	1.721	2.080	2.518	2.831
22	1.321	1.717	2.074	2.508	2.819
23	1.319	1.714	2.069	2.500	2.807
24	1.318	1.711	2.064	2.492	2.797
25	1.316	1.708	2.060	2.485	2.787
26	1.315	1.706	2.056	2.479	2.779
27	1.314	1.703	2.052	2.473	2.771
28	1.313	1.701	2.048	2.467	2.763
29	1.311	1.699	2.045	2.462	2.756
30	1.310	1.697	2.042	2.457	2.750
40	1.303	1.684	2.021	2.423	2.704
60	1.296	1.671	2.000	2.390	2.660
∞	1.282	1.645	1.960	2.326	2.576

（請接第四頁）

等　　別：三等警察人員考試
類　　科：交通警察人員交通組
科　　目：交通統計與分析

附表 2：Cutoff Points of the Chi-Square Distribution Function

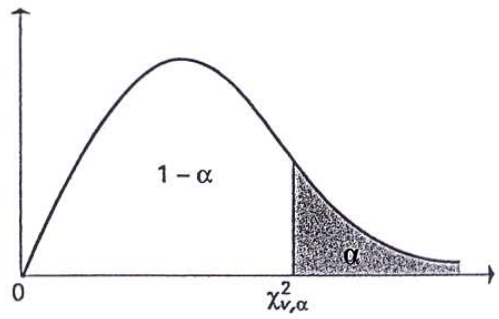

For selected probabilities α, the table shows the values $\chi^2_{v,\alpha}$ such that $P(\chi^2_v > \chi^2_{v,\alpha}) = \alpha$, where χ^2_v is a chi-square random variable with v degrees of freedom. For example, the probability is .100 that a chi-square random variable with 10 degrees of freedom is greater than 15.99.

v	α									
	.995	.990	.975	.950	.900	.100	.050	.025	.010	.005
1	0.0^4393	0.0^3157	0.0^3982	0.0^2393	0.0158	2.71	3.84	5.02	6.63	7.88
2	0.0100	0.0201	0.0506	0.103	0.211	4.61	5.99	7.38	9.21	10.60
3	0.072	0.115	0.216	0.352	0.584	6.25	7.81	9.35	11.34	12.84
4	0.207	0.297	0.484	0.711	1.064	7.78	9.49	11.14	13.28	14.86
5	0.412	0.554	0.831	1.145	1.61	9.24	11.07	12.83	15.09	16.75
6	0.676	0.872	1.24	1.64	2.20	10.64	12.59	14.45	16.81	18.55
7	0.989	1.24	1.69	2.17	2.83	12.02	14.07	16.01	18.48	20.28
8	1.34	1.65	2.18	2.73	3.49	13.36	15.51	17.53	20.09	21.96
9	1.73	2.09	2.70	3.33	4.17	14.68	16.92	19.02	21.67	23.59
10	2.16	2.56	3.25	3.94	4.87	15.99	18.31	20.48	23.21	25.19
11	2.60	3.05	3.82	4.57	5.58	17.28	19.68	21.92	24.73	26.76
12	3.07	3.57	4.40	5.23	6.30	18.55	21.03	23.34	26.22	28.30
13	3.57	4.11	5.01	5.89	7.04	19.81	22.36	24.74	27.69	29.82
14	4.07	4.66	5.63	6.57	7.79	21.06	23.68	26.12	29.14	31.32
15	4.60	5.23	6.26	7.26	8.55	22.31	25.00	27.49	30.58	32.80
16	5.14	5.81	6.91	7.96	9.31	23.54	26.30	28.85	32.00	34.27
17	5.70	6.41	7.56	8.67	10.09	24.77	27.59	30.19	33.41	35.72
18	6.26	7.01	8.23	9.39	10.86	25.99	28.87	31.53	34.81	37.16
19	6.84	7.63	8.91	10.12	11.65	27.20	30.14	32.85	36.19	38.58
20	7.43	8.26	9.59	10.85	12.44	28.41	31.41	34.17	37.57	40.00
21	8.03	8.90	10.28	11.59	13.24	29.62	32.67	35.48	38.93	41.40
22	8.64	9.54	10.98	12.34	14.04	30.81	33.92	36.78	40.29	42.80
23	9.26	10.20	11.69	13.09	14.85	32.01	35.17	38.08	41.64	44.18
24	9.89	10.86	12.40	13.85	15.66	33.20	36.42	39.36	42.98	45.56
25	10.52	11.52	13.12	14.61	16.47	34.38	37.65	40.65	44.31	46.93
26	11.16	12.20	13.84	15.38	17.29	35.56	38.89	41.92	45.64	48.29
27	11.81	12.88	14.57	16.15	18.11	36.74	40.11	43.19	46.96	49.64
28	12.46	13.56	15.31	16.93	18.94	37.92	41.34	44.46	48.28	50.99
29	13.12	14.26	16.05	17.71	19.77	39.09	42.56	45.72	49.59	52.34
30	13.79	14.95	16.79	18.49	20.60	40.26	43.77	46.98	50.89	53.67
40	20.71	22.16	24.43	26.51	29.05	51.81	55.76	59.34	63.69	66.77
50	27.99	29.71	32.36	34.76	37.69	63.17	67.50	71.42	76.15	79.49
60	35.53	37.48	40.48	43.19	46.46	74.40	79.08	83.30	88.38	91.95
70	43.28	45.44	48.76	51.74	55.33	85.53	90.53	95.02	100.4	104.2
80	51.17	53.54	57.15	60.39	64.28	96.58	101.9	106.6	112.3	116.3
90	59.20	61.75	65.65	69.13	73.29	107.6	113.1	118.1	124.1	128.3
100	67.33	70.06	74.22	77.93	82.36	118.5	124.3	129.6	135.8	140.2

（請接第五頁）

等　　別：三等警察人員考試
類　　科：交通警察人員交通組
科　　目：交通統計與分析

附表 3：Cutoff Points for the *F* Distribution

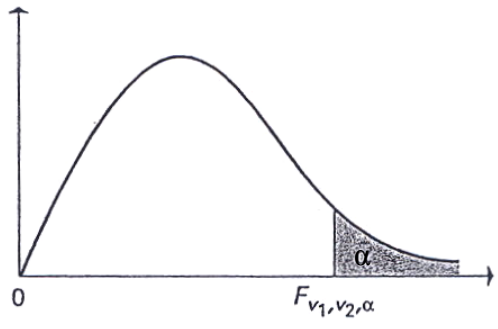

Probabilities α=0.5 and α=.01, the tables show the values $F_{v_v v_v \alpha}$ such that $P(F_{v_v v_2} > F_{v_v v_2 \alpha})$ =α, where $F_{v_v v_2}$ is an *F* random variable, with numerator degrees of feedom v_1 and denominator degree of feedom v_2 For example, the probability is .05 that an $F_{3,7}$ random variable exceeds 4.35.

α=.01

DENOMINATOR v_2	NUMERATOR v_1																		
	1	2	3	4	5	6	7	8	9	10	12	15	20	24	30	40	60	120	∞
1	4052	4999.5	5403	5625	5764	5859	5928	5982	6022	6056	6106	6157	6209	6235	6261	6287	6313	6339	6366
2	98.50	99.00	99.17	99.25	99.30	99.33	99.36	99.37	99.39	99.40	99.42	99.43	99.45	99.46	99.47	99.47	99.48	99.48	99.50
3	34.12	30.82	29.46	28.71	28.24	27.91	27.67	27.49	27.35	27.23	27.05	26.87	26.69	26.60	26.50	26.41	26.32	26.22	26.13
4	21.20	18.00	16.69	15.98	15.52	15.21	14.98	14.80	14.66	14.55	14.37	14.20	14.02	13.93	13.84	13.75	13.65	13.56	13.46
5	16.26	13.27	12.06	11.39	10.97	10.67	10.46	10.29	10.16	10.05	9.89	9.72	9.55	9.47	9.38	9.29	9.20	9.11	9.02
6	13.75	10.92	9.78	9.15	8.75	8.47	8.26	8.10	7.98	7.87	7.72	7.56	7.40	7.31	7.23	7.14	7.06	6.97	6.88
7	12.25	9.55	8.45	7.85	7.46	7.19	6.99	6.84	6.72	6.62	6.47	6.31	6.16	6.07	5.99	5.91	5.82	5.74	5.65
8	11.26	8.65	7.59	7.01	6.63	6.37	6.18	6.03	5.91	5.81	5.67	5.52	5.36	5.28	5.20	5.12	5.03	4.95	4.86
9	10.56	8.02	6.99	6.42	6.06	5.80	5.61	5.47	5.35	5.26	5.11	4.96	4.81	4.73	4.65	4.57	4.48	4.40	4.31
10	10.04	7.56	6.55	5.99	5.64	5.39	5.30	5.06	4.94	4.85	4.71	4.56	4.41	4.33	4.25	4.17	4.08	4.00	3.91
11	9.65	7.21	6.22	5.67	5.32	5.07	4.89	4.74	4.63	4.54	4.40	4.25	4.10	4.02	3.94	3.86	3.78	3.69	3.60
12	9.33	6.93	5.95	5.41	5.06	4.82	4.64	4.50	4.39	4.30	4.16	4.01	3.86	3.78	3.70	3.62	3.54	3.45	3.36
13	9.07	6.70	5.74	5.21	4.86	4.62	4.44	4.30	4.19	4.10	3.96	3.82	3.66	3.59	3.51	3.43	3.34	3.25	3.17
14	8.86	6.51	5.56	5.04	4.69	4.46	4.28	4.14	4.03	3.94	3.80	3.66	3.51	3.43	3.35	3.27	3.18	3.09	3.00
15	8.68	6.36	5.42	4.89	4.56	4.32	4.14	4.00	3.89	3.80	3.67	3.52	3.37	3.29	3.21	3.13	3.05	2.96	2.87
16	8.53	6.23	5.29	4.77	4.44	4.20	4.03	3.89	3.78	3.69	3.55	3.41	3.26	3.18	3.10	3.02	2.93	2.84	2.75
17	8.40	6.11	5.18	4.67	4.34	4.10	3.93	3.79	3.68	3.59	3.46	3.31	3.16	3.08	3.00	2.92	2.83	2.75	2.65
18	8.29	6.01	5.09	4.58	4.25	4.01	3.84	3.71	3.60	3.51	3.37	3.23	3.08	3.00	2.92	2.84	2.75	2.66	2.57
19	8.18	5.93	5.01	4.50	4.17	3.94	3.77	3.63	3.52	3.43	3.30	3.15	3.00	2.92	2.84	2.76	2.67	2.58	2.49
20	8.10	5.85	4.94	4.43	4.10	3.87	3.70	3.56	3.46	3.37	3.23	3.09	2.94	2.86	2.78	2.69	2.61	2.52	2.42
21	8.02	5.78	4.87	4.37	4.04	3.81	3.64	3.51	3.40	3.31	3.17	3.03	2.88	2.80	2.72	2.64	2.55	2.46	2.36
22	7.95	5.72	4.82	4.31	3.99	3.76	3.59	3.45	3.35	3.26	3.12	2.98	2.83	2.75	2.67	2.58	2.50	2.30	2.31
23	7.88	5.66	4.76	4.26	3.94	3.71	3.54	3.41	3.30	3.21	3.07	3.93	2.78	2.70	2.62	2.54	2.45	2.35	2.26
24	7.82	5.61	4.72	4.22	3.90	3.67	3.50	3.36	3.26	2.17	3.03	2.89	2.74	2.66	2.58	2.49	2.40	2.31	2.21
25	7.77	5.57	4.68	4.18	3.85	3.63	3.46	3.32	3.22	3.13	2.99	2.85	2.70	2.62	2.54	2.45	2.36	2.27	2.17
26	7.72	5.53	4.64	4.14	3.82	3.59	3.42	3.29	3.18	3.09	2.96	2.81	2.66	2.58	2.50	2.42	2.33	2.23	2.13
27	7.68	5.49	4.60	4.11	3.78	3.56	3.39	3.26	3.15	3.06	2.93	2.78	2.63	2.55	2.47	2.38	2.29	2.20	2.10
28	7.64	5.45	4.57	4.07	3.75	3.53	3.36	3.23	3.12	3.03	2.90	2.75	2.60	2.52	2.44	2.35	2.26	2.17	2.06
29	7.60	5.42	4.54	4.04	3.73	3.50	3.33	3.20	3.09	3.00	2.87	2.73	2.57	2.49	2.41	2.33	2.23	2.14	2.03
30	7.56	5.39	4.51	4.02	3.70	3.47	3.30	3.17	3.07	2.98	2.84	2.70	2.55	2.47	2.39	2.30	2.21	2.11	2.01
40	7.31	5.18	4.31	3.83	3.51	3.29	3.12	2.99	2.89	2.80	2.66	2.52	2.37	2.29	2.20	2.11	2.02	1.92	1.80
60	7.08	4.98	4.13	3.65	3.34	3.12	2.95	2.82	2.72	2.63	2.50	2.35	2.20	2.12	2.03	1.94	1.84	1.73	1.60
120	6.85	4.79	3.95	3.48	3.17	2.96	2.79	2.66	2.56	2.47	2.34	2.19	2.03	1.95	1.86	1.76	1.66	1.53	1.38
∞	6.63	4.61	3.78	3.32	3.02	2.80	2.64	2.51	2.41	2.32	2.18	2.04	1.88	1.79	1.70	1.59	1.47	1.32	1.00

（請接第六頁）

等　　別：三等警察人員考試
類　　科：交通警察人員交通組
科　　目：交通統計與分析

附表 4：標準常態分配表

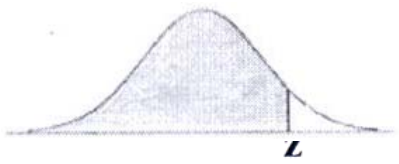

Probability Content
from -∞ to Z

Z	0.00	0.01	0.02	0.03	0.04	0.05	0.06	0.07	0.08	0.09
0.0	0.5000	0.5040	0.5080	0.5120	0.5160	0.5199	0.5239	0.5279	0.5319	0.5359
0.1	0.5398	0.5438	0.5478	0.5517	0.5557	0.5596	0.5636	0.5675	0.5714	0.5753
0.2	0.5793	0.5832	0.5871	0.5910	0.5948	0.5987	0.6026	0.6064	0.6103	0.6141
0.3	0.6179	0.6217	0.6255	0.6293	0.6331	0.6368	0.6406	0.6443	0.6480	0.6517
0.4	0.6554	0.6591	0.6628	0.6664	0.6700	0.6736	0.6772	0.6808	0.6844	0.6879
0.5	0.6915	0.6950	0.6985	0.7019	0.7054	0.7088	0.7123	0.7157	0.7190	0.7224
0.6	0.7257	0.7291	0.7324	0.7357	0.7389	0.7422	0.7454	0.7486	0.7517	0.7549
0.7	0.7580	0.7611	0.7642	0.7673	0.7704	0.7734	0.7764	0.7794	0.7823	0.7852
0.8	0.7881	0.7910	0.7939	0.7967	0.7995	0.8023	0.8051	0.8078	0.8106	0.8133
0.9	0.8159	0.8186	0.8212	0.8238	0.8264	0.8289	0.8315	0.8340	0.8365	0.8389
1.0	0.8413	0.8438	0.8461	0.8485	0.8508	0.8531	0.8554	0.8577	0.8599	0.8621
1.1	0.8643	0.8665	0.8686	0.8708	0.8729	0.8749	0.8770	0.8790	0.8810	0.8830
1.2	0.8849	0.8869	0.8888	0.8907	0.8925	0.8944	0.8962	0.8980	0.8997	0.9015
1.3	0.9032	0.9049	0.9066	0.9082	0.9099	0.9115	0.9131	0.9147	0.9162	0.9177
1.4	0.9192	0.9207	0.9222	0.9236	0.9251	0.9265	0.9279	0.9292	0.9306	0.9319
1.5	0.9332	0.9345	0.9357	0.9370	0.9382	0.9394	0.9406	0.9418	0.9429	0.9441
1.6	0.9452	0.9463	0.9474	0.9484	0.9495	0.9505	0.9515	0.9525	0.9535	0.9545
1.7	0.9554	0.9564	0.9573	0.9582	0.9591	0.9599	0.9608	0.9616	0.9625	0.9633
1.8	0.9641	0.9649	0.9656	0.9664	0.9671	0.9678	0.9686	0.9693	0.9699	0.9706
1.9	0.9713	0.9719	0.9726	0.9732	0.9738	0.9744	0.9750	0.9756	0.9761	0.9767
2.0	0.9772	0.9778	0.9783	0.9788	0.9793	0.9798	0.9803	0.9808	0.9812	0.9817
2.1	0.9821	0.9826	0.9830	0.9834	0.9838	0.9842	0.9846	0.9850	0.9854	0.9857
2.2	0.9861	0.9864	0.9868	0.9871	0.9875	0.9878	0.9881	0.9884	0.9887	0.9890
2.3	0.9893	0.9896	0.9898	0.9901	0.9904	0.9906	0.9909	0.9911	0.9913	0.9916
2.4	0.9918	0.9920	0.9922	0.9925	0.9927	0.9929	0.9931	0.9932	0.9934	0.9936
2.5	0.9938	0.9940	0.9941	0.9943	0.9945	0.9946	0.9948	0.9949	0.9951	0.9952
2.6	0.9953	0.9955	0.9956	0.9957	0.9959	0.9960	0.9961	0.9962	0.9963	0.9964
2.7	0.9965	0.9966	0.9967	0.9968	0.9969	0.9970	0.9971	0.9972	0.9973	0.9974
2.8	0.9974	0.9975	0.9976	0.9977	0.9977	0.9978	0.9979	0.9979	0.9980	0.9981
2.9	0.9981	0.9982	0.9982	0.9983	0.9984	0.9984	0.9985	0.9985	0.9986	0.9986
3.0	0.9987	0.9987	0.9987	0.9988	0.9988	0.9989	0.9989	0.9989	0.9990	0.9990

（請接第七頁）

等　　別：三等警察人員考試
類　　科：交通警察人員交通組
科　　目：交通統計與分析

附表 5：卡方分配表

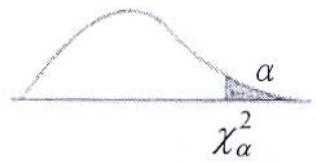

d.f. \ α	.995	.990	.975	.950	.050	.025	.010	.005
1	392704×10^{-10}	157088×10^{-9}	982069×10^{-9}	393214×10^{-8}	3.84146	5.02389	6.63490	7.87944
2	.0100251	.0201007	.0506356	.102587	5.99147	7.37776	9.21034	10.5966
3	.0717212	.114832	.215795	.351846	7.81473	9.34840	11.3449	12.8381
4	.206990	.297110	.484419	.710721	9.48773	11.1433	13.2767	14.8602
5	.411740	.554300	.831211	1.145476	11.0705	12.8325	15.0863	16.7496
6	.675727	.872085	1.237347	1.63539	12.5916	14.4494	16.8119	18.5476
7	.989265	1.239043	1.68987	2.16735	14.0671	16.0128	18.4753	20.2777
8	1.344419	1.646482	2.17973	2.73264	15.5073	17.5346	20.0902	21.9550
9	1.734926	2.087912	2.70039	3.32511	16.9190	19.0228	21.6660	23.5893
10	2.15585	2.55821	3.24697	3.94030	18.3070	20.4831	23.2093	25.1882
11	2.60321	3.05347	3.81575	4.57481	19.6751	21.9200	24.7250	26.7569
12	3.07382	3.57056	4.40379	5.22603	21.0261	23.3367	26.2170	28.2995
13	3.56503	4.10691	5.00874	5.89186	22.3621	24.7356	27.6883	29.8194
14	4.07468	4.66043	5.62872	6.57063	23.6848	26.1190	29.1413	31.3193
15	4.60094	5.22935	6.26214	7.26094	24.9958	27.4884	30.5779	32.8013
16	5.14224	5.81221	6.90766	7.96164	26.2962	28.8454	31.9999	34.2672
17	5.69724	6.40776	7.56418	8.67176	27.5871	30.1910	33.4087	35.7185
18	6.26481	7.01491	8.23075	9.39046	28.8693	31.5264	34.8053	37.1564
19	6.84398	7.63273	8.90655	10.1170	30.1435	32.8523	36.1908	38.5822
20	7.43386	8.26040	9.59083	10.8508	31.4104	34.1696	37.5662	39.9968
21	8.03366	8.89720	10.28293	11.5913	32.6705	35.4789	38.9321	41.4010
22	8.64272	9.54249	10.9823	12.3380	33.9244	36.7807	40.2894	42.7956
23	9.26042	10.19567	11.6885	13.0905	35.1725	38.0757	41.6384	44.1813
24	9.88623	10.8564	12.4011	13.8484	36.4151	39.3641	42.9798	45.5585
25	10.5197	11.5240	13.1197	14.6114	37.6525	40.6465	44.3141	46.9278
26	11.1603	12.1981	13.8439	15.3791	38.8852	41.9232	45.6417	48.2899
27	11.8076	12.8786	14.5733	16.1513	40.1133	43.1944	46.9630	49.6449
28	12.4613	13.5648	15.3079	16.9279	41.3372	44.4607	48.2782	50.9933
29	13.1211	14.2565	16.0471	17.7083	42.5569	45.7222	49.5879	52.3356
30	13.7867	14.9535	16.7908	18.4926	43.7729	46.9792	50.8922	53.6720
40	20.7065	22.1643	24.4331	26.5093	55.7585	59.3417	63.6907	66.7659
50	27.9907	29.7067	32.3574	34.7642	67.5048	71.4202	76.1539	79.4900
60	35.5346	37.4848	40.4817	43.1879	79.0819	83.2976	88.3794	91.9517
70	43.2752	45.4418	48.7576	51.7393	90.5312	95.0231	100.425	104.215
80	51.1720	53.5400	57.1532	60.3915	101.879	106.629	112.329	116.321
90	59.1963	61.7541	65.6466	69.1260	113.145	118.136	124.116	128.299
100	67.3276	70.0648	74.2219	77.9295	124.342	129.561	135.807	140.169

103年公務人員特種考試警察人員考試
103年公務人員特種考試一般警察人員考試
103年特種考試交通事業鐵路人員考試試題

代號：50760

等　　別：三等警察人員考試
類　　科：交通警察人員交通組
科　　目：交通統計與分析
考試時間：2 小時

座號：_____

※注意：㈠可以使用電子計算器。
㈡不必抄題，作答時請將試題題號及答案依照順序寫在試卷上，於本試題上作答者，不予計分。
㈢相關附表請參閱第二頁至第四頁。

一、請回答下列問題：（每小題 8 分，共 40 分）

㈠何謂偏態（Skewness）？如何計算？常態分配之偏態值為何？

㈡何謂中位數（Median）？母體中位數（Median）之推論有何重要意義？

㈢常態分配（Normal Distribution）係由那幾個參數所決定？

㈣隨機變數 X_1、X_2 彼此獨立，其平均數及變異數分別為 $\mu_1=1.0$、$\sigma_1^2=1.0$、$\mu_2=3.0$ 與 $\sigma_2^2=3.0$，令 $Y=9-5X_1+7X_2$，試問隨機變數 Y 之平均數與變異數各為何？

㈤線性迴歸分析（Linear Regression Analysis）中虛擬變數（Dummy Variable）可提供何種功能？

二、假如某交叉路口每月所發生之交通事故次數為卜瓦松分配（Poisson Distribution），過去 50 個月之觀察樣本中，交通事故次數之分配如下：

交通事故次數／月	0	1	2	3	4	5
月份次數	29	10	6	3	1	1

試問該交叉路口：

㈠每個月所發生交通事故次數之平均數與變異數各為何？（6 分）

㈡未來兩個月均不發生交通事故之機率為何？（7 分）

㈢下個月發生兩件以上（不含兩件）交通事故之機率為何？（7 分）

（附註：卜瓦松分配之機率函數為 $P(x)=\dfrac{\lambda^x \exp(-\lambda)}{x!}$，其中 $x=0,1,2....$ 且 $0<\lambda<\infty$。）

三、12 位民眾接受為期兩週之交通安全講習，在「講習前」及「講習後」分別對每位參加民眾進行「交通事故風險感認」測驗，每位參加民眾之兩次測驗感認值如下：

隊員編號	1	2	3	4	5	6	7	8	9	10	11	12
講習前測驗值	67	78	52	80	60	72	59	73	55	76	65	77
講習後測驗值	69	88	63	91	72	81	68	75	66	86	78	85

在 $\alpha=0.05$ 之顯著水準下，請檢定參與講習民眾之交通事故風險感認是否顯著提升？

㈠請以配對資料（Matched Paired Data）進行檢定。（10 分）

㈡將「講習前」與「講習後」當作來自兩個獨立母體之樣本測驗值進行檢定。（10 分）

㈢上述㈠、㈡兩種作法是否會得到相同結果？其原因為何？（5 分）

（請接第二頁）

等　　別：三等警察人員考試
類　　科：交通警察人員交通組
科　　目：交通統計與分析

四、甲、乙、丙三個城市過去一年每一季所發生之交通事故次數如下表所示：

	城市甲	城市乙	城市丙
第 1 季	42	52	65
第 2 季	58	60	74
第 3 季	64	48	62
第 4 季	44	41	53

㈠請構建雙向之變異數分析表(Two-way Analysis of Variance Table)。（10 分）
㈡在 α=0.05 之顯著水準下，請進行「三城市平均交通事故次數」及「每季平均交通事故次數」均相等之假設檢定。（5 分）

附表一：個別卜瓦松機率表（Individual Poisson Probabilities）

MEAN ARRIVAL RATE λ

	0.1	0.2	0.3	0.4	0.5	0.6	0.7	0.8	0.9	1.0
0	.9048	.8187	.7408	.6703	.6065	.5488	.4966	.4493	.4066	.3679
1	.0905	.1637	.2222	.2681	.3033	.3293	.3476	.3595	.3659	.3679
2	.0045	.0164	.0333	.0536	.0758	.0988	.1217	.1438	.1647	.1839
3	.0002	.0011	.0033	.0072	.0126	.0198	.0284	.0383	.0494	.0613
4	.0	.0001	.0003	.0007	.0016	.0030	.0050	.0077	.0111	.0153
5	.0	.0	.0	.0001	.0002	.0004	.0007	.0012	.0020	.0031
6	.0	.0	.0	.0	.0	.0	.0001	.0002	.0003	.0005
7	.0	.0	.0	.0	.0	.0	.0	.0	.0	.0001

MEAN ARRIVAL RATE λ

	1.1	1.2	1.3	1.4	1.5	1.6	1.7	1.8	1.9	2.0
0	.3329	.3012	.2725	.2466	.2231	.2019	.1827	.1653	.1496	.1353
1	.3662	.3614	.3543	.3452	.3347	.3230	.3106	.2975	.2842	.2707
2	.2014	.2169	.2303	.2417	.2510	.2584	.2640	.2678	.2700	.2707
3	.0738	.0867	.0998	.1128	.1255	.1378	.1496	.1607	.1710	.1804
4	.0203	.0260	.0324	.0395	.0471	.0551	.0636	.0723	.0812	.0902
5	.0045	.0062	.0084	.0111	.0141	.0176	.0216	.0260	.0309	.0361
6	.0008	.0012	.0018	.0026	.0035	.0047	.0061	.0078	.0098	.0120
7	.0001	.0002	.0003	.0005	.0008	.0011	.0015	.0020	.0027	.0034
8	.0	.0	.0001	.0001	.0001	.0002	.0003	.0005	.0006	.0009
9	.0	.0	.0	.0	.0	.0	.0001	.0001	.0001	.0002

（請接第三頁）

等　　別：三等警察人員考試
類　　科：交通警察人員交通組
科　　目：交通統計與分析

附表二：不同自由度 ν 下，t-分配（t-distribution）之上臨界值

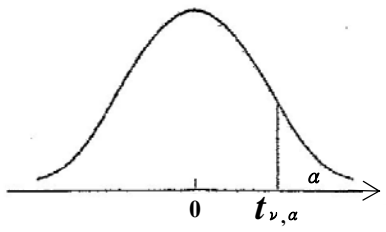

For selected probabilities, α, the table shows the values $t_{\nu,\alpha}$ such that $P(t_\nu > t_{\nu,\alpha}) = \alpha$, where t_ν is a Student's t random variable with ν degrees of freedom. For example, the probability is .10 that a Student's t random variable with 10 degrees of freedom exceeds 1.372.

	Probability of Exceeding the Critical Value					
ν	0.10	0.05	0.025	0.01	0.005	0.001
1	3.078	6.314	12.706	31.821	63.657	318.313
2	1.886	2.920	4.303	6.965	9.925	22.327
3	1.638	2.353	3.182	4.541	5.841	10.215
4	1.533	2.132	2.776	3.747	4.604	7.173
5	1.476	2.015	2.571	3.365	4.032	5.893
6	1.440	1.943	2.447	3.143	3.707	5.208
7	1.415	1.895	2.365	2.998	3.499	4.782
8	1.397	1.860	2.306	2.896	3.355	4.499
9	1.383	1.833	2.262	2.821	3.250	4.296
10	1.372	1.812	2.228	2.764	3.169	4.143
11	1.363	1.796	2.201	2.718	3.106	4.024
12	1.356	1.782	2.179	2.681	3.055	3.929
13	1.350	1.771	2.160	2.650	3.012	3.852
14	1.345	1.761	2.145	2.624	2.977	3.787
15	1.341	1.753	2.131	2.602	2.947	3.733
16	1.337	1.746	2.120	2.583	2.921	3.686
17	1.333	1.740	2.110	2.567	2.898	3.646
18	1.330	1.734	2.101	2.552	2.878	3.610
19	1.328	1.729	2.093	2.539	2.861	3.579
20	1.325	1.725	2.086	2.528	2.845	3.552
21	1.323	1.721	2.080	2.518	2.831	3.527
22	1.321	1.717	2.074	2.508	2.819	3.505
23	1.319	1.714	2.069	2.500	2.807	3.485
24	1.318	1.711	2.064	2.492	2.797	3.467
25	1.316	1.708	2.060	2.485	2.787	3.450
26	1.315	1.706	2.056	2.479	2.779	3.435
27	1.314	1.703	2.052	2.473	2.771	3.421
28	1.313	1.701	2.048	2.467	2.763	3.408
29	1.311	1.699	2.045	2.462	2.756	3.396
30	1.310	1.697	2.042	2.457	2.750	3.385
40	1.303	1.684	2.021	2.423	2.704	3.307
60	1.296	1.671	2.000	2.390	2.660	3.232
100	1.290	1.660	1.984	2.364	2.626	3.174
∞	1.282	1.645	1.960	2.326	2.576	3.090

（請接第四頁）

等　　別：三等警察人員考試
類　　科：交通警察人員交通組
科　　目：交通統計與分析

附表三：F-分配之上臨界值（Upper Critical Values of the F-Distribution）

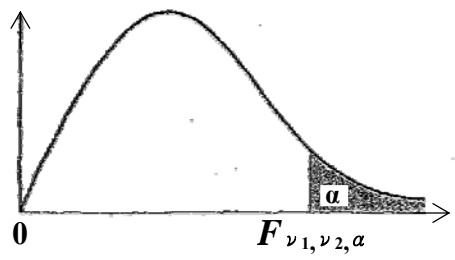

For probabilities $\alpha = 0.5$ and $\alpha = .01$, the tables show the values $F_{\nu_1,\nu_2,\alpha}$ such that $P(F_{\nu_1,\nu_2} > F_{\nu_1,\nu_2,\alpha}) = \alpha$, where F_{ν_1,ν_2} is an F random variable, with numerator degrees of freedom ν_1 and denominator degrees of freedom ν_2. For example, the probability is .05 that an $F_{3,7}$ random variables exceeds 4.347.

For ν_1 Numerator Degrees of Freedom and ν_2 Denominator Degrees of Freedom 5% Significance Level $F_{.05}(\nu_1, \nu_2)$

ν_2/ν_1	1	2	3	4	5	6	7	8	9	10
1	161.448	199.500	215.707	224.583	230.162	233.986	236.768	238.882	240.543	241.882
2	18.513	19.000	19.164	19.247	19.296	19.330	19.353	19.371	19.385	19.396
3	10.128	9.552	9.277	9.117	9.013	8.941	8.887	8.845	8.812	8.786
4	7.709	6.944	6.591	6.388	6.256	6.163	6.094	6.041	5.999	5.964
5	6.608	5.786	5.409	5.192	5.050	4.950	4.876	4.818	4.772	4.735
6	5.987	5.143	4.757	4.534	4.387	4.284	4.207	4.147	4.099	4.060
7	5.591	4.737	4.347	4.120	3.972	3.866	3.787	3.726	3.677	3.637
8	5.318	4.459	4.066	3.838	3.687	3.581	3.500	3.438	3.388	3.347
9	5.117	4.256	3.863	3.633	3.482	3.374	3.293	3.230	3.179	3.137
10	4.965	4.103	3.708	3.478	3.326	3.217	3.135	3.072	3.020	2.978
11	4.844	3.982	3.587	3.357	3.204	3.095	3.012	2.948	2.896	2.854
12	4.747	3.885	3.490	3.259	3.106	2.996	2.913	2.849	2.796	2.753
13	4.667	3.806	3.411	3.179	3.025	2.915	2.832	2.767	2.714	2.671
14	4.600	3.739	3.344	3.112	2.958	2.848	2.764	2.699	2.646	2.602
15	4.543	3.682	3.287	3.056	2.901	2.790	2.707	2.641	2.588	2.544
16	4.494	3.634	3.239	3.007	2.852	2.741	2.657	2.591	2.538	2.494
17	4.451	3.592	3.197	2.965	2.810	2.699	2.614	2.548	2.494	2.450
18	4.414	3.555	3.160	2.928	2.773	2.661	2.577	2.510	2.456	2.412
19	4.381	3.522	3.127	2.895	2.740	2.628	2.544	2.477	2.423	2.378
20	4.351	3.493	3.098	2.866	2.711	2.599	2.514	2.447	2.393	2.348

104年公務人員特種考試警察人員、一般警察人員考試及104年特種考試交通事業鐵路人員、退除役軍人轉任公務人員考試試題　代號：50760　全四頁　第一頁

等　　別：三等警察人員考試
類 科 別：交通警察人員交通組
科　　目：交通統計與分析
考試時間：2小時　　座號：_____

※注意：㈠可以使用電子計算器。
㈡不必抄題，作答時請將試題題號及答案依照順序寫在試卷上，於本試題上作答者，不予計分。

一、國道一號五股楊梅高架路段之高乘載車輛專用車道（HOV Lane）經抽樣調查其乘載人數資料如下表。

乘載人數（人/車）	樣本數
3	120
4	40
5	30
6	10

㈠請估計其乘載人數之平均值及標準差。（10分）
㈡其平均乘載人數有95%的機率不會超出什麼範圍？（10分）
㈢調查時段的交通量為每小時800輛，請問此一專用道共運送多少人旅次？（5分）

二、執法單位在某地執行「酒醉駕車」之取締勤務，每小時平均取締5件。
㈠酒醉駕車的出現機率經驗證符合卜瓦松分配（Poisson Distribution）。請問該地每小時高於2件的機率為何？（10分）
㈡該地出現酒醉駕車的間隔時間屬於何種分配型態？平均每隔多久出現一次？（10分）
㈢該地點酒醉駕車的平均值與標準差各為多少？（5分）

註：卜瓦松分配：$P(x)=\dfrac{m^x e^{-m}}{x!}$

三、交通管理單位在某一郊區路段增設一組測速照相設備，其目的期望能將車流平均速率降低至60公里/小時。該項設備增設前後所抽樣調查的速率資料如下表。

項目	事前調查	事後調查
平均速率（公里/小時）	65.3	63.0
標準差（公里/小時）	5	6
樣本數	50	60

㈠在$\alpha=5\%$水準下，該一措施是否有「降低速率」的顯著效果？（15分）
㈡在$\alpha=5\%$水準下，該一措施是否達成降低至60公里/小時之期望目的？（10分）

（請接第二頁）

等　　別：三等警察人員考試
類 科 別：交通警察人員交通組
科　　目：交通統計與分析

四、有人以迴歸分析方法構建一個觀光旅館的停車需求模式如下：

$$Y = 10 + 0.75X_1 + 0.25X_2 \quad \overline{R}^2 = 0.86$$

$(t = 3.5)$ $(t = 4.8)$ $(t = 0.1)$

Y：停車需求（車位數）

X_1：旅館房間數

X_2：旅館員工人數

㈠請說明$\overline{R}^2 = 0.86$所代表的意義。（5 分）

㈡請說明三個 t 值所代表的意義。（10 分）

㈢請解釋該模式變數間的因果關係。（10 分）

附表一　t 分配（第三頁）

附表二　標準常態分配表（第四頁）

（請接第三頁）

等　　別：三等警察人員考試
類 科 別：交通警察人員交通組
科　　目：交通統計與分析

附表一　t－分配右尾百分點 $t_\alpha(d.f.)$

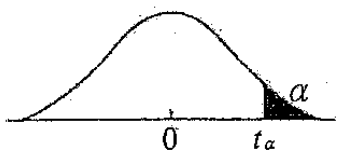

$d.f.$	α .25	.1	.05	.025	.01	.005
1	1.000	3.078	6.314	12.706	31.821	63.657
2	.816	1.886	2.920	4.303	6.965	9.925
3	.765	1.638	2.353	3.182	4.541	5.841
4	.741	1.533	2.132	2.776	3.747	4.604
5	.727	1.476	2.015	2.571	3.365	4.032
6	.718	1.440	1.943	2.447	3.143	3.707
7	.711	1.415	1.895	2.365	2.998	3.499
8	.706	1.397	1.860	2.306	2.896	3.355
9	.703	1.383	1.833	2.262	2.821	3.250
10	.700	1.372	1.812	2.228	2.764	3.169
11	.697	1.363	1.796	2.201	2.718	3.106
12	.695	1.356	1.782	2.179	2.681	3.055
13	.694	1.350	1.771	2.160	2.650	3.012
14	.692	1.345	1.761	2.145	2.624	2.977
15	.691	1.341	1.753	2.131	2.602	2.947
16	.690	1.337	1.746	2.120	2.583	2.921
17	.689	1.333	1.740	2.110	2.567	2.898
18	.688	1.330	1.734	2.101	2.552	2.878
19	.688	1.328	1.729	2.093	2.539	2.861
20	.687	1.325	1.725	2.086	2.528	2.845
21	.686	1.323	1.721	2.080	2.518	2.831
22	.686	1.321	1.717	2.074	2.508	2.819
23	.685	1.319	1.714	2.069	2.500	2.807
24	.685	1.318	1.711	2.064	2.492	2.797
25	.684	1.316	1.708	2.060	2.485	2.787
26	.684	1.315	1.706	2.056	2.479	2.779
27	.684	1.314	1.703	2.052	2.473	2.771
28	.683	1.313	1.701	2.048	2.467	2.763
29	.683	1.311	1.699	2.045	2.462	2.756
30	.683	1.310	1.697	2.042	2.457	2.750
40	.681	1.303	1.684	2.021	2.423	2.704
60	.679	1.296	1.671	2.000	2.390	2.660
120	.677	1.289	1.658	1.980	2.358	2.617
∞	.674	1.282	1.645	1.960	2.326	2.576

（請接第四頁）

等　　別：三等警察人員考試
類 科 別：交通警察人員交通組
科　　目：交通統計與分析

附表二　標準常態分配表

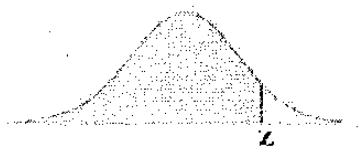

Probability Content
from $-\infty$ to Z

Z	0.00	0.01	0.02	0.03	0.04	0.05	0.06	0.07	0.08	0.09
0.0	0.5000	0.5040	0.5080	0.5120	0.5160	0.5199	0.5239	0.5279	0.5319	0.5359
0.1	0.5398	0.5438	0.5478	0.5517	0.5557	0.5596	0.5636	0.5675	0.5714	0.5753
0.2	0.5793	0.5832	0.5871	0.5910	0.5948	0.5987	0.6026	0.6064	0.6103	0.6141
0.3	0.6179	0.6217	0.6255	0.6293	0.6331	0.6368	0.6406	0.6443	0.6480	0.6517
0.4	0.6554	0.6591	0.6628	0.6664	0.6700	0.6736	0.6772	0.6808	0.6844	0.6879
0.5	0.6915	0.6950	0.6985	0.7019	0.7054	0.7088	0.7123	0.7157	0.7190	0.7224
0.6	0.7257	0.7291	0.7324	0.7357	0.7389	0.7422	0.7454	0.7486	0.7517	0.7549
0.7	0.7580	0.7611	0.7642	0.7673	0.7704	0.7734	0.7764	0.7794	0.7823	0.7852
0.8	0.7881	0.7910	0.7939	0.7967	0.7995	0.8023	0.8051	0.8078	0.8106	0.8133
0.9	0.8159	0.8186	0.8212	0.8238	0.8264	0.8289	0.8315	0.8340	0.8365	0.8389
1.0	0.8413	0.8438	0.8461	0.8485	0.8508	0.8531	0.8554	0.8577	0.8599	0.8621
1.1	0.8643	0.8665	0.8686	0.8708	0.8729	0.8749	0.8770	0.8790	0.8810	0.8830
1.2	0.8849	0.8869	0.8888	0.8907	0.8925	0.8944	0.8962	0.8980	0.8997	0.9015
1.3	0.9032	0.9049	0.9066	0.9082	0.9099	0.9115	0.9131	0.9147	0.9162	0.9177
1.4	0.9192	0.9207	0.9222	0.9236	0.9251	0.9265	0.9279	0.9292	0.9306	0.9319
1.5	0.9332	0.9345	0.9357	0.9370	0.9382	0.9394	0.9406	0.9418	0.9429	0.9441
1.6	0.9452	0.9463	0.9474	0.9484	0.9495	0.9505	0.9515	0.9525	0.9535	0.9545
1.7	0.9554	0.9564	0.9573	0.9582	0.9591	0.9599	0.9608	0.9616	0.9625	0.9633
1.8	0.9641	0.9649	0.9656	0.9664	0.9671	0.9678	0.9686	0.9693	0.9699	0.9706
1.9	0.9713	0.9719	0.9726	0.9732	0.9738	0.9744	0.9750	0.9756	0.9761	0.9767
2.0	0.9772	0.9778	0.9783	0.9788	0.9793	0.9798	0.9803	0.9808	0.9812	0.9817
2.1	0.9821	0.9826	0.9830	0.9834	0.9838	0.9842	0.9846	0.9850	0.9854	0.9857
2.2	0.9861	0.9864	0.9868	0.9871	0.9875	0.9878	0.9881	0.9884	0.9887	0.9890
2.3	0.9893	0.9896	0.9898	0.9901	0.9904	0.9906	0.9909	0.9911	0.9913	0.9916
2.4	0.9918	0.9920	0.9922	0.9925	0.9927	0.9929	0.9931	0.9932	0.9934	0.9936
2.5	0.9938	0.9940	0.9941	0.9943	0.9945	0.9946	0.9948	0.9949	0.9951	0.9952
2.6	0.9953	0.9955	0.9956	0.9957	0.9959	0.9960	0.9961	0.9962	0.9963	0.9964
2.7	0.9965	0.9966	0.9967	0.9968	0.9969	0.9970	0.9971	0.9972	0.9973	0.9974
2.8	0.9974	0.9975	0.9976	0.9977	0.9977	0.9978	0.9979	0.9979	0.9980	0.9981
2.9	0.9981	0.9982	0.9982	0.9983	0.9984	0.9984	0.9985	0.9985	0.9986	0.9986
3.0	0.9987	0.9987	0.9987	0.9988	0.9988	0.9989	0.9989	0.9989	0.9990	0.9990

考 試 別：警察人員考試
等　　別：三等考試
類 科 別：交通警察人員交通組
科　　目：交通統計與分析
考試時間：2小時　　座號：_____

※注意：㈠可以使用電子計算器。
㈡不必抄題，作答時請將試題題號及答案依照順序寫在試卷上，於本試題上作答者，不予計分。
㈢作答時，請參閱附表一、附表二。

一、請詳細回答下列問題，並作必要之解釋：（每小題5分，共25分）

㈠在迴歸分析中，「判定係數R^2」與「調整判定係數$\overline{R^2}$」有何不同？

㈡「常態機率分配（Normal distribution）」係由那兩個參數（parameters）所決定？

㈢Z_1與Z_2為兩個獨立之標準化常態分配的隨機變數，令$\mathrm{Y}=Z_1^2+Z_2^2$，則Y為何種機率分配之隨機變數？

㈣何謂中央極限定理（Central limit theorem）？

㈤何謂「α誤差（α-error）」與「β誤差（β-error）」？

二、某一交通工程建設，計有A、B兩個計畫分別發包，且在施作上必須先行完成A計畫後，始能進行B計畫之施工。假設A計畫之完工天數（X）及B計畫之完工天數（Y）的機率分配如下表所示，且A與B兩個計畫之完工天數彼此獨立。

完工天數	4	5	6	7
A計畫之機率	0.0	0.2	0.4	0.4
B計畫之機率	0.2	0.5	0.3	0.0

㈠試問整個建設完工之平均天數為何？（10分）

㈡試問整個建設完工天數之變異數為何？（10分）

㈢試問整體建設完工天數之95%信賴區間為何？（5分）

三、某位交通運輸專家宣稱有八成之民眾，支持東西向高速公路也應收費，以符合使用者公平付費之提議。今為驗證該專家所宣稱之民眾支持率是否屬實，乃透過民意調查之方式，在各高速公路之休息站，以隨機方式面訪了500位民眾，結果有385位受訪者表示支持此項建議。請利用上述調查結果進行此問題之假設檢定。

㈠請問虛無假設（Null hypothesis）及對立假設（Alternative hypothesis）各為何？（5分）

㈡請問檢定統計量（Statistic）為何？（5分）

㈢在顯著水準$\alpha=0.05$下，檢定的決策法則為何？（5分）

㈣請完成所有計算過程，並對檢定結果作成結論。（10分）

（請接第二頁）

考 試 別：警察人員考試
等　　別：三等考試
類 科 別：交通警察人員交通組
科　　目：交通統計與分析

四、10 位交通警察在受訓期間計接受甲、乙、丙、丁四次測驗，每次測驗中每位警察之得分及平均分數如下表所示。今為了解「各測驗之平均分數是否差異」及「各受訓警察之得分是否差異」，乃利用變異數分析（ANOVA）進行研究，得出之 ANOVA 表格如下：

受訓警察	測驗甲	測驗乙	測驗丙	測驗丁
1	202.4	203.2	223.7	203.6
2	242.0	248.7	259.8	240.7
3	220.4	227.3	240.0	207.4
4	230.0	243.1	247.7	226.9
5	191.6	211.4	218.7	200.1
6	247.7	253.0	268.1	244.0
7	214.8	214.8	233.9	195.8
8	245.4	243.6	257.8	227.9
9	224.0	231.5	238.2	215.7
10	252.2	255.2	265.4	245.2
平均分數	227.0	233.2	245.3	220.7

Analysis of Variance（變異數分析表）					
變異來源	自由度	平方和	均方	F-統計量	P-值
測驗	（A）	3298.7	（F）	（I）	（K）
受訓警察	（B）	（E）	（G）	（J）	（L）
誤差	（C）	546.6	（H）		
總計	（D）	15919.2			

㈠請將變異數分析表中未完成之資訊補齊，即在試卷上填寫（A）至（L）空格中之數值。（6 分）
㈡請問虛無假設（Null hypothesis）及對立假設（Alternative hypothesis）各為何？（9 分）
㈢請在顯著水準 $\alpha = 0.05$ 之要求下，進行檢定並作結論。（10 分）

（請接第三頁）

考 試 別：警察人員考試
等　　別：三等考試
類 科 別：交通警察人員交通組
科　　目：交通統計與分析

附表一：標準化常態分配機率表

Cumulative probabilities and percentiles of the standard normal distribution

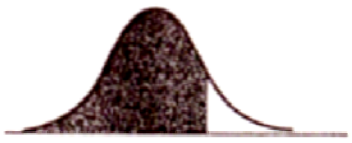

$z(a)$

(a) Cumulative probabilities

Entry is area a under the standard normal curve from $-\infty$ to $z(a)$.

z	0.00	0.01	0.02	0.03	0.04	0.05	0.06	0.07	0.08	0.09
0.0	0.5000	0.5040	0.5080	0.5120	0.5160	0.5199	0.5239	0.5279	0.5319	0.5359
0.1	0.5398	0.5438	0.5478	0.5517	0.5557	0.5596	0.5636	0.5675	0.5714	0.5753
0.2	0.5793	0.5832	0.5871	0.5910	0.5948	0.5987	0.6026	0.6064	0.6103	0.6141
0.3	0.6179	0.6217	0.6255	0.6293	0.6331	0.6368	0.6406	0.6443	0.6480	0.6517
0.4	0.6554	0.6591	0.6628	0.6664	0.6700	0.6736	0.6772	0.6808	0.6844	0.6879
0.5	0.6915	0.6950	0.6985	0.7019	0.7054	0.7088	0.7123	0.7157	0.7190	0.7224
0.6	0.7257	0.7291	0.7324	0.7357	0.7389	0.7422	0.7454	0.7486	0.7517	0.7549
0.7	0.7580	0.7611	0.7642	0.7673	0.7704	0.7734	0.7764	0.7794	0.7823	0.7852
0.8	0.7881	0.7910	0.7939	0.7967	0.7995	0.8023	0.8051	0.8078	0.8106	0.8133
0.9	0.8159	0.8186	0.8212	0.8238	0.8264	0.8289	0.8315	0.8340	0.8365	0.8389
1.0	0.8413	0.8438	0.8461	0.8485	0.8508	0.8531	0.8554	0.8577	0.8599	0.8621
1.1	0.8643	0.8665	0.8686	0.8708	0.8729	0.8749	0.8770	0.8790	0.8810	0.8830
1.2	0.8849	0.8869	0.8888	0.8907	0.8925	0.8944	0.8962	0.8980	0.8997	0.9015
1.3	0.9032	0.9049	0.9066	0.9082	0.9099	0.9115	0.9131	0.9147	0.9162	0.9177
1.4	0.9192	0.9207	0.9222	0.9236	0.9251	0.9265	0.9279	0.9292	0.9306	0.9319
1.5	0.9332	0.9345	0.9357	0.9370	0.9382	0.9394	0.9406	0.9418	0.9429	0.9441
1.6	0.9452	0.9463	0.9474	0.9484	0.9495	0.9505	0.9515	0.9525	0.9535	0.9545
1.7	0.9554	0.9564	0.9573	0.9582	0.9591	0.9599	0.9608	0.9616	0.9625	0.9633
1.8	0.9641	0.9649	0.9656	0.9664	0.9671	0.9678	0.9686	0.9693	0.9699	0.9706
1.9	0.9713	0.9719	0.9726	0.9732	0.9738	0.9744	0.9750	0.9756	0.9761	0.9767
2.0	0.9772	0.9778	0.9783	0.9788	0.9793	0.9798	0.9803	0.9808	0.9812	0.9817
2.1	0.9821	0.9826	0.9830	0.9834	0.9838	0.9842	0.9846	0.9850	0.9854	0.9857
2.2	0.9861	0.9864	0.9868	0.9871	0.9875	0.9878	0.9881	0.9884	0.9887	0.9890
2.3	0.9893	0.9896	0.9898	0.9901	0.9904	0.9906	0.9909	0.9911	0.9913	0.9916
2.4	0.9918	0.9920	0.9922	0.9925	0.9927	0.9929	0.9931	0.9932	0.9934	0.9936
2.5	0.9938	0.9940	0.9941	0.9943	0.9945	0.9946	0.9948	0.9949	0.9951	0.9952
2.6	0.9953	0.9955	0.9956	0.9957	0.9959	0.9960	0.9961	0.9962	0.9963	0.9964
2.7	0.9965	0.9966	0.9967	0.9968	0.9969	0.9970	0.9971	0.9972	0.9973	0.9974
2.8	0.9974	0.9975	0.9976	0.9977	0.9977	0.9978	0.9979	0.9979	0.9980	0.9981
2.9	0.9981	0.9982	0.9982	0.9983	0.9984	0.9984	0.9985	0.9985	0.9986	0.9986

（請接第四頁）

考 試 別：警察人員考試
等　　別：三等考試
類 科 別：交通警察人員交通組
科　　目：交通統計與分析

附表二：F 分配之機率表

Percentiles of the *F* distribution　Entry is $F(\alpha; v_1, v_2)$ where $P[F(v_1, v_2) \leq F(\alpha; v_1, v_2)] = \alpha$.

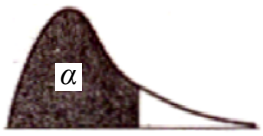

$F(\alpha; v_1, v_2)$

$\boldsymbol{\alpha = 0.95}$

denominator *df*	numerator *df*								
	1	2	3	4	5	6	7	8	9
1	161.4	199.5	215.7	224.6	230.2	234.0	236.8	238.9	240.5
2	18.51	19.00	19.16	19.25	19.30	19.33	19.35	19.37	19.38
3	10.13	9.55	9.28	9.12	9.01	8.94	8.89	8.85	8.81
4	7.71	6.94	6.59	6.39	6.26	6.16	6.09	6.04	6.00
5	6.61	5.79	5.41	5.19	5.05	4.95	4.88	4.82	4.77
6	5.99	5.14	4.76	4.53	4.39	4.28	4.21	4.15	4.10
7	5.59	4.74	4.35	4.12	3.97	3.87	3.79	3.73	3.68
8	5.32	4.46	4.07	3.84	3.69	3.58	3.50	3.44	3.39
9	5.12	4.26	3.86	3.63	3.48	3.37	3.29	3.23	3.18
10	4.96	4.10	3.71	3.48	3.33	3.22	3.14	3.07	3.02
11	4.84	3.98	3.59	3.36	3.20	3.09	3.01	2.95	2.90
12	4.75	3.89	3.49	3.26	3.11	3.00	2.91	2.85	2.80
13	4.67	3.81	3.41	3.18	3.03	2.92	2.83	2.77	2.71
14	4.60	3.74	3.34	3.11	2.96	2.85	2.76	2.70	2.65
15	4.54	3.68	3.29	3.06	2.90	2.79	2.71	2.64	2.59
16	4.49	3.63	3.24	3.01	2.85	2.74	2.66	2.59	2.54
17	4.45	3.59	3.20	2.96	2.81	2.70	2.61	2.55	2.49
18	4.41	3.55	3.16	2.93	2.77	2.66	2.58	2.51	2.46
19	4.38	3.52	3.13	2.90	2.74	2.63	2.54	2.48	2.42
20	4.35	3.49	3.10	2.87	2.71	2.60	2.51	2.45	2.39
21	4.32	3.47	3.07	2.84	2.68	2.57	2.49	2.42	2.37
22	4.30	3.44	3.05	2.82	2.66	2.55	2.46	2.40	2.34
23	4.28	3.42	3.03	2.80	2.64	2.53	2.44	2.37	2.32
24	4.26	3.40	3.01	2.78	2.62	2.51	2.42	2.36	2.30
25	4.24	3.39	2.99	2.76	2.60	2.49	2.40	2.34	2.28
26	4.23	3.37	2.98	2.74	2.59	2.47	2.39	2.32	2.27
27	4.21	3.35	2.96	2.73	2.57	2.46	2.37	2.31	2.25
28	4.20	3.34	2.95	2.71	2.56	2.45	2.36	2.29	2.24
29	4.18	3.33	2.93	2.70	2.55	2.43	2.35	2.28	2.22
30	4.17	3.32	2.92	2.69	2.53	2.42	2.33	2.27	2.21
40	4.08	3.23	2.84	2.61	2.45	2.34	2.25	2.18	2.12
60	4.00	3.15	2.76	2.53	2.37	2.25	2.17	2.10	2.04
120	3.92	3.07	2.68	2.45	2.29	2.17	2.09	2.02	1.96
∞	3.84	3.00	2.60	2.37	2.21	2.10	2.01	1.94	1.88

106年公務人員特種考試警察人員、一般警察人員考試及106年特種考試交通事業鐵路人員、退除役軍人轉任公務人員考試試題　代號：50760　全一頁

考 試 別：警察人員考試
等　　別：三等考試
類 科 別：交通警察人員交通組
科　　目：交通統計與分析
考試時間：2小時　座號：＿＿＿＿＿＿＿＿

※注意：㈠可以使用電子計算器。
㈡不必抄題，作答時請將試題題號及答案依照順序寫在試卷上，於本試題上作答者，不予計分。

一、請試述下列名詞之意涵：（每小題5分，共25分）
㈠中央極限定理
㈡判定係數（coefficient of determination）
㈢抽樣分配
㈣交通大數據
㈤無母數檢定

二、假設在臺灣大道與文心路口每週發生車禍之件數平均有 3 次，且其發生次數統計符合卜瓦松（Poisson）分配，請求解下列問題：
㈠每週至多只會發生一次車禍的機率。（6分）
㈡一週至少有二件車禍會發生的機率。（6分）
㈢一週會發生車禍的機率。（6分）
㈣因交通工程與執法使得肇事次數降為每週平均 2 次，若以一週不會發生車禍的機率為風險評估指標，則此交通安全改善效益為多少？（12分）

三、交通現點速率調查在快速道路上收集到下列35筆資料：
53, 50, 47, 46, 66, 65, 68, 58, 73, 75, 65, 62, 69, 72, 56, 56, 58, 55
73, 66, 51, 54, 68, 72, 58, 77, 61, 70, 52, 54, 58, 70, 64, 71, 72
請推求：「平均數」、「眾數」、「中位數」、以及「級距」。（20分）

四、宜蘭校區學生通勤交通工具之調查發現下列結果，大學生（N）有600人使用公車（B）、4,400人使用摩托車（M），研究生（G）則有600人使用公車、400人使用摩托車。

	大學生（N）	研究生（G）
使用公車（B）	600	600
使用摩托車（M）	4400	400

請求解下列問題：
㈠各項機率：P（N and B）、P（M|N）、P（M）、P（B or N）。（每小題4分，共16分）
㈡請解釋「學生類別」與「使用工具類型」是否為獨立事件？（9分）

107年公務人員特種考試警察人員、一般警察人員考試及107年特種考試交通事業鐵路人員考試試題

考 試 別：警察人員考試
等別：三等考試
類 科 別：交通警察人員交通組
科 目： 交通統計與分析
考試時間：2小時　　座號：_
※注意：禁止使用電子計算器。

甲、申論題部分：（50分）
(一)不必抄題，作答時請將試題題號及答案依照順序寫在申論試卷上，於本試題上作答者，不予計分。
(二)請以藍、黑色鋼筆或原子筆在申論試卷上作答。
(三)本科目除專門名詞或數理公式外，應使用本國文字作答。

一、交通部於 105 年調查共40,246 位民眾平時外出旅次的主運具，結果如下表。其中公共運具包括捷運、市區公車、計程車……等，私人機動運具包括機車與自用小客車，非機動運具包括步行與自行車，請回答下列問題：

年齡	公共運具	非機動運具	私人機動運具	總和
15-未滿20 歲	1,451	547	798	2796
20-未滿40 歲	1346	458	6830	8643
40-未滿60 歲	1229	1067	10479	12775
60 歲及以上	2977	4219	8845	16041
小計	7003	6291	26952	40246

(一)請問不同年齡層的民眾外出旅次使用的主運具是否有差異？請完成統計推論並說明分析結果。（10 分）
(二)請推估以搭乘公共運具為主民眾所占比例的95%信賴區間。（10 分）
(三)根據內政部統計，105 年底我國15 歲以上人口共有20,397,935 人，請推估全國公共運具的市場大小（以人口數計之）為何？（5 分）

二、假設某研究想了解雙北市公車實施一車雙機（即加裝後門驗票機）後，是否能有效減少尖峰時段每站停靠時間，研究團隊隨機觀察並記錄實施前、後公車停靠站時間，結果如下表。我們可以據以推論實施一車雙機可減少尖峰時段公車平均每站停靠時間嗎？請說明分析結果。（25 分）

	實施前	實施後
樣本數	150	200
平均停靠時間(秒/站)	52.425	48.052
停靠時間標準差(秒)	18.492	15.421

三、根據統計，臺鐵在102 年至104 年間平均每週發生0.9 件重大交通事故，假設臺鐵每週發生重大交通事故次數呈卜瓦松分配（Poisson distribution），請回答下列問題：

4 週內都沒有發生任何重大交通事故的機率為何？（9 分）

臺鐵每年發生重大交通事故次數的平均值與標準差為何？（6 分）

連續 4 週，每週均發生 1 件重大交通事故的機率為何？（10 分）

四、公共自行車已成為世界各國普遍接受的公共運輸方式，下表為 2012 年美國華盛頓特區（Washington D.C., USA）Capital Bikeshare 系統每日（共 366 日）營運資料（租借車次）統計，就天氣狀況（weather：晴、陰、雨/雪）分析，其單因子變異數分析（one factor ANOVA）結果如下，請回答下列問題：

天氣狀況	晴	陰	雨/雪	全年
日數	237	123	6	366
平均租借車次	6003.734	4991.333	2126.167	5599.934
租借車次標準差	1611.871	1759.657	2011.653	1788.668

變異數分析表：

變異來源	自由度	平方和	均方	F 值	P 值(>F)
天氣狀況	①	156604850	④	⑤	4.464e-12
殘差	②	③	2785542		

(一)請填入上表①～⑤的數值。（10 分）

(二)請問利用變異數分析進行分析時，其假設前提為何？（10 分）

(三)請問是否可推論天氣狀況會影響公共自行車的租借車次？（5 分）

108 年公務人員特種考試警察人員、一般警察人員考 試 及

108 年特種考試交通事業鐵路人員、退除役軍人轉任公務人員考試試題

考 試 別：警察人員考試 等　別：三等考試

類 科 別：交通警察人員交通組 科　目：交通統計與分析

代號：50770 頁次：5－1

考試時間： 2 小時　座號：

※注意：　可以使用電子計算器。

不必抄題，作答時請將試題題號及答案依照順序寫在試卷上，於本試題上作答者，不予計分。

本科目除專門名詞或數理公式外，應使用本國文字作答。

作答時，請參閱附表一、附表二及附表三。

一、某路段調查車輛速度如下所示，

81、76、79、72、71、60、40、59、36、49、59、65、

83、48、68、60、39、69、54、75、42、72、52、85

㈠請說明如何編製一速度次數分配表。（15 分）

㈡車輛速度次數分配劃成直方圖。（5 分）

㈢車輛速度次數分配劃成多邊形圖。（5 分）

二、請以指數分配的隨機變數和卜瓦松（Poisson）分配的隨機變數，和 兩者平均數之間的關係,分別以下述兩應用事件說明之(本題不必計 算，只要論述)：（每小題10 分，共20 分）

㈠車禍事件。

㈡車輛進入停車場事件。（附註：指數分配之機率函數為$P(x)=\frac{1}{\mu}e^{-x/\mu}$，其中 $x>0$）

（附註：卜瓦松分配之機率函數為 $P(x)=\frac{\lambda^{x}\exp(-\lambda)}{x!}$，其

中 x=0,1,2…

且 0<λ<∞）

三、想了解汽車使用的平均年限，對 30 位成年駕駛者調查，汽車使用平均年限為 5.6 年，假設母體標準差是 0.8 年。請問：（每小題 5 分，共 15 分）

最好的母體汽車使用平均值為何？

在 95%信賴區間，母體汽車使用平均值為何？

在 99%信賴區間，母體汽車使用平均值為何？

四、路口 1 的右轉車流量（X）和路口 2 的車流量（Y），調查資料如下：（每小題 10 分，共 40 分）

X ： 9、 3、 7、 4、 6、 8、 3、 5、 8、 6 Y ：22、 9、22、12、14、24、 5、 9、18、16

請計算 X 和 Y 的相關係數。

請計算簡單直線回歸 Y=b0 + b1X。

請以 t 值檢定 b1 在 α=0.05 是否為零。

請以 ANOVA 檢定 Y=b0 + b1X 在 α=0.05 之顯著性。

109年公務人員特種考試警察人員、一般警察人員考試及109年特種考試交通事業鐵路人員考試試題

考 試 別：警察人員考試
等　　別：三等考試
類 科 別：交通警察人員交通組
科　　目：交通統計與分析
考試時間：2小時　　座號：_____

※注意：㈠禁止使用電子計算器。
㈡不必抄題，作答時請將試題題號及答案依照順序寫在試卷上，於本試題上作答者，不予計分。
㈢本科目除專門名詞或數理公式外，應使用本國文字作答。

一、欲提升某縣市大眾運輸之運量，蒐集該縣市民眾使用大眾運輸前後兩個月費用之差值（單位：元）進行分析，得出平均數=10，中位數=11，眾數=0，第3四分位數=20，全距=48，標準差=12，試回答下列問題：
㈠若將該組資料均減20元，則眾數、第3四分位數與變異數之值分別為何？（10分）
㈡若將該組資料均減10%，則中位數、全距與變異數之值分別為何？（10分）
㈢上述之兩種分析，那一種之差異比較大？（列出公式，並計算出其結果）（5分）

二、依據過去經驗，某地區之其中四個路口A、B、C、D，發生事故之機率分別為0.2、0.3、0.5、0.4，假設每一路口發生之事故為獨立事件，試求：
㈠僅路口B與D發生事故之機率。（5分）
㈡若已知僅有一個路口發生事故，則發生於路口C之機率。（10分）
㈢若已知於路口B發生事故，則至少三個路口發生事故之機率。（10分）

三、某製造商宣稱其生產之電池充電後至少可使汽車行駛500公里，若已知電池之使用里程數為常態分配，且母體之標準差為20，今抽驗49個電池進行測試，得其樣本平均數為505公里，在5%之顯著水準下，試回答下列問題：
㈠某一消費保護團體關心該製造商之宣稱是否言過其實，試寫出相關之假設（虛無假設與對立假設）、檢定與結論。（9分）
㈡該製造商之品管部門關心產品達不到製造商之宣稱而吃上官司，也關心產品超過製造商之宣稱而浪費成本，試寫出相關之假設（虛無假設與對立假設）、檢定與結論。（8分）
㈢該製造商之行銷部門關心若誠如製造商所言，則可使汽車行駛里程數之廣告標示高一點，較具有競爭力，試寫出相關之假設（虛無假設與對立假設）、檢定與結論。（8分）

四、隨機抽取 12 名交通工程人員，任意分成三組分別實施 A、B、C 三種訓練方法，訓練結束後分別測試每人成績資料如下，在 5%之顯著水準下：

A	B	C
44	41	44
45	42	46
45	43	48
46	46	50

㈠試問三種訓練方法之效果有無顯著差異？（10 分）

㈡因上述成績偏低，故將成績加倍，試問三種訓練方法之效果有無顯著差異？（5 分）

㈢續題㈡，資料中發現 A 組之第 2 個樣本與 C 組中之第 1 個樣本有疑義，故不予採計，試問三種訓練方法之效果有無顯著差異？（10 分）

附表 1　　t 分配表

$P(t_k \geq t_{k,\alpha}) = \alpha$

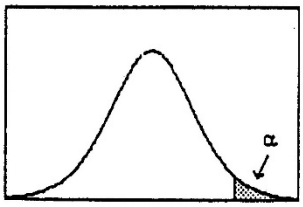

$t_{k,\alpha}$

自由度	單尾顯著水準						
	0.1	0.05	0.025	0.01	0.005	0.0025	0.001
1	3.0777	6.3138	12.7062	31.8205	63.6567	127.3213	318.3088
2	1.8856	2.9200	4.3027	6.9646	9.9248	14.0890	22.3271
3	1.6377	2.3534	3.1824	4.5407	5.8409	7.4533	10.2145
4	1.5332	2.1318	2.7764	3.7469	4.6041	5.5976	7.1732
5	1.4759	2.0150	2.5706	3.3649	4.0321	4.7733	5.8934
6	1.4398	1.9432	2.4469	3.1427	3.7074	4.3168	5.2076
7	1.4149	1.8946	2.3646	2.9980	3.4995	4.0293	4.7853
8	1.3968	1.8595	2.3060	2.8965	3.3554	3.8325	4.5008
9	1.3830	1.8331	2.2622	2.8214	3.2498	3.6897	4.2968
10	1.3722	1.8125	2.2281	2.7638	3.1693	3.5814	4.1437
11	1.3634	1.7959	2.2010	2.7181	3.1058	3.4966	4.0247
12	1.3562	1.7823	2.1788	2.6810	3.0545	3.4284	3.9296
13	1.3502	1.7709	2.1604	2.6503	3.0123	3.3725	3.8520
14	1.3450	1.7613	2.1448	2.6245	2.9768	3.3257	3.7874
15	1.3406	1.7531	2.1314	2.6025	2.9467	3.2860	3.7328
16	1.3368	1.7459	2.1199	2.5835	2.9208	3.2520	3.6862
17	1.3334	1.7396	2.1098	2.5669	2.8982	3.2224	3.6458
18	1.3304	1.7341	2.1009	2.5524	2.8784	3.1966	3.6105
19	1.3277	1.7291	2.0930	2.5395	2.8609	3.1737	3.5794
20	1.3253	1.7247	2.0860	2.5280	2.8453	3.1534	3.5518
21	1.3232	1.7207	2.0796	2.5176	2.8314	3.1352	3.5272
22	1.3212	1.7171	2.0739	2.5083	2.8188	3.1188	3.5050
23	1.3195	1.7139	2.0687	2.4999	2.8073	3.1040	3.4850
24	1.3178	1.7109	2.0639	2.4922	2.7969	3.0905	3.4668
25	1.3163	1.7081	2.0595	2.4851	2.7874	3.0782	3.4502
26	1.3150	1.7056	2.0555	2.4786	2.7787	3.0669	3.4350
27	1.3137	1.7033	2.0518	2.4727	2.7707	3.0565	3.4210
28	1.3125	1.7011	2.0484	2.4671	2.7633	3.0469	3.4082
29	1.3114	1.6991	2.0452	2.4620	2.7564	3.0380	3.3962
30	1.3104	1.6973	2.0423	2.4573	2.7500	3.0298	3.3852
35	1.3062	1.6896	2.0301	2.4377	2.7238	2.9960	3.3400
40	1.3031	1.6839	2.0211	2.4233	2.7045	2.9712	3.3069
45	1.3006	1.6794	2.0141	2.4121	2.6896	2.9521	3.2815
50	1.2987	1.6759	2.0086	2.4033	2.6778	2.9370	3.2614
60	1.2958	1.6706	2.0003	2.3901	2.6603	2.9146	3.2317
70	1.2938	1.6669	1.9944	2.3808	2.6479	2.8987	3.2108
80	1.2922	1.6641	1.9901	2.3739	2.6387	2.8870	3.1953
90	1.2910	1.6620	1.9867	2.3685	2.6316	2.8779	3.1833
100	1.2901	1.6602	1.9840	2.3642	2.6259	2.8707	3.1737
200	1.2858	1.6525	1.9719	2.3451	2.6006	2.8385	3.1315
300	1.2844	1.6499	1.9679	2.3388	2.5923	2.8279	3.1176
400	1.2837	1.6487	1.9659	2.3357	2.5882	2.8227	3.1107
500	1.2832	1.6479	1.9647	2.3338	2.5857	2.8195	3.1066
600	1.2830	1.6474	1.9639	2.3326	2.5840	2.8175	3.1039
700	1.2828	1.6470	1.9634	2.3317	2.5829	2.8160	3.1019
800	1.2826	1.6468	1.9629	2.3310	2.5820	2.8148	3.1005
900	1.2825	1.6465	1.9626	2.3305	2.5813	2.8140	3.0993
1000	1.2824	1.6464	1.9623	2.3301	2.5808	2.8133	3.0984

附表 2　卡方分配表

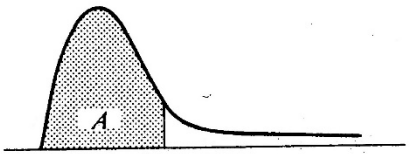

Entry is $\chi^2(A;\ \nu)$ where $P\{\chi^2(\nu) \le \chi^2(A;\ \nu)\} = A$

$\chi^2(A;\nu)$

ν	A .005	.010	.025	.050	.100	.900	.950	.975	.990	.995
1	0.0^4393	0.0^3157	0.0^3982	0.0^2393	0.0158	2.71	3.84	5.02	6.63	7.88
2	0.0100	0.0201	0.0506	0.103	0.211	4.61	5.99	7.38	9.21	10.60
3	0.072	0.115	0.216	0.352	0.584	6.25	7.81	9.35	11.34	12.84
4	0.207	0.297	0.484	0.711	1.064	7.78	9.49	11.14	13.28	14.86
5	0.412	0.554	0.831	1.145	1.61	9.24	11.07	12.83	15.09	16.75
6	0.676	0.872	1.24	1.64	2.20	10.64	12.59	14.45	16.81	18.55
7	0.989	1.24	1.69	2.17	2.83	12.02	14.07	16.01	18.48	20.28
8	1.34	1.65	2.18	2.73	3.49	13.36	15.51	17.53	20.09	21.96
9	1.73	2.09	2.70	3.33	4.17	14.68	16.92	19.02	21.67	23.59
10	2.16	2.56	3.25	3.94	4.87	15.99	18.31	20.48	23.21	25.19
11	2.60	3.05	3.82	4.57	5.58	17.28	19.68	21.92	24.73	26.76
12	3.07	3.57	4.40	5.23	6.30	18.55	21.03	23.34	26.22	28.30
13	3.57	4.11	5.01	5.89	7.04	19.81	22.36	24.74	27.69	29.82
14	4.07	4.66	5.63	6.57	7.79	21.06	23.68	26.12	29.14	31.32
15	4.60	5.23	6.26	7.26	8.55	22.31	25.00	27.49	30.58	32.80
16	5.14	5.81	6.91	7.96	9.31	23.54	26.30	28.85	32.00	34.27
17	5.70	6.41	7.56	8.67	10.09	24.77	27.59	30.19	33.41	35.72
18	6.26	7.01	8.23	9.39	10.86	25.99	28.87	31.53	34.81	37.16
19	6.84	7.63	8.91	10.12	11.65	27.20	30.14	32.85	36.19	38.58
20	7.43	8.26	9.59	10.85	12.44	28.41	31.41	34.17	37.57	40.00
21	8.03	8.90	10.28	11.59	13.24	29.62	32.67	35.48	38.93	41.40
22	8.64	9.54	10.98	12.34	14.04	30.81	33.92	36.78	40.29	42.80
23	9.26	10.20	11.69	13.09	14.85	32.01	35.17	38.08	41.64	44.18
24	9.89	10.86	12.40	13.85	15.66	33.20	36.42	39.36	42.98	45.56
25	10.52	11.52	13.12	14.61	16.47	34.38	37.65	40.65	44.31	46.93
26	11.16	12.20	13.84	15.38	17.29	35.56	38.89	41.92	45.64	48.29
27	11.81	12.88	14.57	16.15	18.11	36.74	40.11	43.19	46.96	49.64
28	12.46	13.56	15.31	16.93	18.94	37.92	41.34	44.46	48.28	50.99
29	13.12	14.26	16.05	17.71	19.77	39.09	42.56	45.72	49.59	52.34
30	13.79	14.95	16.79	18.49	20.60	40.26	43.77	46.98	50.89	53.67
40	20.71	22.16	24.43	26.51	29.05	51.81	55.76	59.34	63.69	66.77
50	27.99	29.71	32.36	34.76	37.69	63.17	67.50	71.42	76.15	79.49
60	35.53	37.48	40.48	43.19	46.46	74.40	79.08	83.30	88.38	91.95
70	43.28	45.44	48.76	51.74	55.33	85.53	90.53	95.02	100.4	104.2
80	51.17	53.54	57.15	60.39	64.28	96.58	101.9	106.6	112.3	116.3
90	59.20	61.75	65.65	69.13	73.29	107.6	113.1	118.1	124.1	128.3
100	67.33	70.06	74.22	77.93	82.36	118.5	124.3	129.6	135.8	140.2

附表 3　　F 分配表

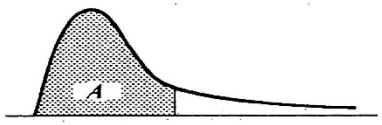

Entry is $F(A;\ \nu_1,\ \nu_2)$ where $P\{F(\nu_1,\ \nu_2) \leq F(A;\ \nu_1,\ \nu_2)\} = A$

$F(A;\ \nu_1,\ \nu_2)$　　A=0.95

ν_2 \ ν_1	1	2	3	4	5	6	7	8	9	10	12	15	20	24	30	40	60	120	∞
1	161·4	199·5	215·7	224·6	230·2	234·0	236·8	238·9	240·5	241·9	243·9	245·9	248·0	249·1	250·1	251·1	252·2	253·3	254·3
2	18·51	19·00	19·16	19·25	19·30	19·33	19·35	19·37	19·38	19·40	19·41	19·43	19·45	19·45	19·46	19·47	19·48	19·49	19·50
3	10·13	9·55	9·28	9·12	9·01	8·94	8·89	8·85	8·81	8·79	8·74	8·70	8·66	8·64	8·62	8·59	8·57	8·55	8·53
4	7·71	6·94	6·59	6·39	6·26	6·16	6·09	6·04	6·00	5·96	5·91	5·86	5·80	5·77	5·75	5·72	5·69	5·66	5·63
5	6·61	5·79	5·41	5·19	5·05	4·95	4·88	4·82	4·77	4·74	4·68	4·62	4·56	4·53	4·50	4·46	4·43	4·40	4·36
6	5·99	5·14	4·76	4·53	4·39	4·28	4·21	4·15	4·10	4·06	4·00	3·94	3·87	3·84	3·81	3·77	3·74	3·70	3·67
7	5·59	4·74	4·35	4·12	3·97	3·87	3·79	3·73	3·68	3·64	3·57	3·51	3·44	3·41	3·38	3·34	3·30	3·27	3·23
8	5·32	4·46	4·07	3·84	3·69	3·58	3·50	3·44	3·39	3·35	3·28	3·22	3·15	3·12	3·08	3·04	3·01	2·97	2·93
9	5·12	4·26	3·86	3·63	3·48	3·37	3·29	3·23	3·18	3·14	3·07	3·01	2·94	2·90	2·86	2·83	2·79	2·75	2·71
10	4·96	4·10	3·71	3·48	3·33	3·22	3·14	3·07	3·02	2·98	2·91	2·85	2·77	2·74	2·70	2·66	2·62	2·58	2·54
11	4·84	3·98	3·59	3·36	3·20	3·09	3·01	2·95	2·90	2·85	2·79	2·72	2·65	2·61	2·57	2·53	2·49	2·45	2·40
12	4·75	3·89	3·49	3·26	3·11	3·00	2·91	2·85	2·80	2·75	2·69	2·62	2·54	2·51	2·47	2·43	2·38	2·34	2·30
13	4·67	3·81	3·41	3·18	3·03	2·92	2·83	2·77	2·71	2·67	2·60	2·53	2·46	2·42	2·38	2·34	2·30	2·25	2·21
14	4·60	3·74	3·34	3·11	2·96	2·85	2·76	2·70	2·65	2·60	2·53	2·46	2·39	2·35	2·31	2·27	2·22	2·18	2·13
15	4·54	3·68	3·29	3·06	2·90	2·79	2·71	2·64	2·59	2·54	2·48	2·40	2·33	2·29	2·25	2·20	2·16	2·11	2·07
16	4·49	3·63	3·24	3·01	2·85	2·74	2·66	2·59	2·54	2·49	2·42	2·35	2·28	2·24	2·19	2·15	2·11	2·06	2·01
17	4·45	3·59	3·20	2·96	2·81	2·70	2·61	2·55	2·49	2·45	2·38	2·31	2·23	2·19	2·15	2·10	2·06	2·01	1·96
18	4·41	3·55	3·16	2·93	2·77	2·66	2·58	2·51	2·46	2·41	2·34	2·27	2·19	2·15	2·11	2·06	2·02	1·97	1·92
19	4·38	3·52	3·13	2·90	2·74	2·63	2·54	2·48	2·42	2·38	2·31	2·23	2·16	2·11	2·07	2·03	1·98	1·93	1·88
20	4·35	3·49	3·10	2·87	2·71	2·60	2·51	2·45	2·39	2·35	2·28	2·20	2·12	2·08	2·04	1·99	1·95	1·90	1·84
21	4·32	3·47	3·07	2·84	2·68	2·57	2·49	2·42	2·37	2·32	2·25	2·18	2·10	2·05	2·01	1·96	1·92	1·87	1·81
22	4·30	3·44	3·05	2·82	2·66	2·55	2·46	2·40	2·34	2·30	2·23	2·15	2·07	2·03	1·98	1·94	1·89	1·84	1·78
23	4·28	3·42	3·03	2·80	2·64	2·53	2·44	2·37	2·32	2·27	2·20	2·13	2·05	2·01	1·96	1·91	1·86	1·81	1·76
24	4·26	3·40	3·01	2·78	2·62	2·51	2·42	2·36	2·30	2·25	2·18	2·11	2·03	1·98	1·94	1·89	1·84	1·79	1·73
25	4·24	3·39	2·99	2·76	2·60	2·49	2·40	2·34	2·28	2·24	2·16	2·09	2·01	1·96	1·92	1·87	1·82	1·77	1·71
26	4·23	3·37	2·98	2·74	2·59	2·47	2·39	2·32	2·27	2·22	2·15	2·07	1·99	1·95	1·90	1·85	1·80	1·75	1·69
27	4·21	3·35	2·96	2·73	2·57	2·46	2·37	2·31	2·25	2·20	2·13	2·06	1·97	1·93	1·88	1·84	1·79	1·73	1·67
28	4·20	3·34	2·95	2·71	2·56	2·45	2·36	2·29	2·24	2·19	2·12	2·04	1·96	1·91	1·87	1·82	1·77	1·71	1·65
29	4·18	3·33	2·93	2·70	2·55	2·43	2·35	2·28	2·22	2·18	2·10	2·03	1·94	1·90	1·85	1·81	1·75	1·70	1·64
30	4·17	3·32	2·92	2·69	2·53	2·42	2·33	2·27	2·21	2·16	2·09	2·01	1·93	1·89	1·84	1·79	1·74	1·68	1·62
40	4·08	3·23	2·84	2·61	2·45	2·34	2·25	2·18	2·12	2·08	2·00	1·92	1·84	1·79	1·74	1·69	1·64	1·58	1·51
60	4·00	3·15	2·76	2·53	2·37	2·25	2·17	2·10	2·04	1·99	1·92	1·84	1·75	1·70	1·65	1·59	1·53	1·47	1·39
120	3·92	3·07	2·68	2·45	2·29	2·17	2·09	2·02	1·96	1·91	1·83	1·75	1·66	1·61	1·55	1·50	1·43	1·35	1·25
∞	3·84	3·00	2·60	2·37	2·21	2·10	2·01	1·94	1·88	1·83	1·75	1·67	1·57	1·52	1·46	1·39	1·32	1·22	1·00